MATEMATIKA 6

Ulıwma bilim beretuǵın mekteplerdiń 6-klası ushın sabaqlıq

Qayta islengen hám tolıqtırılǵan 2-basılım

Ózbekistan Respublikası Xalıq bilimlendiriw ministrligi tastıyıqlaǵan

«O‘QITUVCHI» BASPA-POLIGRAFIYALÍQ DÓRETIWSHILIK ÚYI
TASHKENT – 2017

UOK: 51(075.3)
KBK 22.1ya72
M 48

Avtorlar:

M. A. MIRZAAHMEDOV, A. A. RAHIMQORIYEV,
SH. N. ISMAILOV, M. A. TO'XTAXODJAYEVA

Arnawlı redaktor:
L. N. Ten — *Respublikalıq bilimlendiriw orayı bas metodisti.*

Pikir bildiriwshiler:
Sh. H. Saidova — *Yunusabad rayonı 273-sanlı mekteptiń matematika muǵallimi;*
G. A. Fozilova — *Yunusabad rayonı 274-sanlı mekteptiń matematika muǵallimi.*

Áziz oqıwshı!

Watanımız Ózbekistan jáhán ilim-pánine, mádeniyatına júzlep ullı alımlar, shayırlar, mámleket ǵayratkerleri, xudojniklerin jetkerip bergen. Sonı biliń, Siz olardıń jaqsı isleriniń dawamshısısız! Kitabımız betlerinde elimizdiń ullı danıshpanlarınıń dóretpelerinen úlgileri orın alǵan. Olar ásirler dawamında siz benen sáwbetlesedi — siz olar menen maqtanısh etiń!

Jaslıq bilim alıw dáwiri bolıp tabıladı. Alımlarımız aytqanınday, «Jaslıqta alǵan bilim tasqa oyılǵan jazıw sıyaqlı óshpeydi». Matematikanı úyreniw qunt hám izbe-izlikti, kóplep másele hám mısallardı túsinip, durıs sheshiwdi talap etedi. Bul sabaqlıqtı jaqsı úyrenip alsańız, ol sizge máńgige dos bolıp qaladı!

Minez-qulıq, ádepliligińiz jetilisip, bárkamal, ilimińiz ziyada bolıwın tilep,

Avtorlar.

SABAQLÍQTAǴÍ SHÁRTLI BELGILER:

- — qaǵıyda, qásiyet, táriyipler;
- ? — jedellestiriwshi soraw hám tapsırmalar;
- — klasta orınlanatuǵın shınıǵıwlar;
- — rawajlandırıwshı shınıǵıwlar;
- — tákirarlaw ushın shınıǵıwlar;
- — úyge tapsırma ushın shınıǵıwlar;
- — tema tekstinen máselelerdi ajıratıw.

Respublika maqsetli kitap qorı qarjıları esabınan basıp shıǵarıldı

© M.A. Mirzaahmedov, A.A. Rahimqoriyev, 2013.
© M.A. Mirzaahmedov, A.A. Rahimqoriyev, Sh.N. Ismailov, M.A. To'xtaxodjayeva , 2017.
© «O'qituvchi» BPDÚ, 2013, 2017.

ISBN 978-9943-22-088-1

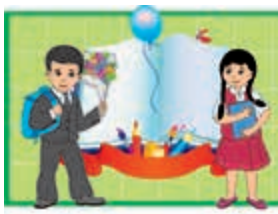

5-KLASTA ÓTILGENLERDI TÁKIRARLAW

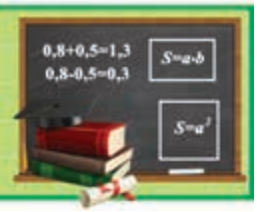

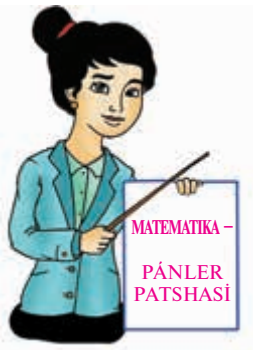

Áziz oqıwshı!

Siz 5-klasta natural sanlar; maydan hám kólemler, ápiwayı bólshekler olardı qosıw hám alıw; onlıq bólshekler, olar ústinde tórt ámeldi orınlawdı, sondayaq, procentler haqqındağı bilimlerdi iyelegensiz. Alğan bilimlerińizdi tákirarlaw ushın tómendegi shınığıwlardı sheshiń.

«Keleshegimizdiń tiykarı bilim dárgaylarında jaratıladı, xalqımızdıń erteńgi kúniniń qanday bolıwı perzentlerimizdiń búgin qanday bilim hám tárbiya alıwına baylanıslı».

I. A. Karimov.

(«Joqarı mánawiyat — jeńilmes kúsh» kitabınan.)

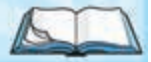

1. Natural sanlar

1. Qolaylı usıl menen esaplań:

1) $(38 \cdot 54 + 38 \cdot 42) : 24$;
2) $2\,416 \cdot 67 + 33 \cdot 2\,416$;
3) $736 \cdot 983 - 736 \cdot 883$;
4) $(88 \cdot 89 - 88 \cdot 69) : 440 + 60$.

2. Aqırı 7 cifrı menen tamamlanatuğın san bes tańbalı sannan kishi hám 9987 den úlken ekenligi belgili. Usı sandı tabıń.

3. Tuwrımúyeshliktiń eni uzınlığınan 8 m qısqa, perimetri bolsa 64 m. Usı tuwrımúyeshliktiń maydanın tabıń.

4. Men bir san oyladım. Eger ol san 12 ge bólinse hám tiyindige 350 qosılsa, qosındıda 410 payda boladı. Oylağan sandı tabıń.

5. Eki polkada 180 kitap bar. 1-polkadan 2-polkaǵa 10 kitap alıp qoyılğan edi, eki polkadağı kitaplar sanı teń bolıp qaldı. Hárbir polkada neshe kitaptan bolğan?

6. Men bir san oyladım. Eger onnan 42 ni alıp, ayırmanı 12 ge kóbeytsem, kóbeymede 1 080 kelip shıǵadı. Oylağan sanımdı tabıń.

7. Sanlar arasındağı nızamlılıqtı anıqlap, bos ketektegi sandı tabıń (1-súwret).

1	74	45	16		62	46	30		26		54

8.

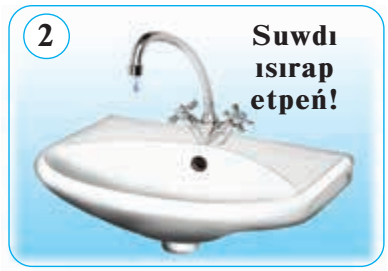

Itibarsızlıq sebepli suwdıń kraynigi jaqsı jabılmaǵan. Sol sebepli onnan sekundına bir tamshı suw tamshılamaqta (2-súwret). Eger 100 tamshı suwdıń massası 7 g ǵa teń bolsa, 1 saatta neshe gramm suw ısırap bolmaqta? Bir sutkadashe? Bir ayda-she?

9. Sanlı aǵlatpanıń mánisin tabıń:

1) $1 + 1 \cdot 1 - 1 : 1 + (1 + 1 - 1) : 1 + 1 - (1 + 1)$;

2) $1 : 1 + 1 + 1 \cdot (1 + 1 : 1 - 1) \cdot 1 + 1 - 1 : (1 + 1 \cdot 1 - 1)$.

10. Ámellerdi orınlań:

1) $614 \cdot 905 + 2\,736 : 76$; 2) $812 \cdot 35 - 2\,436 : (3\,732 - 48 \cdot 27)$.

11. Teńlemeni sheshiń: $81\,900 : (1\,324 - x) = 350$.

2. Ápiwayı bólshekler

12. Bólsheklerdi salıstırıń: 1) $\frac{8}{17}$ hám $\frac{9}{17}$; 2) $\frac{13}{14}$ hám $\frac{13}{15}$.

13. Ámellerdi orınlań:

1) $\left(2\frac{13}{17} - 1\frac{11}{17}\right) + \frac{12}{17}$; | 2) $4\frac{5}{13} + 1\frac{6}{13} - 3\frac{8}{13}$; | 3) $5\frac{9}{11} - 3\frac{5}{11} + 2\frac{3}{11}$.

14. Teńlemeni sheshiń:

1) $\frac{19}{27} - \left(x + \frac{10}{27}\right) = \frac{2}{27}$; | 2) $\left(\frac{19}{15} - \frac{11}{15}\right) + x = \frac{8}{15}$; | 3) $\frac{5}{9} + x = \frac{8}{9} - \frac{1}{9}$.

15. a nıń qanday natural mánislerinde:

1) $\frac{a}{8}$ bólshegi durıs bólshek; 2) $\frac{10}{a}$ bólshegi nadurıs bólshek boladı?

16. Bólimi 7 ge teń bolǵan barlıq durıs bólsheklerdi jazıń.

17. Ámellerdi orınlań:

1) $\frac{22}{37} - \frac{7}{37} + \frac{15}{37}$; 2) $\frac{23}{35} - \left(\frac{17}{35} - \frac{11}{35}\right)$; 3) $\frac{13}{15} - \left(\frac{4}{15} + \frac{7}{15}\right)$.

18. Teńlemeni sheshiń:

1) $x + \frac{5}{9} = \frac{8}{9}$; 2) $x - \frac{7}{12} = \frac{1}{12}$; 3) $6\frac{19}{35} - x = 1\frac{2}{35}$.

3. Onlıq bólshekler

19. Qolaylı usıl menen esaplań:
1) $8{,}435 - (1{,}111 + 6{,}324)$; 2) $29{,}14 + 15{,}39 - 28{,}14$.

20. Teńlemeni sheshiń:
1) $7{,}05 \cdot 12{,}4 - x = 28{,}5$; 2) $x + 25{,}4 = 5{,}04 \cdot 6{,}05$.

21. Tuwrımúyeshliktiń bir tárepi 7,85 m, ekinshi tárepi bolsa onnan 4 ese uzın. Usı tuwrımúyeshliktiń maydanın hám perimetrin tabıń.

22.

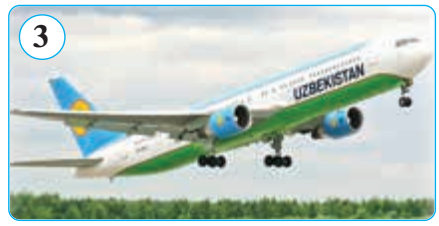

Samolyot 1 440 km di 800 km/saat tezlik penen, qalǵan 510 km di bolsa 850 km/saat tezlik penen ushıp ótti. Samolyot pútkil joldı neshe saatta ushıp ótken (3-súwret)?

3

23. Bólistiriw nızamınan paydalanıp esaplań:
1) $2{,}71 \cdot 12{,}6 + 87{,}4 \cdot 2{,}71$; 3) $3{,}08 \cdot 17{,}9 - 3{,}08 \cdot 7{,}9$;
2) $20{,}8 \cdot 17{,}9 - 20{,}8 \cdot 7{,}9$; 4) $7{,}5 \cdot 8{,}7 + 2{,}5 \cdot (9{,}4 - 2{,}7)$.

24. Teńlemeni sheshiń: 1) $15{,}6 : x = 2{,}6$; 2) $5{,}12x = 20{,}48$.

4. Procentler

25. Tuwrımúyeshliktiń uzınlıǵı 45 sm, al eni bolsa uzınlıǵınıń 60% tin quraydı. Usı tuwrımúyeshliktiń perimetrin hám maydanın tabıń.

26. Bankke 1 000 000 swm pul qoyıldı. Bank bir jılda amanatshıǵa qoyılǵan puldıń 19% ti muǵdarında payda tóleydi. Amanatshı 1 jılda neshe swm payda aladı?

27.

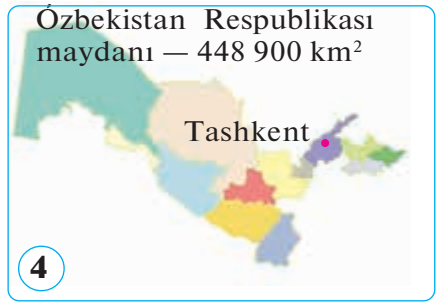

Watanımız Ózbekistannıń jer maydanı 448,9 mıń kv. km. (4-súwret). Bul maydannıń shama menen 80% in tegislikler quraydı. Tegislikler neshe mıń kvadrat kilometrden ibarat?

4

28.

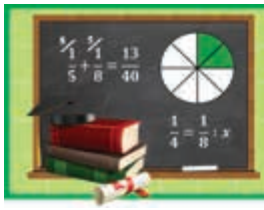

Oqıwshı birinshi kúni kitaptıń 32% tin, 2-kúni kitaptıń 30% tin, 3-kúni bolsa qalǵan 76 betin oqıdı. Oqıwshı 1- hám 2-kúni neshe betten oqıǵan?

6-KLASS MATERIALLARÍ

I bap. Natural sanlardıń bóliniwi

1–2 Sannıń bóliwshileri hám eseliligi

Balajanlar, oylap kóriń!

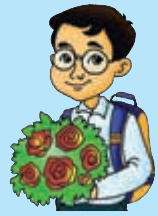

15 gúlden neshe túrli gúldáste jasaw múmkin?
Ádette, gúldástelerde neshewden gúl boladı?
Biziń pikirimizshe, bul mashqalanı siz sheshe alasız.

Bul mashqalanı sheshiwde matematikadan alǵan bilimlerińiz sizge járdem beredi. Natural sanlardı eki sannıń kóbeymesi túrinde jaza alamız. Mısalı, 15 sanın eki sannıń kóbeymesi túrinde tómendegishe jazıw múmkin:

$$\mathbf{15 = 1 \cdot 15 = 3 \cdot 5 = 5 \cdot 3 = 15 \cdot 1}.$$

Demek, 15 gúlden jasaw múmkin bolǵan gúldásteler sanın kóbeytiwshiler anıqlap beredi: 1 gúlden ibarat gúldásteler sanı 15, 3 gúlden ibarat gúldásteler sanı 5, 5 gúlden ibarat gúldásteler sanı 3 hám 15 gúlden ibarat gúldásteler sanı bólek 1 boladı (5-súwret).

Eger m sanı natural san n ge qaldıqsız bólinse, m sanı n niń **eseliligi** (bóliniwshisi), n sanı bolsa m niń **bóliwshisi** dep ataladı.

5 Bunday jaǵdayda, m sanı n ge **bólinedi** dep ataladı.

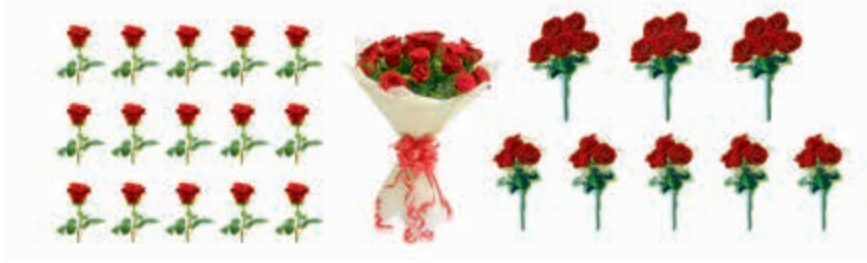

8 di 1, 2, 4 hám 8 sanlarınan birine bólsek, qaldıqta 0 shıǵatuǵını belgili.

Mısalı, $8 : 1 = 8$; $8 : 2 = 4$; $8 : 4 = 2$; $8 : 8 = 1$.

1, 2, 4 hám 8 sanların 8 diń **bóliwshileri**, 8 sanın bolsa 1, 2, 4 hám 8 sanlarınıń **eseliligi** dep aytamız. Ol jaǵdayda 8 sanı 1, 2, 4 hám 8 ge **bólinedi** delinedi. Soniń menen birge, 3 sanı 8 diń bóliwshisi bolmaydı, sebebi 8 sanın 3 ke bólgende qaldıqta 2 qaladı. Bul jaǵdayda 8 sanı 3 ke **bólinbeydi**, deymiz.

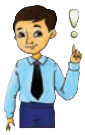

Másele. 36 sanınıń barlıq bóliwshilerin jazıń.

Sheshiliwi. 1, 2, 3, 4 hám t.b. sanların izbe-iz tekseremiz. Bunda eger olardıń qanday da bir sanǵa kóbeymesi 36 sanın berse, bunı tómendegishe jazamız:

$36 = 1 \cdot 36 = 2 \cdot 18 = 3 \cdot 12 = 4 \cdot 9 = 6 \cdot 6 = 9 \cdot 4 = 12 \cdot 3 = 18 \cdot 2 = 36 \cdot 1$.

Demek, 1, 2, 3, 4, 6, 9, 12, 18, 36 sanları 36 nıń barlıq bóliwshileri boladı.

Kóbeytiw nátiyjesi kóbeytiwshilerdiń tártibine baylanıslı bolmaǵanı ushın tekseriwdi $6 \cdot 6$ kóbeymede toqtatıw múmkin.

Eger san bóliwshiler kóbeymesi túrinde jazılsa, bul san **bóliwshilerge jiklengen** (jayılǵan) dep ataladı.

Mısalı, 10 sanın 2 bóliwshige tómendegishe jiklew múmkin: $1 \cdot 10$, $10 \cdot 1$, $2 \cdot 5$, $5 \cdot 2$.

Kóbeymeler kóbeytiwshilerdiń tártibine baylanıslı emesligin esapqa alıp, $1 \cdot 10$ hám $10 \cdot 1$ hám de $2 \cdot 5$ hám $5 \cdot 2$ jiklewlerin birdey dep esaplaymız. Demek, 10 sanı 2 bóliwshige eki usıl menen jiklenedi: $1 \cdot 10$ yamasa $2 \cdot 5$.

12 sanı 1, 2, 3, 4, 6 hám 12 bóliwshilerine iye bolıp, úsh usıl menen eki bóliwshige jiklenedi: $1 \cdot 12$, $2 \cdot 6$ hám $3 \cdot 4$.

Natural san 2 ge **bólinse**, ol **jup** san dep ataladı.

Natural san 2 ge **bólinbese**, ol **taq** san dep ataladı.

2, 4, 6, 8, 10, ... — jup sanlar qatarı.

1, 3, 5, 7, 9, ... — taq sanlar qatarı.

0 sanı da jup sanlar qatarına kirgizilgen.

29. 1) Natural sannıń eseliligi degen ne? Qanday san berilgen natural sannıń bóliwshisi dep ataladı?

2) Jup san dep nege aytıladı? Taq san dep-she? Olar qanday cifrlar menen tamamlanıwı múmkin?

30. Sanlardıń barlıq bóliwshilerin jazıń:

1) 30; 2) 19; 3) 54; 4) 59; 5) 62; 6) 89; 7) 95.

31. Pikirler durıs pa:

1) 91 sanı 7 ge eseli;
2) 12 sanı 1 248 sanınıń bóliwshisi?

32. Tómendegi sanlardıń barlıq ulıwma bóliwshilerin tabıń:

1) 36 hám 24; | 2) 15 hám 48; | 3) 18 hám 42; | 4) 76 hám 57.

33. Qos teńsizliktiń sheshimleri ishinen jup hám taq sanlardı ajıratıp jazıń:

1) $23 < x < 34$; 2) $34 < x \leq 43$; 3) $157 \leq z \leq 166$.

34. Berilgen 1, 2, 3, 4, 5, 6, 9, 10, 12, 15, 18, 20 sanları ishinen 9; 10; 12; 15; 18; 20 sanlarınıń bóliwshilerin ajıratıp jazıń.

35.

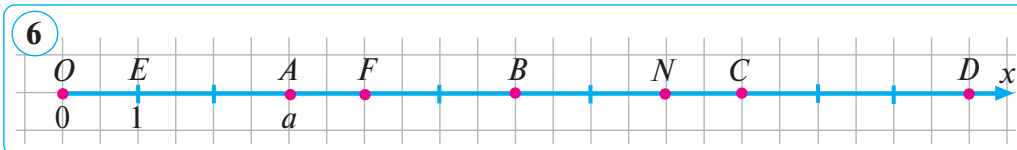

Koordinata nurında *a* sanı belgilengen. *A, F, B, N, C* hám *D* noqatlarınıń koordinataların tabıń. Bul noqatlarǵa sáykes sanlar *a* sanına eseli bola ma? (6-súwret)?

6

36. Sanlardı eki bóliwshiniń kóbeymesi túrinde jazıń:

1) $38 = 2 \cdot ...$; 3) $48 = 12 \cdot ...$; 5) $90 = 5 \cdot ...$;
2) $88 = 8 \cdot ...$; 4) $54 = 3 \cdot ...$; 6) $72 = 12 \cdot ...$.

37. 144, 153, 145, 150, 161, 139, 141, 165, 157 sanlarınıń arasınan 3 ke eselilerin tabıń hám olardı kemeyip barıw tártibinde jazıń.

38. Sanlar ishinen óz ara eselilerin tabıń:

9; 22; 15; 30; 70; 81; 17; 24; 28; 42; 60; 108.

39. Sanlardıń jaylasıwındaǵı nızamlılıqtı anıqlap (7-súwret), túsirilip qaldırılǵan sanlardı tabıń. (8 — 9-súwretler).

7

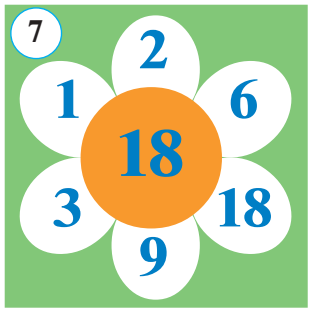

8

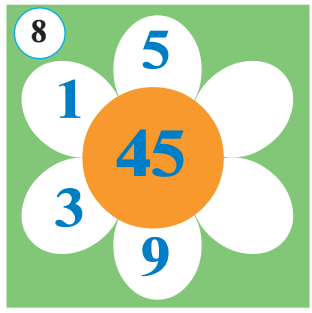

9

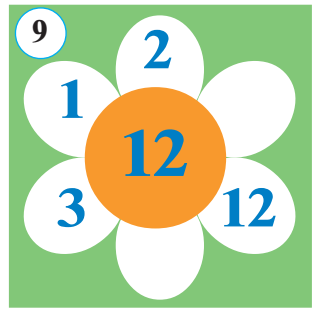

40. «Jup» hám «taq» sózlerinen paydalanıp, durıs gápler dúziń:

1) eki jup sannıń qosındısı bárqulla ... boladı;
2) eki taq sannıń qosındısı bárqulla ... boladı;
3) úsh jup sannıń qosındısı bárqulla ... boladı;
4) úsh taq sannıń qosındısı bárqulla ... boladı.

41. Úsh tańbalı 32∗ sanında juldızsha (∗)nıń ornına qanday cifrdı qoysaq, durıs gáp boladı? Barlıq juwaplardı tabıń.

1) 32∗ sanı 2 ge bólinedi; 3) 32∗ sanı 3 ke bólinedi;
2) 32∗ sanı 5 ke bólinedi; 4) 32∗ sanı 9 ǵa bólinedi.

42. 42 den úlken, 97 den kishi sanlar ishinen 6 ǵa eseli sanlardı jazıń.

43. 2 ge de, 5 ke de, 10 ǵa da eseli sanlar qanday cifr menen tamamlanadı?

44. Qaysı san qálegen natural sannıń bóliwshisi boladı?

45. Qos teńsizliktiń sheshimleri ishinen jup hám taq sanlardı ajıratıp jazıń:

1) $11 < x < 25$; 2) $66 < x \leq 96$; 3) $45 \leq z \leq 79$.

46. 1) 21 diń barlıq bóliwshilerin jazıń;
2) 75 tiń barlıq bóliwshilerin jazıń.

47. Tek bir ǵana bóliwshisi bolǵan natural sanlardı aytıń. Bunday sanlar qansha?

48. «Jup» hám «taq» sózlerinen paydalanıp, durıs gáp dúziń:

1) eki taq sannıń kóbeymesi bárqulla ... boladı;
2) taq hám jup sanlardıń kóbeymesi bárqulla ... boladı.

49. 26 dan úlken izbe-iz kelgen úsh: 1) jup sandı; 2) taq sandı jazıń.

50. Sanlardan birinshisi ekinshisine eseli bola ma:

1) 144 hám 36; 2) 4 545 hám 9; 3) 3 678 hám 24?

51. Sanlardan birinshisi ekinshisiniń bóliwshisi bola ma:

1) 5 hám 10; 2) 19 hám 24; 3) 8 hám 48; 4) 21 hám 63?

52. 13, 2, 48, 3, 1, 15, 4, 17, 60, 6, 12 sanları arasınan:

1) bir tańbalı jup sanlardı; 2) eki tańbalı taq sanlardı;
3) 48 hám 60 sanlarınıń bóliwshilerin tańlap alıń.

3 – 5 Sanlardıń 10 ǵa, 5 ke hám 2 ge bóliniw belgileri

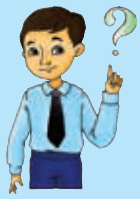

Pikirlerdıń qaysıları durıs, qaysıları nadurıs:

- eger san 10 ǵa bólinse, ol san 5 ke de bólinedi;
- eger san 5 ke bólinse, ol san 10 ǵa da bólinedi;
- eger san 2 ge bólinse, ol san 10 ǵa da bólinedi;
- eger san 5 ke bólinse, ol san 2 ge de bólinedi?

Juwmaq shıǵara alasız ba? Mısallar keltiriń.

1. Qosındı, ayırma hám kóbeymeniń bóliniwi.

1.1. Qosındınıń bóliniwi (1-qásiyet).

Eger eki yamasa onnan artıq natural sannıń hárbiri qanday da bir sanǵa bólinse, ol jaǵdayda bul sanlardıń qosındısı da sol sanǵa bólinedi.

Eger natural sanlardan biri qanday da bir sanǵa bólinse, ekinshisi bólinbese, ol jaǵdayda bul sanlardıń qosındısı da bul sanǵa bólinbeydi.

1-mısal. $36 + 81$ qosındısı 9 ǵa bólinedi, sebebi hárbir qosılıwshı 9 ǵa bólinedi; $12 + 17$ qosındısı 6 ǵa bólinbeydi, sebebi 12 sanı 6 ǵa bólinedi, 17 sanı bolsa 6 ǵa bólinbeydi; $13 + 23$ qosındısı 6 bólinedi, biraq, 13 hám 23 sanları 6 ǵa bólinbeydi.

1.2. Ayırmanıń bóliniwi (2-qásiyet).

2-mısal. $63 - 49$ ayırması 7 ge bólinedi, sebebi azayıwshı hám alınıwshı 7 ge bólinedi; $56 - 48$ ayırması 6 ǵa bólinbeydi. Sebebi, azayıwshı 56 sanı 6 ǵa bólinbeydi, alınıwshı 48 bolsa 6 ǵa bólinedi.

1-qásiyetke uqsas juwmaq shıǵarıw ózińizge usınıladı.

1.3. Kóbeymeniń bóliniwi (3-qásiyet).

Eger kóbeytiwshilerdiń birewi qanday da bir sanǵa bólinse, ol jaǵdayda bul sanlardıń kóbeymesi de usı sanǵa bólinedi.

3-mısal. $15 \cdot 17$ kóbeymesi 5 ke bólinedi, sebebi $15 : 5 = 3$. Demek, $(15 \cdot 17) : 5 = 15 : 5 \cdot 17 = 3 \cdot 17 = 51$.

2. 10 ǵa, 5 ke hám 2 ge bóliniw belgileri.

2.1. 10 ǵa bóliniw belgileri.

10 ǵa eseli natural sanlar	⇨	10, 20, 30, ...

Eger natural sannıń jazılıwı **0** cifrı menen tamamlansa, ol san 10 ǵa bólinedi. Eger natural sannıń jazılıwı **0** den ózgeshe (**1**, **2**, **3**, **4**, **5**, **6**, **7**, **8**, **9**) cifr menen tamamlansa, ol san **10** ǵa bólinbeydi.

4-mısal. 1 23**0** sanı **10** ǵa bólinedi. 3**1** bolsa **10** ǵa bólinbeydi.

2.2. 5 ke bóliniw belgisi.

5 ke eseli natural sanlar	⇨	**5, 10, 15, 20, ...**

Eger natural sannıń jazılıwı **5** yamasa **0** cifrı menen tamamlansa, ol san **5** ke bólinedi. Eger natural sannıń jazılıwı **5** yamasa **0** den ózgeshe cifr menen tamamlansa, ol san **5 ke** bólinbeydi.

10 ǵa bólinetuǵın barlıq sanlar **5** ke de bólinedi.

5-mısal. 10**5**, 11**0** sanları **5** ke bólinedi; 2**1**, 2**3**, 4**8**, 2**6**, 2 01**7** sanları bolsa **5** ke bólinbeydi.

2.3. 2 ge bóliniw belgisi.

2 ge eseli natural sanlar	⇨	**2, 4, 6, 8, 10, 12, 14, ...**

Bunnan kórinedi, 2 ge eseli sanlar **0**, **2**, **4**, **6**, **8** cifrlarınıń biri menen tamamlanadı. Bul cifrlar **jup cifrlar** dep ataladı.

Qalǵan **1**, **3**, **5**, **7**, **9** cifrlar **taq cifrlar** dep ataladı.

Eger natural sannıń jazılıwı **jup cifr** menen tamamlansa, ol san 2 ge **bólinedi**. Eger natural sannıń jazılıwı **taq cifr** menen tamamlansa, ol san 2 ge **bólinbeydi**.

2 ge bólinetuǵın natural sanlar **jup sanlar,** qalǵan natural sanlar bolsa **taq sanlar** dep ataladı.

6-mısal. 5**0**, 10**2**, 16**4**, 56**6**, 2 00**8**, ... — **jup sanlar,** sebebi **2** ge bólinedi; **1**, **3**, 1**5**, 2**7**, 3**9**, 2 01**7**, ... — **taq sanlar,** sebebi **2** ge bólinbeydi.

10 ǵa bólinetuǵın barlıq natural sanlar 2 ge de, 5 ke de bólinedi.

7-mısal. 1) 50 346 sanı 2 ge bóline me? 50 343 sanı-she? 2) 17 325 sanı 5 ke bóline me? 17 324 sanı-she? 3) 7 380 sanı 10 ǵa bóline me? 7 384 sanı-she?

Sheshiliwi. 1) 50 346 sanınıń aqırǵı 6 cifrı jup bolǵanı ushın bul san 2 ge bólinedi.

Qalǵan mısallar da usılarǵa uqsas talqılanadı.

Kórinip turǵanınday, sanlardıń bóliniw belgileri ayırım jaǵdaylarda sanlardı tikkeley «baǵana usılı»nda bóliwge múráját etpesten, biri ekinshisine bóliniw-bólinbewin tez anıqlaw imkaniyatın beredi.

Mısalı, 660 sanınıń 2 ge, 5 ke hám 10 ǵa bóliniw-bólinbewin tekseriń.

Sheshiliwi: 660 tıń aqırǵı cifrı 0. Demek, bul san 2 ge, 5 ke hám 10 ǵa bólinedi.

---

53. 1) Qosındı, ayırma hám kóbeymeniń bóliniwin mısallar menen túsindiriń.
2) Qanday sanlar 10 ǵa; 5 ke; 2 ge bólinedi?
3) Qaysı cifrlar jup cifrlar, qaysıları taq cifrlar dep ataladı?

54. 12 + 36 + 18 qosındısı 6 ǵa bóline me? 4 ke-she? 11 ge-she?

55. 64 – 56 ayırması 4 ke bóline me? 8 ge-she? 7 ge-she?

56. Eki tańbalı jup sanlar qansha? Eki tańbalı taq sanlar-she? Olardıń ishinen eń kishisin kórsetiw múmkin be? Eń úlkenin-she?

57. 58, 125, 180, 462, 1 020 hám 2 725 sanlarınan qaysıları:

1) 2 ge; 5 ke; 10 ǵa bólinedi?
2) 2 ge bólinedi, biraq 5 ke bólinbeydi?
3) 5 ke bólinedi, biraq 2 ge bólinbeydi?

58. 2, 5 hám 7 cifrları járdeminde (olardı tákirarlamastan):
1) 2 ge; 2) 5 ke eseli barlıq úsh tańbalı sanlardı jazıń.

59. Qos teńsizliktiń sheshimleri ishinen 2 ge; 5 ke; 10 ǵa eselilerin jazıń:

1) $34 < x < 53$; 2) $75 < x < 95$; 3) $115 < x < 132$.

60. **100** ge (**4** ke) eseli sanlar qatarın jazıń. **100** ge (**4** ke) eseli natural sanlardıń aqırǵı eki cifrına itibar beriń. **100** ge (**4** ke) bóliniw belgisin ańlatıń.

61. Eger hárbir qosılıwshı qanday da bir natural sanǵa bólinbese, ol jaǵdayda olardıń qosındısı usı sanǵa bóliniwi múmkin be? Eger múmkin bolsa mısallar keltirip juwmaq shıǵarıń.

62. 1 653 – 78* ayırmasınıń: 1) 2 ge; 3) 5 ke; 3) 10 ǵa bóliniwi ushın juldızshanıń (*) ornına qanday cifrlardı qoyıw múmkin?

63. 220, 555, 27, 63, 144, 1 236, 379, 458, 810, 151, 75, 7 894, 71, 12 547 sanlarınıń qaysıları 2 ge bólinedi?

64. 0, 1, 2, 3 cifrları qatnasqan eń úlken hám eń kishi jup sanlardı jazıń.

65. 25 ke eseli sanlar qatarın jazıń. 25 ke eseli natural sanlardıń aqırǵı eki cifrına itibar beriń. 25 ke bóliniw belgisin ańlatıń.

66. 2 ge de, 5 ke de bólinetuǵın eń úlken hám eń kishi tórt tańbalı sanlardı jazıń.

67. 5 ke bólinetuǵın jup san qanday cifr menen tamamlanadı? Bunday san qaysı bir sanǵa álbette eseli boladı?

68. 515, 160, 461, 505, 723, 1 012, 420, 5 435, 28, 33, 6 130, 866, 262, 990, 102 sanlarınıń qaysıları 5 ke bólinedi?

69. 54 * + 271 qosındısı: 1) 2 ge; 3) 5 ke bóliniwi ushın juldızshanıń (*) ornına qanday cifrlardı qoyıw múmkin?

70. 2 110, 5 000, 45 980, 1 026, 2 017, 3 000, 32 110 hám 2 018 sanlarınan qaysıları 10 ǵa bólinedi?

6—7 Sanlardıń 9 ǵa hám 3 ke bóliniw belgileri

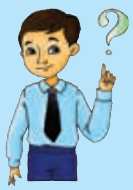

Tómendegi pikirler orınlı ma:

- taq sanlar: 3 ke eseli; 9 ǵa eseli;
- aqırǵı cifrı 3 bolǵan sanlar 3 ke bólinedi;
- aqırǵı cifrı 9 bolǵan sanlar 9 ǵa bólinedi?

Mısallar menen túsindiriń.

1. 9 ǵa bóliniw belgisi.

Eger natural sannıń cifrlarınıń qosındısı **9** ǵa bólinse, bunday san **9** ǵa bólinedi. Eger natural sannıń cifrlarınıń qosındısı **9** ǵa bólinbese, ol sannıń ózi de **9** ǵa bólinbeydi.

1-mısal. 8 964 sanı 9 ǵa bóline me?

Sheshiliwi. 8 964 sanınıń cifrlarınıń qosındısın esaplaymız: $8 + 9 + 6 + 4 = 27$; 27 sanı 9 ǵa bólinedi, yaǵnıy $27 : 9 = 3$. Demek, 8 964 sanı da 9 ǵa bólinedi: $8\,964 : 9 = 996$.

2-mısal. 2 643 sanı 9 ǵa bóline me?

Sheshiliwi. 2 643 sanınıń cifrlarınıń qosındısın esaplaymız: $2 + 6 + 4 + 3 = 15$ bolıp, bul san 9 ǵa bólinbeydi.

Sol sebepli 2 643 sanı da 9 ǵa bólinbeydi.

2. 3 ke bóliniw belgisi. **3** ke bóliniw belgisi **9** ǵa bóliniw belgisine uqsaydı.

Eger natural sannıń cifrlarınıń qosındısı **3** ke bólinse, ol san **3** ke bólinedi. Eger natural sannıń cifrlarınıń qosındısı **3** ke bólinbese, ol sannıń ózi de **3** ke bólinbeydi.

3-mısal. 52 461 sanınıń cifrlarınıń qosındısı $5+2+4+6+1=18$ ge teń bolıp, bul san 3 ke bólinedi. Sol sebepli 52 461 sanı da 3 ke bólinedi: $52\,461 : 3 = 17\,487$.

4-mısal. 4 327 sanınıń cifrlarınıń qosındısı 16 ǵa teń bolıp, bul san 3 ke bólinbeydi. Sol sebepli 4327 sanı da 3 ke bólinbeydi.

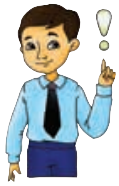

«Cifrlar menen ańlatılǵan, bir tańbalı sanlardıń qosındısı» sózleriniń ornına gápti ıqshamlastırıw maqsetinde «cifrlar qosındısı» sózleri qollanıladı.
Óytkeni, cifr — sandı bildiriwshi jazba belgi bolıp, olar ústinde ámeller orınlanbaydı. Ámeller bolsa sanlar ústinde orınlanadı.

71. 1) 9 ǵa, 3 ke bóliniw belgisin aytıń hám mısallar menen túsindiriń.
2) 3 ke bólinetuǵın san 9 ǵa da bóline me? 9 ǵa bólinetuǵın san 3 ke de bóline me?

72. 363, 454, 2 340, 5 463, 7 705, 3 777, 4 523 sanları 9 ǵa bóline me? 3 ke-she? Qaysıları 3 ke bólinbeydi? Ne ushın?

73. 2 017 sanı keminde neshe márte izbe-iz jazılsa, payda bolǵan san 3 ke bólinedi?

74. 1) 2 ge de, 3 ke de; 2) 5 ke de, 9 ǵa da bólinetuǵın sanlar jáne qanday sanǵa bólinedi? Mısallar menen sınap kóriń.

75. 1) 660; 2) 993; 3) 758; 4) 2 880; 5) 1 089 sanlarınıń 3 hám 9 sanlarına bóliniw-bólinbewin tekseriń.

76. Juldızshalar (*) ornına sonday cifrlardı qoyıń, nátiyjede 4*3*1 sanı: 1) 9 ǵa; 2) 3 ke qaldıqsız bólinsin. Múmkin bolǵan barlıq sheshimlerdi tabıń.

77. 1) $*23+1*7$; 2) $2*0+35*$ qosındısı: a) 3 ke; b) 9 ǵa bóliniwi ushın juldızsha (*) ornına qanday cifr qoyıw kerek?

78. Tómendegi pikirler durıs pa:

1) 9 ǵa bólinetuǵın sanlar álbette 3 ke de bólinedi;

2) 3 ke bólinetuǵın ayırım sanlar 9 ǵa da bólinedi;

3) 3 ke bólinetuǵın sanlardıń heshqaysısı 18 ge bólinbeydi?

79. Tek ǵana 1 cifrınan paydalanıp: 1) 3 ke; 2) 9 ǵa bólinetuǵın eń kishi sandı jazıń.

80. 618, 70, 710, 1 446, 403, 868, 530, 124, 89, 961, 455, 2 016, 3 726, 15 470 sanları 6 ǵa bóline me?

Kórsetpe. 618 sanı **6 ǵa bólinedi**, sebebi ol **2 ge** de, **3 ke** de **bólinedi**. **70** sanı **6 ǵa bólinbeydi**, sebebi ol **2 ge bólinedi**, biraq **3 ke bólinbeydi**. Bunnan juwmaq:

eger berilgen natural san **2 ge** de, **3 ke** de **bólinse**, bul san **6 ǵa da bólinedi.**

81. San 6 cifrı menen tamamlansa, onıń 6 ǵa bóliniwi durıs pa? San 6 ǵa bólinse, ol san 6 cifrı menen tamamlanıwı durıs pa?

82. Qos teńsizlik sheshimleri ishinen qaysıları 9 ǵa eseli boladı:

1) $453 < x < 500$; 2) $35 \leq y < 70$; 3) $44 < z \leq 72$?

83. Tek ǵana 1) 5 cifrınan dúzilip 3 ke bólinetuǵın; 2) 6 cifrınan dúzilip 9 ǵa bólinetuǵın 3 san jazıń.

84. 4 ke bólgende qaldıqta 4 ke teń san shıǵıwı múmkin be? Qaldıqta 5 shıǵıwı múmkin be? Juwabın dálilleń.

85. Bóliniw belgilerinen paydalanıp, tómendegi sanlardan qaysıları 2 ge, 3 ke, 5 ke hám 9 ǵa bóliniwin anıqlań:

1) 7 236; 2) 82 740; 3) 74 961; 4) 47 199.

86. 600, 81, 3 330, 405, 9 034, 9 339, 75 870, 2 763, 480, 1 536, 12 521, 7 587 sanları: 1) 9 ǵa; 2) 3 ke bóline me?

87. $202 + 2 * 2$ qosındısı: 3 ke; 9 ǵa bóliniwi ushın juldızsha (*) ornına qanday cifr qoyıw kerek?

88. Qos teńsizlik sheshimleri ishinen qaysıları 9 ǵa eseli boladı:

1) $120 < x < 170$; 2) $81 < y \leq 99$; 3) $63 \leq z \leq 117$?

89. Tórt tańbalı $6 * 5 *$ sanı: 3 ke; 9 ǵa bóliniwi ushın juldızshalar (*) ornına qanday cifrlar qoyıw kerek? Barlıq jaǵdaylardı kórip shıǵıń.

90. 0, 4, 6 hám 8 cifrlarınan olardı tákirarlamastan 9 ǵa bólinetuǵın barlıq 4 tańbalı sanlardı dúziń.

10 Ápiwayı hám quramalı sanlar

1 den basqa hárbir natural sannıń keminde eki bóliwshisi boladı. 2, 3, 5, 7, 11, 13, 17 — sanlarınıń hárbiri 2 bóliwshige iye: 1 hám sol sannıń ózi (*tekserip kóriń*!). Tap sonday-aq, 4, 6, 12, 25, 28 sanlarınan hárbiriniń ekewden artıq bóliwshisi bar (*tekserip kóriń*!).

Eger natural san tek eki bóliwshige (sannıń ózi hám 1) iye bolsa, ol **ápiwayı san** delinedi.

Usı táriplemege tiykarlanıp, 2, 3, 5, 7, 11, 13, 17 sanları **ápiwayı** boladı. Ápiwayı sanlar táriplemege tiykarlanıp, **1** sanı ápiwayı bola ma?

Eger natural san ekewden artıq bóliwshige iye bolsa, bunday san **quramalı san** dep ataladı.

Usı táriplemege tiykarlanıp, 4, 6, 12, 25, 28 sanları **quramalı** boladı. Usı táripleme tiykarında, **1** sanı quramalı bola ma?

Joqarıdağı pikirlerden tómendegi *juwmaqqa* kelemiz:

1 — ápiwayı san da emes, quramalı san da emes.

Ápiwayı sanlar kestesin dúziw usıllarınan eń ápiwayısı hám sonıń menen birge eń áyyemgisin grek matematigi **Erotosfen** usınğan. Bul usıl sannan úlken bolmağan barlıq ápiwayı sanlardı tabıw usılı bolıp esaplanadı. Bul usıl boyınsha qanday da bir natural sanğa shekem bolğan barlıq natural sanlar izbe-izligin jazıp shığamız hám olardıń arasınan *quramalı* sanlardı *óshiremiz*, nátiyjede *óshirilmey* qalğan *sanlar* — **ápiwayı sanlar** boladı.

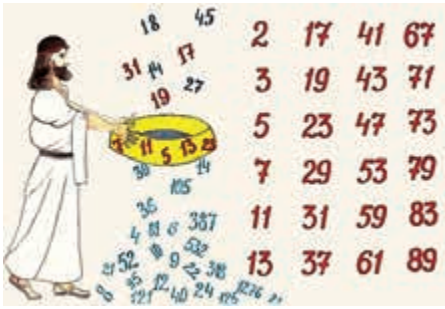

Bunday usıl menen dúzilgen ápiwayı sanlar kestesi **«Erotosfen elewishi»** atı menen belgili. Erotosfen natural sanlardı ***qaramay*** menen qaplanğan taxtağa jazıp, **quramalı sanlardı** iyne menen tesken, nátiyjede tesikler payda bolğan. Taxtası elewishti esletedi, onnan quramalı sanlar elenip túsip ketip, **ápiwayı sanlar** ğana qalğan. Erotosfen **ápiwayı sanlar** kestesin tek **1000** ğa shekem natural sanlar ushın keltirilgen.

Mısal ushın, bul usıldı 25 ten úlken bolmaǵan ápiwayı sanlardı tabıwda qollanamız:

1. 2 den 25 ke shekemgi natural sanlardı tómendegishe jazamız:

2	3	4	5	6	7	8	9	10	11	12	13
14	15	16	17	18	19	20	21	22	23	24	25

2. 2 den basqa onıń barlıq eselilerin óshiremiz:

2	3	~~4~~	5	~~6~~	7	~~8~~	9	~~10~~	11	~~12~~	13
~~14~~	15	~~16~~	17	~~18~~	19	~~20~~	21	~~22~~	23	~~24~~	25

3. 3 ten basqa barlıq eselilerin óshiremiz:

2	3	4	5	~~6~~	7	8	~~9~~	10	11	~~12~~	13
14	~~15~~	16	17	~~18~~	19	20	~~21~~	22	23	~~24~~	25

4. 5 ten basqa onıń barlıq eselilerin óshiremiz:

2	3	4	5	6	7	8	9	~~10~~	11	12	13
14	~~15~~	16	17	18	19	~~20~~	21	22	23	24	~~25~~

5. 7, 11, 13, 17, 19 hám 23 sanlarınan basqa olarǵa eseli sanlar joq. Demek, 2, 3, 5, 7, 11, 13, 17, 19 hám 23 sanları 25 ten úlken bolmaǵan **ápiwayı** sanlar boladı.

Birinshi — eń kishi ápiwayı san **2 ge** teń. **2** — ápiwayı jup san. Qalǵan barlıq ápiwayı sanlar taq sanlar esaplanadı. Ápiwayı sanlar sheksiz kóp.

91. 1) Qanday natural sanlar ápiwayı sanlar dep ataladı?
2) Qanday sanlar quramalı sanlar dep ataladı?
3) Qaysı natural san ápiwayı da emes, quramalı da emes?

92. 17, 22, 31, 35, 41, 47, 222, 241, 308 hám 312 sanlarınan qaysıları ápiwayı; qaysıları quramalı boladı?

93. 2 ge, 3 ke hám 5 ke bóliniw belgilerinen paydalanıp:

1) 708; 2) 873; 3) 3 302; 4) 8 415; 5) 111 111

sanlarınıń quramalı sanlar ekenligin kórsetiń.

94. Qos teńsizliktiń ápiwayı sheshimlerin tabıń:

1) $45 < x < 90$; 2) $23 < y \leq 73$; 3) $47 \leq y < 62$.

95. Ámeliy tapsırma. 100 den úlken bolmaǵan ápiwayı sanlardı tabıń.

Sheshiliwi. Bunıń ushın tómendegi kesteni dápterińizge kóshirip, barlıq ápiwayı emes sanlardı óshiremiz.

1	2	3	4	5	6	7	8	9	10
11	12	13	14	15	16	17	18	19	20
21	22	23	24	25	26	27	28	29	30
31	32	33	34	35	36	37	38	39	40
41	42	43	44	45	46	47	48	49	50
51	52	53	54	55	56	57	58	59	60
61	62	63	64	65	66	67	68	69	70
71	72	73	74	75	76	77	78	79	80
81	82	83	84	85	86	87	88	89	90
91	92	93	94	95	96	97	98	99	100

1. 1 sanın óshiriń.
2. 2 ni dóńgelekke alıń hám 2 ge eseli qalǵan sanlardı sızıń.
3. 3 ti dóńgelekke alıń hám 3 ke eseli qalǵan sanlardı sızıń.
4. 5 ti dóńgelekke alıń hám 5 ke eseli qalǵan sanlardı sızıń.
5. 7 ni dóńgelekke alıń hám 7 ge eseli qalǵan sanlardı sızıń.
6. Bul procesti barlıq sanlar óshirilgenge shekem yaki dóńgeleklengenge shekem dawam ettiriń.

96. Eń úlken: 1) eki tańbalı; 2) úsh tańbalı ápiwayı sandı tabıń.

97. a nıń qanday natural mánislerinde $29 \cdot a$ kóbeymesi:
1) ápiwayı san boladı; 2) quramalı san boladı?

98. Úsh izbe-iz kelgen natural sanlardıń qosındısı ápiwayı san bola aladı ma?

99. 19, 28, 31, 45, 53, 59, 81, 89, 104 hám 156 sanlarınan qaysıları ápiwayı, qaysıları quramalı sanlar?

100. Qos teńsizliktiń ápiwayı sheshimlerin tabıń:
1) $10 < x < 18$; 2) $27 < y < 37$; 3) $23 \le y < 34$.

11–12 Natural sanlardı ápiwayı kóbeytiwshilerge jiklew

Natural sanlardı ápiwayı kóbeytiwshilerge ajıratıw — onı ápiwayı sanlardıń kóbeymesi túrinde súwretlew esaplanadı.

12 sanınıń bóliwshileri: 1, 2, 3, 4, 6, 12. Bul bóliwshiler ishinde **2** hám **3** — ápiwayı sanlar. Olar 12 sanınıń **ápiwayı bóliwshileri** dep ataladı.

Eger quramalı san óziniń tek ápiwayı sannan ibarat kóbeytiwshileri kóbeymesi túrinde ańlatılǵan bolsa, bul quramalı san **ápiwayı kóbeytiwshilerge ajıratılǵan (jiklengen)** dep ataladı.

Natural sanlardı ápiwayı kóbeytiwshilerge ajıratıwda tómendegi usıllardan paydalanıw múmkin.

Mısal. 315 sanın ápiwayı kóbeytiwshilerge jikleń.

Túsindiriw:

315	*3*
105	*3*
35	*5*
7	*7*
1	

315 sanın jazamız hám oń tárepine vertikal sızıq sızamız. Usı sannıń eń kishi ápiwayı bóliwshisi **3** ti vertikal sızıqtıń oń tárepine jazamız. 315 : **3** = **105** tiyindini 315 tiń astına jazamız. 105 sanı ushın da joqarıdağıday orınlaymız: 105 : **3** = **35**. Soń 35 : **5** = **7**, 7 : **7** = **1** di payda etemiz. Gezektegi hárbir ápiwayı bóliwshini aldınǵı bóliwshiniń astına hám hárbir tiyindini bolsa aldınǵı tiyindiniń astına jazamız. Shep baǵanadağı tiyindide **1** payda bolǵanda ǵana, sandı ápiwayı kóbeytiwshilerge jiklew toqtaydı. Vertikal sızıqtıń oń tárepindegi baǵanada jazılǵan sanlar 315 tiń ápiwayı kóbeytiwshilerin quraydı hám olardıń kóbeymesi 315 ke teń, yaǵnıy:

$$\mathbf{315 = 3 \cdot 3 \cdot 5 \cdot 7}.$$

Eger jayılmadağı kóbeytiwshiler arasında teńdey sanlar bolsa, dáreje túsiniginen paydalanıp, jazıwdı ápiwayılastırıw múmkin. Máselen, joqarıda keltirilgen jiklew tómendegishe jazıladı:

$$\mathbf{315 = 3^2 \cdot 5 \cdot 7}.$$

315 tiń barlıq bóliwshileri **12**:

1, 3, 5, 7, 9, 15, 21, 35, 45, 63, 105, 315.

101. 1) Ápiwayı kóbeytiwshilerge jiklew degende neni túsinesiz?
2) Hárqanday natural sandı ápiwayı kóbeytiwshilerge jiklew múmkin be? Juwabıńızdı túsindiriń.
3) Ápiwayı sanlardı ápiwayı kóbeytiwshilerge jiklewge bola ma?

102. (*Awızeki.*) Sanlardı ápiwayı kóbeytiwshilerge jikleń:

8, 12, 18, 25, 27, 45, 51, 62.

103. 63, 71, 85, 101, 127, 160, 181, 204 sanlarınıń qaysıları ápiwayı, qaysıları quramalı? Quramalı sanlardı ápiwayı kóbeytiwshilerge jikleń.

104. Juldızshalardıń (∗) ornına qanday ápiwayı san qoyıw múmkin:

1) $225 = 3 \cdot 3 \cdot * \cdot 5$;
2) $210 = * \cdot 3 \cdot 5 \cdot 7$;
3) $308 = 2 \cdot * \cdot 7 \cdot 11$;
4) $330 = * \cdot 3 \cdot 5 \cdot 11$?

105. Eger: 1) $a = 2 \cdot 2 \cdot 3 \cdot 5 \cdot 5 \cdot 7$; $b = 2 \cdot 2 \cdot 3 \cdot 5$;
2) $a = 2 \cdot 3 \cdot 3 \cdot 5 \cdot 7 \cdot 7$; $b = 490$ bolsa, a nı b ǵa bólgendegi tiyindini tabıń.

106. Sannıń cifrlarınıń qosındısı: 1) 3 ke; 2) 9 ǵa eseli bolsa, onıń jayılmasında qaysı ápiwayı san álbette bar boladı?

107. 1) 252 niń barlıq ápiwayı bóliwshileriniń kóbeymesin tabıń.
2) 374 tiń barlıq ápiwayı bóliwshileriniń qosındısın tabıń.

108. Tek ǵana: 1) 2; 2) 3 ápiwayı bóliwshige iye bolǵan natural sandı jazıń.

109. 1) $23 \cdot 1$; 2) $16 \cdot 1$; 3) $4 \cdot 7$; 4) $11 \cdot 13$; 5) $59 \cdot 1$; 6) $1 \cdot 216$ kóbeymeler ápiwayı san ba yaki qauramalı san ba?

110. Tárepleri natural san, perimetri bolsa ápiwayı san bolǵan úshmúyeshlikler bar ma? Mısallar keltiriń.

111.

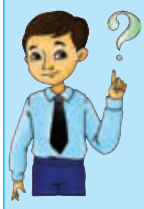

Ápiwayı kóbeytiwshilerge jikleń: 2 240, 2 178, 7 272, 8 049.

Ápiwayı kóbeytiwshilerge ajıratıw durıs orınlanǵan ba:
1) $72 = 8 \cdot 9 = 2 \cdot 2 \cdot 2 \cdot 3 \cdot 3 = 2^3 \cdot 3^2$;
2) $112 = 4 \cdot 28 = 4 \cdot 4 \cdot 7 = 2 \cdot 2 \cdot 2 \cdot 2 \cdot 7 = 2^4 \cdot 7$;
3) $48 = 4^2 \cdot 3$;
4) $84 = 3 \cdot 4 \cdot 7$;
5) $216 = 6^3$;
6) $200 = 8 \cdot 25$?

112. n niń qanday natural mánislerinde:

1) $50 + n$; 2) $17 + n$; 3) $35 + n$; 4) $10 + n$

sanları eń kem sandaǵı ápiwayı kóbeytiwshilerge jiklenedi?

113. Tuwrı múyeshli parallelepipedtiń kólemi 1 001 sm^3 bolıp, qırları ápiwayı sanlar menen ańlatıladı. Usı parallelepipedtiń:

1) barlıq qırlarınıń uzınlıqların; 2) bet maydanın tabıń.

114. 57, 61, 78, 83, 98, 107, 140, 149 sanlarınıń qaysıları ápiwayı, qaysıları quramalı? Quramalı sanlardı ápiwayı kóbeytiwshilerge jikleń.

115. Ápiwayı kóbeytiwshilerge jikleń:

1) 512; 2) 686; 3) 666; 4) 5 175.

116. Úshmúyeshliktiń perimetri 59 sm. Onıń tárepleri ápiwayı sanlar menen ańlatıladı. Úshmúyeshliktiń tárepleriniń uzınlıqları qanday bolıwı múmkin?

117. 200 diń barlıq ápiwayı bóliwshileriniń kóbeymesin tabıń.

118. 96 nıń barlıq ápiwayı bóliwshileriniń qosındısın tabıń.

119. 2 484, 7 375, 4 080 sanlarınıń ápiwayı kóbeytiwshilerge jayılmasında 2, 3, 5 sanlarınan qaysıları bar?

120. 42, 56, 25, 9, 6, 4, 121, 54, 169 sanlarınan qaysıların eki ápiwayı sannıń kóbeymesi túrinde jazıw múmkin?

13–14 Eń úlken ulıwma bóliwshi. Óz ara ápiwayı sanlar

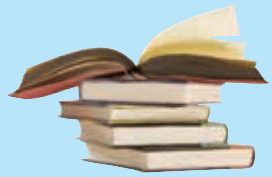

«Jas kitapqumarlar» tańlawı jeńimpazlarına 7 sózlik kitap, 14 ádebiy kitap hám 21 qosıq kitap teńdey bólistirildi. Neshe oqıwshı sawǵa alǵan? Hárbir jeńimpazǵa neshewden sózlik, ádebiy hám qosıq kitapları berilgen?

24 hám 90 sanlarınıń barlıq bóliwshilerin jazıp shıǵayıq:

24	**1**	**2**	**3**	4	**6**	8	12	24				
90	**1**	**2**	**3**	5	**6**	9	10	15	18	30	45	90

24 hám 90 sanlarınıń ulıwma bóliwshileri (olar kók reń menen belgilengen) tómendegiler: **1, 2, 3, 6.**

Bul ulıwma bóliwshilerdiń ishinde eń úlkeni: **6**.

6 sanı **24** hám **90** sanlarınıń **eń úlken ulıwma bóliwshisi** dep ataladı.

Eki natural sannıń **eń úlken ulıwma bóliwshisi** (EÚUB) dep, usı sanlardıń hárbiri bólinetuǵın eń úlken sanǵa aytıladı.

Eki natural sannıń eń úlken ulıwma bóliwshisi sol sanlardıń ulıwma ápiwayı bóliwshileri kóbeymesine teń.

Demek, **EÚUB (24, 90) = 2 · 3 = 6.**

1-mısal. **EÚUB** (36, 84) ni tabıń.

Sheshiliwi. 1-usıl (ápiwayı kóbeytiwshilerge ajıratıw usılı).

36	2	
18	2	
9	3	
3	3	
1		

⇨ $36 = 2^2 \cdot 3^2$

84	2	
42	2	
21	3	
7	7	
1		

⇨ $84 = 2^2 \cdot 3 \cdot 7$

EÚUB (36, 84) = $2^2 \cdot 3 = 12$. *Juwabı*: 12.

m hám *n* natural sanlarınıń eń úlken ulıwma bóliwshisi tómendegishe belgilenedi: **EÚUB (*m*, *n*).**

Joqarıdaǵı mısaldan tómendegishe juwmaqqa keliw múmkin.

EÚUB (*m*, *n*)ni tabıw ushın:

1. *m hám n sanlar ápiwayı kóbeytiwshilerge ajıratıladı.*
2. *m hám n sanlardaǵı ulıwma ápiwayı kóbeytiwshilerdiń eń kishi dárejeleri alınıp, olardan kóbeyme dúziledi.*
3. Dúzilgen kóbeymeniń mánisi EÚUB (*m*, *n*) boladı.

2-mısal. EÚUB (30, 36) ni tabıń. 2-usıl.

1-qádem.	**2**	**30**	**36**		
2-qádem.	**3**	**15**	**18**		
3-qádem.	↓	**5**	**6**	←	**Bul sanlar 1 ge teń ulıwma bóliwshige iye.** ***Usı jerde toqtań!***
EÚUB (30, 36) =	**2 · 3**	**= 6**			

Túsindiriw. 1-qádem: **30** hám **36** sanları **2** ge eseli bolǵanı ushın **2** ulıwma bóliwshini shepke jazamız.

2-qádem: **30** hám **36** sanların **2** ge bólip, nátiyjelerdi jazamız (**15** hám **18**). **15** hám **18** sanları **3** ke eseli bolǵanı ushın **3** ulıwma bóliwshini shepke jazamız.

3-qádem: **15** hám **18** sanların **3** ke bólip, nátiyjelerdi jazamız: **5** hám **6**. **5** hám **6** tek **1** ge teń bolǵan ulıwma kóbeytiwshige iye bolǵanı ushın esaplawlardı toqtatamız. Shepte turǵan sanlardı kóbeytemiz: $\mathbf{2 \cdot 3 = 6}$.

Nátiyjede, **EÚUB (30, 36) = 6** nı payda etemiz.

3-mısal. Eger $m = \mathbf{2^2} \cdot 3^3 \cdot \mathbf{5} \cdot 11$ hám $n = 2^3 \cdot \mathbf{3^2} \cdot 5^2 \cdot 13$ bolsa, EÚUB (m, n)ni tabıń.

Sheshiliwi. EÚUB $(m, n) = 2^2 \cdot 3^2 \cdot 5 = 4 \cdot 9 \cdot 5 = 180$.

4-mısal. EÚUB (125, 25) tabılsın.

Sheshiliwi. 125 sanı 25 ke eseli: $125 = 25 \cdot 5$.

Demek, EÚUB (125, 25) = 25.

$m > n$ sanı n ǵa bólinse, onda EÚUB $(m, n) = n$ boladı.

5-mısal. EÚUB (15, 46) tabılsın.

Sheshiliwi. Berilgen sanlardı ápiwayı kóbeytiwshilerge jikleymiz:

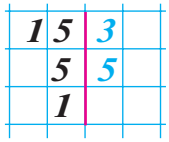

15 = **3** · **5**

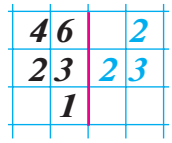

46 = **2** · **23**

15 hám 46 sanlarınıń ulıwma ápiwayı bóliwshileri joq. Bunday jaǵdaylarda berilgen sanlardıń eń úlken ulıwma bóliwshisi 1 ge teń boladı. Demek, 15 hám 46 sanları ushın EÚUB (15, 46) = 1.

Ulıwma ápiwayı bóliwshige iye bolmaǵan sanlar *óz ara ápiwayı* sanlar dep ataladı. EÚUB $(m, n) = 1$, m hám n — natural sanlar.

20 hám 21, 14 hám 15 sanları *óz ara ápiwayı* sanlar boladı. Sonıń ushın EÚUB (20, 21) = EÚUB (14, 15) = **1**.

Eki izbe-iz kelgen natural sanlar barlıq waqıtta óz ara ápiwayı boladı.

121. 1) Eki sannıń ulıwma bóliwshisi degenimiz ne? Eń úlken ulıwma bóliwshisi degenimiz-she? Ol qanlay belgilenedi?
2) Eki sannıń eń úlken ulıwma bóliwshisin bilgen halda, olardıń ulıwma bóliwshileri qalay tabıladı?
3) Qanday sanlar óz ara ápiwayı delinedi? Olar ushın EÚUB nege teń? Mısallar keltiriń.

122. (*Awızeki*) Hárbir sannıń bóliwshileri, sanlardıń ulıwma bóliwshileri hám eń úlken ulıwma bóliwshisin tabıń:

1) 4 hám 16; 2) 6 hám 15; 3) 4 hám 10; 4) 8 hám 18.

123. Tómendegi sanlardıń ulıwma bóliwshilerin hám eń úlken ulıwma bóliwshisin tabıń:

1) 65 hám 195; | 2) 36 hám 78; | 3) 18 hám 48; | 4) 84 hám 112.

124. 12, 17, 25 hám 19 sanlarınan bes jup óz ara ápiwayı sanlardı dúziń.

125. Tómendegi sanlardıń eń úlken ulıwma bóliwshisin tabıń:

1) 54, 36 hám 99; | 3) 7, 15 hám 38; | 5) 324, 286 hám 432;
2) 30, 50 hám 70; | 4) 56, 84 hám 126; | 6) 215, 435 hám 600.

Úlgi: EÚUB (54, 81, 189) ni tabıń.

Sheshiliwi. Sanlardı ápiwayı kóbeytiwshilerge jikleymiz:

5	4	2	
2	7	3	
	9	3	
	3	3	
	1		

8	1	3	
2	7	3	
	9	3	
	3	3	
	1		

1	8	9	3	
	6	3	3	
	2	1	3	
		7	7	
		1		

$\mathbf{54} = 2 \cdot 3 \cdot 3 \cdot 3$ $\quad$ $\mathbf{81} = 3 \cdot 3 \cdot 3 \cdot 3$ $\quad$ $\mathbf{189} = 3 \cdot 3 \cdot 3 \cdot 7$

$\mathbf{54} = \mathbf{2} \cdot 3^3$; $\quad$ $81 = 3^3 \cdot \mathbf{3}$; $\quad$ $189 = 3^3 \cdot \mathbf{7}$.

Demek, EÚUB (54, 81, 189) $= \mathbf{3^3} = \mathbf{27}$. Juwabı: **27**.

126. 8, 54, 63, 22 sanlarınıń hárbirine sonday san tańlań, nátiyjede jup óz ara ápiwayı sanlar payda bolsın.

127. EÚUB (56, 224) = 112 durıs pa? Esaplawlardı orınlamastan, qátelikke jol qoyılǵanın qalay biliw múmkin?

128. a hám b sanlarınıń EÚUB in tabıń:

1) $a = 2^2 \cdot 5^3 \cdot 17$; $b = 2 \cdot 5^2 \cdot 13$;

2) $a = 2^2 \cdot 3^2 \cdot 5$; $b = 2 \cdot 3 \cdot 5^3$;

3) $a = 5 \cdot 7 \cdot 11$; $b = 5^2 \cdot 7^2 \cdot 13$;

4) $a = 2 \cdot 3 \cdot 5^2 \cdot 7$; $b = 2^2 \cdot 3 \cdot 7$.

129. 1) 41 sanın; 2) 71 sanın 3 ápiwayı sannıń qosındısı kórinisinde birneshe usıl menen ańlatıń.

Úlgi: $11 + 43 + 17 = ... = 71$.

130. Tómendegi tastıyıqlawlardan qaysıları durıs, qaysıları nadurıs?

1) Eki quramalı san óz ara ápiwayı bola almaydı.

2) Eki quramalı san óz ara ápiwayı bolıwı múmkin.

3) Eki ápiwayı san hárdayım óz ara ápiwayı boladı.

4) Ápiwayı hám quramalı sanlar óz ara ápiwayı bola almaydı.

131. Bólimi 15 ke teń bolǵan sonday barlıq durıs bólsheklerdi jazıń, olardıń alımı hám bólimi óz ara ápiwayı bolsın.

132. Alımı 20 ǵa teń bolǵan sonday barlıq nadurıs bólsheklerdi jazıń, olardıń alımı hám bólimi óz ara ápiwayı bolsın.

133. 20; 38; 54; 49 hám 100 sanların ápiwayı sanlar qosındısı túrinde ańlatıń.

134. Birdey cifrlardan dúzilgen barlıq: 1) úsh tańbalı; 2) tórt tańbalı sanlardıń eń úlken ulıwma bóliwshisin tabıń.

135. Tabıń:

1) EÚUB (35, 55, 45); 2) EÚUB (62, 74, 212).

136. 20 dan 30 ǵa shekemgi (30 da kiredi) bolǵan natural sanlar arasında óz ara ápiwayı bolǵanların óz aldına jazıń.

137. 1) 50 hám 60; 2) 21 hám 84; 3) 225 hám 50; 4) 93 hám 85 sanlarınıń eń úlken ulıwma bóliwshisin jazıń.

138. Dáslepki 30 natural sanlar ishinde 6 sanı menen óz ara ápiwayı bolǵan sanlar neshew? 7 sanı menen-she? 29 sanı menen-she?

139. Bólimi 18 ge teń bolǵan sonday barlıq durıs bólsheklerdi jazıń, olardıń alımı hám bólimleri óz ara ápiwayı bolsın.

15–16 Eń kishi ulıwma eseliligi (bóliniwshi)

36 hám 48 sanlarına eseli sanlardı jazıp shıǵayıq:

36 nıń eselilikleri	36	72	108	**144**	180	216	252	**288**	...
48 diń eselilikleri	48	96	**144**	192	240	**288**	336	384	...

Bul sanlar arasında eki qatar ushın ulıwma bolǵan sanlar bar:

144, **288**, **432**, ...

Olar 36 hám 48 sanlarınıń ulıwma eseliligi boladı.

144 sanı 36 hám 48 ge eseli barlıq natural sanlardıń ishinde eń kishisi boladı. **144** sanın 36 hám 48 sanlarınıń **eń kishi ulıwma eseliligi (bóliniwshisi)** deymiz.

Birneshe natural sannıń hárbirine bólinetuǵın eń kishi natural san olardıń **eń kishi ulıwma eseliligi (EKUE)** delinedi.

1-mısal. EKUE (30, 36) ni tabıń.

Sheshiliwi. 1-usıl (ápiwayı kóbeytiwshilerge jiklew usılı).

30	2	
15	3	
5	5	
1		

⇨ $30 = 2 \cdot 3 \cdot 5$

36	2	
18	2	
9	3	
3	3	
1		

⇨ $36 = 2^2 \cdot 3^2$

EKUE (30, 36) = $2^2 \cdot 3^2 \cdot 5 = 180$. Juwabı: 180.

Joqarıdaǵı mısaldan tómendegishe juwmaqqa keliw múmkin.

EKUE (*m*, *n*) ni tabıw ushın:

1. *m* hám *n* sanları ápiwayı kóbeytiwshilerge jiklenedi.
2. *m* hám *n* sanlardaǵı ulıwma ápiwayı kóbeytiwshilerdiń eń úlken dárejeleri hám ulıwma bolmaǵan ápiwayı kóbeytiwshilerden kóbeyme dúziledi.
3. Dúzilgen kóbeymeniń mánisi tabıladı.

Bul mánis EKUE (*m*, *n*) boladı (*m*, *n* — natural sanlar).

2-usıl.

1-qádem.	**2**	**30**	**36**	
2-qádem.	**3**	**15**	**18**	
3-qádem.	↓→	**5**	**6**	← Bul sanlar óz ara ápiwayı. *Sol jerde toqtań* hám eń shep baǵanada hám de eń tómengi qatardaǵı sanlardı kóbeytiń.
EKUE (30, 36) = 2 · 3 · 5 · 6 = 180				

2-mısal. EKUE (15, 12) ni tabıń.

Sheshiliwi. 1-usıl. 15 hám 12 sanların ápiwayı kóbeytiwshilerge ajıratamız:

$$15 = 3 \cdot 5 \quad \text{hám} \quad 12 = \mathbf{2} \cdot \mathbf{2} \cdot 3.$$

15 sanınıń barlıq kóbeytiwshilerin (bul qolaylı, sebebi $15 > 12$) jazıp alamız hám onı 12 sanında bar, biraq 15 sanında bolmaǵan *qosımsha* $\mathbf{2 \cdot 2}$ kóbeyme menen toltıramız yamasa 12 sanınıń barlıq kóbeytiwshilerin jazıp alamız hám onı 15 sanında bar, 12 de bolmaǵan *qosımsha* 5 *kóbeytiwshisi* menen tolıqtırıp, tómendegilerdi payda etemiz:

$$\text{EKUE}(15,\ 12) = \underbrace{3 \cdot 5}_{15} \cdot 2 \cdot 2 = 60 \quad \text{yaki} \quad \text{EKUE}(15,\ 12) = \underbrace{2 \cdot 2 \cdot 3}_{12} \cdot 5 = 60.$$

2-usıl. EKUE (15, 12) ni tómendegishe tapsaq ta boladı.

1) 15 hám 12 sanların kóbeytemiz:

$$15 \cdot 12 = 180.$$

2) EÚUE (15, 12) ni tabamız; EÚUB (15, 12) = 3.

3) $180 : 3 = 60$.

Juwabı: EKUE (15, 12) = 60.

2-usıldı ulıwma tómendegishe jazıw múmkin:

$$\text{EKUE}(m,\ n) = m \cdot n : \text{EÚUE}(m,\ n),$$

$$\text{EKUE}(m,\ n) \cdot \text{EÚUB}(m,\ n) = m \cdot n.$$

3-mısal. EKUE (20, 33) ni tabıń.

$20 = 2 \cdot 2 \cdot 5$ hám $33 = 3 \cdot 11$ — óz ara ápiwayı sanlar, olardıń ulıwma ápiwayı bóliwshileri joq. Ol jaǵdayda,

$$\text{EKUE}\ (20,\ 33) = 20 \cdot 33 = 660.$$

Óz ara ápiwayı eki sannıń **eń kishi ulıwma eseliligi** usı sanlardıń kóbeymesine teń.

4-mısal. EKUE (240, 60) ni tabıń.

Sheshiliwi. $240 = 4 \cdot 60$, yaǵnıy 240 sanı 60 qa bólinedi. Bunday jaǵdayda EKUE (240, 60) = 240 bolıwı belgili.

Eger bir san ekinshisine bólinse, onda úlken san usı sanlardıń eń kishi ulıwma eseliligi boladı.

140. 1) Eki sannıń ulıwma eseliligi degen ne? Eń kishi ulıwma eseliligi-she? Ol qalay belgilenedi?
2) Eki óz ara ápiwayı sannıń EKUE nege teń?
3) Qanday jaǵdayda eki sannan biri olar ushın EKUE boladı?

141. (*Awızeki*) Tómendegi sanlardıń tórt ulıwma eseliligi hám eń kishi ulıwma eseliligin tabıń:
1) 2 hám 6; 2) 3 hám 5; 3) 6 hám 8; 4) 18 hám 9.

142. Madinanıń bir qádemi 54 sm, Gúlmiranıń bir qádemi bolsa 63 sm. Qanday eń qısqa aralıqta olardıń ayaq izleri ústpe-úst túsedi?

143. Eń kishi ulıwma eseliligi: 1) 10; 2) 15; 3) 26; 4) 60 bolǵan úshewden san jazıń.

144. Aydos, Zulfiya hám Feruza kitapxanada ushırastı. Olar ortasındaǵı sáwbet dawamında Aydos mektep kitapxanasına hár 3 kúnde, Zulfiya hár 5 kúnde, Feruza bolsa hár 7 kúnde barıwı anıqlandı. Olar sońǵı márte qashan ushırasadı?

145. Kesteni toltırıń hám juwmaq shıǵarıń:

a	18	45	52	200	312	400
b	27	48	55	80	224	400
EÚUB (a, b)	9					
EKUE (a, b)	54					
$a \cdot b$	486					
EÚUB (a, b) · EKUE (a, b)	486					

146. Sanlar qatarı dúzilisindegi nızamlılıqtı anıqlap, 3 ke dawam ettiriń:
1) 90, 180, 270, 360, ...; 2) 75, 150, 225, 300, ...
Qatarlardan paydalanıp, EKUE (90, 75) ni tabıw múmkin be?

147. Eger:

1) $k = 2 \cdot 3 \cdot 3 \cdot 5 \cdot 7$; $b = 2 \cdot 3 \cdot 7 \cdot 11$;

2) $k = 3 \cdot 3 \cdot 5 \cdot 7 \cdot 11$; $b = 3 \cdot 5 \cdot 5 \cdot 7 \cdot 11$

bolsa, b ǵa eseli eń kishi sandı payda etiw ushın k nı neshe ese arttırıw kerek?

148. EKUE $(a, b) = 432$, EÚUB $(a, b) = 72$ hám a hám b natural sanları bir-birine bólinbeydi. Usı sanlardı tabıń.

149. Qosındısı hám ayırması ápiwayı san bolatuǵın eki ápiwayı sandı tabıń.

150. 32 niń neshe ápiwayı bóliwshisi bar?

151. Bólshektiń bóliminiń EKUE sin tabıń:

1) $\frac{8}{9}$ hám $\frac{7}{6}$; 2) $\frac{11}{12}$ hám $\frac{4}{15}$; 3) $\frac{9}{20}$ hám $\frac{16}{25}$.

152. Sanlardı ápiwayı kóbeytiwshilerge ajıratıń:

1) 777; 2) 2 448; 3) 612; 4) 9 999.

153. Sanlardıń eń úlken ulıwma bóliwshisin tabıń:

1) 25 hám 225; 2) 96 hám 256; 3) 32 hám 48.

154. Tómendegi sanlardıń eń kishi ulıwma eseliligin tabıń:

1) 7 hám 19; | 2) 52 hám 39; | 3) 12 hám 35; | 4) 210 hám 35.

155. Sanlardıń eń kishi ulıwma eseliligin tabıń:

1) $a = 2^2 \cdot 3^2 \cdot 11$; $b = 2^3 \cdot 3^2 \cdot 17$;

2) $a = 3 \cdot 7 \cdot 11$; $b = 3^2 \cdot 7 \cdot 11$.

156. Tómendegi sanlardıń eń kishi ulıwma bóliniwshisin tabıń:

1) 45, 90, 180; 2) 25, 75, 100; 3) 30, 45, 225.

Bilip qoyǵan paydalı!

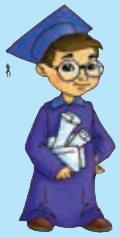

Milliardtı kóz aldınızǵa keltire alasız ba?
1 milliard sekund ótiwi ushın derlik **32 jıl** kútiwge tuwrı keledi.
1 milliard betli kitaptıń qalınlıǵı **40 km** den artıq boladı.

1 000 000 000

Inglis tilin úyrenemiz!

taq san — odd number
jup san — even number
bóliniwshi — dividend
bóliwshi — divisor
tiyindi — quotient
eseli — multiple
ápiwayı san — prime number
quramalı san — composite number
EÚUB — Greatest Common Divisor (GCD)
EKUE — Least Common Multiple (LCM)

TEST 1 Ózińizdi sınap kóriń!

1. Berilgen 1; 2; 3; 15; 17; 23; 49; 64; 121; 304; 324; 1 001 sanlarınıń ishinde neshe ápiwayı san bar?

A) 3; B) 4; D) 5; E) 7.

2. 72 sanınıń natural bóliwshileri qansha?

A) 10; B) 9; D) 11; E) 12.

3. 6 hám 16 sanlarınıń ulıwma bóliwshileri qansha?

A) 4; B) 3; D) 2; E) 5.

4. 42 sanınıń ápiwayı bóliwshileri qosındısın tabıń.

A) 12; B) 5; D) 10; E) 9.

5. 1 782 753 sanı tómendegi sanlardıń qaysı birine qaldıqsız bólinedi?

A) 3; B) 10; D) 5; E) 9.

6. Qaysı juplıq óz ara ápiwayı sanlardan ibarat?

A) (6; 8); B) (9; 25); D) (12; 15); E) barlıǵı.

7. EÚUB (168, 234, 60) ni tabıń.

A) 168; B) 231; D) 60; E) 6.

8. 8 hám 10 sanlarınıń eń kishi ulıwma eseliligin tabıń.

A) 8; B) 10; D) 40; E) 18.

9. Eger a hám b qálegen natural sanlar bolsa, onda $2a + 8b$ ańlatpası tómendegi sanlardıń qaysı birine qaldıqsız bólinedi?

A) 2; B) 4; D) 3; E) 10.

10. EKUE $(a, b) = 360$, EÚUB $(a, b) = 20$ hám de a hám b natural sanları bir-birine bólinbeydi. Usı sanlardı tabıń.

A) 40; 80; B) 18; 20; D) 40; 20; E) 40; 180.

II bap. Bólimi hár qıylı bolǵan bólsheklerdi qosıw hám alıw

19 — 20 Bólshektiń tiykarǵı qásiyeti

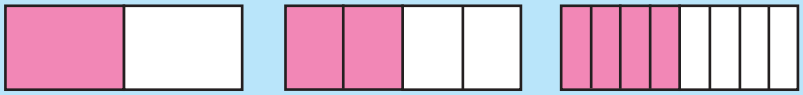

$\frac{1}{2} = \frac{2}{4} = \frac{4}{8}$

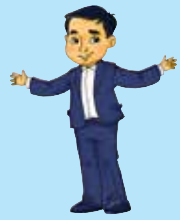

Sızılmanıń boyalǵan bólekleri óz ara teń ekenligin túsindiriń.

Joqarıdaǵı súwrette birdey tuwrımúyeshlikler teńdey eki, tórt hám segiz teń bólekke bólingen. $\frac{1}{2}$, $\frac{2}{4}$ hám $\frac{4}{8}$ bólshekleriniń hárbiri bir qıylı tuwrımúyeshliktiń yarımın súwretleydi, demek, olar óz ara teń: $\frac{1}{2} = \frac{2}{4} = \frac{4}{8}$.

Mısalı, $\frac{1}{2} = \frac{2}{4}$ teńlikti kórip shıǵamız. Eger $\frac{1}{2}$ bólshektiń alımı hám bólimin 2 ge kóbeytsek, teńliktiń shep bóliminen oń bólimin payda etemiz. Demek, $\frac{1}{2} = \frac{1 \cdot 2}{2 \cdot 2} = \frac{2}{4}$. (1)

$\frac{2}{4}$ bólshekten oǵan teń bólshekti payda etiw múmkin, bunıń ushın $\frac{2}{4}$ bólsheginiń alımı hám bólimin 2 ge kóbeytiw jetkilikli, yaǵnıy: $\frac{2}{4} = \frac{2 \cdot 2}{4 \cdot 2} = \frac{4}{8}$ (2). (1) hám (2) den: $\frac{1}{2} = \frac{2}{4} = \frac{4}{8}$.

$\frac{1}{2}$, $\frac{2}{4}$ hám $\frac{4}{8}$ bólshekleri **bir bólshektiń hár qıylı jazılıwı.**

Eger bólshektiń alımı hám bólimi birdey natural sanǵa kóbeytilse, bólshektiń mánisi ózgermeydi, yaǵnıy dáslepkisine teń bólshek payda boladı.

Bul qásiyet **bólshektiń tiykarǵı qásiyeti** dep ataladı.

Ulıwma jaǵdayda bul qásiyetti tómendegishe jazıw múmkin:

$$\frac{k}{n} = \frac{k \cdot m}{n \cdot m}, \quad \text{bunda } k,\ n,\ m \text{ — natural sanlar.}$$

157. 1) Bólshektiń alımın hám bólimin birdey natural sanǵa kóbeytsek, onıń mánisi ózgere me?
2) Bólshektiń qásiyeti neden ibarat? Mısallar menen túsindiriń.

158. Bólshektiń tiykarǵı qásiyetinen paydalanıp, tómendegi bólsheklerge teń úshewden bólshek jazıń:

1) $\frac{5}{7}$; 2) $\frac{9}{11}$; 3) $\frac{3}{4}$; 4) $\frac{8}{7}$; 5) $\frac{4}{4}$.

159. Teńliklerdiń durıs ekenligin túsindiriń:

1) $\frac{1}{4}=\frac{4}{16}$; 2) $\frac{3}{7}=\frac{15}{35}$; 3) $\frac{5}{9}=\frac{15}{27}$; 4) $\frac{1}{10}=\frac{5}{50}$.

160. Tómendegi bólshekler ishinen óz ara teńlerin tabıń:

1) $\frac{33}{42}$, $\frac{5}{10}$, $\frac{1}{2}$, $\frac{11}{14}$, $\frac{10}{20}$; 2) $\frac{81}{99}$, $\frac{5}{4}$, $\frac{99}{121}$, $\frac{20}{16}$.

161. Bólshektiń alımı hám bólimi qanday sanǵa kóbeytilgen:

1) $\frac{1}{8}=\frac{3}{24}$; 2) $\frac{4}{5}=\frac{28}{35}$; 3) $\frac{1}{2}=\frac{8}{16}$; 4) $\frac{7}{8}=\frac{49}{56}$?

162. Tómendegi bólsheklerdi bólimi 24 bolǵan bólshek penen almastırıń:

$\frac{1}{2}$; $\frac{2}{3}$; $\frac{3}{4}$; $\frac{1}{6}$; $\frac{7}{8}$; $\frac{5}{12}$; $\frac{3}{8}$; $\frac{11}{12}$.

163. Tárepleri 6 sm hám 8 sm bolǵan tuwrımúyeshlikti teńdey 6 bólekke bóliń. Onıń $\frac{5}{6}$ bólegin boyań. Sızılmadan paydalanıp, $\frac{5}{6}=\frac{10}{12}=\frac{20}{24}$ ekenligin kórsetiń.

164. $\frac{2}{7}$ bólshegin bólimi: 14 ke; 21 ge; 35 ke; 42 ge; 63 ke; 70 ke; 84 ke; 77 ge, 98 ge teń bólshek túrinde jazıń.

165. $\frac{5}{7}$ ke teń bolǵan 4 bólshek jazıń.

166. Alımı hám bólimi $\frac{4}{9}$ bólsheginiń alımı hám bóliminen úlken, biraq usı bólshekke teń bolǵan tórt bólshek jazıń.

167. $\frac{1}{3}$, $\frac{1}{6}$, $\frac{1}{9}$ sanlarınıń hárbirinde neshe $\frac{1}{18}$ úles bar?

168. Bólsheklerdiń teń ekenligin túsindiriń:

1) $\frac{7}{9}$ hám $\frac{21}{27}$; 2) $\frac{5}{28}$ hám $\frac{25}{140}$; 3) $\frac{1}{5}$ hám $\frac{13}{65}$; 4) $\frac{9}{11}$ hám $\frac{36}{44}$.

169. Teńlemeni sheshiń: 1) $\frac{3}{4}=\frac{15}{x+7}$; | 2) $\frac{5}{9}=\frac{x-3}{27}$; | 3) $\frac{x+1}{24}=\frac{5}{8}$.

Úlgi: $\frac{\cancel{x+1}^{\,8}}{7}=\frac{24}{56}\Rightarrow 8(x+1)=24\Rightarrow x+1=3\Rightarrow x=2$ yamasa $56:7=8$, $24:8=3$, $x+1=3$, $x=2$ sıyaqlı tabılsa da boladı.

170. Jazıwdı ornına qoyıń: $\frac{4}{5}=\frac{*}{10}=\frac{*}{15}=\frac{*}{20}=\frac{*}{25}=\frac{*}{30}=\frac{*}{35}=\frac{*}{40}$.

171. $\frac{3}{14}$, $\frac{9}{7}$, $\frac{9}{15}$, $\frac{5}{8}$, $\frac{13}{28}$ bólshekleri ishinen bólimi 56 ǵa alıp kelinetuǵınların jikleń. Úlgi: $\frac{7}{4}=\frac{7\cdot 14}{4\cdot 14}=\frac{98}{56}$ yaki $\frac{\cancel{14}^{\,7}}{4}=\frac{98}{56}$.

172. *Izertlewge tiyisli másele.* «Eger $a+b$ qosındısı 7 ge bólinse, onda $\overline{aba}$ túrindegi úsh tańbalı natural sanlar da 7 ge bólinedi» degen pikir durıs pa? Juwabıńızdı dálilleń. Aytılǵan pikir orınlı bolsa, barlıq sheshimlerdi tabıń.
Kórsetpe. $a+b=1+6=2+5=\ldots$ ekeninen paydalanıń.

173. m háribi qanday da bir sandı bildiredi. Alımı tek m bolǵan bir nadurıs bólshek bar ekenligi belgili. m háribi menen qanday san belgilengen?

174. Kóp tańbalı ápiwayı san qanday cifr menen tamamlanıwı múmkin?
A) 1 yaki 3, yaki 5, yaki 7, yaki 9;
B) 1 yaki 3, yaki 5;
D) 1 yaki 3, yaki 7, yaki 9;
E) qálegen.

175.

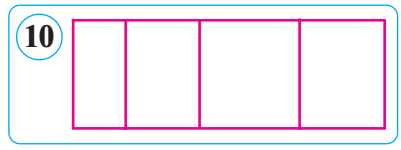

10-súwrette neshe tuwrımúyeshlik súwretlengen?

176. 1) $\frac{4}{3}$ ti bólimi 15 ke; 2) $\frac{16}{25}$ nı bólimi 200 ge teń bólshek túrinde jazıń.

177. $\frac{1}{2}$, $\frac{1}{4}$, $\frac{1}{8}$ sanlarınıń hárbirinde neshe $\frac{1}{16}$ úles bar?

178. Teńlemeni sheshiń: 1) $\frac{1}{6}=\frac{x}{36}$; | 2) $\frac{3}{14}=\frac{12}{x}$; | 3) $\frac{5}{x}=\frac{55}{66}$.

179. $\frac{1}{2}$, $\frac{2}{3}$, $\frac{5}{6}$, $\frac{3}{4}$, $\frac{4}{9}$, $\frac{7}{9}$, $\frac{5}{18}$ hám $\frac{7}{18}$ bólsheklerin bólimi 36 bolǵan bólshek penen almastırıp jazıń.

180. Jazıwdı ornına qoyıń: $\frac{1}{4}=\frac{*}{8}=\frac{*}{12}=\frac{*}{16}=\frac{*}{20}=\frac{*}{24}=\frac{*}{28}=\frac{*}{32}$.

181. Teńlikler ne ushın durıs ekenligin túsindiriń:

1) $\frac{3}{5}=\frac{12}{20}$; 2) $\frac{6}{7}=\frac{18}{21}$; 3) $\frac{8}{9}=\frac{24}{27}$; 4) $\frac{10}{11}=\frac{30}{33}$.

182. Bólimi: 1) $\frac{5}{16}$; 2) $\frac{2}{15}$ bólshektiń bóliminen úlken, biraq usı bólshekke teń bolǵan tórt bólshek jazıń.

183. $\frac{5}{4}$, $\frac{6}{7}$, $\frac{3}{8}$, $\frac{1}{2}$, $\frac{2}{5}$, $\frac{7}{6}$ bólshekleri ishinen bólimi 24 ke alıp kelinetuǵınların ajıratıp jazıń.

21–23 Bólsheklerdi qısqartıw

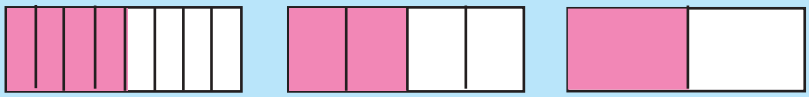

$\frac{4}{8}$ = $\frac{2}{4}$ = $\frac{1}{2}$

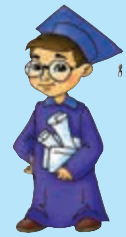

$\frac{4}{8}=\frac{2}{4}=\frac{1}{2}$ teńliklerin túsindiriwge háreket etiń.

$\frac{k}{n}=\frac{k\cdot m}{n\cdot m}$ — bul bólshektiń tiykarǵı qásiyetin ańlatıwshı formula bolıp, bunda k, n, m — natural sanlar. Bul teńliktiń shep hám oń bólimleriniń orınların almastıramız. Onda tómendegi formula payda boladı.

$$\frac{k\cdot m}{n\cdot m}=\frac{k}{m},$$ bunda k, n, m — natural sanlar.

Demek, birinshi bólshektiń $k\cdot m$ alımı hám $n\cdot m$ bólimin olardıń ulıwma bóliwshisine bólsek, onda bólshektiń mánisi ózgermeydi, aldıńǵısına teń bólshek payda boladı.

1-mısal. $\frac{25}{15}=\frac{25:5}{15:5}=\frac{5}{3}$, bunda bólshek 5 ke qısqartıldı.

2-mısal. $\frac{6}{10}=\frac{6:2}{10:2}=\frac{3}{5}$, bunda bólshek 2 ge qısqartıldı.

Bólshektiń alımı hám bólimin olardıń 1 den ózgeshe ulıwma kóbeytiwshisine bóliw **bólshekti qısqartıw** dep ataladı.

Bólshektiń tiykarǵı qásiyetin tómendegishe ańlatıw múmkin.

Eger bólshektiń alımı hám bólimi birdey natural sanǵa bólinse, onda bólshektiń mánisi ózgermeydi.

Bólshekler qısqartılǵannan soń olarǵa teń, biraq alımı hám bólimi kishirek bolǵan bólshek payda boladı.

Hárqanday bólshek qısqartılmaydı. Mısalı, $\frac{8}{9}$ bólshegi qısqartılmaydı, sebebi onıń alımı 8 hám bólimi 9 birden úlken ulıwma bóliwshige iye emes.

Bólshekten qısqarmaytuǵın bólshekti payda etiw ushın:
1-qádem. Bólshektiń alımı hám bóliminiń EÚUBi tabıladı.
2-qádem. Bólshektiń alımı hám bólimi usı EÚUBge bólinedi.

Bólsheklerdi qısqartıwdıń eki usılın kórip shıǵamız.

1-usıl. Alımı hám bóliminiń eń úlken ulıwma bóliwshisine qısqartıw, yaǵnıy *tolıq (birden) qısqartıw* usılı.

3-mısal. $\frac{384}{512}$ bólshegin qısqartıń.

Sheshiliwi. 1-qádem. EÚUB (384, 512) nı tabamız.

$384 = 2^7 \cdot 3$, $512 = 2^8$, demak, EÚUB $(384, 512) = 2^7 = 128$.

2-qádem. $\frac{384}{512} = \frac{384:128}{512:128} = \frac{3}{4}$. Bólshek 128 ge qısqartıldı.

Ádette, alımı hám bólimin birdey natural sanǵa bóliw ámeli kórsetilmeydi, bir márte qısqartılǵan bólshek teńlik belgisinen keyin jazıladı:

$\frac{384}{512} = \frac{3}{4}$ yaki $\frac{{}^{3}\cancel{384}}{\cancel{512}_{4}} = \frac{3}{4}$. Juwabı: $\frac{3}{4}$.

2-usıl. Alımı hám bóliminiń ulıwma bóliwshilerine qısqarmaytuǵın bólshek payda bolǵanǵa shekem qısqartıw, yaǵnıy *izbe-iz qısqartıw* usılın qollanamız.

4-mısal. $\frac{72}{96}$ bólshegin qısqartıń.

Sheshiliwi. $\frac{72}{96} = \frac{36}{48} = \frac{9}{12} = \frac{3}{4}$ (dáslep 2 ge, soń 4 ke, onnan keyin 3 ke qısqartıladı). Juwabı: $\frac{3}{4}$.

184. 1) Bólshekti qısqartıw degende neni túsinesiz?
2) Qısqarmaytuǵın bólshek degen ne? Mısallar keltiriń.
3) Qanday bólshekti qısqartıw múmkin?

185. Bólsheklerdi qısqartıń, soń olardıń mánisin tabıń:

1) $\frac{3 \cdot 5}{8 \cdot 3}$; 2) $\frac{7 \cdot 2}{2 \cdot 15}$; 3) $\frac{4 \cdot 9}{4 \cdot 11}$; 4) $\frac{4 \cdot 9}{4 \cdot 11}$; 5) $\frac{21 \cdot 8}{4 \cdot 70}$.

186. $\frac{6}{12}$, $\frac{24}{18}$, $\frac{18}{24}$, $\frac{30}{36}$, $\frac{60}{120}$, $\frac{96}{108}$, $\frac{54}{78}$, $\frac{66}{42}$ bólsheklerinıń alımı hám bólimin 6 ǵa bóliń. Payda bolǵan sáykes teńliklerdi jazıń.

187. Hárbir bólshektiń alımın hám bólimin olardıń EÚUB ne bóliń:

$\frac{5}{10}$, $\frac{10}{100}$, $\frac{15}{55}$, $\frac{34}{38}$, $\frac{32}{40}$, $\frac{33}{110}$, $\frac{102}{180}$, $\frac{28}{70}$.

188. Berilgen bólshektiń alımın hám bólimin 7 ese kemeytiń:

1) $\frac{7}{14}$; 2) $\frac{14}{21}$; 3) $\frac{35}{28}$; 4) $\frac{77}{84}$; 5) $\frac{63}{49}$; 6) $\frac{98}{70}$.

189. Berilgen bólsheklerge teń qısqarmaytuǵın bólshekti tabıń:

1) $\frac{24}{63}$; 2) $\frac{33}{99}$; 3) $\frac{98}{490}$; 4) $\frac{18}{48}$; 5) $\frac{66}{45}$; 6) $\frac{303}{505}$.

190. 1) $\frac{24}{30}$; 2) $\frac{12}{60}$ bólshekke teń, biraq alımı hám bólimi usı bólshektiń alımı, bóliminen kishi bolǵan 4 bólshek jazıń.

191. Ápiwayı bólshek kórinisinde jazıń hám eger múmkin bolsa, qısqartıń: 0,6; 0,9; 0,07; 0,08; 0,25; 0,36; 0,75; 0,125.

192. Bólshekler ishinen qısqaratuǵının ajıratıń hám qısqartıń:

$\frac{10}{40}$, $\frac{9}{20}$, $\frac{72}{90}$, $\frac{17}{5}$, $\frac{177}{177}$, $\frac{12}{30}$, $\frac{42}{56}$, $\frac{85}{102}$, $\frac{180}{210}$, $\frac{525}{105}$.

Úlgi: $\frac{{}^{4}\cancel{24}}{\cancel{30}_{5}} = \frac{4}{5}$.

193. Tómendegi bólshekler ishinen qısqarmaytuǵın bólshekler di ajıratıp jazıń:

$\frac{7}{9}$, $\frac{10}{8}$, $\frac{18}{22}$, $\frac{22}{39}$, $\frac{12}{36}$, $\frac{29}{45}$.

194. Bólsheklerdi qısqartıń hám olardıń pútin bólegin ajıratıń:

$\frac{40}{16}$, $\frac{72}{60}$, $\frac{1080}{18}$, $\frac{168}{96}$, $\frac{236}{40}$, $\frac{488}{80}$, $\frac{140}{60}$, $\frac{144}{64}$, $\frac{150}{45}$.

Durıs!

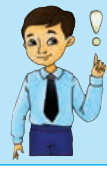

$\frac{5+3}{18} = \frac{\cancel{8}^{4}}{{}_{9}\cancel{18}} = \frac{4}{9}$

Nadurıs!

$\frac{5+\cancel{3}^{1}}{{}_{6}\cancel{18}} = \frac{5+1}{6} = \frac{6}{6} = 1$

195. n niń qanday natural mánislerinde $\frac{24}{n}$ bólshegi natural san boladı?

196. n niń qanday natural mánislerinde $\frac{12}{n}$ bólshegi: 1) natural san boladı; 2) qısqaradı; 3) qısqarmaytuǵın bólshek boladı?

197. Juwabın qısqarmaytuǵın bólshek kórinisinde beriń:
1) 25 sm; 50 sm; 90 sm metrdiń qanday bólegin quraydı?
2) 60 g; 200 g; 750 g kilogramnıń qanday bólegin quraydı?

198. Ańlatpanıń san mánisin tabıń:

1) $\frac{8+12}{24}$; 2) $\frac{51}{84-16}$; 3) $\frac{45-15}{3\cdot 13+6}$.

Úlgi: $\frac{12\cdot 5-3\cdot 12}{6\cdot 7+2\cdot 6}=\frac{{}^{2}\cancel{12}\cdot(5-3)}{{}_{1}\cancel{6}\cdot(7+2)}=\frac{4}{9}$. Juwabı: $\frac{4}{9}$.

199. (*Ámeliy jumıs*). Qısqartıw múmkin bolǵan bólshekti oylap tabıń. Onı bir bet qaǵazǵa jazıń hám partalas dostıńızǵa usı bólshekke teń qısqarmaytuǵın bólshekti tabıwdı usınıs etiń. Tapsırma qanday orınlanǵanlıǵın tekseriń. Qızıǵıraq bolıwı ushın ańsat mısaldı tańlamań!

200. Bóliniwshi bóliwshiden 6 ese úlken, bóliwshi bolsa tiyindiden 6 ese úlken. Bóliniwshi, bóliwshi hám tiyindi nege teń?

201. On jeti, úsh, qırq hám eki sózlerinen qaysı biri artıqsha?

202. Alımı 48, bólimi bolsa EÚUB (216, 360) ge teń bolǵan bólshekti tabıń hám onı qısqartıń.

203. Bólsheklerdi qısqartıń, soń olardıń mánislerin tabıń:

1) $\frac{4\cdot 5}{7\cdot 4}$; 2) $\frac{6\cdot 2}{11\cdot 2}$; 3) $\frac{9\cdot 5}{18\cdot 9}$; 4) $\frac{8\cdot 15}{17\cdot 15}$; 5) $\frac{21\cdot 10}{23\cdot 10}$.

204. Bólsheklerdiń alımı hám bólimin 3 ke bóliń. Payda bolǵan sáykes teńliklerdi jazıń:

$\frac{3}{6}$, $\frac{6}{12}$, $\frac{12}{15}$, $\frac{15}{18}$, $\frac{18}{21}$, $\frac{12}{24}$, $\frac{45}{60}$, $\frac{63}{96}$, $\frac{105}{120}$.

205. Hárbir bólshektiń alımın hám bólimin olardıń EÚUB ne bóliń:

$\frac{15}{20}$, $\frac{24}{40}$, $\frac{25}{50}$, $\frac{45}{75}$, $\frac{80}{100}$, $\frac{48}{120}$, $\frac{100}{150}$, $\frac{84}{210}$, $\frac{152}{180}$.

206. Alımı 36, bólimi bolsa EÚUB (144, 240) ge teń bolǵan bólshekti tabıń hám onı qısqartıń.

207. n niń qanday mánislerinde $\frac{6}{n}$ bólshegi:

1) natural san boladı; 2) qısqaradı; 3) qısqarmaytuǵın bólshek boladı?

208. Bólsheklerdi qısqartıń: $\frac{10}{20}, \frac{75}{100}, \frac{180}{120}, \frac{101}{303}, \frac{125}{725}, \frac{84}{105}, \frac{25}{45}, \frac{34}{85}$.

209. Bólsheklerdi qısqartıń hám olardıń pútin bólegin ajıratıń:

$\frac{40}{32}, \frac{75}{50}, \frac{90}{36}, \frac{100}{48}, \frac{125}{100}, \frac{124}{120}, \frac{85}{68}, \frac{192}{144}, \frac{150}{45}$.

TEST 2 Ózińizdi sınap kóriń!

1. Tómendegi $\frac{9}{12} = \frac{x}{4}$ teńliginen x ti tabıń.

A) 3; B) 9; D) 2; E) tawıp bolmaydı.

2. Berilgen $\frac{1305}{2115}$ bólshegin qısqartıń.

A) $\frac{130}{211}$; B) $\frac{261}{423}$; D) $\frac{29}{47}$; E) $\frac{145}{235}$.

3. Bólshekti qısqartıń, soń onıń mánisin tabıń:

$$\frac{8 \cdot 9 \cdot 30}{18 \cdot 27 \cdot 10}.$$

A) $\frac{4}{9}$; B) $\frac{8 \cdot 9 \cdot 3}{18 \cdot 27}$; D) $\frac{8 \cdot 3}{18 \cdot 31}$; E) $\frac{8 \cdot 30}{18 \cdot 27}$.

4. Bólimi 24, alımı bolsa EÚUB (84, 120) ge teń bólshekti tabıń hám onı qısqartıń.

A) $\frac{6}{24}; \frac{1}{4}$; B) $\frac{12}{24}; \frac{1}{2}$; D) $\frac{3}{24}; \frac{1}{8}$; E) $\frac{2}{24}; \frac{1}{12}$.

5. EÚUB $(k, n) = 11$ bolsa, $\frac{k}{n} = \frac{8}{9}$ teńlikten k hám n di tabıń.

A) $k = 86$, $n = 96$; D) $k = 88$, $n = 99$;
B) $k = 80$, $n = 90$; E) $k = 87$, $n = 97$.

6. EÚUB (135, 90, 405) ti tabıń:

A) 9; B) 5; D) 15; E) 45.

7. EKUE (225, 45, 270) ti tabıń:

A) 1 350; B) 2 250; D) 2 700; E) 4 500.

8. EKUE $(m, n) = 120$, $m \cdot n = 360$ bolsa, EÚUB (m, n) dı tabıń.

A) 15; B) 5; D) 3; E) 6.

24–26 Bólsheklerdi ulıwma bólimge keltiriw

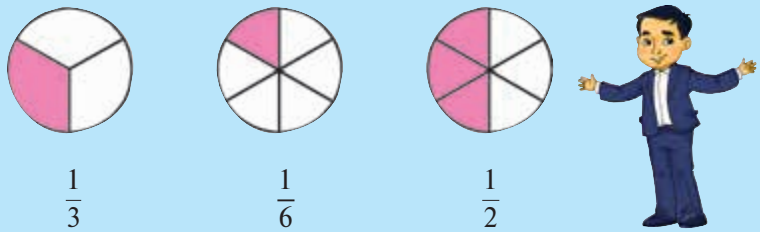

Birdey úleslerde ańlata alasız ba?

Bólshektiń tiykarǵı qásiyetinen paydalanıp, bólimi hár qıylı bolǵan bólsheklerdi bólimleri teń bolǵan bólshekler menen almastırıw múmkin. Bunday jaǵdayda bólimi hár qıylı bolǵan bólshekler **ulıwma bólimge** keltirildi, dep ataladı.

1-mısal. $\frac{14}{15}$ hám $\frac{11}{12}$ bólsheklerin ulıwma bólimge keltiremiz.

Bul bólsheklerdiń ulıwma bólimi 15 ke de, 12 ge de bóliniwi, yaǵnıy ol 15 hám 12 sanlarınıń ulıwma eselisi bolıwı kerek. Biraq, bunday ulıwma eseliler sheksiz kóp: 60, 120, 180, ... Jańa (ulıwma) bólimi eń kishi bolıwı ushın berilgen bólshekler bólimleriniń EKUE in, yaǵnıy 60 sanın alamız. Soń bólimi 60 bolǵan bólsheklerdi payda etiw ushın berilgen hárbir bólshek ushın *qosımsha kóbeytiwshini* tabamız. Bunıń ushın ulıwma bólimi 60 tı hárbir bólshektiń bólimine bólemiz: $60:15=4$; $60:12=5$. Demek, $\frac{14}{15}$ bólshekke 4 sanı, $\frac{11}{12}$ bólshekke bolsa 5 sanı *qosımsha kóbeytiwshi* boladı. Qosımsha kóbeytiwshilerdi sáykes alımlarınıń shep tárepiniń joqarısına jazamız hám de alım hám bólimdi qosımsha kóbeytiwshilerge kóbeytemiz. Nátiyjede, tómendegini payda etemiz:

$$\frac{{}^{4}\!/14}{15}=\frac{14\cdot 4}{15\cdot 4}=\frac{56}{60} \text{ hám } \frac{{}^{5}\!/11}{12}=\frac{11\cdot 5}{12\cdot 5}=\frac{55}{60}.$$

Juwabı: $\frac{56}{60}$, $\frac{55}{60}$.

Solay etip, biz berilgen bólsheklerdi ulıwma bólimge keltirdik.

Bólsheklerdi ulıwma bólimge keltiriw bul **bólsheklerdi birdey úleslerde ańlatıw** bolıp tabıladı.

Berilgen **bólsheklerdiń ulıwma bólimi** hárbir bólshektiń bólimine bólinetuǵın **eń kishi san**, yaǵnıy bólshekler bólimleriniń **EKUE** si esaplanadı.

Bólsheklerdi eń kishi ulıwma bólimge keltiriw ushın:

1. Eger, múmkin bolsa, bóshekler qısqartıladı hám berilgen bólshekler bólimleriniń EKUEi tabıladı.
2. Tabılǵan eń kishi ulıwma bólimdi hár qaysı bólshektiń bólimine bólip, hárbir bólshek ushın qosımsha kóbeytiwshini tabıw kerek.
3. Hár qaysı bólshektiń alımı hám bólimin olarǵa sáykes qosımsha kóbeytiwshilerge kóbeytiw kerek.

2-mısal. $\frac{29}{100}$ hám $\frac{4}{25}$ bólsheklerin ulıwma bólimge keltiriń.

Sheshiliwi. Birinshi bólshektiń bólimi ekinshisiniń bólimine bólinedi: $100 : 25 = 4$. Bunday jaǵdayda bólimlerdiń úlkeni ulıwma bólim boladı. Ekinshi bólshek ushın qosımsha kóbeytiwshi bólimlerdiń tiyindisi 4 ke teń.

Juwabı: $\frac{29}{100}$, $\frac{16}{100}$.

3-mısal. $\frac{3}{8}$ hám $\frac{4}{5}$ bólsheklerin ulıwma bólimge keltiriń.

Bólsheklerdiń bólimleri — óz ara ápiwayı sanlar. Bunday jaǵdayda ulıwma bólim berilgen bólshekler bólimleriniń kóbeymesine teń: $8 \cdot 5 = 40$.

Demek, $\frac{{}^{5}\!/_{3}}{8} = \frac{15}{40}$; $\frac{{}^{8}\!/_{4}}{5} = \frac{32}{40}$. Juwabı: $\frac{15}{40}$, $\frac{32}{40}$.

210. 1) Bólsheklerdi ulıwma bólimge keltiriw degen ne?

2) Bólimlerinen eń úlkeni qalǵanlarınıń hárbirine bólinse, bunday bólsheklerdiń ulıwma bólimi nege teń boladı?

3) Bólimleri óz ara ápiwayı bolǵan eki bólshektiń eń kishi ulıwma bólimi nege teń?

211. (*Awızeki*) Bólsheklerdi ulıwma bólimge keltiriń:

1) $\frac{1}{8}$ hám $\frac{1}{4}$; 2) $\frac{5}{6}$ hám $\frac{3}{12}$; 3) $\frac{2}{15}$ hám $\frac{3}{5}$; 4) $\frac{4}{9}$ hám $\frac{8}{27}$.

212. Bólsheklerdi ulıwma bólimge keltiriń:

1) $\frac{7}{10}$ hám $\frac{3}{20}$; 2) $\frac{4}{35}$ hám $\frac{2}{5}$; 3) $\frac{1}{4}$ hám $\frac{1}{12}$; 4) $\frac{11}{45}$ hám $\frac{2}{15}$.

213. Bólsheklerdi ulıwma bólimge keltiriń:

1) $\frac{3}{10}$ hám $\frac{2}{3}$; 2) $\frac{4}{5}$ hám $\frac{4}{9}$; 3) $\frac{1}{2}$ hám $\frac{1}{7}$; 4) $\frac{5}{8}$ hám $\frac{7}{11}$.

214. Birdey úleslerde ańlatıń:

1) $\frac{4}{25}$ hám $\frac{9}{10}$; 2) $\frac{5}{6}$ hám $\frac{4}{9}$; 3) $\frac{3}{20}$ hám $\frac{2}{15}$; 4) $\frac{3}{4}$ hám $\frac{9}{10}$.

215. Bólsheklerdi qısqartıń, soń ulıwma bólimge keltiriń:

1) $\frac{3}{9}$ hám $\frac{15}{25}$; 2) $\frac{4}{6}$ hám $\frac{6}{8}$; 3) $\frac{2}{4}$ hám $\frac{6}{9}$; 4) $\frac{21}{98}$ hám $\frac{20}{84}$.

216. $\frac{1}{3}$, $\frac{3}{4}$, $\frac{5}{6}$, $\frac{3}{8}$, $\frac{11}{12}$, $\frac{13}{16}$, $\frac{23}{24}$ bólshekleriniń bólimin 48 ge keltiriń.

217. $\frac{2}{3}$, $\frac{5}{7}$, $\frac{3}{8}$, $\frac{14}{21}$, $\frac{25}{35}$, $\frac{6}{16}$ bólsheginen jup teń bólshekler dúziń.

218. Bólsheklerdi sonday etip qısqartıń, hárbir juplıqtaǵı bólsheklerdiń bólimleri birdey bolsın:

1) $\frac{5}{7}$ hám $\frac{8}{14}$; 2) $\frac{6}{8}$ hám $\frac{16}{32}$; 3) $\frac{8}{24}$ hám $\frac{6}{18}$; 4) $\frac{8}{28}$ hám $\frac{15}{35}$.

219. Bólsheklerdi qısqartıń, soń ulıwma bólimge keltiriń:

1) $\frac{12}{108}$ hám $\frac{70}{180}$; 2) $\frac{14}{35}$ hám $\frac{20}{45}$; 3) $\frac{8}{64}$ hám $\frac{175}{280}$; 4) $\frac{14}{21}$ hám $\frac{36}{96}$.

220. Juwaptı qısqarmaytuǵın bólshek kórinisinde beriń:

1) 60 sm; 75 sm metrdiń qanday bólegin quraydı?

2) 250 g; 800 g kilogramnıń qanday bólegin quraydı?

221. Qısqarmaytuǵın bólsheklerdi jazıp alıń, soń olardı ulıwma bólimge keltiriń hám kemeyip barıw tártibinde jazıń:

1) $\frac{2}{7}$, $\frac{26}{35}$, $\frac{72}{81}$, $\frac{18}{48}$, $\frac{5}{49}$; 2) $\frac{14}{21}$, $\frac{8}{9}$, $\frac{11}{21}$, $\frac{6}{8}$, $\frac{6}{35}$.

222. Bólsheklerdi birdey úleslerde ańlatıń:

1) $\frac{7}{52}$ hám $\frac{11}{260}$; 2) $\frac{9}{80}$, $\frac{19}{360}$ hám $\frac{1}{30}$; 3) $\frac{2}{9}$, $\frac{17}{24}$, $\frac{5}{16}$ hám $\frac{5}{6}$.

223. $\frac{2}{3}$ hám $\frac{5}{6}$ sanları arasında bólimi 30 ǵa teń bolǵan neshe bólshek bar?

224. Bólsheklerdi qısqartıń:

$\frac{12}{20}$, $\frac{14}{16}$, $\frac{28}{35}$, $\frac{49}{70}$, $\frac{32}{64}$, $\frac{33}{132}$, $\frac{26}{169}$, $\frac{22}{176}$, $\frac{45}{150}$.

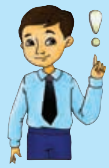

Bólsheklerdi qısqartıwda jol qoyılǵan qáteni tabıń:

$$\frac{132}{180} = \frac{66}{90} = \frac{33}{30} = \frac{11}{10}.$$

6,25 – 1,25 = 6,25 : 1,25!

Qanday ájayıp!!!

Qáleseńiz, tekserip kóriń!

225. Bólimi n ge teń bolǵan eki durıs bólshek bar ekeni belgili, n háribi qanday san bolıwı múmkin?

226. Madina máseleni sheshiw ushın $\frac{1}{5}$ saat, Aydana bolsa $\frac{2}{9}$ saat sarpladı. Olardan qaysı biri máseleni tez sheshken?

227. (*Ámeliy jumıs*). Eki bólshek oylap tabıń hám partalas dostıńızǵa sol bólsheklerdi salıstırıwdı usınıs etiń. Dostıńız tapsırmanı qalay orınlaǵanın tekseriń.

Bólsheklerdi ulıwma bólimge keltiriń (**228–229**):

228. 1) $\frac{3}{8}$ hám $\frac{15}{16}$; 2) $\frac{19}{80}$ hám $\frac{13}{16}$; 3) $\frac{5}{9}$ hám $\frac{41}{81}$; 4) $\frac{11}{75}$ hám $\frac{14}{15}$.

229. 1) $\frac{1}{8}$ hám $\frac{1}{10}$; 2) $\frac{6}{25}$ hám $\frac{7}{40}$; 3) $\frac{5}{16}$ hám $\frac{1}{12}$; 4) $\frac{1}{24}$ hám $\frac{5}{18}$.

230. Bólsheklerdi birdey úleslerde ańlatıń:

1) $\frac{3}{25}$ hám $\frac{17}{300}$; 2) $\frac{5}{12}$, $\frac{1}{20}$ hám $\frac{17}{60}$; 3) $\frac{11}{30}$, $\frac{19}{180}$ hám $\frac{1}{15}$.

231. Bólsheklerdi ulıwma bólimge keltiriń:

1) $\frac{7}{8}$ hám $\frac{1}{14}$; 2) $\frac{3}{8}$ hám $\frac{1}{10}$; 3) $\frac{7}{12}$ hám $\frac{8}{9}$; 4) $\frac{3}{10}$ hám $\frac{5}{6}$.

232. Qısqarmaytuǵın bólsheklerdi jazıp alıń, soń olardı eń kishi ulıwma bólimge keltiriń hám ósip barıw tártibinde jazıń:

1) $\frac{4}{15}$, $\frac{6}{8}$, $\frac{27}{54}$, $\frac{3}{5}$, $\frac{2}{7}$; 2) $\frac{3}{20}$, $\frac{15}{75}$, $\frac{7}{80}$, $\frac{12}{36}$, $\frac{13}{40}$.

233. $\frac{1}{12}$ hám $\frac{5}{14}$ sanları arasında bólimi 84 ke teń bolǵan neshe bólshek bar?

234. Bólsheklerdi qısqartıń: $\frac{27}{36}$, $\frac{40}{45}$, $\frac{14}{28}$, $\frac{21}{35}$, $\frac{13}{91}$, $\frac{35}{98}$, $\frac{37}{111}$, $\frac{14}{196}$.

235. Bólsheklerdi ulıwma bólimge keltiriń:

1) $\frac{14}{15}$ hám $\frac{31}{45}$; 2) $\frac{7}{12}$ hám $\frac{5}{18}$; 3) $\frac{17}{40}$ hám $\frac{3}{16}$; 4) $\frac{71}{72}$ hám $\frac{83}{90}$.

Bilip qoyǵan paydalı!

Waqtıńızdıń qádirine jetiń!

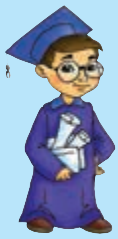

70 jasqa kirgen insan óz ómiriniń **23** jılın uyqılawǵa, **18** jılın sóylewge hám **6** jılın awqatlanıwǵa sarplaydı eken. Solay eken, qalǵan waqtıńızdan ónimli paydalanıp, onı ilim alıwǵa sarplań!

Óytkeni, ilim mángilik belgisi.

27–28 Bólimleri hár qıylı bolǵan bólsheklerdi salıstırıw

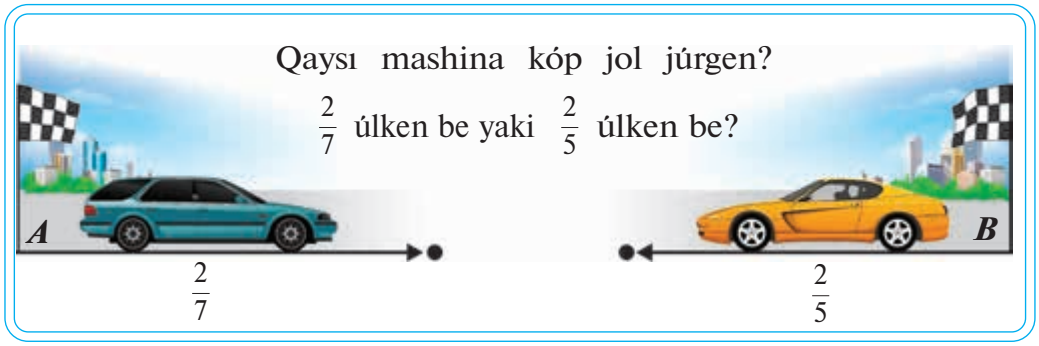

Bólimi hám alımı birdey bólsheklerdi salıstırıw qaǵıydasın 5-klastan bilesiz.

Mısalı, $\frac{4}{8} > \frac{2}{8}$, sebebi $4 > 2$ yaki $\frac{3}{10} < \frac{7}{10}$, sebebi $3 < 7$.

Mısalı, $\frac{6}{7} > \frac{6}{11}$, sebebi $7 < 11$ yaki $\frac{3}{8} < \frac{3}{7}$, sebebi $8 > 7$.

Ulıwma, **eger $m < n$ bolsa, ol jaǵdayda $\frac{k}{m} > \frac{k}{n}$ boladı.**

Bólimleri hár qıylı bolǵan bólsheklerdi salıstırıw ushın olardı ulıwma bólimge keltiriw kerek.

Mısalı, $\frac{3}{10}$ hám $\frac{4}{15}$ bólsheklerin salıstırayıq. EKUE $(10;\ 15) = 30$, demek, bul bólshekler ushın ulıwma bólim 30, qosımsha kóbeytiwshiler bolsa $30 : 10 = 3$ hám $30 : 15 = 2$ boladı.

Ol jaǵdayda $\frac{3 \cdot 3}{10} = \frac{9}{30}$ hám $\frac{2 \cdot 4}{15} = \frac{8}{30}$. Bunnan, $\frac{9}{30} > \frac{8}{30}$, demek $\frac{3}{10} > \frac{4}{15}$.

$\frac{k}{l}$ hám $\frac{m}{n}$ bólshekleri tómendegishe salıstırıladı:

1) eger $kn > ml$ bolsa, $\frac{k}{l} > \frac{m}{n}$ boladı; k, l, m hám n — natural sanlar;

2) eger $kn < ml$ bolsa, $\frac{k}{l} < \frac{m}{n}$ boladı; k, l, m hám n — natural sanlar.

Mısallar. 1) $\frac{5}{6} > \frac{7}{9}$, sebebi $5 \cdot 9 > 6 \cdot 7$, yaǵnıy $54 > 42$;

2) $\frac{5}{8}=\frac{10}{16}$, sebebi $5\cdot 16=8\cdot 10$, yaǵnıy $80=80$;

3) $\frac{10}{7}<\frac{9}{6}$, sebebi $10\cdot 6<7\cdot 9$, yaǵnıy $60<63$.

Berilgen durıs bólsheklerdi salıstırıwdıń ornına olardıń **«birge tolıqtırıwshı»** bólsheklerin salıstırıw qolaylı.

$\frac{13}{14}$ hám $\frac{14}{15}$ bólsheklerin salıstırayıq. $\frac{13}{14}$ tıń birge tolıqtırıwshısı:

$1-\frac{13}{14}=\frac{14}{14}-\frac{13}{14}=\frac{1}{14}$; $\frac{14}{15}$ tıń birge tolıqtırıwshısı bolsa $\frac{1}{15}$, yaǵnıy $1-\frac{14}{15}=\frac{15}{15}-\frac{14}{15}=\frac{1}{15}$. Bunnan $\frac{1}{14}>\frac{1}{15}$, demek, $\frac{13}{14}<\frac{14}{15}$.

Eki durıs bólshekten qaysı birewiniń birge tolıqtırıwshısı kishi bolsa, sol bólshek úlken boladı hám kerisinshe, qaysı birewiniń birge tolıqtırıwshısı úlken bolsa, sol bólshek kishi boladı.

Ayırım jaǵdaylarda bólsheklerdi *bir* yaki *yarım* menen salıstırıw birqansha ańsat boladı.

1-mısal. $\frac{15}{17}$ hám $\frac{36}{35}$ bólsheklerin salıstırayıq. $\frac{15}{17}<1$ — durıs bólshek, $\frac{36}{35}>1$ bolsa nadurıs bólshek, bulardan, $\frac{15}{17}<\frac{36}{35}$.

2-mısal. $\frac{16}{31}$ hám $\frac{27}{56}$ bólsheklerin salıstırayıq. $\frac{16}{31}>\frac{1}{2}$, sebebi $\frac{1}{2}=\frac{16}{32}$; $\frac{27}{56}<\frac{1}{2}$, sebebi $\frac{1}{2}=\frac{27}{54}$. Demek, $\frac{16}{31}>\frac{27}{56}$.

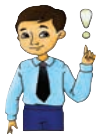

Durıs bólshek barqulla 1 den kishi boladı. Qálegen nadurıs bólshek qálegen durıs bólshekten úlken.

236. 1) Bólimleri birdey bólshekler qalay salıstırıladı? Alımları teń bolǵan bólshekler-she? Mısallar menen túsindiriń.
2) Bólimleri hár qıylı bólshekler qalay salıstırıladı?

237. Bólsheklerdi salıstırıń, nátiyjeni « > » yaki « < » belgisi arqalı jazıń:

1) $\frac{7}{11}$ hám $\frac{7}{20}$; 2) $\frac{4}{15}$ hám $\frac{4}{13}$; 3) $\frac{2015}{2017}$ hám $\frac{2016}{2017}$.

238. Qaysı bólshek úlken: 1) $\frac{3}{4}$ yaki $\frac{4}{9}$; 2) $\frac{8}{9}$ yaki $\frac{9}{10}$?

239. Bólsheklerdi ósip barıw tártibinde jaylastırıń:

$\frac{12}{21}$, $\frac{13}{21}$, $\frac{5}{21}$, $\frac{11}{21}$, $\frac{8}{21}$, $\frac{25}{21}$, $\frac{19}{21}$, $\frac{20}{21}$, $\frac{21}{21}$, $\frac{17}{21}$.

Olardıń ishinen eń kishisin hám eń úlkenin kórsetiń.

240. Bólsheklerdi qısqartıp, soń salıstırıń:

1) $\frac{28}{36}$ hám $\frac{42}{39}$; 2) $\frac{55}{77}$ hám $\frac{25}{80}$; 3) $\frac{26}{78}$ hám $\frac{34}{136}$; 4) $\frac{18}{35}$ hám $\frac{21}{35}$.

241. Bólsheklerdi salıstırıń:

1) $\frac{2}{5}$ hám $\frac{9}{20}$; 2) $\frac{5}{8}$ hám $\frac{7}{12}$; 3) $\frac{11}{25}$ hám $\frac{41}{75}$; 4) $\frac{9}{26}$ hám $\frac{11}{39}$.

242. Qaysı bólshek 1 ge jaqın:

1) $\frac{5}{6}$ yaki $\frac{6}{7}$; 3) $\frac{9}{10}$ yaki $\frac{17}{18}$;

2) $\frac{6}{7}$ yaki $\frac{8}{9}$; 4) $\frac{20}{21}$ yaki $\frac{11}{12}$?

243. Bólsheklerdi birdey alımǵa keltiriń hám salıstırıń:

1) $\frac{5}{8}$ hám $\frac{15}{18}$; 2) $\frac{28}{29}$ hám $\frac{7}{8}$; 3) $\frac{2}{13}$ hám $\frac{14}{75}$; 4) $\frac{12}{5}$ hám $\frac{4}{3}$.

244. Eger $a = 1, 2, 3, 4, 5, 6$ bolsa, $\frac{7-a}{a+2}$ kórinisindegi bólshek-lerdi ósiw tártibinde jazıń.

245. b nıń: 1) $\frac{b}{6} < 1$; 2) $\frac{b}{7} \le 1$; 3) $\frac{b}{4} < 2$; 4) $\frac{b}{12} \le 2$ teńsizligin qanaatlandırıwshı barlıq natural mánislerin jazıń.

246. a nıń $\frac{1}{36} < a < \frac{1}{6}$ qos teńsizlik durıs bolatuǵın birneshe mánisin tabıń. Bunday mánisler qansha?

247. Bólsheklerdi salıstırıń:

1) $\frac{33}{34}$ hám $\frac{34}{35}$; 2) $\frac{18}{19}$ hám $\frac{17}{18}$; 3) $\frac{36}{37}$ hám $\frac{37}{38}$; 4) $\frac{34}{35}$ hám $\frac{33}{34}$.

248. n niń qanday natural mánislerinde $10 + n$ hám 10 sanlarınıń eń kishi ulıwma eseliligi 60 boladı:

A) 2; B) 0; D) 5; E) 2; 0?

249. Bólsheklerdi salıstırıń, nátiyjeni «>» yaki «<» belgisi arqalı jazıń:

1) $\frac{5}{13}$ hám $\frac{5}{17}$; 2) $\frac{21}{25}$ hám $\frac{24}{25}$; 3) $\frac{8}{21}$ hám $\frac{8}{19}$; 4) $\frac{25}{29}$ hám $\frac{21}{29}$.

250. Teńlemeni sheshiń:

1) $\frac{3}{5}=\frac{9}{x+6}$; 2) $\frac{2}{7}=\frac{x+5}{28}$; 3) $\frac{15}{x-3}=\frac{3}{5}$.

Úlgi. $\frac{12}{x-2}=\frac{2}{3}$; $\frac{12}{x-2}=\frac{2\cdot 6}{3\cdot 6}=\frac{12}{18}\Rightarrow x-2=18\Rightarrow x=20$.

251. Eger $k=3$; 4 hám $n=2$; 7 bolsa, bólsheklerdiń mánisin tabıń. Múmkin bolsa, qısqartıń. Qısqarmaytuǵın bólshek-lerdi óz aldına jazıń.

1) $\frac{12+k}{n+23}$; 2) $\frac{k+2}{n+8}$; 3) $\frac{25-k}{56-n}$; 4) $\frac{32+k}{56-n}$.

252. Bos ketekshelerdi sonday etip toltırıń (11-súwret), qálegen úsh qońsılas ketekshedegi sanlar qosındısı 15 ke teń bolsın.

11

6								4		

253. Bólsheklerdi salıstırıń:

1) $\frac{4}{7}$ hám $\frac{5}{21}$; 2) $\frac{3}{10}$ hám $\frac{8}{15}$; 3) $\frac{13}{16}$ hám $\frac{15}{32}$; 4) $\frac{11}{12}$ hám $\frac{13}{16}$.

254. Bólsheklerdi ulıwma bólimge keltiriń, soń salıstırıń:

1) $\frac{2}{15}$ hám $\frac{4}{25}$; 2) $\frac{2}{3}$, $\frac{1}{2}$ hám $\frac{2}{5}$; 3) $\frac{1}{6}$, $\frac{5}{6}$ hám $\frac{1}{4}$.

255. Sanlardı salıstırıń:

1) $\frac{17}{18}$ hám $\frac{35}{36}$; 2) $\frac{34}{35}$ hám $\frac{44}{15}$; 3) $\frac{99}{100}$ hám $\frac{49}{50}$.

256. Qaysı bólshek 1 ge jaqın:

1) $\frac{9}{11}$ yaki $\frac{17}{20}$; 3) $\frac{3}{8}$ yaki $\frac{2}{7}$;

2) $\frac{7}{12}$ yaki $\frac{8}{15}$; 4) $\frac{22}{23}$ yaki $\frac{45}{46}$?

257. Bólsheklerdi salıstırıń, nátiyjeni «>» yaki «<» belgisi arqalı jazıń:

1) $\frac{4}{7}$ hám $\frac{5}{7}$; 2) $\frac{8}{9}$ hám $\frac{8}{10}$; 3) $\frac{7}{12}$ hám $\frac{6}{11}$; 4) $\frac{17}{20}$ hám $\frac{37}{40}$.

258. Bólsheklerdi kemeyip barıw tártibinde jaylastırıń:

$\frac{12}{24}$, $\frac{9}{24}$, $\frac{22}{24}$, $\frac{8}{24}$, $\frac{23}{24}$, $\frac{10}{24}$, $\frac{15}{24}$, $\frac{16}{24}$, $\frac{20}{24}$, $\frac{24}{24}$.

31–33 Bólimleri hár qıylı bólsheklerdi qosıw hám alıw

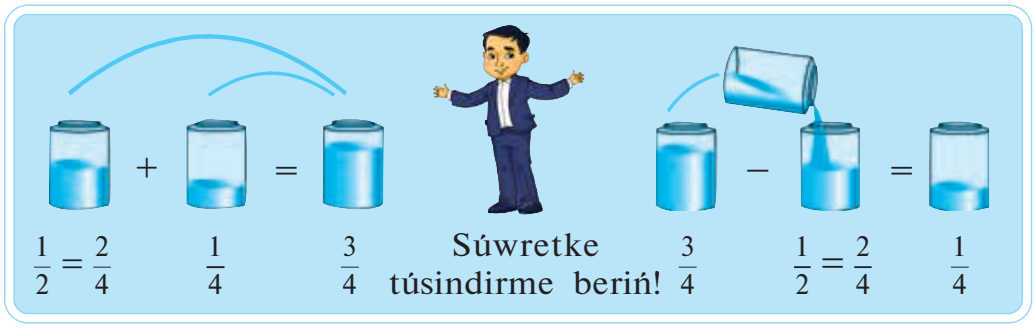

1. Bólimi bir qıylı (teń) bólsheklerdi qosıw hám alıw qaǵıydaların esletip ótemiz.

1-qaǵıyda. Bólimi bir qıylı bólsheklerdi qosıw ushın bólsheklerdiń alımları qosıladı hám bólimi ózgerissiz (ózi) qaldırıladı.

Ulıwma, ***k***, ***m*** hám ***n*** **natural sanları ushın** $\frac{k}{n}+\frac{m}{n}=\frac{k+m}{n}$.

2-qaǵıyda. Bólimi bir qıylı bólsheklerdi alıw ushın azayıwshınıń alımınan alınıwshınıń alımı alınadı hám bólimi ózgerissiz (ózi) qaldırıladı.

Ulıwma, ***k***, ***m*** hám ***n*** **natural sanları ushın** $\frac{k}{n}-\frac{m}{n}=\frac{k-m}{n}$, bunda $k \geq m$.

2. Bólimi hár qıylı bólsheklerdi qosıw.

Másele. Sayaxatshı birinshi kúni joldıń $\frac{3}{10}$ bólimin, ekinshi kúni bolsa $\frac{1}{4}$ bólimin basıp ótti. Sayaxatshı eki kúnde joldıń qansha bólimin basıp ótken?

Sheshiliwi. Bul sorawǵa juwap beriw ushın $\frac{3}{10}$ hám $\frac{1}{4}$ bólsheklerin qosıw kerek. Dáslep bul bólsheklerdi birdey bólimge keltiremiz. Berilgen bólsheklerdiń bólimleriniń eń kishi ulıwma eseligi 20 ǵa teń. Birinshi bólshek ushın qosımsha kóbeytiwshi 2 $(20:10=2)$, ekinshi bólshek ushın qosımsha kóbeytiwshi 5 $(20:4=5)$ boladı.

Solay etip, $\frac{{}^{2}\!/3}{10}+\frac{{}^{5}\!/1}{4}=\underline{\frac{6}{20}+\frac{5}{20}}=\frac{6+5}{20}=\frac{11}{20}$ (1-qaǵıydaǵa qarań).

Ádette, astına sızıp kórsetilgen bólimi jazılmaydı. Ol jaǵdayda esaplaw procesi tómendegishe boladı:

$$\frac{{}^{2}\!/3}{10}+\frac{{}^{5}\!/1}{4}=\frac{6+5}{20}=\frac{11}{20}.$$

Juwabı: sayaxatshı eki kúnde joldıń $\frac{11}{20}$ bólimin basıp ótken.

Bólimi hár qıylı bólsheklerdi qosıw ushın:

1-qádem: Olar birdey (ulıwma) bólimge keltiriledi.

2-qádem: Payda bolǵan alımlar qosıladı hám bólimine (qosındınıń astına) ulıwma bólimi jazıladı.

3. Bólimi hár qıylı bólsheklerdi alıw.

Mısal. Ayırmanı tabıń: $\frac{5}{6}-\frac{1}{4}$.

Sheshiliwi. Berilgen bólsheklerdiń bólimleriniń eń kishi ulıwma eselisi 12 ge teń. Birinshi bólshek ushın qosımsha kóbeytiwshi 2 $(12:6=2)$, ekinshi bólshek ushın bolsa qosımsha kóbeytiwshi 3 $(12:4=3)$ boladı. Nátiyjeni tabamız:

$$\frac{{}^{2}\!/5}{6}-\frac{{}^{3}\!/1}{4}=\frac{10}{12}-\frac{3}{12}=\frac{10-3}{12}=\frac{7}{12}$$ yaki qısqasha: $$\frac{{}^{2}\!/5}{6}-\frac{{}^{3}\!/1}{4}=\frac{10-3}{12}=\frac{7}{12}.$$

Bólimi hár qıylı bólsheklerdi alıw ushın:

1-qádem: Olar birdey (ulıwma) bólimge keltiriledi.

2-qádem: Azayıwshınıń alımınan alınıwshınıń alımı alınadı hám bólimine (ayırmanıń astına) ulıwma bólim jazıladı.

Eger nátiyjede qısqaratuǵın bólshek payda bolsa, onda ol qısqartıladı, nadurıs bólshekten bolsa pútin bólegi ajıratıladı hám aralas san kórinisinde jazıladı.

Mısalı, $\frac{{}^{2}\!/4}{5}-\frac{{}^{1}\!/3}{10}=\frac{8-3}{10}=\frac{{}^{1}\cancel{5}}{\cancel{10}_{2}}=\frac{1}{2}$; $\frac{{}^{3}\!/3}{4}+\frac{{}^{2}\!/5}{6}=\frac{9+10}{12}=\frac{19}{12}=1\frac{7}{12}$.

259. 1) Bólimleri hár qıylı bólshekler qalay qosıladı?
2) Bólimleri hár qıylı bólshekler qalay alınadı?

260. Qosındını tabıń: 1) $\frac{17}{25}+\frac{1}{5}$; 2) $\frac{2}{5}+\frac{4}{15}$; 3) $\frac{7}{12}+\frac{5}{24}$.

261. Esaplań: 1) $\frac{5}{6}+\frac{9}{10}$; 2) $\frac{3}{10}+\frac{3}{4}$; 3) $\frac{1}{12}+\frac{7}{20}$.

262. Bólsheklerdi qosıń: 1) $\frac{1}{8}+\frac{2}{7}$; 2) $\frac{1}{4}+\frac{1}{15}$; 3) $\frac{4}{5}+\frac{1}{3}$.

Ayırmanı tabıń (**263—265**):

263. 1) $\frac{7}{8}-\frac{1}{4}$; 2) $\frac{9}{10}-\frac{3}{5}$; 3) $\frac{3}{4}-\frac{1}{8}$; 4) $\frac{4}{7}-\frac{5}{28}$.

264. 1) $\frac{5}{6}-\frac{3}{8}$; 2) $\frac{3}{10}-\frac{2}{25}$; 3) $\frac{2}{9}-\frac{2}{15}$; 4) $\frac{7}{20}-\frac{7}{30}$.

265. 1) $\frac{1}{3}-\frac{1}{5}$; 2) $\frac{4}{7}-\frac{3}{10}$; 3) $\frac{8}{15}-\frac{1}{2}$; 4) $\frac{3}{5}-\frac{1}{7}$.

266. Eger $b=\frac{23}{30}$; $\frac{1}{15}$; $\frac{1}{4}$; $\frac{1}{3}$ bolsa, $\frac{29}{30}-b$ ańlatpasınıń mánisin tabıń.

267. Velosipedshi birinshi saatta joldıń yarımın, ekinshi saatta bolsa pútkil joldıń úshten bir bólegin basıp ótti. Ol eki saatta joldıń qanday bólegin basıp ótken?

268. Qosındını tabıń:

1) $\frac{11}{30}+\frac{4}{15}+\frac{3}{10}$; 2) $\frac{17}{40}+\frac{9}{20}+\frac{1}{10}$; 3) $\frac{2}{5}+\frac{3}{8}+\frac{7}{10}$.

269. Ayırmanı tabıń hám nátiyjeni qosıw menen tekseriń:

1) $\frac{17}{36}-\frac{5}{18}$; 2) $\frac{49}{50}-\frac{14}{25}$; 3) $\frac{18}{16}-\frac{2}{3}$; 4) $\frac{23}{24}-\frac{7}{8}$.

270. Ámellerdi orınlań:

1) $\frac{11}{12}+\frac{3}{4}-\frac{7}{18}$; 2) $\frac{29}{30}-\frac{2}{15}+\frac{1}{3}$; 3) $\frac{6}{7}-\frac{3}{14}+\frac{11}{35}$.

271. Teńlemeni sheshiń:

1) $x-\frac{7}{10}=\frac{3}{5}$; 2) $\frac{13}{18}+x=\frac{35}{36}$; 3) $\frac{19}{24}-x=\frac{13}{48}$.

272. $a=\frac{2}{3}$; $\frac{3}{4}$; $\frac{7}{12}$, $\frac{5}{18}$ bolǵanda $\frac{23}{24}-a$ ańlatpasınıń mánisin tabıń.

273. Bir tuwrımúyeshliktiń maydanı $\frac{3}{14}$ m^2, ekinshisi bolsa $\frac{9}{28}$ m^2. Tuwrımúyeshliklerden qaysı biriniń maydanı úlken? Qanshaǵa úlken?

274. **«Besinshisi artıqsha» oyını.** Qaysı san «artıqsha» bolıwı múmkin:

1) 3,444; 4,344; 4,434; 4,343; 4,443; 2) 2; 3; 5; 6; 7?

275.

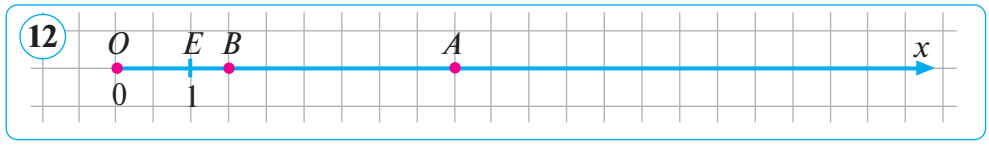

Koordinatalar nurında $A\left(\frac{a}{b}\right)$ hám $B\left(\frac{m}{n}\right)$ noqatları (12-súwret) belgilengen. Usı nurda $C\left(\frac{a}{b}+\frac{m}{n}\right)$ hám $D\left(\frac{a}{b}-\frac{m}{n}\right)$ noqatların belgileń.

276. (*Ámeliy jumıs*) Bólimleri hár qıylı bolǵan bólsheklerdi qosıwǵa tiyisli eki mısal oylap tabıń. Onı qaǵaz betine jazıń hám partalas dostıńızǵa beriń. Dostıńız tapsırmanı qalay orınlaǵanın tekserip kóriń.

277. Birneshe ápiwayı sannıń kóbeymesi 15015 ke teń. Usı sanlardıń qosındısı ápiwayı san bola ma yaki quramalı san bola ma?

278. Eger $a = \frac{5}{8}; \frac{11}{24}; \frac{13}{16}; \frac{3}{4}$ bolsa, $\frac{23}{24} - a$ ańlatpasınıń mánisin tabıń.

279. **Bólsheklerdi salıstırıń**:

1) $\frac{9}{10}$ hám $\frac{10}{9}$; 2) $\frac{2}{9}$ hám $\frac{7}{8}$; 3) $\frac{5}{9}$ hám $\frac{3}{7}$.

Ámellerdi orınlań (**280–282**):

280. 1) $\frac{28}{29} - \frac{19}{58}$; 2) $\frac{4}{5} - \frac{1}{6}$; 3) $\frac{11}{15} - \frac{1}{5}$; 4) $\frac{31}{36} - \frac{7}{12}$.

281. 1) $\frac{9}{20} + \frac{3}{10} + \frac{1}{5}$; 2) $\frac{11}{25} + \frac{13}{50} + \frac{14}{75}$; 3) $\frac{4}{15} + \frac{7}{30} + \frac{19}{75}$.

282. 1) $\frac{19}{24} + \frac{5}{12} - \frac{17}{36}$; 2) $\frac{11}{12} + \frac{5}{6} - \frac{19}{24}$; 3) $\frac{13}{15} - \frac{3}{10} + \frac{7}{30}$.

283. Teńlemeni sheshiń: 1) $x + \frac{9}{20} = \frac{3}{4}$; 2) $\frac{25}{36} - x = \frac{5}{18}$.

284. Aydana belgilengen aralıqtı $\frac{3}{5}$ saatta, Islam bolsa onı Aydanadan $\frac{1}{15}$ saat tezirek, Azattan bolsa $\frac{1}{30}$ saat kemirek waqıtta basıp ótti. Usı aralıqtı Azat qansha waqıtta basıp ótken?

34–37 Aralas sanlardı qosıw hám alıw

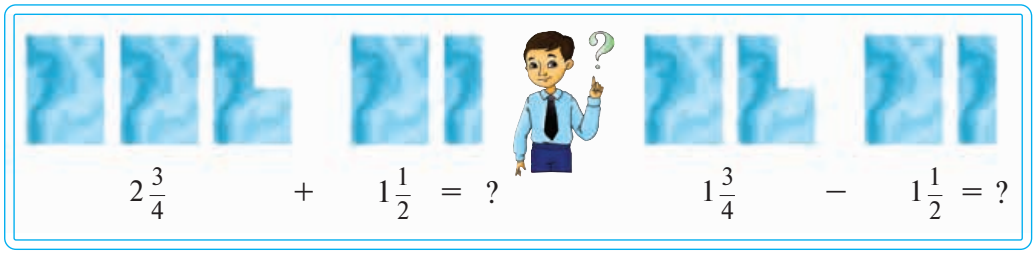

Bólimi bir qıylı aralas sanlardı qosıw hám alıwǵa tiyisli ayırım qaǵıydalardı esletip ótemiz.

Aralas sanlardı qosıw ushın:

- olardıń pútin bólekleri óz aldına qosıladı hám nátiyje teńlik belgisiniń oń tárepine jazıladı;
- soń bólshek bólekleri qosıladı, eger nadurıs bólshek payda bolsa, onıń pútin bólegi ajıratıladı hám ol payda bolǵan pútin bólegine qosıladı hám de izine qalǵan bólshek jazıp qoyıladı. Eger bólshek bóleginde qısqaratuǵın bólshek payda bolsa, ol qısqartıladı.

Mısalı, $1\frac{3}{10} + 2\frac{9}{10} = 3\frac{3+9}{10} = 3\frac{12}{10} = 4\frac{\cancel{2}^{1}}{{}_{5}\cancel{10}} = 4\frac{1}{5}$.

Aralas sanlardı alıw ushın:

- olardıń pútin bólekleri alınadı hám ayırma teńlik belgisiniń oń tárepine jazıladı;
- eger bólshek bólekleri alınǵanda qısqaratuǵın bólshek payda bolsa, ol qısqartıladı hám payda bolǵan pútin bólekke qosıladı.

Mısalı, $4\frac{5}{8} - 1\frac{3}{8} = 3\frac{5-3}{8} = 3\frac{\cancel{2}^{1}}{{}_{4}\cancel{8}} = 3\frac{1}{4}$.

13.1. Aralas sanlardı qosıw

Bólimleri hár qıylı aralas sanlardı qosıw ushın:

1-qádem: Dáslep bólshek bólekleri ulıwma bólimge keltiriledi.

2-qádem: Soń qosıw bólimleri birdey aralas sanlardı qosıw qaǵıydası boyınsha orınlanadı.

1-mısal. $4\frac{7}{10}+3\frac{4}{15}=(4+3)+\left(\frac{{}^{3}\!/7}{10}+\frac{{}^{2}\!/4}{15}\right)=7+\frac{21+8}{30}=$

$=7+\frac{29}{30}=7\frac{29}{30}$ yamasa qısqasha: $4\frac{{}^{3}\!/7}{10}+3\frac{{}^{2}\!/4}{15}=7\frac{21+8}{30}=7\frac{29}{30}$.

2-mısal. 1) $3\frac{{}^{5}\!/1}{7}+2\frac{{}^{7}\!/3}{5}=5\frac{5+21}{35}=5\frac{26}{35}$;

2) $1\frac{{}^{1}\!/3}{8}+4\frac{{}^{2}\!/1}{4}=5\frac{3+2}{8}=5\frac{5}{8}$.

3-mısal. $4\frac{{}^{3}\!/7}{15}+1\frac{{}^{1}\!/11}{45}+8\frac{{}^{5}\!/4}{9}=13\frac{21+11+20}{45}=13\frac{52}{45}=14\frac{7}{45}$;

EKUE (15, 45, 9) = 45.

4-mısal. $\underline{4\frac{3}{4}}+\underline{\underline{1\frac{2}{9}}}+\underline{\underline{\underline{2\frac{5}{12}}}}+\underline{\underline{5\frac{7}{9}}}+\underline{\underline{\underline{\frac{7}{12}}}}+\underline{3\frac{1}{4}}=$

$=\left(4\frac{3}{4}+3\frac{1}{4}\right)+\left(1\frac{2}{9}+5\frac{7}{9}\right)+\left(2\frac{5}{12}+\frac{7}{12}\right)=8+7+3=18$.

Bul jerde qosıwdıń orın almastırıw hám gruppalaw nızamlarınan paydalanıldı.

13.2. Aralas sanlardı alıw

Bólimleri hár qıylı aralas sanlardı alıw ushın:

1-qádem. Dáslep bólshek bólimleri ulıwma bólimge keltiriledi.

2-qádem. Alıw bólimleri birdey aralas sanlardı alıw qaǵıydası sıyaqlı orınlanadı.

1-mısal. $4\frac{{}^{4}\!/7}{9}-2\frac{{}^{3}\!/5}{12}=2\frac{28-15}{36}=2\frac{13}{30}$.

Joqarıda keltirilgen mısalda azayıwshınıń bólshek bólegi alınıwshınıń bólshek bóliminen úlken.

2-mısal. $\underline{5\frac{5}{6}}-\frac{1}{4}=\underline{\left(5+\frac{5}{6}\right)}-\frac{1}{4}=5+\left(\frac{{}^{2}\!/5}{6}-\frac{{}^{3}\!/1}{4}\right)=5+\frac{10-3}{12}=$

$=5+\frac{7}{12}=5\frac{7}{12}$ yamasa qısqasha: $5\frac{{}^{2}\!/5}{6}-\frac{{}^{3}\!/1}{4}=5\frac{10-3}{12}=5\frac{7}{12}$.

Bul mısalda tómendegi qaǵıydadan paydalanıladı: *qosındıdan sandı alıw ushın, múmkin bolǵan jaǵdaylarda, qosılıwshılardıń birewinen sandı alıp, nátiyjege ekinshi qosılıwshını qosıw jetkilikli.*

3-mısal. $7\frac{7}{9}-2\frac{5}{12}=7\frac{5}{12}-\left(2+\frac{5}{12}\right)=\left(7\frac{7}{9}-2\right)-\frac{5}{12}=$

$$=5\frac{4/7}{9}-\frac{3/5}{12}=5+\frac{28-15}{36}=5+\frac{13}{36}=5\frac{13}{36}$$

yamasa qısqasha: $7\frac{4/7}{9}-2\frac{3/5}{12}=5\frac{28-15}{36}=5\frac{13}{36}$.

Bul jerde tómendegi qaǵıydadan paydalanıladı: *sannan qosındını alıw ushın sannan qosılıwshılardıń birewin (qolaylısın) alıw, nátiyjeden ekinshi qosılıwshını alıw múmkin.*

4-mısal. $1-\frac{7}{9}=\frac{9}{9}-\frac{7}{9}=\frac{2}{9}$, sebebi 1 di qálegen alımǵa iye hám bólimi oǵan teń bolǵan bólshek arqalı ańlatıw múmkin.

5-mısal. $\underline{3}-\frac{6}{7}=\underline{\left(2+\frac{7}{7}\right)}-\frac{6}{7}=2\frac{7-6}{7}=2\frac{1}{7}$ (4-mısalǵa qarań).

6-mısal. $8\frac{3/1}{2}-4\frac{2/2}{3}=4+\frac{3-4}{6}=3+\frac{6}{6}+\frac{3-4}{6}=3+\frac{9-4}{6}=3\frac{5}{6}$

yamasa qısqasha: $8\frac{3/1}{2}-4\frac{2/2}{3}=4\frac{3-4}{6}=3\frac{9-4}{6}=3\frac{5}{6}$.

Sońǵı mısalda azayıwshınıń bólshek bólegi alınıwshınıń bólshek bóliminen kishi, yaǵnıy $\frac{1}{2}<\frac{2}{3}$. Bunday jaǵdayda azayıwshınıń pútin bóleginen bir birlik alınadı hám ol $\frac{6}{6}$ bólshek kórinisinde ańlatıladı.

Juwabı: $3\frac{5}{6}$.

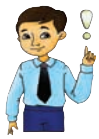

Natural sanlardı qosıw hám alıwǵa baylanıslı barlıq qaǵıydalar bólshek sanlar ushın da orınlı. Kóp jaǵdaylarda olardı qollanıw nátiyjesinde esaplaw procesleri ápiwayılasadı.

285. 1) Bólimi birdey aralas sanlardı qosıw hám alıw qaǵıydasın ańlatıń. Qosıwdıń qanday nızamların bilesiz?
2) Bólimi hár qıylı aralas sanlardı qosıw qaǵıydasın ańlatıń.
3) Bólimi hár qıylı aralas sanlardı alıw qaǵıydasın ańlatıń.
4) Alıwdıń qanday nızamların bilesiz?

Qosındını tabıń (**286–289**):

286. 1) $2\frac{3}{4}+1\frac{1}{4}$; 2) $3\frac{30}{37}+\frac{4}{37}$; 3) $6\frac{3}{10}+2\frac{1}{10}$; 4) $16\frac{13}{16}+\frac{3}{16}$.

287. 1) $3\frac{1}{6}+2\frac{2}{3}$; 2) $8\frac{5}{7}+2\frac{1}{14}$; 3) $1\frac{5}{16}+8\frac{1}{2}$; 4) $6\frac{7}{10}+9\frac{5}{20}$.

288. 1) $2\frac{3}{10}+6\frac{5}{8}$; 2) $1\frac{3}{4}+2\frac{1}{6}$; 3) $7\frac{5}{9}+3\frac{1}{6}$; 4) $2\frac{3}{14}+1\frac{5}{6}$.

289. 1) $1\frac{2}{3}+4\frac{1}{5}$; 2) $4\frac{4}{5}+5\frac{1}{2}$; 3) $3\frac{1}{13}+2\frac{2}{5}$; 4) $4\frac{1}{6}+7\frac{2}{7}$.

290. C hám D noqatı AB kesindisin úsh bólekke bóledi. $AC=4\frac{1}{2}$ sm, $CD=3\frac{1}{4}$ sm hám $DB=2\frac{1}{8}$ sm bolsa, AB nı tabıń.

291. Ańlatpanıń mánisin tabıń:

1) $7\frac{4}{9}+8\frac{1}{3}+9\frac{5}{12}$; 2) $4\frac{7}{20}+5\frac{11}{30}+\frac{7}{15}$; 3) $3\frac{3}{4}+4\frac{11}{15}+5\frac{5}{12}$.

292. Qawınnıń massası $3\frac{7}{8}$ kg, ǵarbız qawınnan $1\frac{3}{4}$ kg ǵa awır, asqabaqtıń massası bolsa ǵarbız hám qawınnıń massalarınıń qosındısınan $1\frac{1}{8}$ kg ǵa artıq. Asqabaqtıń massası neshe kilogramm (13-súwret)?

13

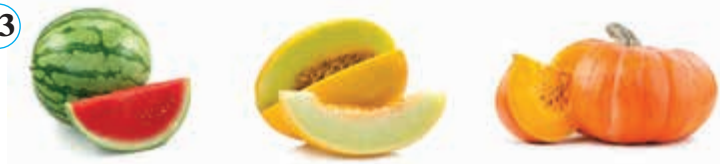

293. Qosıwdıń qaǵıydalarınan paydalanıp, qosındını esaplań:

1) $\left(1\frac{15}{23}+3\frac{17}{22}+2\frac{7}{15}\right)+\left(\frac{5}{22}+1\frac{8}{15}+3\frac{8}{23}\right)$;

2) $9\frac{5}{16}+1\frac{3}{5}+2\frac{1}{7}+11\frac{11}{16}+1\frac{2}{5}+5\frac{6}{7}$.

Ayırmanı tabıń (**294–296**):

294. 1) $5\frac{5}{6}-1\frac{1}{3}$; 2) $7\frac{5}{7}-4\frac{5}{14}$; 3) $11\frac{7}{8}-5\frac{1}{2}$; 4) $2\frac{7}{8}-\frac{3}{16}$.

295. 1) $7\frac{5}{6}-2\frac{3}{8}$; 2) $4\frac{7}{8}-2\frac{3}{10}$; 3) $7\frac{17}{20}-3\frac{1}{8}$; 4) $8\frac{5}{8}-3\frac{3}{12}$.

296. 1) $6\frac{7}{9}-4\frac{4}{7}$; 2) $10\frac{4}{5}-7\frac{3}{12}$; 3) $2\frac{4}{5}-1\frac{1}{2}$; 4) $1\frac{5}{7}-\frac{3}{5}$.

297. Bos ıdıs $\frac{3}{4}$ kg keledi, pal menen toltırılǵanı bolsa $6\frac{1}{2}$ kg. Ídıstaǵı pal neshe kilogramm?

298. Kesteni toltırıń:

a	$10\frac{7}{10}$	$9\frac{3}{7}$	$15\frac{9}{10}$		$5\frac{7}{20}$		$4\frac{3}{10}$
b	$3\frac{1}{5}$			$4\frac{3}{5}$	$3\frac{3}{10}$	$1\frac{5}{8}$	
$a+b$		$14\frac{2}{21}$		23			$7\frac{3}{5}$
$a-b$			$2\frac{3}{100}$			$6\frac{3}{4}$	

299. Belgisiz sandı tabıń:

1) $1\frac{1}{2}+x=\frac{3}{4}$; 2) $2\frac{3}{4}-x=\frac{7}{2}$; 3) $x+1\frac{1}{8}=2\frac{1}{2}$.

300. $25\frac{7}{15}$ ni payda etiw ushın $17\frac{4}{5}$ ke qanday sandı qosıw kerek?

301. Eki qapshıqtaǵı un $15\frac{1}{2}$ kg, olardan birinde $7\frac{2}{5}$ kg un bar. Qaysı qapshıqtaǵı un kóp hám qanshaǵa kóp?

302. Ańlatpanıń san mánisin tabıń:

1) $1\frac{4}{15}+6\frac{13}{45}-\frac{7}{12}$; 2) $10\frac{5}{28}+\left(\frac{6}{7}-\frac{3}{14}\right)$; 3) $8\frac{7}{12}-\frac{5}{18}+1\frac{3}{4}-2\frac{1}{6}$.

303. Sanlardı salıstırıń. Olardıń qosındısı hám ayırmasın tabıń:

1) $3\frac{7}{12}$ ... $4\frac{8}{9}$; 2) $5\frac{7}{18}$ ... $5\frac{5}{12}$; 3) $16\frac{1}{3}$ ... $15\frac{4}{3}$.

304. C hám D noqatı AB kesindisin úsh bólekke bóledi. Eger $AB=27\frac{1}{5}$ sm, $AC=8\frac{3}{4}$ sm hám $DB=9\frac{7}{10}$ sm bolsa, CD nı tabıń.

305. 1, 2, 3, 5, 8, 13, ... sanlar qatarındaǵı nızamlılıqtı anıqlań hám keyingi úsh sandı jazıń.

Ámellerdi orınlań (**306–307**):

306. 1) $4\frac{7}{15}+2\frac{7}{30}-5\frac{1}{30}$; | 2) $5\frac{1}{2}+4\frac{13}{24}-6\frac{23}{24}$; | 3) $13\frac{11}{12}-1\frac{3}{4}+2\frac{5}{6}$.

307. 1) $7\frac{1}{3}-\frac{1}{5}-1\frac{1}{15}$; 2) $3\frac{7}{8}-1\frac{1}{4}-\frac{1}{2}$; 3) $4\frac{7}{9}-1\frac{2}{3}+\frac{1}{6}$.

308. Ámellerdi orınlań:

1) $7\frac{5}{8}+4\frac{1}{8}-2\frac{13}{16}$; 2) $3\frac{3}{28}+2\frac{6}{7}-1\frac{5}{14}$; 3) $3\frac{2}{3}-1\frac{1}{6}+7\frac{1}{2}$.

309. Teńlemeni sheshiń:

1) $\left(2\frac{7}{8}-x\right)+4\frac{1}{6}=5\frac{3}{4}$; 2) $y+\frac{4}{30}=\frac{2}{3}+\frac{2}{5}$.

310. *AB* kesindisiniń uzınlıǵı $2\frac{3}{5}$ dm ge, *CD* kesindisiniń uzınlıǵı bolsa $2\frac{14}{25}$ dm ge teń. Qaysı kesindi uzın? Qanshaǵa uzın?

311. Soraw belgisiniń ornına sáykes sanlardı qoyıń (14-súwret):

14

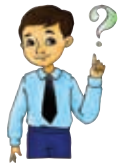

$11\frac{3}{4} \xrightarrow{-\,?} 5\frac{1}{3} \xrightarrow{+\,?} 8\frac{1}{15} \xrightarrow{-\,3\frac{2}{3}} ? \xrightarrow{+\,?} 10$

312. Birinshi san $5\frac{3}{7}$ ge teń. Ekinshi san onnan $6\frac{4}{7}$ ke artıq. Úshinshi san usı eki sannıń qosındısınan $7\frac{9}{10}$ ǵa kem. Úsh sannıń qosındısın tabıń.

313. Bir topta $40\frac{3}{8}$ m gezleme, ekinshisinde bolsa onnan $3\frac{7}{10}$ m kem gezleme bar. Eki topta jámi qansha metr gezleme bar?

314. Oylanǵan sannan $\frac{7}{18}$ alınsa, onda $\frac{13}{18}$ hám $\frac{11}{36}$ sanlarınıń ayırmasına teń bolǵan san payda boladı. Qanday san oylanǵan?

315. Bir san ekinshi sannan $\frac{7}{10}$ ge artıq. Olardıń qosındısı $3\frac{7}{10}$ ge teń. Usı sanlardı tabıń.

316. Eger $a=5\frac{1}{8}$ hám $b=3\frac{1}{3}$ bolsa, $a+b-2\frac{1}{3}$ ańlatpasınıń san mánisin tabıń.

317. Teńlemeni sheshiń:

1) $\left(x-4\frac{17}{35}\right)-1\frac{11}{28}=2\frac{1}{140}$; 2) $5\frac{19}{25}-\left(1\frac{4}{5}+x\right)=2\frac{13}{20}$.

318. $2\frac{7}{16}$ ni payda etiw ushın $10\frac{3}{4}$ ti qanday sanǵa kemeyttiriw kerek?

319. Aǵlatpanıń mánisin qolaylı usıl menen esaplań:

1) $\left(8\frac{7}{25}-5\frac{19}{35}\right)+\frac{18}{25}$; 2) $5\frac{5}{44}+\left(\frac{8}{13}-2\frac{5}{44}\right)$.

Ámellerdi orınlań (**320—325**):

320. 1) $9\frac{3}{7}+\frac{2}{7}$; 2) $\frac{5}{22}+3\frac{17}{22}$; 3) $3\frac{3}{5}+2\frac{1}{5}$; 4) $2\frac{1}{2}+3\frac{1}{2}$.

321. 1) $3\frac{1}{2}+\frac{3}{8}$; 2) $5\frac{5}{12}+\frac{5}{6}$; 3) $2\frac{1}{5}+\frac{7}{15}$; 4) $8\frac{1}{3}+1\frac{4}{9}$.

322. 1) $3\frac{2}{9}+1\frac{1}{6}$; 2) $1\frac{3}{8}+7\frac{5}{6}$; 3) $4\frac{8}{15}+\frac{4}{9}$; 4) $\frac{5}{6}+2\frac{3}{10}$.

323. 1) $7\frac{3}{8}-2\frac{3}{8}$; 2) $5\frac{4}{5}-3\frac{1}{5}$; 3) $2\frac{6}{7}-\frac{1}{7}$; 4) $5\frac{3}{5}-\frac{3}{5}$.

324. 1) $5\frac{8}{9}-4\frac{1}{3}$; 2) $4\frac{3}{11}-\frac{5}{22}$; 3) $3\frac{5}{6}-1\frac{3}{4}$; 4) $9\frac{7}{8}-1\frac{5}{6}$.

325. 1) $3\frac{3}{10}-1\frac{7}{15}$; 2) $8\frac{7}{8}-4\frac{5}{6}$; 3) $5\frac{5}{12}-3\frac{3}{8}$; 4) $3\frac{4}{15}-1\frac{1}{6}$.

326. Supermarketke $8\frac{1}{2}$ t un alıp kelindi. Onıń $2\frac{3}{4}$ tonnası satıldı. Sonnan soń neshe tonna un qaldı?

327. Bir qaltada $\frac{1}{2}$ kg, ekinshisinde bolsa onnan $\frac{1}{5}$ kg kem konfeta bar. Eki qaltada jámi neshe kilogramm konfeta bar?

328. Bir top atlastan dáslep $16\frac{1}{5}$ m, soń $13\frac{3}{10}$ m gezleme qıyıp alınǵannan keyin $11\frac{1}{2}$ m gezleme qaldı. Topta barlığı bolıp neshe metr atlas bolǵan?

329. Qolaylı usıl menen esaplań:

1) $2\frac{7}{8}+3\frac{4}{5}+1\frac{1}{8}$; 2) $4\frac{18}{25}+3\frac{5}{14}-2\frac{5}{14}$; 3) $33\frac{5}{44}+\left(3\frac{8}{13}-2\frac{5}{44}\right)$.

330.

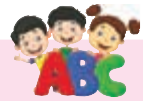

AB kesindisi $\frac{9}{10}$ dm ge, *CD* kesindisi bolsa $\frac{3}{4}$ dm ge teń. Qaysı kesindi uzın? Qanshaǵa uzın?

Inglis tilin úyrenemiz!

alımı — numerator

bólimi — denominator

qosıw — addition

alıw — subtraction

bólsheklerdi qısqartıw — simplifying fractions

ulıwma bólim — common denominator

durıs bólshek — proper fraction

aralas san — mixed number

TEST 3 Ózińizdi sınap kóriń!

1. Qosındını esaplań: $\frac{1}{2}+\frac{1}{3}$.

A) $\frac{5}{6}$; B) $\frac{2}{5}$; D) $\frac{1}{5}$; E) $\frac{1}{3}$.

2. Qosındını esaplań: $\frac{1}{8}+\frac{1}{2}$.

A) $\frac{5}{8}$; B) $\frac{2}{8}$; D) $\frac{1}{5}$; E) $\frac{1}{2}$.

3. Ayırmanı esaplań: $\frac{2}{3}-\frac{1}{2}$.

A) $\frac{1}{6}$; B) $\frac{1}{3}$; D) 1; E) $\frac{1}{2}$.

4. Qosındını tabıń: $2\frac{1}{3}+1\frac{1}{2}$.

A) $\frac{10}{6}$; B) $3\frac{5}{6}$; D) $3\frac{2}{5}$; E) $1\frac{2}{5}$.

5. Ayırmanı tabıń: $2\frac{3}{5}-\frac{1}{2}$.

A) $2\frac{1}{10}$; B) $2\frac{1}{5}$; D) $3\frac{1}{10}$; E) $2\frac{2}{3}$.

6. Ámeldi orınlań: $3-1\frac{2}{7}$.

A) $1\frac{5}{7}$; B) $2\frac{2}{7}$; D) $2\frac{5}{7}$; E) $4\frac{2}{7}$.

7. Ańlatpanıń mánisin tabıń: $\frac{3}{15}-\frac{1}{5}+\frac{1}{3}$.

A) $\frac{1}{3}$; B) $\frac{11}{15}$; D) $\frac{1}{15}$; E) $\frac{1}{5}$.

III bap. Ápiwayı bólsheklerdi kóbeytiw hám bóliw

40–42 Ápiwayı bólsheklerdi hám aralas sanlardı kóbeytiw

1. Ápiwayı bólsheklerdi kóbeytiw

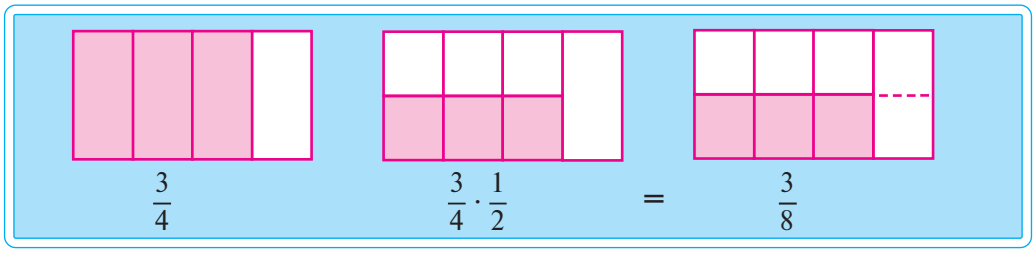

Ápiwayı bólsheklerdi kóbeytiw qaǵıydasın keltirip shıǵaramız.

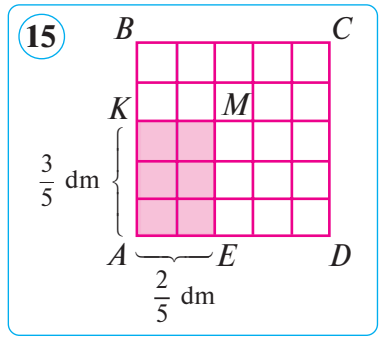

Másele. *ABCD* kvadrattıń tárepi 1 dm ge teń. Tárepleri $\frac{3}{5}$ dm hám $\frac{2}{5}$ dm bolǵan *AKME* tuwrımúyeshliktiń maydanın 15-súwretten paydalanıp tabıń.

1-usıl. Máseleni sheshiwden aldın tuwrımúyeshliktiń táreplerin onlıq bólshekte ańlatıp alamız: $\frac{3}{5}$ dm $= 0{,}6$ dm, $\frac{2}{5}$ dm $= 0{,}4$ dm. Onda $S = 0{,}6 \cdot 0{,}4 = 0{,}24$ (dm^2).

Endi tabılǵan onlıq bólshekti ápiwayı bólshekke aylandıramız:

$$0{,}24 \text{ dm}^2 = \frac{{}^{6}\cancel{24}}{\cancel{100}_{25}} \text{ dm}^2 = \frac{6}{25} \text{ dm}^2 .$$

Bul nátiyjeni dáslep berilgen bólsheklerdi onlıq bólshekke aylandırmastan da ańsat ǵana payda etiw múmkin. Nátiyjeniń $\frac{6}{25}$ alımı berilgen bólsheklerdin alımlarınıń kóbeymesi $3 \cdot 2$ ge, bólimi bolsa bólimleriniń kóbeymesi $5 \cdot 5$ ke teńligi kórinip turıptı. Payda bolǵan $\frac{6}{25}$ bólshegi $\frac{3}{5}$ hám $\frac{2}{5}$ bólshekleriniń kóbeymesine teń boladı. Demek, $\frac{3}{5} \cdot \frac{2}{5} = \frac{3 \cdot 2}{5 \cdot 5} = \frac{6}{25}$.

2-usıl. $\frac{3}{5}\cdot\frac{2}{5}$ ni tabıw ushın bunday talqılaw ótkeremiz. *ABCD* kvadratı 25 birdey kishi kvadratshaǵa *bólingen*, *AKME* tuwrımúyeshliktiń maydanı bolsa sol kishi kvadratlardan 6 ına teń. Sonıń ushın onıń maydanı $\frac{6}{25}$ dm² qa teń boladı. Demek, $\frac{3}{5}\cdot\frac{2}{5}=\frac{6}{25}$ (dm²).

Bunnan kórinip turıptı, alımı 6 nı payda etiw ushın 3 ti 2 ge, bólimi 25 ti payda etiw ushın bolsa 5 ti 5 ke kóbeytiw kerek eken. $\frac{6}{25}$ bólshegi – $\frac{3}{5}$ hám $\frac{2}{5}$ bólsheklerinıń kóbeymesi boladı.

Juwabı: $\frac{6}{25}$ dm².

Bólshekti bólshekke kóbeytiw ushın usı bólshekler:
- alımlarınıń kóbeymesin nátiyjeniń alımına jazıw kerek;
- bólimlerinıń kóbeymesin nátiyjeniń bólimine jazıw kerek.

Háripler járdeminde bul qaǵıydanı tómendegishe jazıw múmkin:

$$\frac{k}{n}\cdot\frac{p}{q}=\frac{k\cdot p}{n\cdot q},$$ bunda k, n, p, q — natural sanlar.

1-mısal. $\frac{2}{3}\cdot\frac{4}{5}=\frac{2\cdot 4}{3\cdot 5}=\frac{8}{15}$. Juwabı: $\frac{8}{15}$.

Eger múmkin bolsa, kóbeytiwdi orınlawdan aldın 1-kóbeytiwshiniń alımı hám bólimin 2-kóbeytiwshiniń bólimi hám alımı menen qısqartıp alıw maqul boladı.

2-mısal. $\frac{12}{19}\cdot\frac{19}{30}=\frac{{}^{2}\cancel{12}\cdot\cancel{19}^{1}}{{}_{1}\cancel{19}\cdot\cancel{30}_{5}}=\frac{2}{5}$. Juwabı: $\frac{2}{5}$.

Kóbeytiwshilerden ayırımları natural san bolsa, olardı bólimi 1 bolǵan bólshekler dep qaraw múmkin. Ol jaǵdayda bólshekti natural sanǵa hám natural sandı bólshekke joqarıdaǵı qaǵıyda boyınsha kóbeytiw múmkin.

3-mısal. $3\cdot\frac{4}{5}=\frac{3}{1}\cdot\frac{4}{5}=\frac{3\cdot 4}{1\cdot 5}=\frac{12}{5}=2\frac{2}{5}$ yamasa qısqasha:

$3\cdot\frac{4}{5}=\frac{3\cdot 4}{5}=\frac{12}{5}=2\frac{2}{5}$. Juwabı: $2\frac{2}{5}$.

4-mısal. $\frac{2}{13}\cdot 7=\frac{2}{13}\cdot\frac{7}{1}=\frac{14}{13}=1\frac{1}{13}$ yaki: $\frac{2}{13}\cdot 7=\frac{2\cdot 7}{13}=\frac{14}{13}=1\frac{1}{13}$.

Natural sandı bólshekke hám bólshekti natural sanǵa kóbeytiw ushın:

1-qádem: Natural sandı bólshektiń alımına kóbeytiw kerek.

2-qádem: Bólimniń ózin ózgerissiz qaldırıw kerek.

Háripler járdeminde bul qaǵıyda tómendegishe jazıladı:

$m \cdot \frac{k}{n} = \frac{m \cdot k}{n}$ yamasa $\frac{k}{n} \cdot m = \frac{k \cdot m}{n}$, bunda m, k, n — natural sanlar.

Eger kóbeytiwshilerden biri nolge teń bolsa, ol jaǵdayda kóbeyme de nolge teń boladı. Keri jaǵdayda, eger kóbeyme nolge teń bolsa, kóbeytiwshilerden keminde birewi nolge teń boladı.

5-mısal. $\frac{7}{8} \cdot 0 = 0 \cdot \frac{7}{8} = 0$. Juwabı: 0.

6-mısal. Eger $5 \cdot \left(x - \frac{5}{6}\right) = 0$ bolsa, onda $x - \frac{5}{6} = 0$ hám demek, $x = \frac{5}{6}$. Juwabı: $x = \frac{5}{6}$.

2. Aralas sanlardı kóbeytiw

1-mısal. $3\frac{1}{4} \cdot 2\frac{2}{5} = \frac{13}{4} \cdot \frac{12}{5} = \frac{13 \cdot \cancel{12}^{3}}{{}_{1}\cancel{4} \cdot 5} = \frac{39}{5} = 7\frac{4}{5}$. Juwabı: $7\frac{4}{5}$.

1-qaǵıyda: Aralas sanlardı kóbeytiw ushın olardı nadurıs bólshekke aylandırıw, soń olardı bólshekti bólshekke kóbeytiw qaǵıydasına muwapıq kóbeytiw kerek.

2-mısal. $4\frac{1}{5} \cdot \frac{9}{14} = \frac{{}^{3}\cancel{21}}{5} \cdot \frac{9}{\cancel{14}_{2}} = \frac{3 \cdot 9}{5 \cdot 2} = \frac{27}{10} = 2\frac{7}{10}$. Juwabı: $2\frac{7}{10}$.

2-qaǵıyda. Aralas sandı bólshekke kóbeytiw ushın dáslep aralas sandı nadurıs bólshekke aylandırıw, soń payda bolǵan bólshekti berilgen bólshekke kóbeytiw kerek.

3-mısal. $2\frac{5}{6} \cdot 3 = \left(2 + \frac{5}{6}\right) \cdot 3 = 6 + \frac{5}{2} = 8{,}5$ yamasa qısqasha:

$$2\frac{5}{6} \cdot 3 = 6\frac{15}{6} = 8\frac{3}{6} = 8{,}5.$$

3-qaǵıyda: Aralas sandı natural (pútin) sanǵa kóbeytiw ushın pútin hám bólshek bólegin óz aldına kóbeytken maqul.

4-mısal. $\frac{3}{4}\cdot\left(7\frac{9}{31}\cdot 1\frac{1}{3}\right)=\left(\frac{{}^{1}\cancel{3}}{{}_{1}\cancel{4}}\cdot\frac{\cancel{4}^{1}}{\cancel{3}_{1}}\right)\cdot 7\frac{9}{31}=1\cdot 7\frac{9}{31}=7\frac{9}{31}.$

5-

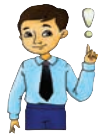

mısal. $\left(12\frac{2}{5}\cdot 43\frac{5}{17}\right)\cdot\frac{5}{31}=\left(\frac{{}^{2}\cancel{62}}{{}_{1}\cancel{5}}\cdot\frac{\cancel{5}^{1}}{\cancel{31}_{1}}\right)\cdot 43\frac{5}{17}=2\cdot 43\frac{5}{17}=86\frac{10}{17}.$

Natural sanlarda bolǵanı sıyaqlı kóbeytiwdiń orın almastırıw hám gruppalaw nızamlılıqları bólshek sanlar ushın da orınlı. Olardı qollanıw awızeki hám jazba esaplawlardı ápiwayılastıradı.

331. 1) Bólshek bólshekke qalay kóbeytiledi?
2) Natural san bólshekke qalay kóbeytiledi?
3) Aralas san aralas sanǵa qalay kóbeytiledi?
4) Aralas san bólshekke qalay kóbeytiledi?
5) Aralas san pútin sanǵa qalay kóbeytiledi?

Kóbeytiwdi orınlań (**332 – 334**):

332. 1) $\frac{1}{2}\cdot\frac{1}{3}$; 2) $\frac{2}{3}\cdot\frac{2}{5}$; 3) $\frac{5}{8}\cdot\frac{1}{9}$; 4) $\frac{3}{4}\cdot\frac{3}{5}$; 5) $\frac{7}{10}\cdot\frac{1}{4}$.

333. 1) $\frac{5}{6}\cdot\frac{6}{7}$; 2) $\frac{2}{9}\cdot\frac{1}{2}$; 3) $\frac{3}{10}\cdot\frac{5}{7}$; 4) $\frac{7}{10}\cdot\frac{9}{14}$; 5) $\frac{5}{12}\cdot\frac{2}{3}$.

334. 1) $\frac{8}{9}\cdot\frac{3}{4}$; 2) $\frac{21}{20}\cdot\frac{5}{7}$; 3) $\frac{2}{3}\cdot\frac{9}{10}$; 4) $\frac{4}{3}\cdot\frac{15}{16}$; 5) $\frac{5}{6}\cdot\frac{24}{35}$.

335. Kóbeytiwdi orınlań hám nátiyjeni aralas san kórinisinde jazıń:

1) $5\cdot\frac{2}{3}$; 2) $4\cdot\frac{3}{5}$; 3) $6\cdot\frac{3}{7}$; 4) $\frac{5}{9}\cdot 2$; 5) $\frac{7}{10}\cdot 3$.

336. Bólsheklerdi qısqartıń: $\frac{33}{66}$, $\frac{75}{100}$, $\frac{125}{1000}$. Olardıń:

1) qosındısın; 2) kóbeymesin tabıń.

337.

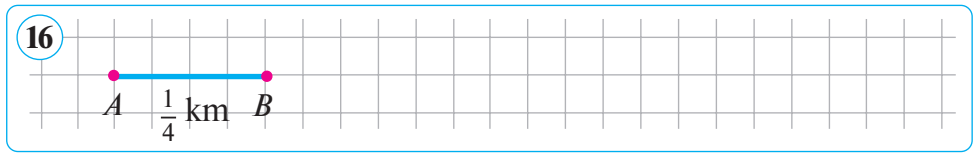

AB kesindisi $\frac{1}{4}$ km ge teń bolsın (16-súwret). Onnan paydalanıp, 1 km ge sáykes kesindini sızıń.

338. Ańlatpanıń mánisin tabıń:

1) $\frac{21}{25}\cdot\frac{15}{28}+3\frac{4}{5}$; 2) $5\frac{4}{21}-\frac{18}{49}\cdot\frac{7}{9}$; 3) $7\frac{3}{10}+\frac{39}{55}\cdot\frac{11}{13}$.

339. Esaplań: 1) $\frac{4}{7}\cdot\frac{14}{15}\cdot\frac{3}{8}$; 2) $\frac{8}{9}\cdot\frac{5}{16}\cdot\frac{27}{55}$; 3) $\frac{2}{3}\cdot\frac{7}{25}\cdot\frac{9}{8}\cdot\frac{15}{28}$.

Kóbeytiwdi orınlań (**340 — 341**):

340. 1) $2\frac{1}{4}\cdot1\frac{1}{3}$; 2) $5\frac{5}{12}\cdot1\frac{5}{13}$; 3) $4\frac{3}{8}\cdot1\frac{1}{7}$; 4) $4\frac{9}{10}\cdot3\frac{1}{3}$.

341. 1) $6\frac{1}{4}\cdot\frac{2}{25}$; 2) $\frac{5}{13}\cdot9\frac{1}{10}$; 3) $5\frac{1}{5}\cdot\frac{25}{38}$; 4) $\frac{7}{9}\cdot1\frac{4}{5}$.

342.

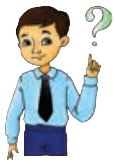

Soraw belgisiniń ornına sáykes sanlardı qoyıń (17-súwret).

17

$2\frac{3}{5} \xrightarrow{\cdot 5} ? \xrightarrow{\cdot 1\frac{2}{13}} ? \xrightarrow{\cdot 2\frac{2}{15}} ? \xrightarrow{\cdot 1\frac{1}{8}} ?$

343. Kóbeytiwdi orınlań: 1) $7\frac{1}{2}\cdot12\frac{1}{4}\cdot\frac{8}{49}$; 2) $5\cdot1\frac{1}{7}\cdot2\frac{1}{3}\cdot\frac{3}{10}$.

344. Kvadrattıń tárepi $2\frac{3}{8}$ dm. Onıń perimetrin hám maydanın tabıń.

345.

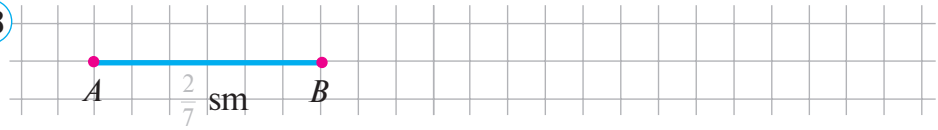

AB kesindisi $\frac{2}{7}$ sm ge teń bolsın (18-súwret). Onnan paydalanıp, $\frac{6}{7}$ sm ge sáykes kesindini sızıń.

18

346. Esaplań:

1) $12\frac{5}{6}+2\frac{7}{9}\cdot\left(15\frac{9}{10}-12\frac{9}{10}\right)$; 2) $3\frac{4}{17}\cdot5\frac{2}{3}+3\frac{4}{17}\cdot11\frac{1}{3}$.

347. Esaplań: 1) $6\frac{13}{24}+5\frac{7}{8}-10\frac{3}{4}$; 2) $8\frac{7}{15}-\frac{2}{5}+1\frac{1}{3}$.

348.

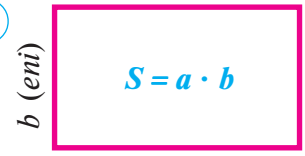

Tuwrımúyeshliktiń uzınlığı $12\frac{4}{5}$ dm, eni onnan $3\frac{1}{8}$ dm ge qısqa. Usı tuwrımúyeshliktiń maydanın tabıń (19-súwret).

19

349.

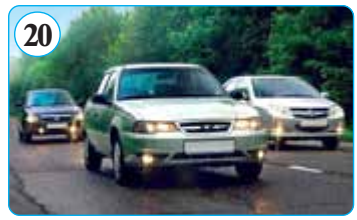

«Neksiya» jeńil mashinası saatına $70\frac{5}{8}$ tezlik penen 1 saat 48 minut jol júrdi. Mashina qansha aralıqtı basıp ótken (20-súwret)?

350. 64 sanın úsh ápiwayı sanlardıń qosındısı kórinisinde ańlatıw múmkin be?

351. Qaysı jaǵdayda qosıw durıs orınlanǵan?

A) $\frac{3}{7}+\frac{1}{8}=\frac{3+1}{7+8}=\frac{4}{15}$;

B) $\frac{3}{7}+\frac{1}{8}=\frac{3+1}{7\cdot 8}=\frac{4}{56}$;

D) $\frac{3}{7}+\frac{1}{8}=\frac{3\cdot 15+1\cdot 15}{7+8}=\frac{45+15}{15}=\frac{60}{15}=4$;

E) $\frac{3}{7}+\frac{1}{8}=\frac{3\cdot 8+1\cdot 7}{7\cdot 8}=\frac{24+7}{56}=\frac{31}{56}$.

352. Bólsheklerdi salıstırıń: 1) $\frac{373737}{777777}$ hám $\frac{37}{77}$; 2) $\frac{41}{61}$ hám $\frac{411}{611}$.

353. Bir ıdısta $5\frac{3}{10}$ kg, ekinshisinde bolsa oǵan qaraǵanda $4\frac{1}{10}$ kg artıq may bar. Eki ıdısta qansha kilogramm may bar?

Kóbeymeni tabıń (**354 — 359**):

354. 1) $\frac{1}{6}\cdot\frac{3}{7}$; 2) $\frac{2}{13}\cdot\frac{4}{3}$; 3) $\frac{1}{3}\cdot\frac{7}{8}$; 4) $\frac{3}{10}\cdot\frac{3}{5}$; 5) $\frac{2}{9}\cdot\frac{5}{7}$.

355. 1) $\frac{5}{9}\cdot\frac{3}{25}$; 2) $\frac{14}{25}\cdot\frac{5}{7}$; 3) $\frac{7}{8}\cdot\frac{16}{35}$; 4) $\frac{4}{15}\cdot\frac{3}{8}$; 5) $\frac{15}{14}\cdot\frac{2}{3}$.

356. 1) $5\cdot\frac{1}{10}$; 2) $4\cdot\frac{5}{12}$; 3) $10\cdot\frac{3}{7}$; 4) $\frac{7}{15}\cdot 2$; 5) $\frac{11}{18}\cdot 6$.

357. 1) $7\frac{1}{7}\cdot 3\frac{1}{2}$; 2) $10\frac{1}{22}\cdot 1\frac{1}{3}$; 3) $1\frac{7}{10}\cdot 3\frac{1}{3}$; 4) $8\frac{2}{3}\cdot 1\frac{2}{13}$.

358. 1) $3\frac{12}{13}\cdot\frac{13}{17}$; 2) $\frac{11}{28}\cdot 6\frac{4}{11}$; 3) $4\frac{2}{15}\cdot\frac{5}{31}$; 4) $\frac{19}{20}\cdot 3\frac{3}{19}$.

359. 1) $9\frac{1}{9}\cdot 9$; 2) $5\cdot 7\frac{1}{15}$; 3) $1\frac{1}{18}\cdot 6$; 4) $\frac{24}{25}\cdot 1\frac{1}{4}$.

360. Tuwrımúyeshliktiń eni $5\frac{2}{5}$ dm, uzınlıǵı bolsa eninen $2\frac{1}{2}$ ese uzın. Onıń maydanın tabıń.

361. Kub, dáreje hám kvadrat sózlerinen qaysı biri artıqsha?

43 — 45 Sannıń bólegin tabıw

Kóplegen máselelerde berilgen sannıń bólegi yaki bólshekti tabıw talap etiledi. Bunday máseleler kóbeytiw menen sheshiledi.

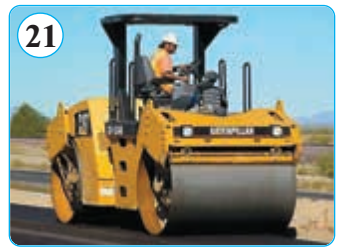

Másele. 5 km li joldıń $\frac{2}{5}$ bólegine asfalt jayıldı. Neshe kilometr jolǵa asfalt jayılǵan (21-súwret)?

Sheshiliwi. Bul jerde 5 sanınıń $\frac{2}{5}$ bólegin tabıw talap etilmekte. Dáslep, 5 tiń $\frac{1}{5}$ bólegin tabamız: $5 : 5 = 1$. 5 tiń $\frac{2}{5}$ bólegi 5 tiń $\frac{1}{5}$ bóleginen eki ese úlken, sonıń ushın 1 di 2 ge kóbeytemiz: $1 \cdot 2 = 2$. Eger 5 penen $\frac{2}{5}$ niń kóbeymesin tapsaq ta, joqarıdaǵı nátiyjege kelemiz:

$$5 \cdot \frac{2}{5} = \frac{\overset{1}{\cancel{5}} \cdot 2}{\underset{1}{\cancel{5}}} = 2 \quad \text{(km)}.$$

Demek, 2 km jolǵa asfalt jayılǵan. Bunday jaǵdayda biz 5 tiń $\frac{2}{5}$ bólegin taptıq, deymiz.

Juwabı: 2 km jolǵa asfalt jayılǵan.

Bu máselede: 5 — berilgen san, $\frac{2}{5}$ — izlenip atırǵan bólekti ańlatıwshı bólshek, 2 — berilgen sannıń izlenip atırǵan bólegi.

Sannıń berilgen bólegin tabıw ushın sandı onıń bólegin ańlatıwshı bólshekke kóbeytiw kerek:

$$\boldsymbol{a \cdot \frac{k}{n} = \frac{a \cdot k}{n}}, \text{ bunda } a,\ k,\ n \text{ — natural sanlar.}$$

1-mısal. 49 dıń $\frac{5}{7}$ bólegin tabıń.

Sheshiliwi. $49 \cdot \frac{5}{7} = \frac{\overset{7}{\cancel{49}} \cdot 5}{\underset{1}{\cancel{7}}} = 7 \cdot 5 = 35.$

Juwabı: 35.

2-mısal. $20\frac{2}{5}$ nıń $\frac{5}{3}$ bólegin tabıń.

Sheshiliwi. $20\frac{2}{5}\cdot\frac{5}{3}=\frac{{}^{34}\cancel{102}}{{}_{1}\cancel{5}}\cdot\frac{\cancel{5}^{1}}{\cancel{3}_{1}}=34.$ Juwabı: 34.

Bul mısalda sannıń bólegin tappadıq, sebebi $34>20\frac{2}{5}$. Sonıń ushın ulıwma jaǵdayda *sannıń bólshegin taptıq*, delinedi.

362. 1) Sannıń berilgen bólegi qalay tabıladı?
2) Sutkanıń sheregi, yarım sheregi neshe saat?

Esaplań (**363–367**):

363. 1) 100 diń $\frac{19}{25}$ bólegin; 2) 110 nıń $\frac{13}{11}$ bólegin.

364. 1) $5\frac{1}{25}$ diń $\frac{25}{42}$ bólegin; 2) 6,3 tiń $\frac{2}{7}$ bólegin.

365. 1) $3\frac{2}{3}$ nıń $1\frac{1}{11}$ bólegin; 2) $\frac{13}{20}$ tiń $3\frac{1}{3}$ bólegin.

366. 1) 18 kg nıń $\frac{3}{4}$ bólegin; 2) 45 kg nıń $\frac{4}{5}$ bólegin.

367. 1) 25 km diń $\frac{4}{5}$ bólegin; 2) 3,3 km diń $\frac{3}{11}$ bólegin.

368. Zıǵır tuqımınıń (massası boyınsha) $\frac{3}{10}$ bóleginde may bar. $2\frac{1}{2}$ t zıǵır tuqımınan qansha may alınadı?

369. Gósh qaynatılǵanda massasınıń $\frac{2}{5}$ bólegi joǵaladı. 5 kg gósh qaynatılǵanda onıń massası neshe kilogramǵa kemeyedi?

370.

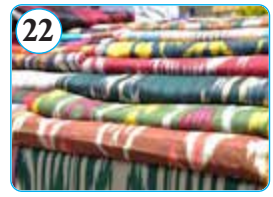

Oramda 28 m shayı gezleme bar edi. Dáslep onıń $\frac{3}{7}$ bólegi, soń qalǵan gezlemeniń $\frac{3}{8}$ bólegi qıyıp alındı. Sonnan soń oramda neshe metr shayı qalǵan (22-súwret)?

371. Shirelik tayarlaw ushın 12 kg qumshekerdiń $\frac{1}{4}$ bólegi jumsaldı. Qansha qumsheker qalǵan?

372. Úshmúyeshliktiń perimetri 37,8 m. Onıń bir tárepi perimetrdiń $\frac{2}{9}$ bólegine, ekinshisi bolsa $\frac{3}{7}$ bólegine teń. Sol úshmúyeshliktiń táreplerin tabıń.

373. Qarlıǵashtıń tezligi 1 600 m/min, torǵaydıń tezligi qarlıǵashtıń tezliginiń $\frac{3}{4}$ bólegin, al qırǵıydıń tezligi qarlıǵashtıń tezliginiń $\frac{7}{10}$ bólegin quraydı. Torǵay hám qırǵıydıń tezligin tabıń (23- súwret).

23

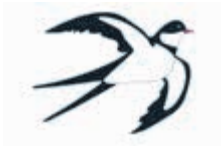

Qarlıǵash

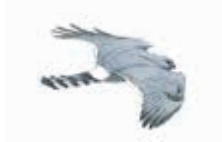

Qırǵıy

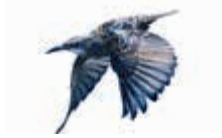

Torǵay

374. Dúkánǵa alıp kelingen 600 kg unnıń $\frac{3}{8}$ bólegi túske she-kem, tústen keyin bolsa qalǵan unnıń $\frac{3}{5}$ bólegi satıldı. Qansha un satılmay qalǵan?

375. Baǵdan 75 kg shiye terip alındı hám olar úsh sebetke salındı. Birinshi sebetke barlıq shiyeniń $\frac{1}{3}$ bólegi, ekinshi sebetke $\frac{2}{5}$ bólegi salındı. Úshinshi sebetke qansha shiye sa-lınǵan?

376.

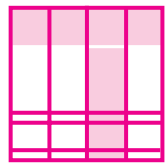

24-súwrette kvadrattıń maydanı kórsetilgen. Kvadrattıń boyalǵan bóleginiń maydanın tabıń. Boyalmaǵan bóleginiń maydanı nege teń?

24

196 sm²

377. 10 m uzınlıqtaǵı shayı gezlemesiniń $\frac{3}{5}$ bólegi qıyıp alınǵannan soń, neshe metr shayı gezlemesi qalǵan?

378. Tabıń: 1) 30 dıń $\frac{5}{6}$ bólegin; 2) $6\frac{2}{3}$ niń $\frac{3}{10}$ bólegin.

379. Tuwrımúyeshliktiń uzınlıǵı 15 sm, eni bolsa uzınlıǵınıń $\frac{3}{5}$ bólegine teń. Usı tuwrımúyeshliktiń maydanı hám perimetrin tabıń.

46–48 Kóbeytiwdiń bólistiriw nızamı hám onıń qollanılıwları

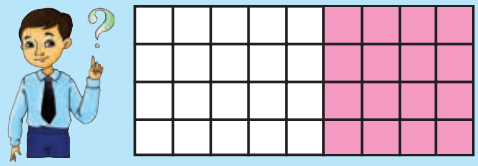

- Neshe aq kvadrat bar?
- Neshe qızıl kvadrat bar?
- Barlığı neshe kvadrat bar?

$(5+4)\cdot 4$ hám $5\cdot 4+4\cdot 4$ ańlatpası neni bildiredi?

Másele. Tuwrımúyeshliktiń uzınlığı $2\frac{7}{8}$ dm, eni $1\frac{3}{4}$ dm ge teń. Tuwrımúyeshliktiń perimetrin tabıń.

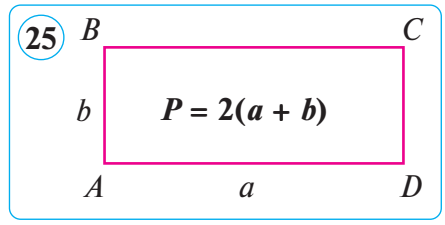

Sheshiliwi. 1-usıl. Tuwrımúyeshliktiń perimetri qońsılas táreplerinin qosındısının 2 esesine teń (25-súwret), yaǵnıy

$$P = 2\cdot(a+b).$$

Bunnan:

$$P = 2\cdot\left(2\frac{\cancel{7}^{1}}{8}+1\frac{\cancel{3}^{2}}{4}\right) = 2\cdot 3\frac{7+6}{8} = 2\cdot 3\frac{13}{8} = \cancel{2}^{1}\cdot\frac{37}{\cancel{8}_{4}} = \frac{37}{4} = 9\frac{1}{4}\ \text{(dm)}.$$

2-usıl. Tuwrımúyeshliktiń perimetri onıń tórt tárepiniń qosındısına teń. Sonıń menen birge, $AD = BC = a$ hám $AB = CD = b$ bolǵanı ushın:

$$P = a+a+b+b = 2a+2b.$$

Bunnan, $P = 2\cdot 2\frac{7}{8}+2\cdot 1\frac{3}{4} = \cancel{2}^{1}\cdot\frac{23}{\cancel{8}_{4}}+2\cdot\frac{7}{4} = \frac{23}{4}+\frac{14}{4} = \frac{37}{4} = 9\frac{1}{4}$ (dm).

Juwabı: $9\frac{1}{4}$ dm.

Perimetrdi esaplawdıń eki usılınan kórinip turıptı,

$$2\cdot\left(2\frac{7}{8}+1\frac{3}{4}\right) = 2\cdot 2\frac{7}{8}+2\cdot 1\frac{3}{4}.$$

Uliwma, ***a*, *b* hám *c* qálegen onlıq hám ápiwayı bólshekleri ushın tómendegi teńlik orınlı:**

$$c\cdot(a+b) = a\cdot c + b\cdot c.$$

Bul teńlik **kóbeytiwdiń bólistiriw nızamın** ańlatadı.

Sandı qosındıǵa kóbeytiw ushın bul sandı qosılıwshılardıń hárbirine kóbeytiw, soń payda bolǵan kóbeymelerdi qosıw kerek.

Bólistiriw nızamı qosılıwshılardıń sanı ekewden kóp bolǵanda da orınlı.

$(a+b)\cdot c$ hám $(a-b)\cdot c$ kóbeymelerinen $a\cdot c+b\cdot c$ qosındısına hám $a\cdot c-b\cdot c$ ayırmasına ótiw **qawsırmalardı ashıw** dep ataladı.

Kerisinshe, $a\cdot c+b\cdot c$ qosındısınan $(a+b)\cdot c$ kóbeymesine, $a\cdot c-b\cdot c$ ayırmasınan $(a-b)\cdot c$ kóbeymesine ótiw ulıwma kóbeytiwshini **qawsırmadan sırtqa shıǵarıw** dep ataladı.

Kóbeytiwdiń bólistiriw nızamı esaplawlardı ápiwayılastırıw ushın hám kóbinese, awızeki esaplawda qollanıladı.

1-mısal. $4\frac{5}{9}\cdot 18=\left(4+\frac{5}{9}\right)\cdot 18=4\cdot 18+\frac{5}{\cancel{9}_1}\cdot \cancel{18}^2=72+10=82.$

2-mısal. $12\frac{10}{17}\cdot 3\frac{5}{19}+6\frac{7}{17}\cdot 3\frac{5}{19}=3\frac{5}{19}\cdot\left(12\frac{10}{17}+6\frac{7}{17}\right)=3\frac{5}{19}\cdot 19=$

$=\left(3+\frac{5}{19}\right)\cdot 19=3\cdot 19+\frac{5}{\cancel{19}_1}\cdot \cancel{19}^1=57+5=62.$

3-mısal. $18\frac{4}{5}\cdot 3\frac{1}{7}-3\frac{1}{7}\cdot 8\frac{4}{5}=3\frac{1}{7}\cdot\left(18\frac{4}{5}-8\frac{4}{5}\right)=3\frac{1}{7}\cdot 10=$

$=\left(3+\frac{1}{7}\right)\cdot 10=3\cdot 10+\frac{1}{7}\cdot 10=30+\frac{10}{7}=30+1\frac{3}{7}=31\frac{3}{7}.$

4-mısal. $\frac{4}{7}a+\frac{5}{14}a=\left(\frac{\cancel{4}^2}{7}+\frac{\cancel{5}^1}{14}\right)a=\left(\frac{8}{14}+\frac{5}{14}\right)a=\frac{13}{14}a.$

5-mısal. $\frac{3}{4}b-\frac{2}{5}b=\left(\frac{\cancel{3}^5}{4}-\frac{\cancel{2}^4}{5}\right)b=\left(\frac{15}{20}-\frac{8}{20}\right)b=\frac{7}{20}b.$

Ápiwayı jaǵdaylarda bunday túrlendiriwler artıqsha esaplanadı.

6-mısal. $\frac{3}{5}a+\frac{2}{5}a=a$, sebebi $\frac{3}{5}+\frac{2}{5}=\frac{5}{5}=1.$

7-mısal. $\frac{5}{11}b-\frac{3}{11}b=\frac{2}{11}b$, sebebi $\frac{5}{11}-\frac{3}{11}=\frac{5-3}{11}=\frac{2}{11}.$

380. 1) Bólistiriw nızamın aytıń hám mısallar menen túsindiriń.
2) Qawsırmalardı ashıw degende neni túsinesiz?
3) Ulıwma kóbeytiwshini qawsırmadan sırtqa shıǵarıw degen ne?

381. Qolaylı usıl menen esaplań:

1) $11\frac{5}{7}\cdot 4\frac{4}{11}-4\frac{4}{11}\cdot 6\frac{5}{7}$; 2) $3\frac{1}{3}\cdot 15\frac{12}{13}-3\frac{1}{3}\cdot 6\frac{12}{13}$.

382. Esaplań: 1) $1\frac{5}{12}\cdot\frac{3}{34}+1\frac{5}{12}\cdot 1\frac{31}{34}$; 2) $10\frac{2}{3}\cdot 2\frac{2}{5}-2\frac{2}{5}\cdot 5\frac{1}{2}$.

383. Ańlatpanıń san mánisin tabıń:

1) $9\frac{3}{4}\cdot(x+y)$, bunda $x=3\frac{1}{3}$; $y=5\frac{1}{13}$;

2) $11\frac{3}{5}x-5\frac{1}{3}y$, bunda $x=2\frac{1}{2}$; $y=1\frac{1}{5}$.

384. Esaplań: 1) $\left(\frac{5}{6}-\frac{3}{7}\right)\cdot 42$; | 2) $\left(\frac{14}{15}-\frac{3}{5}\right)\cdot 15$; | 3) $18\cdot\left(\frac{8}{9}-\frac{5}{18}\right)$.

385. Qolaylı usıl menen esaplań:

1) $6\frac{5}{8}\cdot\frac{4}{9}+2\frac{3}{8}\cdot\frac{4}{9}$; 3) $21\frac{9}{20}\cdot 10\frac{4}{15}+21\frac{9}{20}\cdot 9\frac{11}{15}$;

2) $17\frac{4}{11}\cdot\frac{7}{10}-\frac{7}{10}\cdot 7\frac{4}{11}$; 4) $12\frac{13}{19}\cdot 4\frac{3}{5}-7\frac{13}{19}\cdot 4\frac{3}{5}$.

386. Ańlatpanı ápiwayılastırıń:

1) $\frac{3}{7}a+\frac{5}{14}a$; | 2) $\frac{7}{9}a-\frac{5}{18}a$; | 3) $6\frac{19}{25}c-\frac{2}{5}c$; | 4) $2\frac{7}{12}b+3\frac{5}{12}b$.

387. Ańlatpanı ápiwayılastırıń:

1) $\frac{3}{14}a+\frac{15}{28}a-\frac{11}{35}a$; 2) $4\frac{5}{6}b-2\frac{4}{9}b+3\frac{1}{2}b$.

388. ? Barlıq gorizantal hám vertikal qatarlarda qalǵan sanlardıń qosındısı teń bolıwı ushın qaysı úsh sandı óshiriw kerek (26-súwret)?

26

7	8	3	5
2	9	4	7
3	4	5	6
6	2	3	4

389. 52 * 2* sanı 36 ǵa bólinetuǵınlıǵı belgili. Usı sannıń júzlikler hám birlikler tańbasındaǵı cifrların tabıń.

390. Ámellerdi orınlań:

1) $\left(3\frac{1}{4}+2\frac{1}{2}+\frac{5}{8}\right)\cdot 6$; 2) $\left(6\frac{5}{12}-\frac{2}{3}+\frac{1}{12}\right)\cdot\frac{3}{4}$.

391. Tórt sannıń qosındısı 210 ǵa teń. Birinshi san sol qosındınıń $\frac{2}{5}$ bólegin, ekinshi san birinshi sannıń $\frac{1}{4}$ bólegin, úshinshi san bolsa qalǵan eki sannıń qosındısınıń $\frac{3}{5}$ bólegin quraydı. Usı sanlardı tabıń.

392. $2\frac{5}{8}$ hám $3\frac{9}{16}$ sanları qosındısınıń $\frac{1}{11}$ bólegin tabıń.

393. $7\frac{7}{9}$ hám $4\frac{11}{18}$ sanları ayırmasınıń $\frac{1}{19}$ bólegin tabıń.

394. Ańlatpanı ápiwayılastırıń hám berilgen a ushın onıń máni-sin tabıń:

$$\frac{3}{7}a+\frac{4}{9}a-\frac{50}{63}a,\ \text{bunda}\ a=63;\ 12\frac{3}{5};\ 1\frac{4}{5};\ 21.$$

395.

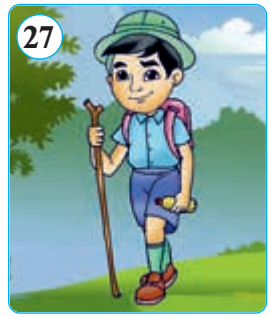

«Jas tábiyatshı» dógeregi aǵzası Anvar tábiyattı úyreniw maqsetinde sayaxatqa shıqtı. Ol joldıń $\frac{5}{14}$ bólegin ótkennen keyin esaplasa, qalǵan jol ótilgeninen 12 km kóp eken. Anvar jáne qansha jol júriwi kerek (27-súwret)?

396. Esaplawdı tekseriń:

1) $32\cdot 2\frac{1}{8}=32\cdot 2+32:8=64+4=68$;

2) $78\cdot\frac{12}{13}=78-78:13=78-6=72$.

Ózińiz de usıǵan uqsas mısallardan 4 — 5 in dúziń.

397. Sayaxatshı úsh kúnde d km jol júrdi. 1-kúni ol joldıń 40% in, 2-kún bolsa joldıń $\frac{1}{3}$ bólegin ótti. Ol 3-kúni qansha jol júrgen?

398. Qosıw hám alıw ámelleri qásiyetlerinen paydalanıp esaplań:

1) $\frac{15}{29}+\left(\frac{14}{29}-\frac{2}{3}\right)$;

2) $\left(1\frac{7}{25}+\frac{8}{9}\right)-\frac{7}{25}$.

399.

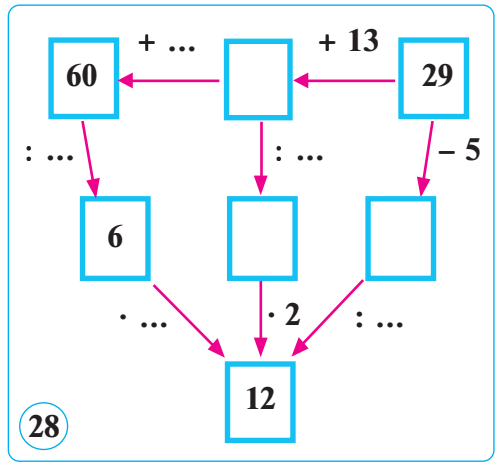

«*Labirint*» oyını. Labirint-tegi bos orınlardı sanlar menen toltırıń (28-súwret).

400. Avtomobil 234 km joldı basıp ótti. Basıp ótilgen joldıń gorizontal (tegis) bólegi onıń $\frac{7}{9}$ bólegin, kóteriliw bólegi $\frac{2}{13}$ bólegin quraydı. Qalǵan bólegi bolsa qıyalıqtan ibarat bolǵan. Qıya jol neshe kilometrge teń?

401. Tuwrımúyeshliktiń eni $2\frac{5}{8}$ dm ge teń. Uzınlıǵı bolsa eninen 2,1 dm uzın. Onıń perimetrin eki usıl menen esaplań.

402. Ańlatpanıń mánisin tabıń:

1) $\left(4\frac{7}{15}-2\frac{3}{5}\right)\cdot 15$; 2) $\left(1\frac{11}{17}+2\frac{15}{34}\right)\cdot 34$.

403. Juldızsha $(*)$nıń ornına qanday sanlardı qoyıw múmkin:

1) $\frac{1}{4}\cdot\frac{1}{*}=\frac{*}{12}$; 2) $\frac{2}{*}\cdot\frac{*}{7}=\frac{8}{21}$; 3) $\frac{*}{8}\cdot\frac{3}{5}=\frac{3}{*}$; 4) $\frac{1}{*}\cdot\frac{1}{*}=\frac{*}{18}$?

404. Ańlatpanı ápiwayılastırıń hám onıń san mánisin tabıń:

$1\frac{5}{6}a+2\frac{1}{4}a$, bunda $a=\frac{6}{11}$; $\frac{4}{9}$; 6; 4; 12.

405. Esaplań hám nátiyjege keri sandı tabıń:

1) $3\frac{5}{8}\cdot 0,48+3,625\cdot 0,52$; 2) $17\frac{8}{15}\cdot 3,8-7\frac{8}{15}\cdot 3,8$.

406. Qolaylı usıl menen esaplań:

1) $2\frac{5}{13}\cdot 14\frac{61}{72}-1\frac{61}{72}\cdot 2\frac{5}{13}$; 2) $7\frac{3}{11}\cdot 4\frac{3}{5}+2\frac{8}{11}\cdot 4\frac{3}{5}$.

407. Ańlatpanı ápiwayılastırıń hám berilgen x ushın onıń mánisin tabıń:

$2\frac{11}{15}x+1\frac{3}{5}x-\frac{14}{15}x$, bunda $x=5$; $\frac{5}{17}$; $2\frac{1}{17}$; 4,5.

408. Beruniy kóshesinde a km uzınlıqtaǵı jol qayta isleniwi kerek. 1-kúni jumısshılar joldıń $\frac{4}{15}$ bólegin, 2-kúni bolsa $\frac{2}{5}$ bólegin qayta isledi. Jáne neshe kilometr jol qayta isleniwi kerek?

409. Tuwrımúyeshliktiń uzınlıǵı $5\frac{3}{8}$ dm, al eni bolsa onnan 1,8 dm qısqa. Usı tuwrımúyeshliktiń perimetrin tabıń.

49 – 50 Óz ara keri sanlar

Alım, ornıńdı bólimge bosat!
Bólimniń ornın alım aladı.
Sonda berilgen bólshek
Keri bolıp qaladı!

$\frac{k}{n} \rightleftarrows \frac{n}{k}$

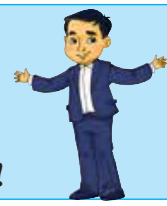

Biz óz ara kerimiz!

$\frac{3}{5}$ bólshektiń alımı hám bóliminiń ornınların almastırıwdan payda bolǵan san $\frac{5}{3}$ bólshek boladı. $\frac{5}{3}$ bólshegi $\frac{3}{5}$ bólshegine *keri bólshek* delinedi. Ulıwma, $\frac{n}{k}$ bólshegi $\frac{k}{n}$ bólshegine ***keri bólshek*** delinedi, bunda k hám n — natural sanlar.

Eger óz ara keri bolǵan eki bólshekti kóbeytsek, tómendegi nátiyjege iye bolamız: $\frac{k}{n} \cdot \frac{n}{k} = \frac{k \cdot n}{n \cdot k} = 1$.

Óz ara keri bólsheklerdiń kóbeymesi birge teń.

Kóbeymesi 1 ge teń bolǵan eki san **óz ara keri sanlar** dep ataladı.

Mısalı, 1,25 penen 0,8 — óz ara keri sanlar. Olardı ápiwayı bólshek kórinisinde jazıp alamız: $1,25 = \frac{5}{4}$; $0,8 = \frac{4}{5}$. Bul bólshekler óz ara keri bólshek esaplanadı, sebebi $\frac{5}{4} \cdot \frac{4}{5} = 1$.

1-mısal. $3\frac{1}{8}$ sanına keri sandı tabamız. Berilgen sanǵa keri sandı x dep alayıq. Ol jaǵdayda $3\frac{1}{8} \cdot x = 1$, $\frac{25}{8} \cdot x = 1$; $x = \frac{8}{25}$.

Tekseriw. $3\frac{1}{8} \cdot \frac{8}{25} = \frac{25}{8} \cdot \frac{8}{25} = 1$. Juwabı: $\frac{8}{25}$.

2-mısal. 0,85 ke keri sandı tabamız: $0,85 = \frac{{}^{17}\cancel{85}}{\cancel{100}_{20}} = \frac{17}{20}$. Ápiwayı bólshekke keri sandı tabıw ushın onıń alımı hám bóliminiń ornın ózgertiw jetkilikli. Demek, $\frac{17}{20}$ bólshegine keri san $\frac{20}{17} = 1\frac{3}{17}$ boladı.

Tekseriw: $\frac{17}{20}\cdot\frac{20}{17}=1$. Juwabı: $1\frac{3}{17}$.

«Óz ara keri sanlar» túsiniginen bólsheklerdi salıstırıwda paydalanıw múmkin. Bunda tómendegi ápiwayı qaǵıydaǵa ámel etiledi.

Eger $a > b$ bolsa, onda $\frac{1}{a} < \frac{1}{b}$ boladı. a hám b — natural, bólshek sanlar bolıwı múmkin.

3-mısal. $5<7$, biraq bul sanlardıń kerileri ushın $\frac{1}{5} > \frac{1}{7}$ teńsizligi orınlı, yaǵnıy «<» belgi keri sanlar ushın «>» belgige almasadı.

4-mısal. $\frac{2}{3} > \frac{3}{5}$ ekeni belgili: $\frac{10}{15} > \frac{9}{15}$. $\frac{2}{3}$ bólshegine keri bólshek $\frac{3}{2}$; $\frac{3}{5}$ ke keri bólshek bolsa $\frac{5}{3}$. Olardıń arasında $\frac{3}{2} < \frac{5}{3}$ qatnas bar.

Haqıyqattan da, $\frac{9}{6} < \frac{10}{6}$ («>» belgi «<» ge almasadı).

5-mısal. $\frac{2067}{2069}$ hám $\frac{2071}{2073}$ bólsheklerin salıstırıń.

Hárbir bólshektiń kerisin tabamız:

$$\frac{2069}{2067}=1\frac{2}{2067}; \qquad \frac{2073}{2071}=1\frac{2}{2071}.$$

Alımları birdey bólsheklerdi salıstırıw qaǵıydası boyınsha:

$$\frac{2}{2067} > \frac{2}{2071}, \text{ yaǵnıy } \frac{2069}{2067} > \frac{2073}{2071}.$$

Keri bólshekler arasında «>» belgisi bar, demek, bólsheklerdiń ózleriniń arasında «<» belgisi bolıwı kerek:

$$\frac{2067}{2069} < \frac{2071}{2073}.$$

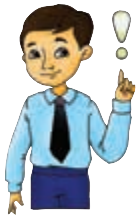

✓ *Ápiwayı bólshekke keri bólshekti tabıw ushın bólshektiń alımı menen bóliminiń ornın almastırıw kerek.*

✓ *Natural sanǵa keri san — bul alımı 1, bólimi bolsa berilgen natural sannan ibarat bólshek esaplanadı.*

✓ *Nolge keri san joq, sebebi nolge bóliw múmkin emes!*

410. 1) Qanday sanlar óz ara keri bolǵan sanlar delinedi?
2) Hárqanday natural sanǵa keri san bar ma? 0 ge keri san bar ma?
3) Aralas sanǵa keri san qalay tabıladı?
4) Óz ara keri sanlar kóbeymesi nege teń? Kóbeymesi birge teń bolǵan sanlar qanday sanlar dep ataladı?

411. (*Awızeki.*) 1) $\frac{5}{8}$; 2) $\frac{10}{3}$; 3) $\frac{5}{5}$ sanlarına keri sandı aytıń.

412. 10; 0,25; 2,1; $\frac{3}{14}$; $5\frac{1}{5}$; $\frac{1}{25}$ sanlarına keri sandı aytıń.

413. Tómendegi sanlar óz ara keri me:

1) $\frac{7}{16}$ hám $2\frac{2}{7}$; | 2) 0,3 hám 3; | 3) $6\frac{1}{4}$ hám $\frac{4}{25}$; | 4) $1\frac{1}{3}$ hám 0,9?

414. 1) $\frac{3}{4}$ hám $\frac{1}{4}$ sanlarınıń qosındısı; 2) $2\frac{3}{4}$ hám $1\frac{3}{10}$ sanlarınıń ayırması; 3) $\frac{5}{17}$ hám $\frac{2}{5}$ sanlarınıń kóbeymesine keri sandı tabıń.

415. Óz ara keri $1\frac{3}{4}$ hám $\frac{4}{7}$ sanlarına: 1) $\frac{5}{6}$ ti qosıw; 2) $\frac{1}{5}$ di alıw nátiyjesinde payda bolǵan sanlar óz ara keri sanlar bola ma?

416. Óz ara keri 1,6 hám 0,625 sanların: 1) 2 ge bóliw; 2) 3 ke kóbeytiw nátiyjesinde payda bolǵan sanlar óz ara keri bola ma?

417. Berilgen sanǵa keri san anıqlamasınan paydalanıp, teńlemelerdi sheshiń:

1) $\frac{7}{8}\cdot x=1$; | 2) $x\cdot 1\frac{3}{20}=1$; | 3) $5\frac{1}{2}\cdot x=1$; | 4) $0{,}3\cdot x=1$.

418. Óz ara keri sanlardı kóbeytiwdiń qásiyetinen paydalanıp, ańlatpanıń mánisin tabıń:

1) $\left(\frac{17}{69}\cdot\frac{4}{9}\right)\cdot\frac{9}{4}$; 2) $3\frac{1}{3}\cdot\left(14\frac{5}{13}\cdot\frac{3}{10}\right)$; 3) $\frac{4}{7}\cdot\left(2\frac{1}{3}\cdot\frac{5}{8}\right)\cdot 1\frac{3}{5}$.

419. Ámellerdi orınlań hám nátiyjege keri sandı tabıń:

1) $9\frac{1}{9}\cdot\frac{3}{41}+14\frac{2}{3}\cdot 2\frac{1}{4}$; 2) $4\frac{1}{2}\cdot 3\frac{1}{3}-10\frac{2}{7}\cdot\frac{7}{9}$.

420. Qısqarmaytuǵın bólshekke keri bólshek te qısqarmaytuǵın bólshek bola ma? Mısallar keltiriń.

421. Óz ara keri sanlardıń biri k ǵa kóbeytildi. Ekinshi sandı neshege kóbeytsek (yaki bólsek), nátiyjeler óz ara keri sanlar boladı? Mısallar menen túsindiriń.

422.

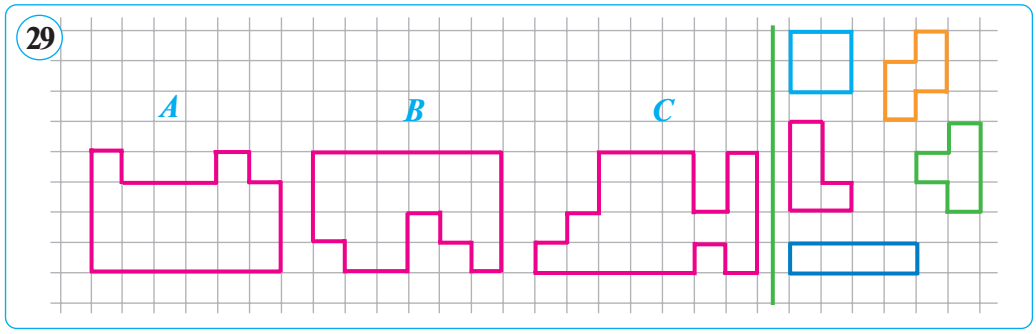

29- súwrettegi A, B hám C figuralardı olardıń oń tárepinde jaylasqan bes tórt ketekli figuralardan dúziń. Sheshimdi dápterińizge sızıp alıń hám figuralardı reńli qálem menen boyań.

423. Ańlatpanıń mánisin tabıń: $\frac{9}{13}\cdot\frac{8}{11}\cdot\frac{11}{8}$.

Sheshiliwi. $\frac{9}{13}\cdot\frac{8}{11}\cdot\frac{11}{8}=\frac{9}{13}\cdot\left(\frac{8}{11}\cdot\frac{11}{8}\right)=\frac{9}{13}\cdot 1=\frac{9}{13}$.

Juwabı: $\frac{9}{13}$.

Bul mısaldan sonday juwmaqqa kelemiz:

eger k sanı dáslep b sanına kóbeytilse, soń b nıń kerisine kóbeytilse, nátiyjede jáne k sanınıń ózin payda etemiz.

Usı qaǵıyda boyınsha esaplań:

1) $2\frac{1}{4}\cdot\frac{16}{17}\cdot\frac{17}{16}$; 2) $\frac{3}{11}\cdot 2{,}8\cdot\frac{5}{14}$; 3) $\frac{8}{9}\cdot\frac{9}{8}\cdot 3{,}7$.

424. Ańlatpanıń mánisin tabıń:

1) $4\frac{87}{91}\cdot\frac{15}{19}\cdot\frac{19}{15}$; 2) $1\frac{4}{5}\cdot 3{,}14\cdot\frac{5}{9}$; 3) $0{,}75\cdot 1{,}4\cdot 1\frac{1}{3}$.

425. Berilgen sanǵa keri sandı jazıń:

1) $\frac{5}{8}$, $\frac{4}{19}$, $\frac{14}{37}$; 2) $1\frac{2}{7}$, $10\frac{1}{3}$, $5\frac{3}{4}$; 3) 0,7; 0,95; 1,01.

426. Tómendegi sanlar óz ara keri bola ma:

1) $\frac{9}{13}$ hám $1\frac{4}{9}$; 2) 1,25 hám 0,8; 3) 14 hám $\frac{2}{11}$; 4) 2,5 hám 4?

427. Sayaxatshılar eki kúnde 26 km joldı basıp ótiwi kerek. Olar birinshi kúni barlıq joldıń $\frac{7}{13}$ bólegin basıp ótti. Olar ekinshi kúni qansha joldı basıp ótiwi kerek?

428. Eger $x = 1;\ 5;\ \frac{1}{3};\ 2{,}5;\ 3\frac{1}{3};\ 4{,}5$ bolsa, $1\frac{4}{5} \cdot x$ aǵlatpasınıń eń úlken hám eń kishi mánisleri arasındaǵı parıqtı tabıń.

429. 15 tiń 0,8 bólegi menen 16 nıń $\frac{3}{4}$ bólegin salıstırıń.

430. 2017 ni 13 2 cifrı hám arifmetikalıq ámeller járdeminde payda etiń.

431. Bólsheklerden qaysı biri úlken: $\frac{201\,620\,163}{201\,620\,167}$ yaki $\frac{201\,720\,173}{201\,720\,177}$?

432. Ámellerdi orınlań hám nátiyjege keri sandı tabıń:

1) $2{,}5 + \frac{1}{3}$; | 2) $4\frac{3}{8} - 2{,}8$; | 3) $4\frac{1}{2} + 2\frac{2}{3}$; | 4) $6{,}29 - 2{,}04$.

433. Óz ara keri sanlardıń tárıypinen paydalanıp, teńlemelerdi sheshiń:

1) $1{,}25 \cdot x = 1$; 2) $3\frac{1}{7} \cdot x = 1$; 3) $2\frac{3}{15} \cdot x = 1$.

434. Teńlemeni sheshiń:

1) $\left(1\frac{5}{8} + \frac{19}{24} - 1\frac{1}{12}\right) \cdot x = 1$; 2) $\left(2\frac{23}{28} + 1\frac{5}{7} - 1\frac{13}{14}\right) \cdot x = 1$.

435. Berilgen sanlarǵa keri sanlardı tabıń:

$2\frac{7}{34}$, $1\frac{11}{45}$, 2,8; 1,05; 6,25; $4\frac{4}{21}$, $5\frac{19}{25}$.

436. $2\frac{4}{5}$ hám 1,2 sanlarınıń: qosındısına, ayırmasına hám kóbeymesine keri bolǵan sanlardı jazıń.

437. Teńlemeni sheshiń:

1) $\frac{7}{8}x + \frac{3}{4}x - 7 = 6$; 2) $2\frac{6}{7}x - 1\frac{6}{7}x - 8 = 7$.

438. Esaplań hám nátiyjege keri sandı tabıń:

1) $3\frac{5}{8} \cdot 0{,}48 + 3{,}625 \cdot 0{,}52$; 2) $17\frac{8}{15} \cdot 3{,}8 - 7\frac{8}{15} \cdot 3{,}8$.

439. Aǵlatpanıń mánisin tabıń: 1) $\frac{11}{14} \cdot 1\frac{1}{7} \cdot \frac{14}{11}$; | 2) $3\frac{1}{7} \cdot 4{,}8 \cdot \frac{7}{22}$.

440. Teńlemeni sheshiń: 1) $3\frac{1}{4} \cdot \frac{4}{13} \cdot 2{,}5 \cdot x = 1$; | 2) $\frac{9}{7}x - \frac{2}{7}x = 7$.

51–53 Ápiwayı bólsheklerdi bóliw

Bólsheklerdi bóliw túsinigine alıp keliwshi bir máseleni qaraymız.

Másele. Tuwrımúyeshliktiń maydanı $\frac{3}{4}$ m² qa, eni bolsa $\frac{5}{8}$ m ge teń. Usı tuwrımúyeshliktiń uzınlığın tabıń.

Sheshiliwi. Tuwrımúyeshliktiń uzınlığın x dep alamız. Onda máseleniń mazmunına sáykes $\frac{5}{8}\cdot x=\frac{3}{4}$ (1) teńlemesin dúze alamız.

Bólsheklerdi bóliw ushın da pútin (natural) sanlardı bóliw anıqlaması saqlanadı.

Sonıń ushın (1) teńlemeden $x=\frac{3}{4}:\frac{5}{8}$ (2) ni payda etemiz. Endi ápiwayı bólsheklerdi bóliw qaǵıydasın keltirip shıǵaramız.

(1) teńlemeniń eki bólegin x tiń aldında turǵan $\frac{5}{8}$ bólshegine keri bolǵan $\frac{8}{5}$ bólshegine kóbeytemiz: $\frac{5}{8}\cdot x\cdot\frac{8}{5}=\frac{3}{4}\cdot\frac{8}{5}$.

Bul teńliktiń shep táreptegi bólegine kóbeytiw nızamlılıqların qollanıp, tabamız: $\left(\frac{5}{8}\cdot\frac{8}{5}\right)\cdot x=\frac{3}{4}\cdot\frac{8}{5}$, biraq $\frac{5}{8}\cdot\frac{8}{5}=1$, demek, $x=\frac{3}{4}\cdot\frac{8}{5}$, yaki $x=\frac{3}{{}_1\cancel{4}}\cdot\frac{\cancel{8}^2}{5}=\frac{6}{5}=1\frac{1}{5}$ (m).

Tekseriw. $\frac{5}{8}\cdot 1\frac{1}{5}=\frac{5}{8}\cdot\frac{6}{5}=\frac{{}^1\cancel{5}\cdot\cancel{6}^3}{{}_4\cancel{8}\cdot\cancel{5}_1}=\frac{3}{4}$.

(1) teńlemeniń oń tárepi de $\frac{3}{4}$ ke teń. Solay etip, durıs teńlikke iye boldıq: $\frac{3}{4}=\frac{3}{4}$.

Juwabı: tuwrımúyeshliktiń uzınlığı $1\frac{1}{5}$ m.

Demek, ápiwayı bólsheklerdi bóliw qaǵıydasın tómendegidey ańlatıw múmkin.

Bólshekti bólshekke bóliw ushın bóliniwshini bóliwshiniń kerisine kóbeytiw kerek:

$$\frac{k}{n}:\frac{p}{q}=\underline{\frac{k}{n}\cdot\frac{q}{p}}=\frac{k\cdot q}{n\cdot p},$$ bunda k, n, p, q — natural sanlar.

1-mısal. $\frac{6}{7}:\frac{9}{10}=\frac{{}^{2}\cancel{6}\cdot 10}{7\cdot \cancel{9}_{3}}=\frac{20}{21}$.

Eger bóliniwshi yaki bóliwshi pútin san bolsa, onı bólimi 1 bolǵan bólshek kórinisinde ańlatamız.

2-mısal. $15:\frac{3}{4}=\frac{15}{1}:\frac{3}{4}=\frac{{}^{5}\cancel{15}\cdot 4}{1\cdot \cancel{3}_{1}}=\frac{20}{1}=21$.

3-mısal. $\frac{8}{13}:2=\frac{8}{13}:\frac{2}{1}=\frac{{}^{4}\cancel{8}\cdot 1}{13\cdot \cancel{2}_{1}}=\frac{4}{13}$.

Biraq, sońǵı mısalda alımın pútin sanǵa bóliw qolaylı:

$$\frac{8}{13}:2=\frac{8:2}{13}=\frac{4}{13}.$$

Eger berilgen sanlar ishinde aralas san bolsa, olardı nadurıs bólshekke aylandırıw hám tek sonnan keyin bóliwdi orınlaw kerek.

4-mısal. $3\frac{3}{4}:2\frac{1}{8}=\frac{15}{4}:\frac{17}{8}=\frac{15\cdot \cancel{8}^{2}}{{}_{1}\cancel{4}\cdot 17}=\frac{30}{17}=1\frac{13}{17}$.

Eger berilgen sanlar ishinde onlıq bólshek bolsa, bóliwdi orınlawdan aldın onı ápiwayı bólshekke aylandırıw hám tek ǵana sonnan keyin bóliwdi orınlaw kerek.

5-mısal. $2\frac{1}{4}:0,9=\frac{9}{4}:\frac{9}{10}=\frac{{}^{1}\cancel{9}\cdot \cancel{10}^{5}}{{}_{2}\cancel{4}\cdot \cancel{9}_{1}}=\frac{5}{2}=2,5$.

6-mısal. $1,2:\frac{3}{7}=\frac{6}{5}:\frac{3}{7}=\frac{{}^{2}\cancel{6}\cdot 7}{5\cdot \cancel{3}_{1}}=\frac{14}{5}=2,8$.

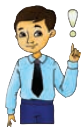

✓ *Nolge bóliw múmkin emes!*

✓ *Nolden basqa hárqanday san ushın bóliw orınlanadı.*

441. 1) Bólshekti bólshekke bóliw qalay orınlanadı?
2) Bólshekti natural sanǵa bóliw qalay orınlanadı?
3) Aralas sanlardı bóliw qalay orınlanadı?

Bóliwdi orınlań (**442 — 447**):

442. 1) $\frac{2}{5}:\frac{3}{7}$; 2) $\frac{1}{8}:\frac{1}{4}$; 3) $\frac{1}{2}:\frac{4}{5}$; 4) $\frac{5}{8}:\frac{3}{4}$; 5) $\frac{7}{9}:\frac{4}{18}$.

443. 1) $6:\frac{1}{4}$; 2) $5:\frac{5}{6}$; 3) $10:\frac{5}{9}$; 4) $\frac{13}{16}:26$; 5) $\frac{6}{7}:3$.

444. (*Awızeki.*) 1) $1:\frac{1}{5}$; 2) $1:\frac{7}{10}$; 3) $1:\frac{8}{9}$; 4) $1:\frac{9}{10}$; 5) $1:\frac{3}{4}$.

445. 1) $3\frac{1}{2}:2\frac{1}{3}$; 2) $2\frac{5}{8}:1\frac{3}{4}$; 3) $5\frac{1}{9}:7\frac{2}{3}$; 4) $10\frac{4}{5}:5\frac{2}{5}$.

446. 1) $\frac{5}{6}:1\frac{2}{3}$; 2) $3\frac{1}{7}:\frac{4}{7}$; 3) $\frac{15}{38}:1\frac{1}{19}$; 4) $7\frac{1}{2}:\frac{3}{4}$.

447. 1) $\frac{5}{7}\cdot\frac{7}{12}:\frac{5}{16}$; 2) $\frac{9}{10}:\frac{5}{11}\cdot\frac{50}{21}$; 3) $\frac{2}{9}\cdot\frac{3}{7}:\frac{5}{21}$; 4) $\frac{7}{25}:\frac{3}{10}\cdot\frac{5}{6}$.

448. Maydanı $2\frac{2}{5}$ m² qa teń bolǵan taxtanı maydanı 0,3 m² qa teń bolǵan neshe bólekke bóliw múmkin?

449. 1) Tuwrımúyeshliktiń maydanı $62\frac{9}{10}$ dm², uzınlıǵı bolsa $8\frac{1}{2}$ dm. Usı tuwrımúyeshliktiń perimetrin tabıń.

2) Tuwrımúyeshliktiń maydanı 52 sm², biyikligi bolsa $6\frac{1}{2}$ sm. Usı tuwrımúyeshliktiń perimetrin tabıń.

450. Kesteni toltırıń:

a	$\frac{7}{9}$	$1\frac{3}{5}$		5	$1\frac{24}{25}$	$8\frac{1}{3}$	$\frac{7}{10}$	
b	$\frac{3}{7}$		$\frac{5}{14}$		$1\frac{2}{3}$			$5\frac{1}{3}$
$a\cdot b$			1	10		1	$3\frac{1}{3}$	
$a:b$		$2\frac{1}{2}$						8

451. Ámellerdi orınlań:

1) $\left(12:3\frac{3}{5}+\frac{2}{3}\right)\cdot\frac{2}{3}$; 2) $\left(\frac{19}{21}:1\frac{1}{21}\right):\left(\frac{38}{41}:\frac{2}{41}\right)$.

452. Soraw belgisiniń ornına sáykes sanlardı qoyıń (30-súwret):

30

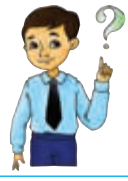

$5\frac{3}{4} \xrightarrow{-1\frac{7}{12}} ? \xrightarrow{:4\frac{1}{6}} ? \xrightarrow{\cdot 9\frac{3}{7}} ? \xrightarrow{-2\frac{1}{14}} ?$

453. Poezd 3 saat 45 minutta 225 km aralıqtı ótti. Ol 1 saatta neshe kilometr aralıqtı basıp ótedi?

454. Poezd: 1) $\frac{2}{3}$ saatta $40\frac{1}{2}$ km; 2) $\frac{1}{2}$ saatta 25 km aralıqtı basıp ótedi. Poezddıń tezligi saatına neshe kilometr?

455.

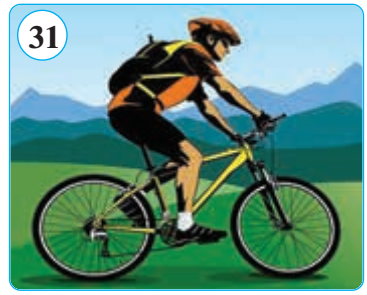

Velosipedshiniń tezligi saatına $11\frac{2}{5}$ km (31-súwret). Ol 19 km di neshe saatta basıp ótedi? 38 km aralıqtı-she?

456. *a*, *b* hám *c* háriplerinıń ornına sonday cifrlardı qoyıń, nátiyjede durıs teńlik payda bolsın (barlıq jaǵdaylardı qarań):

1) $aaaa + aaaa = baaac$;

2) $aaa + bbb = ccc$.

Bóliwdi orınlań (**457–460**):

457. 1) $\frac{5}{8} : \frac{3}{4}$; 2) $\frac{4}{7} : \frac{5}{14}$; 3) $\frac{2}{3} : \frac{4}{9}$; 4) $\frac{14}{15} : \frac{2}{5}$.

458. 1) $7 : \frac{1}{7}$; 2) $6 : \frac{3}{5}$; 3) $1 : \frac{2}{7}$; 4) $1 : \frac{24}{25}$.

459. 1) $\frac{5}{7} : 10$; 2) $\frac{3}{5} : 3$; 3) $\frac{8}{11} : 6$; 4) $\frac{12}{35} : 12$.

460. 1) $4\frac{1}{2} : 2\frac{1}{4}$; 2) $2\frac{4}{5} : 1\frac{2}{5}$; 3) $\frac{7}{9} : 2\frac{1}{3}$; 4) $8\frac{1}{2} : \frac{19}{20}$.

461. 1) Tuwrımúyeshliktiń maydanı $31\frac{9}{20}$ dm^2 qa, ultanı bolsa $4\frac{1}{4}$ dm ge teń. Usı tuwrımúyeshliktiń perimetrin tabıń.

462. Poezd 2 saat 15 minutta 135 km aralıqtı basıp ótti. Ol 1 saatta neshe kilometr jol basqan?

463. Teńlemeni sheshiń:

1) $\frac{3}{5}x + \frac{2}{15}x = 10$; 2) $\left(\frac{2}{3} + \frac{5}{7}x\right) \cdot 21 = 29$; 3) $4\frac{1}{3}x - 2\frac{2}{3}x = 5$.

464. Ańlatpanıń mánisin tabıń:

$3\frac{4}{27} : a$, bunda $a = 1$; $\frac{5}{27}$; $1\frac{8}{9}$; $\frac{17}{27}$; 2; 5; 17; 0,17.

54 Bólegi (úlesi) boyınsha sannıń ózin tabıw

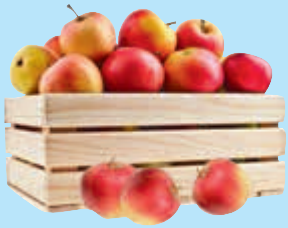

Yashiktegi almalardıń sherek bólimi 10 kg.

Barlıq almalar neshe kilogramm?

Ayırım jaǵdaylarda sannıń bir bólegi berilgen bolıp, sol bólegi boyınsha sannıń ózin tabıw talap etiledi. Bunday máseleler bóliw menen sheshiledi.

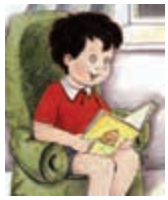

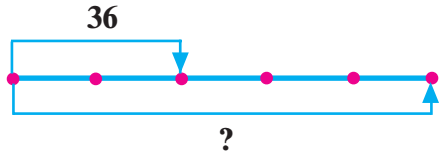

Másele. Abdirashid kitaptıń 36 betin oqıdı, bul bolsa kitaptıń $\frac{2}{5}$ bólegin quraydı (32-súwret). Usı kitap neshe betli?

32

Sheshiliwi. Máseleden kitaptıń $\frac{2}{5}$ bólegi 36 ǵa teńligi belgili. Ol jaǵdayda kitap betleriniń $\frac{1}{5}$ bólegin tabıwımız múmkin. Bul 36 ǵa qaraǵanda 2 ese kem, yaǵnıy $36:2=18$ ge teń boladı. Kitaptıń ulıwma betleri $\frac{5}{5}$ ti quraydı, yaǵnıy $\frac{1}{5}$ ge qaraǵanda 5 ese kóp boladı. Demek, kitaptıń ulıwma betleri $18\cdot 5=90$ ǵa teń. Solay etip, bul kitap 90 betli ekenin anıqladıq.

Usı nátiyjege tek ǵana bir ámel — bólshekke bóliw ámeli arqalı da keliwimiz múmkin. Haqıyqattan da,

$$36:\frac{2}{5}={}^{18}\cancel{36}\cdot\frac{5}{\cancel{2}_{1}}=90 \quad \text{(bet)}.$$

Juwabı: kitap 90 betli.

Bul máselede berilgen bólshekke qarap sannıń ózin taptıq.

Berilgen bólegine qarap sannıń ózin tabıw ushın sandı onıń bólegin (úlesti) bildiriwshi bólshekke bóliw kerek.

Biraq ápiwayı jaǵdaylarda, tiykarınan, awızeki esaplawlarda bunday máselelerdi eki ámel menen sheshiw maqsetke muwapıq. Dáslep berilgen sandı bólshektiń alımına bólip, berilgen sannıń bir úlesin tabamız. Soń payda bolǵan sandı bólshektiń bólimine kóbeytemiz. Eki ámeldiń nátiyjesi izlenip atırǵan san boladı.

Mısal. $\frac{3}{4}$ bólegi 18 ge teń bolǵan sandı tabıń.

Dáslep izlenip atırǵan sannıń $\frac{1}{4}$ bólegin tabamız: $18 : 3 = 6$.

Demek, izlenip atırǵan san $6 \cdot 4 = 24$ ke teń.

Juwabı: 24.

465. 1) Berilgen bólegi boyınsha sannıń ózi qalay tabıladı?

? 2) Sannıń berilgen bólegi qalay tabıladı? Bunda qaysı ámellerden paydalanıladı? Mısallar menen túsindiriń.

466. 1) $\frac{1}{2}$ bólegi 50 ge; 2) $\frac{1}{4}$ bólegi 100 ge; 3) 0,6 bólegi 12 ge; 4) 0,8 bólegi 2,4 ke teń bolǵan sandı awızeki tabıń.

467. 1) $\frac{5}{7}$ bólegi 35 ke; 2) 0,25 bólegi 16 ǵa; 3) $1\frac{3}{5}$ bólegi 0,8 ge; 4) $\frac{7}{8}$ bólegi $2\frac{3}{4}$ ke teń bolǵan sandı tabıń.

468. Tuwrımúyeshliktiń uzınlıǵı $8\frac{2}{3}$ sm, eni bolsa uzınlıǵınıń $\frac{3}{13}$ bólegine teń. Tuwrımúyeshliktiń maydanı neshege teń?

469. Tuwrımúyeshlik formasındaǵı baǵdıń $\frac{2}{3}$ bólegine alma, qalǵan bólegine bolsa almurt egildi. Almalar 900 m^2 jerge egilgen bolsa, almurt qansha jerge egilgen?

470. «Altın dán» fermer xojalıǵı 480 ga jerdegi biydaydı orıp aldı. Bul bolsa pútkil jer maydanınıń $\frac{3}{4}$ bólegin quraydı. Fermer xojalıǵınıń maydanı qansha?

471.

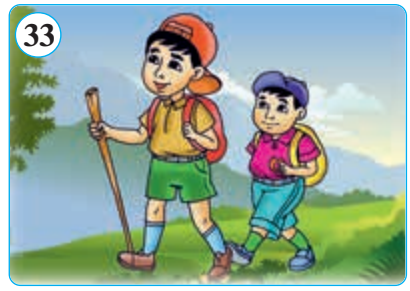

Shohimardon sayı boylap sayaxatqa shıqqan balalar 4 km jol júrdi. Sonda júrilgen jol mánzilge shekemgi bolǵan joldıń $\frac{2}{3}$ bólegine teń ekeni anıqlandı. Balalar ulıwma neshe kilometr jol júriwdi rejelestirgen (33-súwret)?

472. a) Tapsırmanı talqılań. Olardıń parqı nede?

1) 20 nıń $\frac{3}{4}$ bólegin tabıń.

2) $\frac{3}{4}$ bólegi 20 ǵa teń bolǵan sandı tabıń.

b)

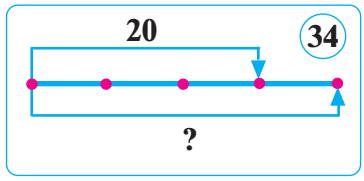

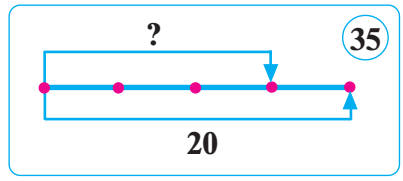

Islam (34-súwret) joqarıdaǵı qaysı máseleni, Aydana (35-súwret) bolsa qaysı máseleni orınlaǵanın sızılmadan paydalanıp túsindiriń.

473. Aygúl apanıń jası 40 ta. Qızınıń jası anasınıń jasınıń $\frac{3}{10}$ bólegin hám kempir apası jasınıń $\frac{6}{31}$ bólegin quraydı. Kempir apasınıń jasın tabıń.

474. 1) $\frac{7}{15}$ bólegi 42 ge; 2) 0,05 bólegi 1,6 ǵa; 3) $\frac{3}{5}$ bólegi 1,8 ge teń bolǵan sandı tabıń.

475. Jolawshı 3 saatta 14 km aralıqtı basıp ótti. Ol sonday tezlik penen 5 saatta qansha aralıqtı basıp ótedi?

476. *AB* kesindi uzınlıǵınıń: 1) $\frac{5}{9}$ bólegi 15 sm ge; 2) $\frac{2}{3}$ bólegi 5 dm ge teń. *AB* kesindisiniń uzınlıǵın tabıń.

477. Tuwrımúyeshliktiń uzınlıǵınıń $\frac{3}{5}$ bólegi 12 sm ge teń. Eni uzınlıǵınıń $\frac{3}{4}$ bólegin quraydı. Usı tuwrımúyeshliktiń perimetrin tabıń.

478.

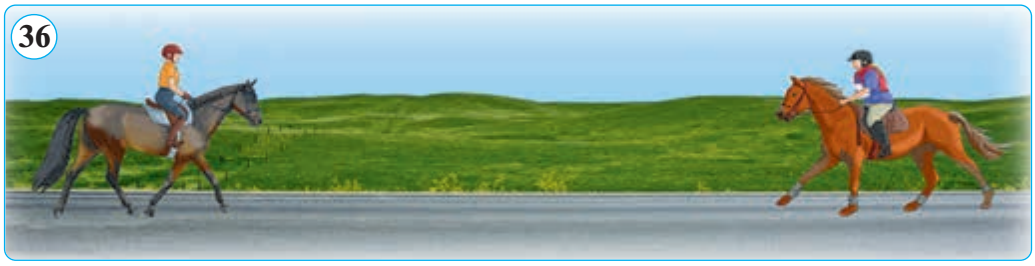

Eki shabandoz bir-birine qarap eki awıldan bir waqıtta jolǵa shıqtı. Birinshi shabandoz $\frac{2}{3}$ saatta 12 km, ekinshisi bolsa $\frac{3}{4}$ saatta 15 km jol basıp ótti. Eger olar $2\frac{1}{2}$ saattan keyin ushırasqan bolsa, awıllar arasındaǵı aralıqtı tabıń (36-súwret).

479. Velosipedshi dáslepki 2 saatta $12\frac{3}{4}$ km/saat tezlik penen, keyingi 3 saatta bolsa $10\frac{2}{5}$ km/saat tezlik penen júrdi. Ol usı aralıqtı 4 saatta basıp ótiwi ushın qanday tezlik penen júriwi kerek?

480. Esaplań:

1) $\left(\left(13-2\frac{2}{3}\cdot 1\frac{1}{4}\cdot\frac{9}{10}\right)\cdot\left(\frac{2}{3}:\frac{4}{9}-0,5\right):3\frac{1}{7}\right):3\frac{2}{11}$;

2) $\left(\left(2\frac{1}{4}\cdot 1\frac{1}{9}\cdot\frac{4}{15}-\frac{1}{3}\right)\cdot\left(9-\frac{6}{7}:\frac{3}{14}\right)+2\frac{1}{3}\right)\cdot 17\frac{1}{4}$.

481. Teńlemeni sheshiń:

1) $2\frac{3}{5}:\left(x+1\frac{3}{14}\right)-1\frac{2}{5}=\frac{1}{3}$; 2) $\left(x-\frac{3}{8}\right)\cdot\frac{8}{35}+2\frac{2}{7}=2\frac{3}{5}$.

482. Jeke isbilermen Rasul ata xojalıǵında biyday egiw ushın 180 ga jer ajıratıldı. Bul bolsa xojalıq egin maydanınıń $\frac{3}{4}$ bólegin quraydı. Xojalıqtıń ulıwma egin maydanı neshe gektar?

483. «Kobalt» jeńil mashinasınıń bakinde 40 *l* benzin bar. Mashina hár 100 km ge $8\frac{1}{8}$ *l* benzin sarplaydı. Baktegi benzin 450 km di basıp ótiw ushın jete me?

484. Teńlik durıs bolıwı ushın 37-súwrettegi bir cifrdı qay jerge ózgertiw kerek?

37 **101 − 102 = 1**

485. Sayaxatshılar 1-kúni belgilengen aralıqtıń $\frac{5}{24}$ bólegin basıp ótti. 2- kúni bolsa 1- kúni ótilgen aralıqtıń 0,8 bólegin basıp ótti. Eger sayaxatshılar 2-kúni 24 km jol basıp ótken bolsa, belgilengen aralıq neshe kilometr?

486. Ámellerdi orınlań hám nátiyjege keri sandı tabıń:

1) $9\frac{1}{6} : \frac{11}{24} - 3\frac{1}{9} \cdot 1\frac{2}{7}$; 2) $2\frac{1}{7} : 1\frac{17}{28} + 4\frac{1}{9} \cdot 2\frac{7}{37}$.

487. Nókis hám Xojeli qalalarınan bir waqıtta bir-birine qarap eki velosipedshi jolǵa shıqtı. 38-súwretke qarap qalalar arasındaǵı aralıqtı tabıń.

38

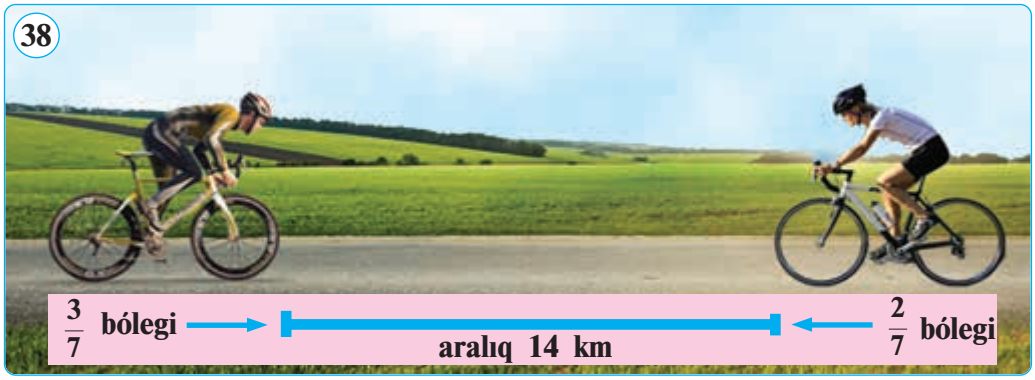

488.

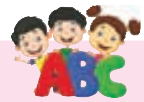

Baǵdan úzip alınǵan júzimler 3 sebetke salındı. 1- sebetke barlıq júzimniń $\frac{1}{3}$ bólegi, ekinshisine $\frac{2}{5}$ bólegi, úshinshisine bolsa qalǵan 20 kg júzim salındı. Baǵdan barlığı bolıp neshe kilogramm júzim úzip alınǵan?

Inglis tilin úyrenemiz!

kóbeytiw — multiplication
kóbeytiwshi — multiplier
bólistiriw nızamı — distributive law
gruppalaw nızamı — associative law
orın almastırıw nızamı — commutative law
óz ara keri sanlar — reciprocal numbers

TEST 4 Ózińizdi sınap kóriń!

1. Sandı bólshekke kóbeytiń: $48 \cdot \frac{7}{12}$.

A) 28; B) 47; D) 84; E) 35.

2. Bólshekti sanǵa kóbeytiń: $\frac{13}{17} \cdot 85$.

A) 52; B) 65; D) 78; E) 55.

3. Esaplań: $\frac{32}{49} \cdot \frac{7}{8}$.

A) $\frac{21}{49}$; B) $\frac{16}{56}$; D) $\frac{4}{7}$; E) $\frac{4}{8}$.

4. Esaplań: $2\frac{7}{8} \cdot 1\frac{1}{23}$.

A) $\frac{23}{8}$; B) 2; D) $\frac{1}{8}$; E) 3.

5. Esaplań: $3\frac{6}{7} : 2\frac{4}{7}$.

A) 1,5; B) $\frac{2}{3}$; D) 7 : 4; E) 1,8.

6. Bóliwdi orınlań: $\frac{27}{49} : \frac{18}{35}$.

A) $\frac{14}{15}$; B) $1\frac{1}{14}$; D) 1,5; E) 7 : 5.

7. Teńlemeni sheshiń: $\left(2\frac{8}{9} : 1\frac{4}{9} - \frac{2}{3}\right) \cdot x = 1$.

A) $2\frac{1}{3}$; B) 2; D) $1\frac{1}{3}$; E) 0,75.

8. Tuwrımúyeshliktiń maydanı 32 sm^2 qa, eni bolsa $3\frac{1}{5}$ sm ge teń. Usı tuwrımúyeshliktiń uzınlıǵın tabıń.

A) 6,4 sm; B) 10 sm; D) 2 sm; E) 96 sm.

IV bap. Qatnas hám proporciya

57–58 Qatnas túsinigi. Proporciyalar

Eki sandı salıstırıw ushın qollanılatuǵın «úlken», «kishi» hám «teń» sıyaqlı qatnaslardan salıstırıw túsiniginde de paydalanıladı.

***a* hám *b* sanlarınıń qatnası** dep *a* sanın *b* sanına bólgende payda bolǵan nátiyjege aytıladı.

a hám *b* sanlarınıń qatnası tómendegishe de oqılıwı múmkin: *a sanınıń b sanına qatnası*.

Eger qatnas 1 den úlken bolsa, bul jaǵdayda qatnas birinshi san ekinshisinen *neshe ese úlken* ekenin aǵlatadı.

Eger qatnas 1 den kishi bolsa, bul jaǵdayda qatnas birinshi san ekinshisiniń *qanday bólegin* quraytuǵının aǵlatadı.

a hám *b* sanlarınıń qatnasın belgilew ushın (:) yaki bólshek sızıǵı belgisinen paydalanıladı: $a : b$ yaki $\frac{a}{b}$.

Qatnas bólshektiń barlıq qásiyetlerine iye.

1-másele. Matematikadan qadaǵalaw jumısında 26 oqıwshı «4» hám «5» bahasın, 7 oqıwshı «3» bahasın hám 2 oqıwshı «2» bahasın aldı. «3» bahasın alǵan oqıwshılar sanınıń jámi oqıwshılar sanına qatnasın tabıń.

Sheshiliwi. Qadaǵalaw jumısın jámi $26 + 7 + 2 = 35$ oqıwshı orınlaǵan. Demek, «3» bahasın alǵan oqıwshılar sanınıń jámi oqıwshılar sanına qatnası $7 : 35$ yaki $\frac{7}{35}$ ke teń. $\frac{7}{35}$ bólshegin qısqarttırsaq, oǵan teń $\frac{1}{5}$ bólshegin payda etemiz. Bunnan «3» bahasın alǵan oqıwshılar jámi oqıwshılardıń $\frac{1}{5}$ bólimin quraydı, degen juwmaqqa kelemiz.

Birdey eki muǵdar (máselen, uzınlıqlar, massalar) ushın olardıń qatnası qaralıwı múmkin.

2-

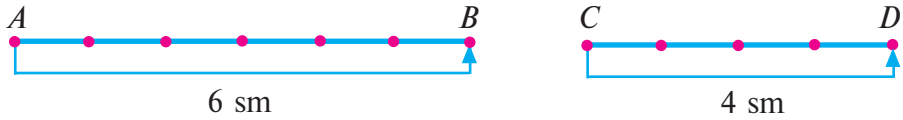

másele. $AB = 6$ sm hám $CD = 4$ sm kesindilerin kórip shıǵamız (39-súwret). AB kesindiniń CD ǵa qatnası $\frac{6}{4}$ ǵa teń. $\frac{6}{4} = 1{,}5$ bolǵanı ushın AB kesindi CD dan 1,5 ese uzın eken.

39

Bunnan tısqarı, $\frac{4}{6} = \frac{2}{3}$ bolǵanı ushın CD kesindisi AB nıń $\frac{2}{3}$ bólimin quraydı.

3-másele. Bir qapta 48 kg, ekinshisinde 32 kg kartoshka bar. 1-qaptaǵı kartoshka 2-qaptaǵıdan neshe ese kóp?

Sheshiliwi. 48 : 32 qatnasın jazamız hám hárbir aǵzasın EÚUB (48, 32) = 16 ǵa qısqartamız. Nátiyjede, 48 : 32 = 3 : 2 ni payda etemiz: $3 : 2 = \frac{3}{2} = 1,5$.

Juwabı: 1-qaptaǵı kartoshka ekinshi qaptaǵıdan 1,5 ese kóp.

1-mısal. Qatnastı ápiwayı kóriniste jazıń: $1\frac{1}{2} : \frac{2}{3}$.

Sheshiliwi. $1\frac{1}{2} : \frac{2}{3} = \frac{3}{2} : \frac{2}{3} = \frac{9}{6} : \frac{4}{6} = 9 : 4$.

Juwabı: 9 : 4.

Túsindirme. Dáslep aralas sandı nadurıs bólshekke aylandırdıq hám ulıwma bólimge keltirdik, soń qatnastıń aldıńǵı hám keyingi aǵzaların olardıń ulıwma bólimi 6 ǵa kóbeyttik.

Eger muǵdarlar túrli ólshem birliklerinde berilgen bolsa, olardı bir ólshem birligine keltiriw kerek.

2-mısal. 73 sm diń 2,92 m ge qatnasın tabıń.

Sheshiliwi. $\frac{73 \text{ sm}}{2,92 \text{ m}} = \frac{73 \text{ sm}}{292 \text{ sm}} = 0,25$. Juwabı: 0,25.

Bólshektiń tiykarǵı qásiyeti boyınsha, $\frac{4}{5}$ qatnasın tómendegishe jazıwǵa boladı: $\frac{4}{5} = \frac{8}{10}$ (yaki $\frac{4}{5} = \frac{12}{15}$; $\frac{4}{5} = \frac{16}{20}$). Bunda eki qatnastıń teńligi jazılǵan, sebebi $\frac{4}{5} = 0,8$ hám $\frac{8}{10} = 0,8$. Bunday teńlikler *proporciyalar* dep ataladı.

Eki qatnastıń teńligi **proporciya** dep ataladı.

Proporciyanıń ulıwma kórinisi: $\frac{a}{b} = \frac{c}{d}$ yaki $a : b = c : d$. Bul proporciyalardı «a nıń b ǵa qatnası c nıń d ǵa qatnasına teń» yaki «a nıń b ǵa qatnası c nıń d ǵa qatnası sıyaqlı» dep oqıwǵa da boladı.

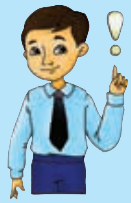

ortanǵı aǵza — shetki aǵzalar — ortanǵı aǵza

$$a : b = c : d \qquad \frac{a}{b} = \frac{c}{d}$$

shetki aǵzalar — ortanǵı aǵza — shetki aǵzalar

Proporciyanı payda etiwshi qatnastıń aǵzaları *proporciyanıń aǵzaları* delinedi. Proporciya tórt aǵzadan dúziledi. a hám d sanları proporciyanıń *shetki aǵzaları*, b hám c sanları bolsa onıń *ortanǵı aǵzaları* dep ataladı.

489. 1) Qatnas dep nege aytıladı?
2) Qatnastıń tiykarǵı qásiyetin aytıń.
3) Proporciya dep nege aytıladı?
4) Ne ushın $\frac{1}{2} = \frac{12}{24}$ hám $\frac{2,1}{0,7} = \frac{18}{6}$ teńligi proporciya delinedi? Bul proporciyalardıń shetki (ortanǵı) aǵzaların aytıń.

490. (*Awızeki.*) 1) 12 niń 4 ke; 2) 4 tiń 12 ge; 3) 6,3 tiń 9 ǵa; 4) 3 tiń $\frac{1}{9}$ ge qatnasın tabıń.

491. Qatnastı bólshek kórinisinde jazıń hám múmkin bolsa, qısqartıń:
1) 18 : 72; 2) 14 : 28; 3) 10 : 13; 4) 10 : 15.

492. (*Ámeliy másele.*) Kúndeligińizdi alıń. Toltırılmaǵan hám toltırılǵan betler sanın esaplań hám tómendegi pikirlerdi dúziń.

Barlıq betler sanı: ... ; sonıń ishinde, toltırılǵanı ... ; toltırılmaǵanı ... .

Tapsırmalar:

- Toltırılmaǵan betler sanınıń toltırılǵan betler sanına qatnasın tabıń hám juwmaq shıǵarıń.
- Toltırılǵan betler sanınıń jámi betler sanına qatnasın tabıń.

- Toltırılmaǵan betler sanı jámi betler sanınıń qanday bólegin quraydı?
- Jámi betler sanı toltırılǵan betler sanınan neshe ese kóp?
- Qaysı betler kóp: toltırılǵanları ma yaki toltırılmaǵanları ma? Neshe ese kóp?

Qatnastı esaplań (**493 — 494**):

493. 1) 18 : 48; 2) 30 : 65; 3) 1 000 : 125; 4) 96 : 64.

494. 1) 50 sm diń 2 m ge; 2) 20 min tıń 2 saatqa.

Bólshek sanlar qatnasın pútin sanlar qatnasına aylandırıń (**495—497**):

495. 1) 1,4 : 2,1; 2) 0,5 : 3,5; 3) 0,01 : 2; 4) 3,2 : 2,4.

496. 1) $\frac{1}{3} : \frac{1}{7}$; 2) $\frac{1}{2} : \frac{1}{4}$; 3) $\frac{2}{3} : \frac{1}{8}$; 4) $\frac{4}{9} : \frac{5}{18}$.

497. 1) $3\frac{1}{7} : \frac{11}{14}$; 2) $1\frac{1}{2} : \frac{3}{4}$; 3) $\frac{1}{2} : 2\frac{1}{3}$; 4) $1\frac{1}{2} : 2\frac{1}{3}$.

498. Qatnastıń belgisiz aǵzasın tabıń:

1) $x : 3\frac{1}{5} = 4$; 2) $1\frac{1}{2} : x = \frac{3}{8}$; 3) $x : 0,8 = 2\frac{1}{4}$.

499. Motociklshiniń tezligi 80 km/saat, velosipedshiniń tezligi bolsa 16 km/saat. Motociklshiniń tezligi velosipedshiniń tezliginen neshe ese kóp?

500. Qatnaslar shınjırında túsirilip qaldırılǵan orınlardı toltırıń:
1) 10 : 20 = 1 : ... = 3 : ...; 2) 1 : 2,5 = 2 : ... = ... : 20.

501. Qatnastı ápiwayılastırıń: 1) 875 : 375; 2) 144 : 180 : 1 080.
Kórsetpe. Qatnastıń hárbir aǵzasın usı sanlardıń EÚUB sine bóliń.

502. Sharwashılıq fermalarında hár 35 bas qaramalǵa 1 jumısshı ajıratılıwı kerek, degen norma qabıl etilgen bolsın.
1) Eger aymaqtaǵı sharwashılıq fermalarında 315 jumısshı jumıs islep atırǵan bolsa, sol aymaqta neshe bas qaramal bar?
2) Eger sharwashılıq fermalarında 23 bas qaramal bolsa, onda neshe jumısshı kerek boladı?
3) Eger fermalarda 700 qaramal hám 24 jumısshı bolsa, qansha jumısshı artıqsha? Hárbir jumısshınıń aylıq is haqısı 640 000 swm bolsa, aylıq is haqı tólewge hár ayda qansha qosımsha qarjı sarplanbaqta?

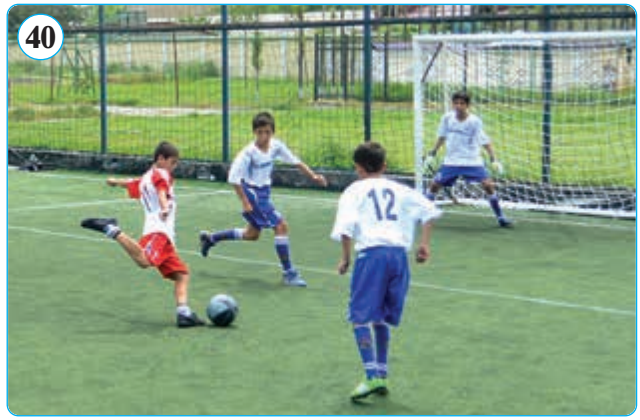

503. Futbol komandasınıń treneri balalardan birin dárwazaban sıpatında tańlawı kerek (40-súwret). Islam dárwazaǵa tebilgen 15 toptan 6 ın, Azat bolsa 18 den 7 in usladı. Olardan qaysı biriniń dárwazaban bolıw imkaniyatı kóp?

504. Kubtıń qırı 4 sm ge teń. Ekinshi kubtıń qırı bolsa onnan 3 ese uzın. Usı kublardıń: 1) qırları; 2) barlıq qırları uzınlıqlarınıń qosındısı; 3) betleri; 4) kólemleri qatnasın tabıń.

505. Tómendegi qatnastan qaysıları teń ekenin anıqlań hám olardan proporciyalar dúziń:

$28 : 14$; $2\frac{1}{2} : 2$; $8 : 4$; $\frac{1}{2} : \frac{2}{3}$; $3 : 10$; $2{,}7 ; 3{,}6$; $3 : 0{,}3$.

506. Samolyottıń tezligi 900 km/saat, jeńil avtomobildiń tezligi bolsa 108 km/saat qa teń. Bul tezliklerdi m/s larda ańlatıń hám $900 : 108 = \ldots : \ldots$ proporciyasındaǵı bos orınlarǵa sáykes sanlardı qoyıń.

507. Bir ıdıstıń kólemi 800 ml, basqası bolsa 2,5 *l*. Hár eki kólemdi: 1) millimetrlerde; 2) litrlerde ańlatıń hám kólemler qatnasın tabıń, soń proporciya dúziń (1 *l* = 1000 ml).

508. Tómendegi teńliklerdiń durıs yaki nadurıs ekenligin anıqlań:

1) $4\frac{1}{2} : 3\frac{1}{2} = 27 : 21$; 2) $\frac{47{,}4}{12} = \frac{3{,}16}{0{,}8}$; 3) $\frac{17{,}17}{8{,}5} = \frac{2{,}02}{0{,}1}$.

509.

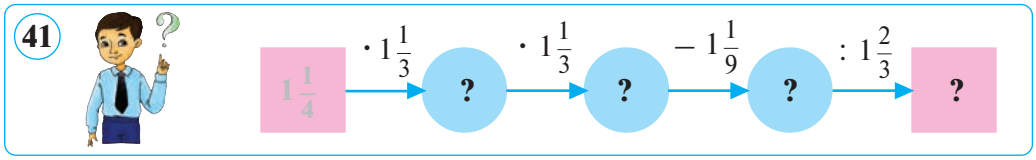

Soraw belgisiniń ornına sáykes sanlardı qoyıń (41-súwret)?

510. Esaplawdı orınlamastan, aǵlatpanıń mánisi qalay tabıladı:

1) $65 \cdot 4 : 4 \cdot 4 : 4 \cdot 4 : 4 \cdot 4 : 4$; 2) $a \cdot b : b \cdot c : c \cdot d : d$?

511. Qatnastı bólshek túrinde jazıń hám múmkin bolsa qısqartıń:

1) $36 : 27$; 2) $25 : 65$; 3) $49 : 35$; 4) $119 : 63$.

512. Bólshek sanlar qatnasın pútin sanlar qatnasına almastırıń:

1) $\frac{51}{63} : \frac{17}{27}$; $1\frac{2}{13} : 2\frac{4}{13}$; $4\frac{1}{3} : 2\frac{5}{6}$; 2) $0{,}24 : 0{,}72$; $0{,}125 : 0{,}25$.

513. Qatnastıń belgisiz aǵzasın tabıń:

1) $x : \frac{5}{7} = 8\frac{3}{4}$; 2) $72 : x = 9$; 3) $x : 3\frac{1}{7} = 1\frac{1}{20}$.

514. Tómendegi teńliklerden qaysıları durıs hám qaysıları nadurıs ekenligin anıqlań:

1) $6 : 18 = 1 : 3$; | 2) $43{,}4 : 3{,}1 = 0{,}7 : 0{,}28$; | 3) $6 : 14 = 14 : 49$.

515. Qatnası $2 : 5$ ke teń bolǵan 3 jup sandı tabıń. Olardan proporciyalar shınjırın payda etiń.

59–61 Proporciyanıń tiykarǵı qásiyeti

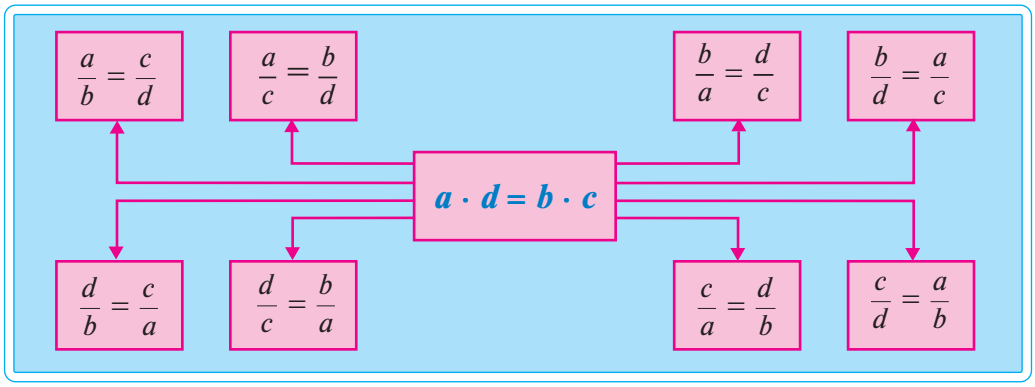

1-mısal. $\frac{4}{5} = \frac{8}{10}$ proporciyasınan $4 \cdot 10$ hám $5 \cdot 8$ kóbeymeleriniń teńligi kelip shıǵadı.

$\frac{a}{b} = \frac{c}{d}$ (yaki $a : b = c : d$) proporciya ushın $a \cdot d = b \cdot c$ teńligi orınlı. Kerisinshe, a, b, c hám d nolge teń bolmaǵan sanlar bolıp, olar ushın $a \cdot d = b \cdot c$ teńligi orınlı bolsa, bunnan $\frac{a}{b} = \frac{c}{d}$ teńligi kelip shıǵadı, yaǵnıy a, b, c hám d sanları proporciyanı payda etedi.

$a \cdot d = b \cdot c$ teńligi **proporciyanıń tiykarǵı qásiyetin** ańlatadı.

orta ağzalar

$$a : b = c : d \Longleftrightarrow a \cdot d = b \cdot c \Longleftrightarrow$$

shetki ağzalar

Proporciyanıń shetki ağzaları kóbeymesi onıń ortanǵı ağzaları kóbeymesine teń.

$a \cdot d = b \cdot c$ teńliginen túrli proporciyalar dúziw múmkinligi temadan keyin keltirilgen.

2-mısal. Proporciyanıń durıslığın tekseriń:

$$\frac{1}{2} : \frac{1}{48} = 20 : \frac{5}{6}.$$

Sheshiliwi. $\frac{1}{2} \cdot \frac{5}{6} = \frac{1}{48} \cdot 20$. Bul proporciya durıs, sebebi proporciyanıń tiykarǵı qásiyeti orınlanadı: $\frac{5}{12} = \frac{5}{12}$.

3-mısal. 8, 7, 14, 16 sanları proporciya ağzaları bola ma?

Sheshiliwi. $7 \cdot 16 = 8 \cdot 14$ bolǵanı ushın berilgen sanlar proporciyanı payda etedi: $\frac{7}{8} = \frac{14}{16}$.

Juwabı: awa, proporciyanıń ağzaları boladı.

4-mısal. 1, 2, 3, 4 sanları proporciya ağzaları bola ma?

Sheshiliwi. $1 \cdot 3 \neq 2 \cdot 4$, $1 \cdot 4 \neq 2 \cdot 3$, $1 \cdot 2 \neq 3 \cdot 4$ bolǵanı ushın berilgen sanlar proporciyanıń ağzaları bola almaydı.

Juwabı: 1, 2, 3, 4 sanları proporciyanıń ağzaları bola almaydı.

5-mısal. Proporciyanıń belgisiz ağzasın tabıń:

$$x : 12 = 4\frac{3}{4} : 7\frac{1}{8}.$$

Sheshiliwi. $x = \dfrac{12 \cdot 4\frac{3}{4}}{7\frac{1}{8}} = \dfrac{12 \cdot \frac{19}{4}}{\frac{57}{8}} = \dfrac{12 \cdot \frac{19}{4} \cdot 8}{\frac{57}{8} \cdot 8} = \dfrac{12 \cdot 19 \cdot 2}{57} = \dfrac{456}{57} = 8.$

6-mısal. Proporciyanıń belgisiz ağzasın tabıń:

$$10{,}4 : 3\frac{5}{7} = x : \frac{5}{11}.$$

Sheshiliwi.

$$x = \frac{10{,}4 \cdot \frac{5}{11}}{3\frac{5}{7}} = \frac{10{,}4 \cdot \frac{5}{11}}{\frac{26}{7}} = \frac{10{,}4 \cdot \frac{5}{11} \cdot 77}{\frac{26}{7} \cdot 77} = \frac{10{,}4 \cdot 5 \cdot 7}{26 \cdot 11} = \frac{{}^{14}\cancel{364}}{{}_{1}\cancel{26} \cdot 11} = \frac{14}{11} = 1\frac{3}{11}.$$

Proporciyanıń belgisiz aǵzasın tabıw *proporciyanı sheshiw* dep ataladı.

516. 1) Proporciya qanday tiykarǵı qásiyetke iye?

2) Ne ushın $\frac{3}{0,2} = \frac{60}{4}$ proporciya boladı?

3) Proporciyanı sheshiw degende neni túsinesiz?

517. Proporciyanıń tiykarǵı qásiyetlerinen paydalanıp, tómendegi teńliklerden qaysı biri proporciya bolatuǵınlıǵın tekseriń:

1) $\frac{3}{4} = \frac{15}{20}$; 2) $\frac{17}{3} = \frac{51}{8}$; 3) $\frac{2,4}{0,1} = \frac{5}{0,02}$; 4) $\frac{8,4}{4} = \frac{10,5}{5}$.

Juwabıńızdı dálilleń.

518. Qatnası: 1) 3 ke; 2) 0,5 ke; 3) $\frac{2}{7}$ ge; 4) $\frac{3}{4}$ ke teń bolǵan tórt proporciya dúziń.

Úlgi. Mısalı, qatnası 5 ke teń bolǵan proporciyalar:
45 : 9 = 50 : 10; 55 : 11 = 75 : 15; 0,5 : 0,1 = 3,5 : 0,7;
8,5 : 1,7 = 2,5 : 0,5 hám t.b. Bunday proporciyalardı bólshektiń tiykarǵı qásiyetinen paydalanıp, qálegenshe dúziw múmkin.

519. Berilgen tórt sannan, eger múmkin bolsa, proporciya dúziń:

1) 7; 9; 3; 21; 2) $\frac{2}{3}$; $\frac{1}{12}$; $\frac{1}{3}$; $\frac{1}{6}$; 3) 16; 12; 3; 4.

520. Berilgen qatnaslardan paydalanıp, proporciya dúziń:

15 : 5; 17 : 34; $\frac{7}{12} : \frac{7}{36}$; 0,6 : 0,15; $\frac{1}{2} : \frac{2}{3}$; 0,1 : 0,2.

521. Aydos 3,5 saatta 14 km jol júriwi múmkin. Ol sonday tezlik penen júrse, 8 km aralıqtı neshe saatta júrip ótedi?

522. Proporciyanı eki usıl menen tekseriń:

1) 18 : 6 = 75 : 25; 2) 14 : 35 = 22 : 55; 3) 21 : 3 = 42 : 6.

523. 1) Proporciyanıń shetki aǵzaları 8 hám 15 ke teń, ortanǵı aǵzalarınan biri 10 ǵa teń. Proporciyanıń ekinshi ortanǵı aǵzasın tabıń.

2) Proporciyanıń ortanǵı aǵzaları 28 hám 10 ǵa teń, shetki aǵzalarınıń biri 35 ke teń. Proporciyanıń ekinshi shetki aǵzasın tabıń.

Kórsetpe. Dáslep proporciya dúziń, soń proporciyanıń belgisiz aǵzasın tabıń.

524. Proporciyanıń belgisiz aǵzasın tabıń:

1) $x : 18 = 68 : 17$; 3) $28 : x = 7 : 9$; 5) $60 : 15 = x : 2$;
2) $18 : 5 = 72 : x$; 4) $x : 9 = 35 : 15$; 6) $55 : x = 5 : 3$.

525. Múmkin bolǵan barlıq proporciyalardı dúziń:

1) $7 \cdot 18 = 21 \cdot 6$; | 2) $3{,}5 \cdot 6 = 1{,}4 \cdot 15$; | 3) $6 \cdot 21 = 14 \cdot 9$.

526. Teńlemeni sheshiń:

1) $\frac{3x}{4} = \frac{9}{20}$; 2) $\frac{8}{7x} = \frac{24}{35}$; 3) $\frac{18}{52} = \frac{2x}{13}$; 4) $\frac{25}{44} = \frac{15}{4x}$.

527. Eki tuwrı múyeshli parallelepipedtiń ultanlarınıń maydanları teń. Olardan biriniń biyikligi 6 sm, kólemi bolsa 72 sm^3.

Eger ekinshi tuwrı múyeshli parallelepipedtiń biyikligi 7,2 sm ge teń bolsa, onıń kólemin tabıń.

528. Proporciyanıń belgisiz aǵzasın tabıń:

1) $1\frac{1}{5}x : 1 = \frac{1}{3} = 5\frac{1}{4} : 2\frac{1}{3}$; ; 2) $1\frac{2}{5} : \frac{5}{6} = x : 1\frac{3}{7}$.

529. Shetki aǵzalarınıń kóbeymesi 36 ǵa teń bolǵan eki proporciya dúziń. Bunday proporciyalardan neshewin dúziw múmkin? Juwabıńızdı túsindiriń hám juwmaq shıǵarıń.

530. Júk avtomobili 480 km aralıqtı saatına 60 km tezlik penen basıp ótti. Tezligi saatına 80 km bolǵan jeńil avtomobil usı waqıt ishinde neshe kilometr joldı ótedi?

531. Teńlemeni sheshiń:

1) $\frac{7}{24} = \frac{2}{x-1}$; 2) $\frac{3}{2x-1} = \frac{1}{4}$; 3) $\frac{9}{2} = \frac{x+3}{4}$; 4) $\frac{5+x}{3} = \frac{7}{2}$.

532. 4, 12 hám 20 sanlar úshligine sonday bir tórtinshi sandı tabıń, nátiyjede bul sanlar proporciya payda etsin. Másele neshe sheshimge iye?

533. Eki boyawshı 19 m^2 qa teń bolǵan diywaldı belgilengen waqıtta boyap boldı. Sonsha waqıt ishinde 133 m^2 diywaldı boyaw ushın neshe jumısshı kerek boladı?

534. Teńlemeni sheshiń:

1) $\left(\frac{2}{3} + x\right) : 14 = \left(\frac{3}{2} + x\right) : 18$; 2) $(5x - 12) : \frac{3}{8} = 12{,}5 : 1\frac{9}{16}$.

535. Kesindi, úshmúyeshlik hám tonna sózlerinen qaysı biri artıqsha?

536.

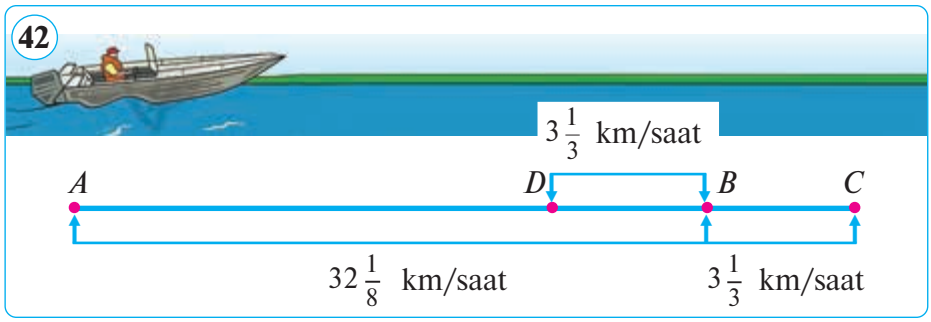

Dárya ağısınıń tezligi $3\frac{1}{3}$ km/saat qa, motorlı qayıqtıń aqpay turǵan suwdağı tezligi bolsa $32\frac{1}{8}$ km/saat qa teń. Qayıqtıń dárya ağısı boyınsha hám ağısqa qarsı tezligin tabıń. Sızılmada: 1) qayıqtıń dárya ağısı boyınsha tezligin; 2) qayıqtıń ağısqa qarsı tezligin ańlatıwshı kesindilerin kórsetiń (42-súwret).

537. Proporciyalar shınjırın dawam ettiriń:

$$\frac{72}{360} = \frac{24}{120} = \frac{...}{60} = \frac{6}{...} = \frac{...}{...} = \frac{...}{5}.$$

Usı qatnaslardan proporciya dúziw múmkin be (**538—539**):

538. 1) 9 : 24 hám 3 : 8; | 2) 1 : 9 hám 4 : 36; | 3) 12 : 22 hám 1 : 6?

539. 1) 0,1 : 0,05 hám 0,8 : 0,4; 2) $4\frac{1}{2} : 3\frac{1}{2}$ hám 13,5 : 10,5?

540. Piyada 3 saatta 10,5 km jol júrdi. Piyada sonday tezlik penen júrse, 4,5 saatta neshe kilometr joldı basıp ótedi?

541. Proporciyanıń shetki ağzaları 63 hám 54 ke, ortanǵı ağzalarınan biri 24 ke teń. Proporciyanıń ekinshi ortanǵı ağzasın tabıń.

542. Proporciyanıń ortanǵı ağzaları 12 hám 60 qa teń, shetki ağzalarınan biri 24 ke teń. Usı proporciyanıń ekinshi shetki ağzasın tabıń.

543. Proporciyanıń belgisiz ağzasın tabıń:

1) $x : 36 = 7 : 35$; | 2) $36 : 27 = 3{,}75 : x$; | 3) $18 : 4 = x : 12$.

544. Múmkin bolǵan barlıq proporciyalardı dúziń:

1) $6 \cdot 32 = 3 \cdot 96$; | 2) $4 \cdot 30 = 10 \cdot 12$; | 3) $1{,}25 \cdot 16 = 2 \cdot 10$.

545. Tómendegi sanlardan proporciya dúziw múmkin be:

1) 26, 39, 6, 9; 2) 8, 16, 19, 36; 3) 8, 14, 4, 7?

62–64 Proporciyanıń tiykarǵı qásiyetiniń qollanılıwları

1. Bes muǵdar qaǵıydası. Úsh muǵdar qaǵıydasına tiyisli máseleler tez-tez ushırasıp turadı. Bul máselelerde úsh san berilip, olarǵa proporcional bolǵan tórtinshi sandı tabıw talap etiledi.

Másele. (*Abu Rayhon Beruniy máselesi.*)

Eger 10 dirham (pul birligi) 2 ayda 5 dirham payda kel-tirilse, 8 dirham 3 ayda qansha payda keltiredi?

Sheshiliwi. Máseleni túrli usıllar menen sheshiw múm-kin. Olardan birewin keltireyik.

1) 8 dirham 3 ayda x dirham payda keltiredi, dep alayıq. Muǵdarlardı kestedegidey etip jaylastıramız: dirhamǵa dirham, ayǵa ay sáykes etip jazılǵanına itibar beriń.

10	8
2	3
5	x

2) Máselede hár túrli muǵdardaǵı dirhamlar haqqında ay-tılıp atırǵan bolsa da, gáp bir dirhamnan alınıp atırǵan pay-daǵa barıp taqaladı. Usı teńlemeni dúzemiz:

$$\frac{10}{8}\cdot\frac{2}{3}=\frac{5}{x}\Rightarrow\frac{1}{2}\cdot\frac{1}{3}=\frac{1}{x}.$$

Alımında shep baǵanadaǵı sanlar, bóliminde bolsa oń baǵanadaǵı sanlar turıptı. Belgisiz x qatnasqan aqırǵı teńle-meden tabamız: $x=6$.

Juwabı: 8 dirham 3 ayda 6 dirham payda keltiredi.

Proporciyaǵa tiyisli másele sheshiwdiń bul usılı Beruniydiń *«bes muǵdar qaǵıydası»* delinedi. Máselede 5 muǵdar beril-gen bolıp, altınshı — belgisiz muǵdar x tabıladı.

2. Proporciyalardı ápiwayılastırıw. Túrlendiriw procesinde: 1) qatnastıń hár eki aǵzası; 2) aldıńǵı yaki keyingi aǵzalardıń hárbiri; 3) proporciyanıń barlıq aǵzaları bir waqıtta birneshe márte arttırılsa (yaki kemeyttirilse), proporciya buzılmaydı.

Sanap ótilgen túrlendiriwler nátiyjesinde proporciyalar bir-qansha ápiwayılasadı.

Mısal. Proporciyanı ápiwayılastırıń: $\frac{1}{2}:\frac{1}{48}=20:\frac{5}{6}$.

Sheshiliwi. $\frac{1}{2}:\frac{1}{48}=20:\frac{5}{6}$ proporciyanıń barlıq aǵzaların 48 ke (EKUE ge) kóbeytip tabamız:

$$24:1=960:40 \quad \text{yaki} \quad 24:1=96:4.$$

546. Bólshek sanlar qatnasın pútin sanlar qatnasına almastırıń:

1) $8\frac{6}{7} : 17\frac{5}{7}$; 3) $7{,}25 : 21{,}75$; 5) $1\frac{5}{8} : 1{,}3 : 0{,}39$;

2) $6\frac{14}{15} : 3\frac{7}{15}$; 4) $18{,}63 : 6{,}21$; 6) $0{,}66 : 0{,}11 : 1\frac{5}{6}$.

547. Qatnastı qısqartıń:

1) 875 : 375; 3) 144 : 180 : 1 080; 5) 825 : 1 815 : 1 155;

2) 196 : 784; 4) 315 : 357 : 693; 6) 1 560 : 1 638 : 2 028.

548. Qatnastıń belgisiz aǵzasın tabıń:

1) $x : 11\frac{3}{7} = 1\frac{1}{20}$; 3) $x : 4\frac{3}{4} = 2\frac{3}{19}$; 5) $10\frac{2}{13} : x = 1\frac{7}{26}$;

2) $x : 7\frac{5}{9} = \frac{27}{34}$; 4) $9\frac{2}{7} : x = 1\frac{6}{7}$; 6) $12\frac{1}{7} : x = 2\frac{3}{7}$.

549. 15 ga jerge 2,7 t biyday sewip shıǵıldı. 1030 ga jerge sewip shıǵıw ushın qansha biyday kerek boladı?

550. 5 at 3 kúnde 60 kg jem jeydi. Sonday 7 at ushın 8 kúnge qansha jem kerek?

551. Proporciyanı sheshiń (x tı tabıń):

1) $\frac{3x+4}{28} = \frac{1}{4}$; 2) $\frac{3{,}8}{1{,}9} = \frac{18}{2x+7}$; 3) $\frac{2}{x-1} = \frac{1}{5}$; 4) $\frac{3}{4} = \frac{x-4}{8}$.

552. Sanlar úshligine sonday tórtinshi sandı tańlań, olardan proporciya dúziw múmkin bolsın:

1) 4; 5; 6; 2) 5; 7; 9; 3) 12; 16; 17; 4) $2\frac{1}{3}$; $4\frac{1}{2}$; 4.

Máseleniń neshe sheshimi bar? Juwabıńızdı dálilleń.

553. 5 nasos 3 saat dawamında 27 m³ suwdı kanaldan tartıp shıǵaradı. Sonday 4 nasos 5 saatta qansha kub metr suwdı tartıp shıǵaradı?

554.

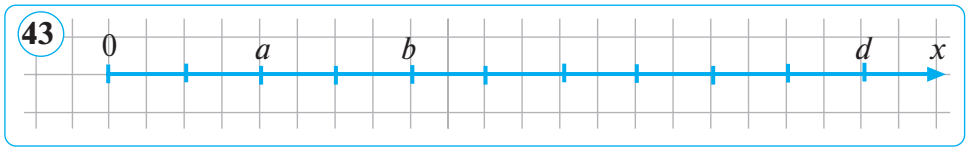

$\frac{a}{b} = \frac{c}{d}$ proporciyası orınlı bolatuǵın c noqatınıń koordinatasın tabıń (43- súwret).

555. Eger: 1) 1 *l* suwdıń massası 1 kg; 2) 5 m^3 nefttiń massası 4 t; 3) $\frac{1}{3}$ m^3 hawanıń massası 430 g; 4) qırı 5 sm bolǵan qorǵasın kubtıń massası 1 412,5 g ǵa teń bolsa, suw, neft, hawa hám qorǵasınnıń tıǵızlıǵın g/sm^3 hám de kg/m^3 larda ańlatıń.

556. (*Áyyemgi máse le.*) 100 shımshıq 100 kúnde 100 kg dán jeydi. 10 shımshıq 10 kúnde neshe kilogramm dán jeydi?

557. Uzınlıǵı 56 m ge teń bolǵan mektep koridorın boyaw kerek. Koridordıń 22 m lik bólegin boyaw ushın 8,25 kg boyaw sarplandı. Koridordıń qalǵan bólegin boyaw ushın jáne qansha boyaw kerek boladı?

558. Alma keptirilgende óz massasınıń 84% tin joytadı. 16 kg alma qaǵın tayarlaw ushın qansha alma kerek boladı?

559. Sayaxatshılar úsh kúnde belgili bir joldı basıp ótti. Olar 1-kúni barlıq joldıń $\frac{3}{8}$ bólegin, 2-kúni qalǵan joldıń $\frac{2}{5}$ bólegin, 3-kúni qalǵan 21,6 km joldı basıp ótti. Barlıq jol qansha?

Kórsetpe: Teńleme dúziń hám onı sheshiń (44-súwret).

44

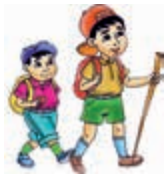

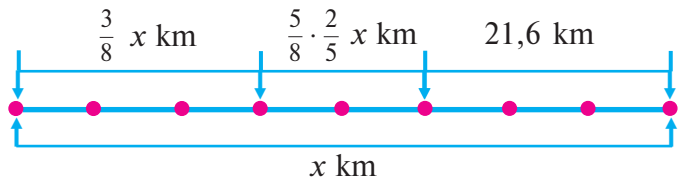

560. Proporciyalar shınjırın dawam ettiriń:

$$\frac{80}{240} = \frac{40}{120} = \frac{...}{60} = \frac{10}{...} = \frac{...}{...} = \frac{...}{3}.$$

561. Proporciyanıń belgisiz aǵzasın tabıń:

1) $x : 36 = 7 : 35$; 2) $36 : 27 = 3{,}75 : x$; 3) $18 : 4 = x : 12$.

562. Qatnastıń belgisiz aǵzasın tabıń:

1) $x : 2\frac{1}{7} = 7$; 2) $1\frac{1}{3} : x = \frac{1}{3}$; 3) $x : 0{,}2 = 20$; 4) $0{,}9 : x = 3$.

563. 4 kg shiye ushın 20 000 swm tólendi. Eger usı shiyeden 7 kg alınsa, qansha pul tólenedi?

564. Qatnası: 1) 0,25 ke; 2) 2 ge teń bolǵan úsh proporciya dúziń.

565. 15 sm^3 mıstıń massası 133,5 g. 22 sm^3 mıstıń massası qansha boladı?

65–66 Tuwrı hám keri proporcional shamalar

Shamalar arasındağı baylanıstıń eń ápiwayıları ***tuwrı*** hám ***keri*** *proporcionallıq* bolıp tabıladı.

Biz bul jerde tuwrı proporcional shamalar haqqında túsinik beremiz.

1-másele. Mashina 1 saatta 70 km joldı basıp ótedi. Ol sonday tezlik penen 1,5; 2; 3; 4; 4,5; 6; 7,5; 8 saatta neshe kilometr joldı basıp ótedi?

Másele sheshimin mına keste túrinde bereyik:

Waqıt (saat)	1	1,5	2	3	4	4,5	6	7,5	8
Tezlik (km/saat)	70	70	70	70	70	70	70	70	70
Ótilgen jol (km)	70	105	140	210	280	315	420	525	560

Kesteni analizlep, tómendegi juwmaqqa kelemiz:

1-juwmaq: Waqıt neshe ese artsa, berilgen tezlikte basıp ótilgen jol da sonsha ese artadı.

Mashina 1,5 saatta 105 km joldı basıp ótken edi. Sarplanǵan waqıttı eki ese arttırayıq: $1{,}5 \cdot 2 = 3$ (saat). Bul jaǵdayda basıp ótilgen jol da sonsha ese artadı: $210 : 105 = 2$ (ese).

2-juwmaq: Ótilgen joldıń waqıtqa qatnası — tezlik ózgermey qaladı:

$$\frac{70}{1} = \frac{105}{1{,}5} = \frac{140}{2} = \ldots = \frac{560}{8} = 70 \cdot$$

Eger bir shama k ese artqanda ekinshi shama da k ese artsa, bunday shamalar **tuwrı proporcional shamalar** dep ataladı.

x hám y tuwrı proporcional shamalar bolsa, onda olar arasındağı baylanıs $\frac{y}{x} = k$ yaki $y = k \cdot x$ formulası járdeminde beriledi, bul jerde k — tuwrı proporcionallıq *koefficienti* dep ataladı. k — natural yamasa bólshek san.

2-másele. 3 m gezleme ushın 11 400 swm tólendi. Usı gezlemeniń 8 metri neshe swm turadı?

Sheshiliwi: 1-usıl. Máseleni proporciya dúziw jolı menen sheshemiz.

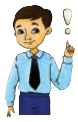

↓ 3 m — 11 400 swm | (3 m gezlemege 11 400 swm sáykes keledi)
↓ 8 m — x swm | (8 m gezlemege x swm sáykes keledi)

Ádette, birdey «bağıtlar» (↓↓) shamalar tuwrı proporcional baylanısta bolğanda qoyıladı.

Proporciya dúzemiz: $\frac{3}{8} = \frac{11\,400}{x}$ (yaki $3 : 8 = 11\,400 : x$).

Proporciyanıń tiykarğı qásiyeti boyınsha:

$$3x = 11\,400 \cdot 8,$$

bunnan $x = 11\,400 \cdot 8 : 3 = 11\,400 : 3 \cdot 8 = 3\,800 \cdot 8 = 30\,400$ (swm).

2-usıl. 1-soraw. 1 m gezleme neshe swm turadı?

$$11\,400 : 3 = 3\,800 \text{ (swm)}.$$

2-soraw. 8 m gezleme neshe swm turadı?

$$3\,800 \cdot 8 = 30\,400 \text{ (swm)}.$$

Juwabı: 8 m gezleme 30 400 swm turadı.

Shamalar arasındağı baylanıslardıń jáne biri — *keri proporcionallıq* esaplanadı. Bul túsinikke alıp keliwshi másele menen tanısayıq.

Sizge qağazdan maydanı 24 sm² qa teń bolğan birneshe tuwrımúyeshliktiń maydanları turaqlı bolıw shárti menen qıyıp alıw tapsırılğan, dep oylayıq.

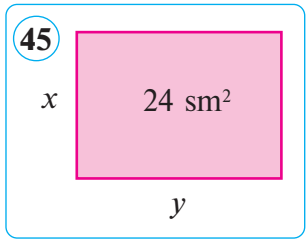

Tuwrımúyeshliktiń qońsılas táreplerinıń uzınlıqların (sm de) x hám y penen, maydanın bolsa S penen belgileymiz (45-súwret). Olar $S = xy$ formulası menen baylanısqanın bilemiz. Shártke muwapıq, $xy = 24$. Tómendegi kesteni dúzemiz:

x (sm)	1	2	2,4	3	4	5	12
y (sm)	24	12	10	8	6	4,8	2
S (sm²)	24	24	24	24	24	24	24

Kesteden kórinip turıptı, x hám y lerdiń mánisleri hár qıylı bolsa da, sáykes mánislerdiń kóbeymesi birdey (turaqlı) hám ol 24 ke teń boladı. Bunday shamalar *keri proporcional shamalar*, 24 sanı bolsa *keri proporcionallıq koefficienti* delinedi. Demek, tuwrımúyeshliktiń maydanı turaqlı bolsa, onıń tárepleri óz ara *keri proporcional* boladı.

Eger óz ara baylanıslı eki shamadan biriniń birneshe ese artıwı (kemeyiwi) menen ekinshisi sonsha ese kemeyse (artsa), bunday shamalar keri proporcional shamalar delinedi.

x hám y keri proporcional shamalar bolsa, olar arasındaǵı baylanıs $y = \frac{k}{x}$ formulası járdeminde beriledi, bul jerde k— qanday da bir turaqlı (natural yaki bólshek) san. Mısalı, eger $x = 2{,}4$ sm bolsa, onda kesteden $y = \frac{24}{2{,}4} = 10$ (sm) boladı. Endi x tı, yaǵnıy 2,4 ti 5 ese arttıramız. Bunda $x = 2{,}4 \cdot 5 = 12$ hám y tiń oǵan sáykes mánisi $y = \frac{24}{12} = 2$ (sm) ge teń, yaǵnıy $y = 12 : 2{,}4 = 5$ ese kemeyedi. Bunda tuwrımúyeshliktiń uzınlıǵı hám eni ózgergenine qaramastan, olardıń kóbeymesi — tuwrımúyeshliktiń maydanı $xy = 24$ ózgermesten qaladı.

Turmısta sonday jaǵdaylar ushırasadı, bunda barlıq sheshimler izlenedi, biraq qoyılǵan matematikalıq máseleniń sheshimi bólshek san bolıwı múmkin. Bunda sol jaǵdaydan kelip shıqqan halda qolaylı pútin sanlar tańlaw usınıs etiledi.

3-másele. 4 jumısshı bir jumıstı 32 saatta orınlaydı. Sol jumıstı bir sutkada orınlaw ushın (jumısshılardıń jumıs ónimdarlıǵı birdey) neshe qosımsha jumısshı kerek boladı?

Sheshiliwi. Berilgen jumıs kólemin orınlaw ushın ketken waqıt hám jumısshılar sanı óz ara keri proporcional shamalar esaplanadı, yaǵnıy jumısshılar sanı birneshe ese artsa, sol jumıstı orınlanıw waqtı sonsha ese kemeyedi. Kerekli jumısshılar sanın x penen belgileymiz hám másele shártin keste kórinisinde jazamız (kestede 1 sutka = 24 saat dep alınǵan). Ádette, hár qıylı «baǵdarlar» (↓↑) shamalar keri proporcional baylanısta bolǵanda qoyıladı.

Islew shárti	Jumısshılar sanı	Waqıt, saat
1-jaǵday	↓ 4	↑ 32
2-jaǵday	↓ x	↑ 24

$\frac{4}{x} = \frac{24}{32}$ proporciyasın payda etemiz, bunnan $x = \frac{4 \cdot \cancel{32}^{4}}{{}_{3}\cancel{24}} = \frac{16}{3} = 5\frac{1}{3}$.

Jumısshılar sanı bólshek san bola almaydı hám demek, kerek jumısshılar sanı 6, yaǵnıy qosımsha $6 - 4 = 2$ jumısshı kerek boladı.

Usı máseleni qosımsha jumısshılar sanın x dep belgilep sheshiwge de boladı. Ol jaǵdayda proporciya tómendegishe boladı: $\frac{4}{4+x} = \frac{24}{32}$, bunnan $24 \cdot (4 + x) = 4 \cdot 32$ ni payda etemiz.

Juwabı: 2 qosımsha jumısshı kerek.

566. 1) Tuwrı proporcional shamalar dep nege aytıladı?
2) Proporcionallıq koefficienti dep nege aytıladı?
3) Keri proporcionallıq shamalar dep nege aytıladı?
4) Keri proporcionallıq koefficienti dep nege aytıladı?
5) Tuwrı proporcionallıq shamalar menen keri proporcionallıq shamalar bir-birinen nesi menen parıqlanadı?

567. «Kobalt» jeńil mashinası qala ishinde 100 km joldı ótiwi ushın 8,4 *l* janılǵı sarplaydı. Tómendegilerdi tabıń:
1) «Kobalt»ta 250 km joldı basıw ushın neshe litr benzin sarplanadı?
2) 33,6 *l* janılǵı menen «Kobalt»ta neshe kilometr jol júriw múmkin?

568. Júk mashinasınıń tezligi 60 km/saat. Ol 1) 15 min; 2) 20 min; 3) 45 min; 4) 2,5 saat; 5) 3,25 saat; 6) 4 saat; 7) 4 saat 15 minutta qansha jol júredi? Juwaptı keste kórinisinde beriń.

569. Tómendegi kestelerdiń qaysı birinde *a* hám *b* shamaları tuwrı proporcional baylanıstı payda etedi?

1)

a	1	2	3	4	5
b	5	10	15	20	25

2)

a	60	30	12	6	0,6
b	20	10	4	2	1

Payda etse, proporcionallıq koefficienti nege teń?

570. Uzınlıǵı 5 m bolǵan mıs sımnıń massası 430 g. 1) Uzınlıǵı 4 m; 50 m; 12 km bolǵan sımnıń massası qansha boladı? 2) Massa hám uzınlıq arasındaǵı baylanıstıń proporcionallıq koefficienti nege teń?

571. Kestede maydanı 80 sm^2 qa teń bolǵan tuwrımúyeshliktiń qońsılas táreplerініń uzınlıqları berilgen. Kesteni toltırıń.

1-tárep (sm)	1	2		4		8	10
2-tárep (sm)	80		16		4		

572. (*Awızeki.*) Tómendegi kestelerdiń qaysı birinde x hám y shamaları keri proporcional baylanıstı payda etedi?

1)

x	1	2	3	6	9
y	18	9	6	3	2

2)

x	0,1	0,3	0,5	2	2,5
y	10	3	2	0,5	0,4

Payda etse, proporcionallıq koefficienti nege teń?

573. 80 km/saat tezlik penen «Matiz» jeńil mashinası Nókisten Qońıratqa shekemgi aralıqtı 1,5 saatta basıp ótti. Usı aralıqtı 75 km/saat tezlikte qansha waqıtta basıp ótedi?

574. Sayaxatshı 4,5 km/saat tezlik penen júrip, barlıq jolǵa 3,2 saat sarpladı. Usı joldı 2,4 saatta ótiw ushın ol qanday tezlik penen júriwi kerek?

575. Velosipedshi 12 km/saat tezlik penen Nókisten Xalqabadqa 2,5 saatta bardı. Ol usı aralıqtı: 1) 2 saatta; 2) 2 saat 40 minutta ótiwi ushın qanday tezlik penen júriwi kerek?

576.

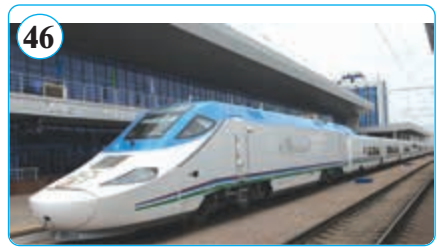

Tashkent hám Samarqand qalaları ortasındaǵı aralıq 354 km. «Afrosiyob» poezdı bul aralıqtı: 1) 2 saatta; 2) 2 saat 10 minutta ótiwi ushın qanday tezlik penen júriwi kerek (46-súwret)?

577. Jolawshı 3,6 km/saat tezlik penen júrip, barlıq jolǵa 2,5 saat sarpladı. Ol 5 km/saat tezlik penen júrse, usı jolǵa qansha waqıt sarplaydı?

578. Manzura $\frac{11}{41}$ bólshektiń alımı hám bólimine birdey san qostı. Payda bolǵan bólshekti qısqartqannan keyin $\frac{3}{8}$ payda boldı. Manzura qanday san qosqan?

579. «Matiz» jeńil mashinası 80 km/saat tezlik penen háreketlenbekte. t — ótilgen waqıt, s usı waqıtta basıp ótilgen aralıq. Kesteni toltırıń.

t (saat)	0,2	1,2	2,4	3	3,5	4
v (km/saat)	80	80	80	80	80	80
s (km)						

580. Tómendegi kestelerdiń qaysı birinde a hám b shamaları tuwrı proporcional baylanıstı payda etedi?

1)

a	1	2	3	4	5
b	4	8	12	16	20

2)

a	30	15	6	3	0,3
b	10	5	2	1	1

581. Nadira 3 km joldı $\frac{2}{3}$ saatta basıp ótedi. Ol $\frac{3}{4}$ km joldı qansha saatta basıp ótedi?

582. Tómendegi kestelerdiń qaysı birinde x hám y shamaları keri proporcional baylanıstı payda etedi?

1)

x	0,2	2	3	4	6,5
y	60	6	4	3	2

2)

x	1	2	3	5	6
y	30	15	10	6	5

Eger payda etse, proporcionallıq koefficienti nege teń?

583. Samolyot 1,5 saatta 1 200 km aralıqtı ushıp ótti. Ol sonday tezlik penen 3 200 km aralıqtı qansha waqıtta ushıp ótedi?

584. 18 jumısshı kóp qabatlı úydegi kvartiralardı 24 kúnde remontlaydı. Sol jumıstı 12 jumısshı neshe kúnde orınlaydı?

69–74 Tuwrı hám keri proporcional shamalardıń izetleniwi

1-

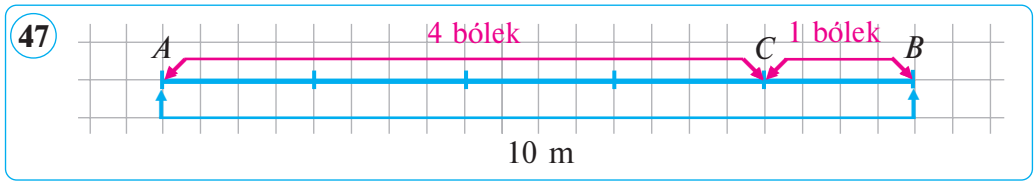

másele. 10 sm uzınlıqtağı AB kesindini C noqatı 4 : 1 qatnasta eki kesindige bóledi. AC hám CB kesindisiniń uzınlıqların tabıń (47-súwret).

Sheshiliwi. Barlıq bólekler sanı $4 + 1 = 5$. Hárbir bólekke $10 : 5 = 2$ (sm) tuwrı keledi, yaǵnıy $CB = 2$ sm. AC kesindige 4 bólek tuwrı kelgeni ushın $AC = 2 \cdot 4 = 8$ (sm) boladı.

Juwabı: $AC = 8$ sm, $CB = 2$ sm.

2-másele. a hám b sanları 2 hám 3 sanlarına proporcional. a hám b sanlarınıń qosındısı 100 ge teń. Usı sanlardı tabıń.

Sheshiliwi. Dáslep proporcionallıq koefficientin tabıw kerek. Proporcionallıq koefficientin k menen belgileymiz. Má-

sele shártin $\frac{a}{2}=k$ hám $\frac{b}{3}=k$ teńlikleri kórinisinde jazamız. Ol jaǵdayda $a=k\cdot 2$, $b=k\cdot 3$. Bizge $a+b=100$ ekeni belgili. Bulardan $k\cdot 2+k\cdot 3=100$ teńlemesi kelip shıǵadı. Bul teńlemeni kóbeytiwdiń bólistiriw nızamınan paydalanıp, tómendegishe jazıp alamız: $k\cdot(2+3)=100$. Bunnan $k=\frac{100}{2+3}=\frac{100}{5}=20$. Endi izlenip atırǵan sanlardı tabamız: $a=20\cdot 2=40$, $b=20\cdot 3=60$.

Juwabı: 40 hám 60.

Sheshilgen másele tómendegishe de ańlatıladı: 100 sanın qatnası 2 niń 3 ke qatnası sıyaqlı bolǵan a hám b sanlarǵa bóliń.

Bul sıyaqlı máseleler tómendegi qaǵıyda boyınsha sheshiledi.

1) $2+3=5$; 2) $\frac{100}{5}=20$; 3) $a=20\cdot 2=40$; 4) $b=20\cdot 3=60$.

Tekseriw: $40+60=100$; $40:60=2:3$.

Juwabı: 40 hám 60.

3- másele. 780 di 1,5; 0,75; 0,4; 1,25 sanlarına proporcional etip, tórt bólekke bóliń.

Sheshiliwi. Izlenip atırǵan sanlardı x_1, x_2; x_3 hám x_4 ler arqalı belgileymiz. Másele shártinen:

$$x_1:x_2:x_3:x_4=1{,}5:0{,}75:0{,}4:1{,}25$$

teńligin jaza alamız.

Bólshek sanlar qatnasın pútin sanlar qatnasına almastıramız:

$$x_1:x_2:x_3:x_4=30:15:8:25.$$

$$k=\frac{780}{30+15+8+25}=\frac{780}{78}=10,\quad x_1=10\cdot 30=300,$$

$$x_2=10\cdot 15=150,\quad x_3=10\cdot 8=80,\quad x_4=10\cdot 25=250.$$

Juwabı: 300, 150, 80, 250.

4- másele. a hám b sanları 4 hám 5 sanlarına keri proporcional. Eger olardıń qosındısı 72 ge teń bolsa, a hám b sanların tabıń.

Sheshiliwi. 72 sanın 4 hám 5 sanlarına keri proporcional bolǵan eki bólekke bóliw usı sandı $\frac{1}{4}$ hám $\frac{1}{5}$ sanlarına tuwrı proporcional etip bóliw degeni.

1) $\frac{\cancel{1}^{5}}{4}+\frac{\cancel{1}^{4}}{5}=\frac{5+4}{20}=\frac{9}{20}$; 2) $72:\frac{9}{20}={}^{8}\cancel{72}\cdot\frac{20}{\cancel{9}_{1}}=160$.

Tuwrı proporcional sanlardı bóleklerge bóliw qaǵıydasına muwapıq a hám b sanların tabamız:

$$a = \frac{1}{4} \cdot 160 = 40, \quad b = \frac{1}{5} \cdot 160 = 32.$$

Juwabı: $a = 40$, $b = 32$.

Bunday máselelerdi sheshiwde usı qaǵıydadan paydalanıladı.

Qanday da bir sandı berilgen sanlarǵa keri proporcional bóleklerge bóliw ushın ol sandı berilgen sanlarǵa keri sanlarǵa tuwrı proporcional etip bóleklerge ajıratıw kerek.

Procentke tiyisli máselelerdi proporciyalar járdeminde sheshiw qolaylı.

5-másele. Gósh pisirilgende massasınıń 35% tin joytadı. 780 g pisken gósh alıw ushın qansha shiyki gósh kerek boladı?

Sheshiliwi. x g shiyki gósh kerek bolsın. Pisirilgen gósh shiyki góshtiń $100\% - 35\% = 65\%$ in quraydı.

Endi shártti jazamız:

$$\begin{array}{lcl} x \text{ g} & — & 100\,\% \\ 780 \text{ g} & — & 65\,\% \end{array}$$

Teńleme dúzemiz hám onı sheshemiz:

$$\frac{x}{780} = \frac{100}{65} \Rightarrow x = \frac{{}^{12}\cancel{780} \cdot 100}{\cancel{65}_{1}} = 1200 \text{ (g)}.$$

780 g pisken gósh alıw ushın 1200 g shiyki gósh alıw kerek.

Juwabı: 1 200 g yaki 1,2 kg.

6-

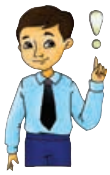

másele. Eritpede 30 g duz hám 170 g suw bar. Eritpede neshe procent duz bar ekenligin tabıń.

*Zattıń eritpedegi procent muǵdarı zattıń eritpedegi (aralaspadaǵı) massasınıń eritpeniń (aralaspanıń) ulıwma massasına qatnasınıń **100%** ke kóbeytilgenine teń:*

$$\textit{Zattıń procent muǵdarı} = \frac{\textit{zattıń massası}}{\textit{eritpeniń massası}} \cdot 100\%$$

Sheshiliwi. Másele shárti boyınsha zat (duz)tıń massası 30 g, eritpeniń (duz + suw) massası bolsa $30 + 170 = 200$ (g). Duzdıń eritpedegi procent muǵdarın tabamız: $\frac{30}{200} \cdot 100\% = 15\%$.

Zattıń eritpedegi procent muǵdarı basqashasına *eritpeniń koncentraciyası* dep te ataladı. «Duzdıń 15% li koncentraciyası» ataması duz eritpesi massasınıń 15% in quraytuǵının bildiredi.

Juwabı: 15%.

Bul tiykarında eki sannıń procent qatnası boladı.

7- másele. 12 % li 300 g eritpege 100 g suw qosıldı. Duzdıń eritpedegi procent muǵdarı qansha boldı?

Sheshiliwi. Dáslepki eritpedegi duzdıń massasın tabamız: $12\% = 0{,}12$, ol jaǵdayda $300 \cdot 0{,}12 = 36$ (g).

Eritpege suw qosılǵanda duzdıń muǵdarı artpaydı, eritpeniń massası bolsa artadı: $300 + 100 = 400$ (g). Bunnan duzdıń eritpedegi procent muǵdarı $\frac{36}{400} \cdot 100\% = 9\%$ ke teń ekenligi belgili.

Máseleni proporciya dúzip te sheshiw múmkin.

$$\begin{array}{lcl} 300 \text{ g} & \text{———} & 12\% \\ 400 \text{ g} & \text{———} & x\% \end{array}$$

Teńleme dúzemiz hám onı sheshemiz: $\frac{300}{400} = \frac{x}{12}$, $x = \frac{300 \cdot 12}{400}$, bunnan $x = 9\%$.

Juwabı: 9%.

8-

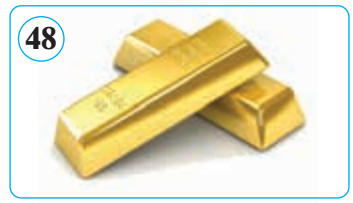

másele. 920 probalı 180 g altın 752 probalı 100 g altın menen qosıp eritildi. Nátiyjede, qanday probalı eritpe payda boldı (48-súwret)?

48

Sheshiliwi. 1-eritpedegi sap altın 180 g nıń 0,92 bólegin, yaǵnıy $180 \cdot 0{,}92 = 165{,}6$ (g) dı quraydı. 2-eritpedegi sap altın bolsa 100 g nıń 0,752 bólegin, yaǵnıy $100 \cdot 0{,}752 = 75{,}2$ (g) dı quraydı. Demek, payda bolǵan eritpedegi sap altın $165{,}6 + 75{,}2 = 240{,}8$ (g) dı quraydı. Eritpeniń ulıwma massası $180 + 100 = 280$ (g) ǵa teń. Onıń probası tómendegige teń:

$$\frac{240{,}8}{280} \cdot 1000 = \frac{240\,800}{280} = 860.$$

Juwabı: 860- probalı eritpe payda bolǵan.

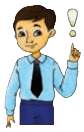

Proba — latınsha «*proba*» sózinen alınǵan bolıp, «*sınap kóriw*», «*bahalaw*» degen mánisti bildiredi.

Altın (yaki platina, gúmis sıyaqlı qımbat bahalı metallar) aralastırılıp tayarlanǵan buyım, bezew massasınıń qanday bólegin sap altın (platina, gúmis) qurawın kórsetiwshi san *proba* dep ataladı.

585. *C* noqatı *AB* kesindisin 3 : 5 qatnasta eki bólekke bóledi. *AB* kesindisiniń uzınlıǵı 48 sm. Hárbir bólektiń uzınlıǵı qansha?

586. *C* noqatı *KM* kesindisin 5 : 4 qatnasta eki bólekke bóledi. *KM* kesindisiniń uzınlıǵı 36 sm. Hárbir bólektiń uzınlıǵı qansha?

587. 840 lı konfetanı 1) 2 : 3; 2) 13 : 8 sıyaqlı qatnasta bóliń.

588.

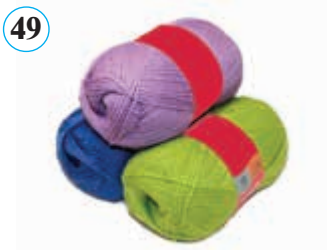

Toqıma jip paxta hám kapronnan ibarat bolıp, olardıń massası 6 : 4 sıyaqlı qatnasta.

1) 1 kg 200 g toqıma jipte qansha paxta bar?

2) 2 kg 500 g toqıma jipte qansha kapron bar (49-súwret)?

49

589. Sawǵanı oraw ushın lenta 4 : 6 qatnasta eki bólekke bólindi. Kishi bólektiń uzınlıǵı 94 sm. Lentanıń uzınlıǵın tabıń.

590.

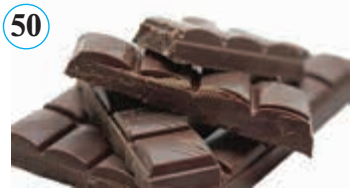

Aǵa hám inisi shokolad plitkasın jaslarına sáykes qatnasta bólip aldı. Aǵası 14 jasta, inisi bolsa 12 jasta.

1) Shokoladtıń neshe bólegin aǵası alǵan?

2) Shokoladtıń neshe bólegin inisi alǵan (50-súwret)?

50

591. 6, 18, 12 sanlarınıń 4, 12, 8 sanlarına proporcional ekenin tekseriń. Proporcionallıq koefficientin tabıń.

592. Arqan 5 : 7 : 13 qatnasta úsh bólekke bólingen. Arqan bóleklerinen eń uzını eń keltesinen 2 m 88 sm ge uzın. Arqannıń hárbir bólegininiń uzınlıǵın tabıń.

593. Úsh sannıń qatnası 2 : 3 : 8 sıyaqlı, olardıń qosındısı bolsa 67,6 ga teń. Usı sanlardan eń úlkeni menen eń kishisiniń ayırmasın tabıń.

594.

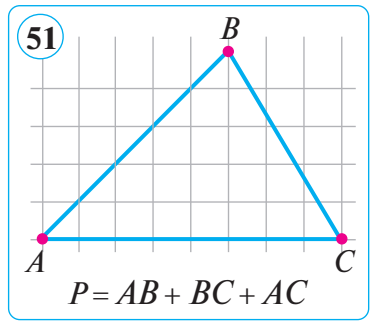

Úshmúyeshliktiń tárepleri 4, 9 hám 6 sanlarına proporcional. Eger: 1) eń qısqa; 2) eń uzın; 3) ortasha tárepi uzınlıqları 36 sm ge teń bolsa, usı táreplerdi tabıń (51-súwret).

595. Nızamlıqtı anıqlap, qatardı jáne 3 sanǵa dawam ettiriń:

5, 10, 20, 40, ..., ..., ...

596. 798 di $\frac{2}{3}$, $\frac{3}{4}$ hám $\frac{4}{5}$ sanlarına tuwrı proporcional etip bóliń.

597. Sonday sanlardı tabıń, x, y, 36 sanları: 1) 3, 1, 1; 2) $\frac{1}{8}$, $\frac{1}{27}$, $\frac{1}{3}$ sanlarına proporcional bolsın.

598. 22,4 sanın: 1) 4 hám 10; 2) 3 hám 5 sanlarına keri proporcional bolǵan eki bólekke ajıratıń.

599. 540 sanın 3, 4 hám 6 sanlarına keri proporcional bolǵan úsh bólekke ajıratıń.

600. 244 sanın 1, 2, 3 hám 5 sanlarına keri proporcional bolǵan tórt bólekke ajıratıń.

601. 765 sanın $\frac{2}{3}$; 4 hám $\frac{1}{2}$ sanlarına keri proporcional bolǵan úsh bólekke ajıratıń.

602.

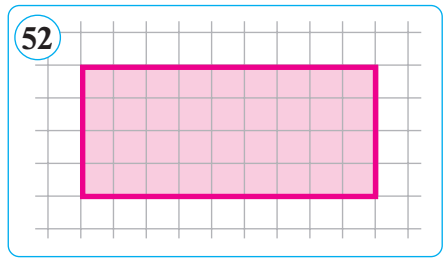

1) 9×4 ólshemli tuwrımúyeshlikti (52-súwret) qalay 2 teńdey formaǵa ajıratıw múmkin? Ajıratıw tek ketek-sheli qaǵaz sızıqları boyınsha ámelge asırılsın.

2) Qaysı jaǵdayda payda bolǵan bóleklerden kvadrat jasaw múmkin boladı?

603. Úsh traktor ushın 2 kúnge 90 *l* janılǵı kerek. Usınday 2 traktor ushın 5 kúnge qansha janılǵı kerek boladı?

604. 6 qoyan ushın 40 kúnge 90 kg jem toplandı. 10 qoyan ushın 50 kúnge qansha jem toplaw kerek?

605. Eni 1,1 m bolǵan 126 m drap gezlemesinen birdey 42 palto tigiw múmkin. Eni 0,9 m bolǵan 110 m draptan neshe sonday palto tigiw múmkin?

606. 18 sıyırǵa 35 kúnge 7,56 t pishen kerek boladı. Usınday kúnlik norma menen 12 sıyırǵa 45 kúnge qansha pishen kerek boladı?

607. Hárqıylı uzınlıqtaǵı qadalardıń hárbiri kesilip, birdey sandaǵı ǵolalarǵa bólindi. Nátiyjede, payda bolǵan ǵolalar sanı kesilgen qadalar sanınan 25 ke kóp shıqtı. Dáslep qadalar neshew bolǵan?

608. Eger 400 g eritpede 16 g duz bolsa, eritpede neshe procent duz bar ekenligin tabıń.

609. 5% li eritpe payda etiw ushın 400 g duzdı qansha suw menen eritiw kerek?

610. 800 g eritpede 50 g as duzı bar. 240 g eritpede qansha as duzı bar?

611. 1 kg suwda: 1) 150 g; 2) 600 g; 1 kg duz eritilse, eritpeniń (duzlı suwdıń) koncentraciyası qansha boladı?

612. Eritpede 84% qalayı, 10% surma, 4% mıs hám 2% vismut bar. 120 kg eritpede usı metallardıń hárbirinen qanshadan boladı?

613. Motociklshi 120 km joldı júrip ótti. Ol joldıń 40% in asfalt jolda 30 km/saat tezlik penen, qalǵan bólegin aldınǵı tezliginen 20% kem tezlik penen topıraq joldı basıp ótti. Motociklshi barlıq joldı qansha waqıtta basıp ótken?

614.

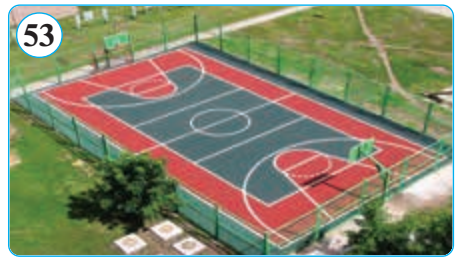

Maydanı 240 m^2 bolǵan basketbol maydanshası sport maydanshasınıń 15% tin quraydı (53-súwret). Sport maydanshasınıń maydanı pútkil mektep maydanınıń 32% in quraydı. Mektep territoriyasınıń maydanın tabıń.

615. Tárepi a ǵa teń kvadrattıń maydanın esaplań, bunda $a = 3$ sm; 5 sm; 8 sm; 10 sm; 15 sm. Kvadrattıń maydanı hám onıń tárepi tuwrı proporcional shamalar bola ala ma? Ne ushın?

616. Polattıń kóleminiń ózgeriwi menen massasınıń ózgeriwi arasındaǵı baylanıs tuwrı proporcional baylanıs boladı. 25 sm^3 polattıń massası 15,6 g bolsa: 1) 12 sm^3 kólemge polat massasınıń qanday san mánisi sáykes keledi? 2) 23,4 g massaǵa polattıń qansha kólemi sáykes keledi?

617. Biyday tartılǵanda 81% i un, 2% i manniy jarması hám 17% i kepek shıǵadı. 2,5 t biydaydan qansha un, manniy jarması hám kepek alınadı?

618. Qıyardı duzlaǵanda: úlken qıyarlar ushın 8% li, ortasha qıyarlar ushın 7% li hám maydaları ushın 6% li duzlı eritpe isletiledi. 1) 10 kg lı; 2) 16 kg lı; 3) 50 kg lı duzlı eritpe tayarlaw ushın qansha duz kerek boladı?

619. Bahası *b* swm bolǵan zatlar aldın 25% ke, soń jáne 20% ke arzanladı, keyin bolsa 20% ke qımbatladı. Házir usı ónim neshe swmnan satılmaqta? Ónimdi dáslepki bahada satıw ushın bahanı neshe procentke qımbatlatıw kerek?

620. Eki dúkánda bir túrdegi konfetalar bir qıylı bahada satıladı. Birinshi dúkán dáslep bahanı 10% ke, bir aydan soń jáne 20% ke arttırdı. Ekinshi dúkán bolsa birden 30% ke arttırdı. Házir bul dúkánlardaǵı konfetalardıń bahası birdey me?

Esletpe: Máseleni sheshiwde qıynalsańız konfetanıń qolaylı bahasın tańlap alıń, soń zárúr ámellerdi orınlań.

621. Aǵash dáryada 6 saat dawamında 14,4 km aralıqqa aǵıp bardı. Bul aǵash 18 km aralıqqa neshe saatta aǵıp baradı? 28,8 km aralıqqa-she?

622. 100 m^3 hawada 21 m^3 kislorod bar. Uzınlıǵı 20 m, eni 12 m hám biyikligi 3,5 m bolǵan sport zalında neshe kub metr kislorod bar?

623.

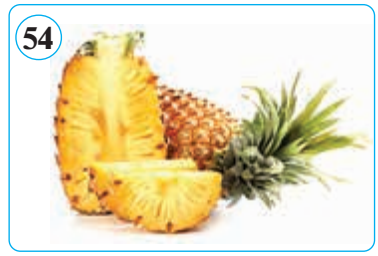

1 dana ananastıń bahası 20% ke arzanlaǵannan keyin 10 000 swm boldı. Ananastıń dáslepki bahasın tabıń (54-súwret).

54

624. Birinshi san 10% ke, ekinshi san bolsa 25% ke arttırıldı. Onda usı eki sannıń kóbeymesi neshe procentke artadı?

625. Temirjoldıń bir bóliminde 8 m uzınlıqtaǵı eski relsler 12 m uzınlıqtaǵı jańa relslerge almastırıldı. Eger 240 eski rels alıp taslanǵan bolsa, onıń ornına jańa 12 metrlik relsten neshewin qoyıw kerek?

626. *C* noqatı *AB* kesindisin 4 : 3 qatnasta eki bólekke bóledi. *AB* kesindisiniń uzınlıǵı 63 sm. Hárbir bólektiń uzınlıǵı qansha?

627. 84 sanın: 1) 5 : 16; 2) 8 : 13; 3) 11 : 10; 4) 2 : 19; 5) 17 : 4; 6) 1 : 6 sıyaqlı qatnasta bóliń.

628. Lenta 8 : 3 qatnasta eki bólekke bólindi. Úlken bóleginiń uzınlıǵı 72 sm. Berilgen lentanıń uzınlıǵı qansha?

629. 120 sanın: 1) 4 : 5 : 3; 2) 15 : 16 : 9 sıyaqlı qatnasta bóliń.

630. Arqan 2 : 4 : 10 qatnasta úsh bólekke bólingen. Arqan bóleklerinen eń kishisi hám eń úlkeniniń uzınlıǵınan 2 m 40 sm qısqa. Arqannıń hárbir bóleginiń uzınlıǵın tabıń.

631. Úshmúyeshliktiń perimetri 120 sm. Eger úshmúyeshliktiń tárepleri 5, 12 hám 13 sanlarına tuwrı proporcional bolsa, onıń táreplerin tabıń.

632. x hám y — keri proporcional shamalar bolsın. Kesteni toltırıń:

x	10		25	8		20	0,5		32	
y		40	$1\frac{3}{5}$		2,5	2		25		4

633. 36,8 sanın 3 hám 7 sanlarına keri proporcional bolǵan eki bólekke ajıratıń.

634. 61 sanın 1, 2, 3 hám 5 sanlarına keri proporcional bolǵan tórt bólekke ajıratıń.

635. Nızamlılıqtı anıqlap, bos ketektegi sandı tabıń (55-súwret).

55

77	*30*	*13*	*28*	*25*	*47*	*16*		*44*

636. Úsh tawıq 3 kúnde 9 máyek tuwadı, 6 tawıq 6 kúnde neshe máyek tuwadı?

637. 84 sanın 4 hám 3 sanlarına keri proporcional bóleklerge ajıratıń.

638. Júkti 1,5 tonnalı 5 mashina menen 6,4 saatta tasıp bolıw rejelestirilgen. Eki tonnalı 2 mashina menen usı júk qansha waqıtta tasıp bolınadı?

639. Kitaptıń bahası 15% ke arzanlattırıldı. Dáslepki bahası: 1) 6 000 swm; 2) 10 000 swm bolǵan kitap endi neshe swmnan satılmaqta?

640. Avtomobil jazda hár 100 km di basıp ótiw ushın 8 *l*, qısta bolsa 8,8 *l* benzin sarplaydı. Qısqı norma jazdaǵıdan neshe procentke kóp?

641. Zerger buyım jasaw ushın altın hám gúmisten 5 : 8 sıyaqlı qatnasta eritpe tayarladı. Eger ol altınnan 20 g alǵan bolsa, eritpeniń massasın tabıń.

75–78 Masshtab

- *AB* aralıǵı kartada 2,5 sm bolsın. Negizinde-she?
- Tashkent hám Termiz qalaları arasındaǵı aralıq 700 km. Kartada bul aralıqqa neshe santimetr sáykes keledi?

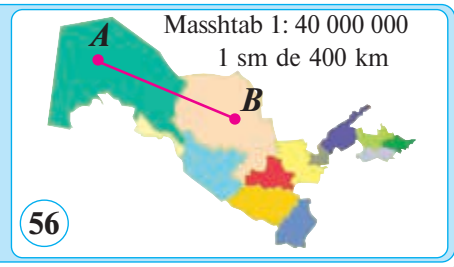

Proporciyanıń jáne bir ámeliy iste qollanıwı sıpatında *masshtab* túsinigi menen tanısayıq.

56-súwrette Ózbekistan Respublikasınıń kartası 1 : 40 000 000 *masshtabta* sızılǵan. Bul jazıw kartanı dúziwde barlıq aralıqlar haqıyqıy ólsheminen 40 000 000 ese kemeyttirilip sızılǵanlıǵın bildiredi. Sonıń ushın kartada 1 sm li kesindiniń uzınlıǵı 40 000 000 sm = 400 km li aralıqqa sáykes keledi. Basqasha aytqanda, kartadaǵı aralıq haqıyqıy ólshemge tuwrı proporcional boladı: $\frac{1}{40\,000\,000} = 0,000000025$. Bul san masshtab — proporcionallıq koefficienti wazıypasın atqaradı.

Qurılajaq imaratlar joybarın dúziwde, mashinalardıń sızılmaların tayarlawda, kartalar dúziwde masshtabtan paydalanıladı. Bunda qolaylı masshtab tańlanıp, barlıq ólshemler *kishireyttiriledi*.

Sızılmadaǵı qálegen kesindiniń uzınlıǵı hám oǵan (turmısta) sáykes keletuǵın haqıyqıy uzınlıq tuwrı proporcional shamalar boladı.

Masshtab — sızılmadaǵı ólshemlerdiń haqıyqıy ólshemine qatnası bolıp tabıladı.

Masshtab — sızılmadaǵı ólshem haqıyqıy ólshemnen neshe ese kishi ekenligin kórsetiwshi san.

Kartada, sızılmalarda M 1 : 100, M 1 : 1000, ... sıyaqlı jazıwlar ushıraydı. Olar — sızılmanıń, kartanıń masshtabı.

Mısalı, M 1 : 1 000 jazıwı sızılmadaǵı ólshemlerdiń haqıyqıy ólshemge qatnası 1 : 1000 túrinde ekenligin, yaǵnıy haqıyqıy shamanı biliw ushın sızılmadaǵı ólshemdi 1000 ǵa kóbeytiw (1000 ese arttırıw) kerekligin bildiredi.

Kishi buyımlardıń ólshemlerin úlkeytip kórsetiw ushın 10 : 1; 100 : 1, ... sıyaqlı masshtablardan paydalanıladı. Bunday masshtab haqıyqıy ólshemleri sızılmada, súwrette 10 ese, 100 ese, ... úlkeygenin bildiredi.

1-másele. Sızılmanıń masshtabı 1 : 400. Sızılmada sport maydanınıń uzınlığı 50 sm, eni 40 sm bolsa, onıń haqıyqıy ólshemleri qanday?

Sheshiliwi: Sport maydanınıń haqıyqıy uzınlığı x sm bolsın. Proporciya dúzemiz:

$$50 : x = 1 : 400, \quad \text{bunnan} \quad x = 50 \cdot 400 = 20\,000 \text{ (sm)} = 200 \text{ (m)}.$$

Maydan eniniń haqıyqıy uzınlığı y sm bolsın. Onda:

$$40 : y = 1 : 400, \quad \text{yaǵnıy} \quad y = 40 \cdot 400 = 16\,000 \text{ (sm)} = 160 \text{ (m)}.$$

Juwabı: Sport maydanınıń uzınlığı 200 m, eni 160 m.

Máseleni qısqasha jol menen de sheshiw múmkin. Masshtabtıń mánisi boyınsha, haqıyqıy uzınlıqtı tabıw ushın sızılmadaǵı uzınlıqtı 400 ge kóbeyiw kerek.

$$50 \cdot 400 = 20\,000 \text{ (sm)} = 200 \text{ (m)}; \quad 40 \cdot 400 = 16\,000 \text{ (sm)} = 160 \text{ (m)}.$$

2-másele. Shıbın-shirkeydiń qanatlarınıń uzınlıqları 50 : 1 masshtabta 15 sm ge teń. Onıń haqıyqıy uzınlığı qansha?

Sheshiliwi. Shıbın-shirkey qanatlarınıń haqıyqıy uzınlığı 50 ese úlkeyttirilip kórsetilgen. Dáslep shıbın-shirkey qanatları uzınlığın millimetrlerde ańlatamız: 15 sm = 150 mm, shıbın-shirkeydiń negizgi (óziniń) uzınlığın x mm dep belgileymiz.

Proporciya dúzemiz hám onı sheshemiz:

$$50 : 1 = 150 : x, \quad x = 150 : 50 = 3 \text{ (mm)}.$$

Juwabı: shıbın-shirkey qanatlarınıń negizgi uzınlığı 3 mm ge teń.

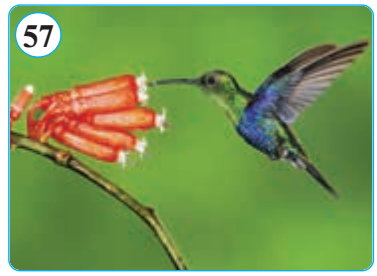
57

3-másele. Dúnyadaǵı eń kishkene qus kolibri esaplanadı. Ol tumsığınıń ushınan quyrığınıń ushına shekem 6 sm keledi. Kolibri qusınıń sızılmadaǵı ólshemi: 1) 3 sm; 2) 2 sm; 3) 1,5 sm etip kórsetilgen, dep alayıq. Qus súwrette neshe ese kishireytilgen (57-súwret)?

Sheshiliwi. 1-jaǵdaydı kórip shıǵamız. Kolibri qusınıń uzınlığı k ese kishireytilgen, dep alayıq. Bólegi boyınsha sannıń ózin tabıw ushın sol sandı oǵan sáykes keliwshi sanǵa bóliw kerekligin bilesiz. Solay etip, qustıń haqıyqıy uzınlığı $k = 6 : 3 = 2$ (ese) kishireytilgen yaki sızılmanı sızıwda 1 : 2 masshtabtan paydalanılǵan.

Juwabı: sızılma 1 : 2 (1 : 3; 1 : 4) masshtabta sızılǵan yaki 2 ese (3 ese; 4 ese) kishireytilgen.

4-

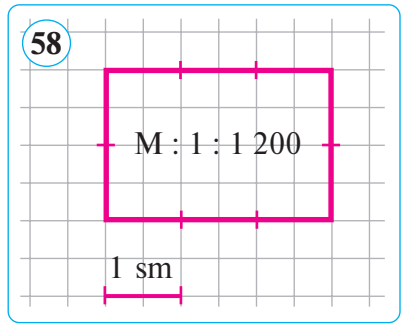

másele. Júzim baǵı tuwrımúyeshlik formasında bolıp, onıń uzınlıǵı 360 m, eni bolsa 240 m ge teń. 1 : 1200 masshtablı sızılmadaǵı baǵdıń ólshemi qanday boladı (58-súwret)?

Sheshiliwi. Baǵdıń haqıyqıy ólshemleri sızılmada 1200 ese kishireytip kórsetilgen.

Demek, sızılmada baǵdıń uzınlıǵı $\frac{360\text{ m}}{1200} = \frac{3\text{ m}}{10} = \frac{300\text{ sm}}{10} = 30$ sm ge teń. Eni bolsa $\frac{240\text{ m}}{1200} = \frac{2\text{ m}}{10} = \frac{200\text{ sm}}{10} = 20$ sm di quraydı.

Máseleni proporciya dúzip sheshiwge de boladı. Uzınlıqtıń sızılmadaǵı uzınlıǵın x sm dep alsaq. Másele shártine sáykes proporciya dúzemiz, bunda 360 m = 36 000 sm ekenligin esapqa alıw kerek, sebebi ólshemler sızılmada santimetrlerde beriledi:

$x : 36\,000 = 1 : 1\,200$, bunnan $1\,200x = 36\,000$, yaǵnıy $x = 30$ (sm).

Baǵdıń sızılmadaǵı enin y dep alsaq, talqılawlar boyınsha, $y : 24\,000 = 1 : 1\,200$, bunnan $1\,200y = 24\,000$, $y = 20$ (sm).

Juwabı: Sızılmada baǵdıń uzınlıǵı 30 sm, eni 20 sm boladı.

642. 1) Masshtab degende neni túsinesiz? Mısallar keltiriń.
2) 1 : 1, 1 : 100, ... sıyaqlı masshtablar menen 10 : 1, 100 : 1, ... sıyaqlı masshtablarınıń parqı nede?

643. Jer maydanı kartasında masshtab 1 : 1 000 dep kórsetilgen. Kartadaǵı eki noqat arasındaǵı aralıq: 1) 1 sm; 2) 1,7 sm; 3) 4 sm; 4) 5,5 sm; 5) 7 sm; 6) 10 sm ge teń. Haqıyqıy aralıqlardı esaplań.

644. 1 : 200 masshtabta: 1) uzınlıǵı 5 m li kesindini; 2) radiusı 3,2 m li sheńberdi súwretleń.

645. Tashkent hám Namangan qalaları arasındaǵı aralıq 432 km. 1 : 2 000 000 masshtablı kartada bul aralıq qansha boladı?

646. Kartada 2,7 sm uzınlıqtaǵı kesindige 54 km li aralıq sáykes keledi. Eger kartada eki qala arasındaǵı aralıq 12,6 sm bolsa, olar arasındaǵı aralıq negizinde neshe kilometr?

647. Sızılmanıń masshtabı 1 : 500. Sızılmada uzınlıǵı 40 sm, eni bolsa 30 sm bolǵan tuwrımúyeshlik formasındaǵı sport maydanınıń haqıyqıy uzınlıqları qansha boladı?

648.

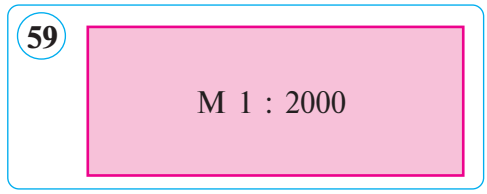

59-súwrette tuwrımúyeshlik kórinisindegi jer maydanları súwretlengen. Zárúr ólshemlerdi orınlap, jer maydanınıń perimetri hám maydanın tabıń.

649.

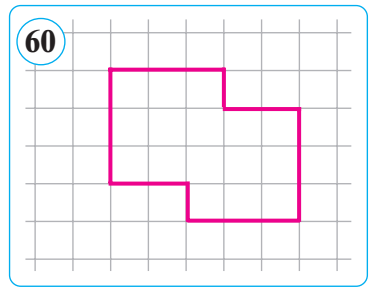

1) Ketekli qaǵazda súwretlengen formanı teń eki formaǵa bóliwdi kórsetiń (60-súwret). Ketek sızıqları boyınsha kesiwge ruqsat etiledi.

2) Payda bolǵan jaǵdaylardıń qaysı birinde teńdey eki formadan kvadrat jasaw múmkin?

650. 1 : 200 masshtablı sızılmada úydiń biyikligi 30 sm. Úydiń haqıyqıy biyikligi neshege teń?

651. Bóliwdi orınlamastan, 300 300 · 1 008 + 3 003 · 100 900 qosındısınıń 2017 ge bóliniwin dálilleń.

652. Kartanıń masshtabı 1 : 10 000 000. Eger jerdegi aralıq 50 km; 150 km; 1000 km bolsa, kartadaǵı kesindiniń uzınlıǵı qansha boladı?

653. 1 : 500 000 masshtablı kartada eki awıl ortasındaǵı aralıq 24 sm ge teń. Bul aralıq 1 : 200 000 masshtablı kartada qansha bolıwın tabıń.

654. Biyday sebiw norması 1 gektarǵa 0,24 tonnanı quraydı. 1 : 10 000 masshtablı planda uzınlıǵı 12 sm hám eni 10 sm bolǵan tuwrımúyeshlik kórinisindegi maydanǵa sebiw ushın qansha biyday kerek boladı?

655. Zıǵır tuqımın sebiw norması 1 gektarǵa 0,5 c ge teń. Planda uzınlıǵı 20 sm, eni 15 sm bolǵan tuwrımúyeshlik maydanǵa sebiw ushın qansha zıǵır tuqımı kerek boladı? Masshtab 1 : 10 000.

656. 1 : 3 masshtabta orınlanǵan sızılmada tuwrımúyeshliktiń uzınlıǵı 24 sm, eni bolsa 19,2 sm ge teń. Usı tuwrımúyeshliktiń 1 : 12 masshtablı sızılmada uzınlıǵı hám enininń uzınlıǵı qansha boladı? 1 : 18 masshtabta-she?

657.

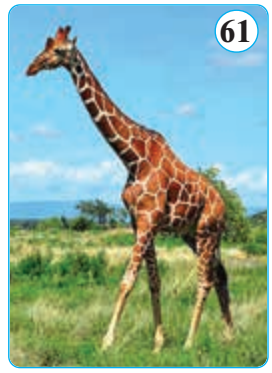

Afrika qorıqxanalarında dúnyadağı eń biyik jiraflardı ushıratıw múmkin. Olardıń boyı 6 m ge shekem jetedi. 61-súwrettegi jiraftıń boyı 4 sm ge teń. Jiraf súwrette neshe ese kishireytilgen? Masshtabtı anıqlań.

658. Kartanıń masshtabı 1 : 1 500 000. Kartada 12,8 sm li kesindi kórinisinde súwretlengen haqıyqıy aralıqtı motociklshi 2 saat 40 minutta basıp ótti. Onıń tezligi qanday bolǵan?

659. Sport zalınıń planı tárepi 50 sm hám 30 sm bolǵan tuwrımúyeshlik formasında. Eger plan masshtabı 1 : 120 bolsa, zaldıń ólshemler (uzınlıǵı hám eni)in anıqlań.

660. Eki qala ortasındaǵı aralıq 500 sm. Kartada bul aralıq 25 sm bolsa, karta qanday masshtabta sızılǵan.

661. Baǵ tuwrımúyeshlik formasında bolıp, onıń sızılmadaǵı uzınlıǵı 30 sm, eni 40 sm. Sızılma 1 : 1 000 masshtabta sızılǵan bolsa, baǵdıń negizindegi perimetrin tabıń.

662. 40 km aralıqqa sızılmada 20 sm tuwrı keledi. Sızılmada eki awıl arasındaǵı aralıq 16 sm bolsa, negizinde bul awıllar ortasındaǵı aralıq neshe kilometr boladı?

663. Shıbın-shirkey súwrette 6 sm etip kórsetilgen. Onıń haqıyqıy úlkenligi 0,5 sm. Shıbın-shirkey súwrette neshe ese úlkeyttirilgen?

664.

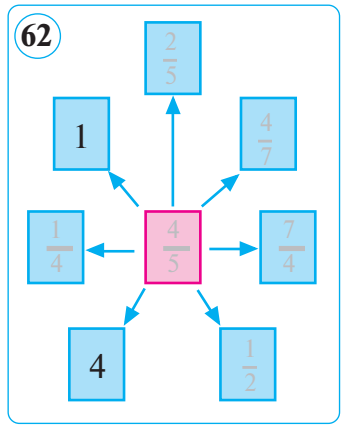

Oraydaǵı sandı qalǵan sanlarǵa bóliń (62-súwret).

665. Maydanı 5 ga bolǵan maydannıń tárepleri 25 sm hám 20 sm bolǵan tuwrımúyeshlik formasındaǵı planın sızıw ushın qanday masshtab kerek?

666. Bólme pishini tárepleri 5 sm hám 3 sm bolǵan tuwrımúyeshlik kórinisine iye. Eger plannıń masshtabı 1 : 300 bolsa, bólmeniń uzınlıǵın hám enin anıqlań.

667. Pishinniń masshtabı 1 : 200. Eger jerdegi aralıq 20 m; 50 m; 250 m bolsa, olarǵa planda tuwrı keliwshi kesindilerdiń uzınlıqları qanday boladı?

668. Digirmanda tartılǵanda biydaydan 80%, arpadan bolsa 75% un shıǵadı. 4 c biyday hám 5 c arpa digirmanda tartıldı. Qaysı dánnen kemirek un shıqqan?

669. Poezddıń tezligi 60 km/saat. Masshtabı 1 : 2 000 000 bolǵan kartada 30 sm li kesindi sıpatında súwretlengen haqıyqıy aralıqtı usı poezd neshe saatta basıp ótedi?

670. Avtomobildiń tezligi 80 km/saat. Masshtabı 1 : 1 000 000 bolǵan kartada 24 sm li kesindi sıpatında súwretlengen haqıyqıy aralıqtı avtomobil neshe saatta basıp ótedi?

671.

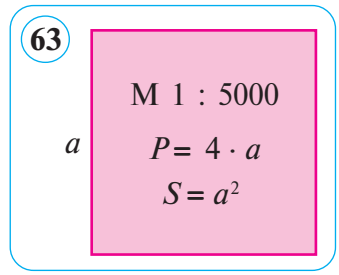

63-súwrette kvadrat kórinisindegi jer maydanınıń planı súwretlengen. Kerekli ólshewdi orınlap, jer maydanınıń haqıyqıy perimetrin hám maydanın tabıń.

672. Sırdáryanıń uzınlıǵı 2 137 km ge teń. Onı júzlikler tańbasına shekem dóńgelekleń. Eger kartanıń masshtabı 1 : 2 500 000 bolsa, dáryanıń kartadaǵı uzınlıǵı shama menen qanshaǵa teń?

673. Tashkent teleminarasınıń súwrettegi biyikligi 7,5 sm di quraydı. Teleminaranıń haqıyqıy biyikligi 375 m. Teleminara súwrette neshe ese kishireytilip súwretlengen?

674. Tómendegi kesteniń 1-qatarında kvadrattıń tárepiniń uzınlıǵı, 2-qatarda bolsa onıń perimetri kórsetilgen. Usı kesteni toltırıń.

a	4	50		1,5			2,4		3,5		9
P			36		4,4	0,1		5,2		28	

675. Tashkent hám Termiz qalaları ortasındaǵı aralıq 700 km. Bul aralıq kartada 70 sm ge tuwrı keledi. Kartanıń masshtabın tabıń.

676. Maydanı 20 ga bolǵan egis maydanınıń ólshemleri 50 sm hám 40 sm li tuwrımúyeshlik formasındaǵı planın sızıw ushın masshtabtı qalay tańlaw kerek?

Inglis tilin úyrenemiz!

masshtab — scale | **tezlik** — speed | **proporciya** — proportion
waqıt — time | **nisbat** — ratio | **procent** — percentage

TEST 5 Ózińizdi sınap kóriń!

1. C noqatı AB kesindisin sonday eki bólekke ajıratqan, bunda $AC = 16$ sm hám $BC = 8$ sm. $\frac{AC}{AB}$ qatnasın tabıń.

A) $\frac{2}{3}$; B) $\frac{3}{2}$; D) 2; E) $\frac{1}{2}$.

2. Qatnaslardan qaysı biri 6 km diń 800 m ge qatnasın ańlatadı?

A) 400 : 3; B) 3 : 400; D) 2 : 15; E) 15 : 2.

3. Qaysı qatnaslar proporciya payda etedi?

1) 26 : 5,2 hám 39 : 7,8;
2) 7,5 : 2,5 hám 2,5 : 1,5;
3) 10,5 : 3 hám 31,5 : 9;
4) 1 : 2 hám 1,6 : 3,5.

A) 1; 3; B) 1; 2; D) 3; 4; E) 2; 4.

4. Proporciyanıń belgisiz aǵzasın tabıń: $22{,}5 : x = 45 : 6$.

A) 2,5; B) 6; D) 3; E) 4,5.

5. Piyada saatına 4 km tezlik penen júrip baratır. Sonday tezlik penen ol 2 saat 45 minutta neshe kilometr joldı basıp ótedi?

A) 9,4 km; B) 8,6 km; D) 10 km; E) 11 km.

6. Mashina saatına 72 km tezlik penen 3 saat 20 minut júrdi. Ol usı aralıqtı 2 saat 40 minutta ótiwi ushın qanday tezlik penen júriwi kerek?

A) 96 km/saat; D) 90 km/saat;
B) 85 km/saat; E) 100 km/saat.

7. Eki qala arasındaǵı aralıq 480 km. Kartanıń masshtabı 1 : 1 000 000. Kartada bul qalalar arasındaǵı aralıq qansha boladı?

A) 4,8 sm; B) 24 sm; D) 96 sm; E) 48 sm.

8. Tuwrımúyeshlik formasındaǵı baǵdıń 1 : 200 masshtablı sızılmasındaǵı ólshemleri 50 sm hám 60 sm ge teń. Baǵdıń maydanın tabıń.

A) 1,2 ga; B) 0,6 ga; D) 6 ga; E) 1 ga.

Tariyxıy maǵlıwmatlar

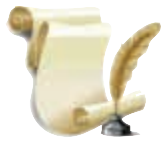

Proporciya latınsha «proportio» sózinen alınǵan bolıp, «ólshemli» degen mánini bildiredi.

Ullı grek alımı Evklidtiń «Negizler» miynetinde proporciyalar teoriyasına keń orın berilgen. Evklid $a : b = c : d$ proporciyasınan tómendegi «*tuwındı proporciyalar*»dı keltirip shıǵaradı:

$$b : a = d : c; \quad a : c = b : d; \quad (a + b) : b = (c + d) : d;$$
$$(a - b) : b = (c - d) : d; \quad a : (a - b) = c : (c - d).$$

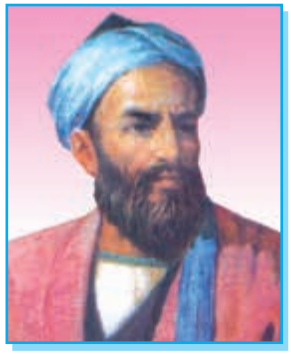

Abu Rayhan Beruniy
(973 — 1048)

Ullı alım, jerlesimiz **Abu Rayxan Beruniy** (973—1048) matematika hám basqa pánlerge tiyisli kóplep miynetler jazǵan. Qatnaslar teoriyasına tiyisli miynetleri úlken ámeliy áhmiyetke iye.

Berilgen úsh a, b, c sanı boyınsha $a : b = c : x$ proporciyadan belgisiz san x tı tabıw qaǵıydası «úsh shama qaǵıydası» atı menen belgili bolǵan. Bul qaǵıyda Beruniydiń miynetlerinen birinde keltirilgen. Beruniy 5, 7 hám hátteki 15, 17 shaması ushın da usı sıyaqlı qaǵıydalardı qollanıw jolların kórsetken. Usı orında Beruniydiń máselelerinen birin kórip shıǵayıq.

Abu Rayxan Beruniy máselesi. Gerbishtiń ólshemleri 5, 4, 3 uzınlıq birligine teń. Bunday 30 gerbishtiń bahası 60 dirham. Ólshemleri 8, 6, 2 uzınlıq birligine teń 20 gerbishtiń bahası neshe dirham boladı?

5	**8**
4	**6**
3	**2**
30	**20**
60	***x***

Sheshiliwi. Izlenip atırǵan pul muǵdarı x dirham bolsın. Berilgen maǵlıwmatlar kestege tómendegishe jaylastırıladı:

Soń usı teńleme jazıladı: $\frac{60}{x} = \frac{30}{20} \cdot \frac{3}{2} \cdot \frac{4}{6} \cdot \frac{5}{8}$.

Bul teńlemeden belgisiz x tı tabamız: $x = \frac{60 \cdot 20 \cdot 2 \cdot 6 \cdot 8}{30 \cdot 3 \cdot 4 \cdot 5}$, bunnan $x = 64$ (dirham).

Juwabı: 64 dirham.

Máseleniń bunday ápiwayı hám ańsat sheshiliwi Beruniyge tiyisli. Bul sheshim alımnıń «Hind rashiklari haqida kitob»ında berilgen.

Bul máseleni ózińiz sheshiń:

Uzınlıǵı 18 m, eni 0,8 m hám biyikligi 2,1 m bolǵan diywaldı tiklew ushın 16 800 dana gerbish kerek boldı. Sonday 12 800 gerbish penen uzınlıǵı 15 m, eni 0,6 m diywal órilse, onıń biyikligi qansha boladı? (Juwabı: 1 metr).

V bap. Oń hám teris sanlar. Pútin sanlar

81— 83 Oń hám teris sanlar. Pútin sanlar haqqında túsinik

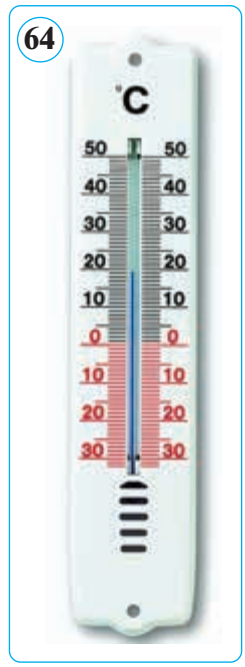

64

Hawa temperaturasın ólsheytuǵın ásbap — termometrdi kórgensiz, onıń dúzilisin bilesiz (64-súwret).

• Sanaq bası sıpatında ne alınǵan?

• Jazılǵan basqa sanlar neni ańlatadı?

• Termometr qanday temperaturanı kórsetip turıptı?

— Nege ayırım sanlar eki márte jazılǵan?

«Búgin temperatura qanday?» degen sorawǵa «3 gradus jıllı», «5 gradus suwıq» sıyaqlı juwaplardı esitkensiz.

Temperaturanı ólshewde sanaq bası sıpatında suwdıń muzlaw temperaturası qabıl etilgen. Sonıń ushın da, «3 gradus jıllı», «5 gradus suwıq» sózleriniń ornına, sáykes túrde, «nolden 3 gradus joqarı», «nolden 5 gradus tómen» sózleri yaki +3°C, –5°C qollanılıwı múmkin.

Solay etip, temperaturanı ólshewde *teris* natural sanlar jeterli emes, bunıń ushın – 1; – 2; – 3 hám t.b. jańa sanları zárúr. Bunday sanlar *teris sanlar* delinedi.

Mısal. + 4; – 4; + 9; – 2 sanların oqıń. Olardan qaysıları oń, qaysıları teris?

Oń hám teris sanlar tek temperaturanı ólshewde ǵana emes, bálki geografiyalıq biyikliklerdi teńiz qáddi menen salıstırıwda, ekonomikalıq máselelerde ushırasadı.

Natural sanlar (1, 2, 3, ...), oǵan qarama-qarsı sanlar (–1, –2, –3, ...) hám nol (0) *pútin sanlar* dep ataladı.

..., –3, –2, –1, 0, 1, 2, 3, ... sanlar qatarı *pútin sanlar qatarı* dep ataladı.

Pútin sanlar qatarında 0 sanınan ońda jaylasqan 1, 2, 3, ... sanları *natural* yaki *pútin oń sanları* dep ataladı.

Pútin sanlar qatarında 0 sanınan shepte jaylasqan –1, –2, –3, ... sanları *pútin teris sanlar* dep ataladı.

Pútin sanlar qatarı (kópligi, kompleksi) Z háribi menen belgilenedi:

$$Z = \{..., -1, 0, 1, ...\}.$$

0 sanı natural (pútin oń) sanlardı pútin teris sanlardan ajıratıp turadı.

677. 1) Pútin sanlar dep nege aytıladı?
2) Pútin sanlar qatarı degende neni túsinesiz?
3) Pútin oń hám teris sanlar dep nege aytıladı?

678. «+» hám «–» belgilerin qollanıp, tekstte ushırasqan sanlardı jazıń:

1) Ózbekistanda qıs suwıq keledi, jaz bolsa ıssı hám uzaq dawam etedi. Eń suwıq ay — yanvardıń ortasha temperaturası Ústirtte 9° suwıq, Qızılqum shóliniń qubla bóliminde 0°, Ózbekistannıń shetki qubla bóliminde bolsa 2° — 3° suwıqtı quraydı. Tawlarda hawa temperaturası, tiykarınan jerdiń teńiz qáddinen biyikligine baylanıslı. Jaz aylarında tegisliklerde hawa temperaturası kem ózgeredi: iyul ayınıń (eń ıssı ay) ortasha temperaturası Ústirtte nolden 26° — 27° joqarı, Termizde 30° ıssıǵa shekem ózgeredi. Tawlarda bolsa hár 100 m joqarıǵa kóterilgen sayın temperatura orta esapta 0,65° — 0,70° qa kemeyip baradı. Ózbekistannıń eń arqa bóliminde ortasha eń tómen hawa temperaturası 30° suwıqtı quraydı. Ayırım jılları temperatura nolden 40° suwıqqa shekem páseygen. Termiz átirapında 20° suwıqtan tómen temperatura baqlanbaǵan. Bul jerde kóbinese qıs jıllı keledi.
2) Qızılqumda jaylasqan Mıńbulaq oypatlıǵı Ózbekistanda eń tómen noqatı esaplanadı (teńiz qáddinen 12 m tómen).
3) Hisar dizbegindegi shıńı (teńiz qáddinen 4 688 m joqarı) Ózbekistannıń eń biyik noqatı esaplanadı.

679. Kúndiz hawa temperaturası +22°C boldı. Keshte temperatura 10°C ǵa tómenlep, azanda 7°C ǵa kóterildi. Azanda hawa temperaturası qansha boldı?

680. Ózbekistandaǵı eń biyik noqat, teńiz qáddinen 4 688 m bálent (Hisar dizbegi, Surxandárya wálayatı), eń tómengi noqatı teńiz qáddinen 12 m tómen (Mıńbulaq oypatlıǵı). Eń tómen hám eń biyik noqatlar arasındaǵı parıq qansha?

681. Isbilermen 4 kóylek satıp alıp, keyninen olardı sattı. Hárbir kóylekten ol qanday dáramat yaki joǵaltıwǵa iye boldı? Tómendegi kestelerdi dápterińizge kóshirip, tiyisli keteklerdi toltırıp jazıń. Oń táreptegi kestede «+» yaki «–» belgilerin qollawdı umıtpań!

	Satıp alıw bahası (swm)	Satıw bahası (swm)	Dáramat (swm)	Joǵaltıw (swm)
1.	115 000	120 000		
2.	122 000	120 000		
3.	50 000	48 000		
4.	45 000	48 000		
Jámi				

Satıp alıw bahası	Satıw bahası (swm)	Sawda nátiyjesi (swm)
115 000	120 000	
122 000	120 000	
50 000	48 000	
45 000	48 000	

682. Kestedegi kóp noqattıń ornına «+» yaki «–» belgilerinen sáykesin qoyıp, toltırıń:

Qala atı	Teńiz qáddinen biyikligi	Yanvar ayındaǵı ortasha temperatura, °C da	Iyun-iyul aylarındaǵı ortasha temperatura, °C da
Marǵılan	475 m = …	4°C suwıq = …	25°C jıllı = …
Namangan	450 m = …	7°C suwıq = …	26°C jıllı = …
Nawayı	347 m = …	6°C jıllı = …	28°C jıllı = …
Jızzax	460 m = …	1°C suwıq = …	32°C jıllı = …
Samarqand	695 m = …	10°C jıllı = …	35°C jıllı = …

683. Termometrdiń súwretin sızıń. Onda tómendegi temperatura kórsetkishlerin belgileń:

+ 12 °C, – 3 °C, + 1 °C, – 8 °C, + 5 °C, + 9 °C.

684. Avtobusqa bir bándirgide a adam minip, ekinshi bándirgide b adam túsdi. Avtobustaǵı jolawshılar sanı qanshaǵa ózgergenin jazıń.

1) $a = 5$, $b = 3$; 2) $a = 10$, $b = 12$; 3) $a = 7$, $b = 1$;

4) $a = 4$, $b = 9$ mánislerinde juwaptıń mánisin túsindiriń.

Qanday jaǵdaylarda másele sheshimge iye emes?

685. Kestedegi kóp noqattıń ornına gáptiń mánisine sáykes sózlerdi jazıń:

Gáp	Onıń mánisi
Temperatura – 7°C ǵa ózgeredi.	Temperatura 7°C ǵa ... .
Jawınnan keyin dárya qáddi + 12 sm ge ózgerdi.	Jawınnan keyin dárya qáddi 12 sm ge ... .
Buyım – 5000 swm «payda» menen satıldı.	Buyım 5000 swm ... menen satıldı.
Dáramat 0 swm boldı.	Ónim satılǵanda ... kóril-medi.

686. Fayzulla atada a swm bar. Ol usı puldan b swmdı kommunal tólemlerine sarpladı. Tólemler ámelge asırılǵannan soń Fayzulla atada qansha pul qaladı? Esaplań, bunda:
1) $a = 50\,000$, $b = 36\,000$; 2) $a = 25\,000$, $b = 25\,000$;
3) $a = 40\,000$, $b = 60\,000$. Qanday jaǵdaylarda másele sheshimge iye emes? Juwabıńızdı túsindiriń.

687. Birneshe natural sannıń qosındısı hám kóbeymesi 10 ǵa teń. Usı sanlardı tabıń.

688. Ańlatpanıń mánisin tabıń:

$$\left(1-\frac{1}{2}\right)\cdot\left(1-\frac{1}{3}\right)\cdot\left(1-\frac{1}{4}\right)\cdot\ldots\cdot\left(1-\frac{1}{99}\right)\cdot\left(1-\frac{1}{100}\right).$$

689. Oń, kemeyiwshi hám teris sózlerinen qaysı biri artıqsha?

690. Tuwrımúyeshliktiń maydanı 33 sm^2 qa, perimetri bolsa 28 sm ge teń. Sol tuwrımúyeshliktiń táreplerin tabıń.

691. Sayaxatshılar toparındaǵı er adamlardıń hayal adamlar sanına qatnası 3 : 4. Tómende keltirilgen sanlardan qaysı biri topardaǵı sayaxatshılar sanına teń bola almaydı?
A) 28 B) 21 D) 23 E) 35.

692. Kúndizi hawa temperaturası +12 °C boldı. Keshqurın temperatura 15 °C ǵa tómenlep, azanda 6 °C ǵa kóterildi. Azanda hawa temperaturası qansha boldı?

693.

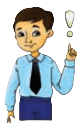

Termometrdiń súwretin sızıp, onda tómendegi temperatura kórsetkishlerin belgileń:

+ 10°C, + 7°C, + 3°C, 0°C, – 1°C, – 5°C, – 10°C.

Oń san aldına, ádette, plus belgisi qoyılmaydı, biraq teris san aldına minus belgisin álbette qoyıw kerek.

694. Usı -4; -7; 15; 0; -19; 11; -21; 3; -25; 25 sanları arasınan oń hám teris sanlardı ajıratıp jazıń.

695. Ulzada házir 18 jasta. 1) 10; 2) 8; 3) 7; 4) 11 jıl aldın ol neshe jasta bolǵan? Juwaptıń mánisin túsindiriń.

696. Metronıń «Alisher Nawayı» bándirgisinde vagonlarǵa barlıǵı bolıp k jolawshı mindi, n jolawshı bolsa vagonlardan tústi. Jolawshılar sanı qanshaǵa ózgergenin jazıń.

1) $k = 70$, $n = 80$; 2) $k = 50$, $n = 40$; 3) $k = 65$, $n = 50$;

4) $k = 72$, $n = 72$ mánislerde juwaptıń mánisin túsindiriń.

697. Kóshe temperaturası $-7°C$, úy temperaturası bolsa $+26°C$. Úy temperaturası kóshe temperaturasınan neshe gradus parıqlanadı?

698. Aygúl apanıń a swm pulı bar, dúkándaǵı ol almaqshı bolǵan buyım b swm eken. Eger: 1) $a = 15\,000$, $b = 11\,000$; 2) $a = 14\,000$, $b = 14\,000$; 2) $a = 15\,000$, $b = 17\,000$ bolsa, Aygúl apa bul jaǵdaylardan qaysı birinde buyımlardı satıp ala aladı? Qaysı jaǵdayda satıp ala almaydı? Eger buyımdı satıp alıwǵa jetpegen puldı keyin tólew shárti menen alsa, ol neshe swm qarız bolıp qaladı?

699. Hawa rayı temperaturası kórsetkishlerin «+» hám «–» belgilerinen paydalanıp jazıń:

1) 36°C ıssı;
2) 18°C suwıq;
3) 17°C ıssı;
4) 1°C suwıq;
5) 7°C suwıq;
6) 1 °C jıllı.

84–85 Koordinata tuwrı sızıǵı. Oń hám teris sanlardı san kósherinde sáwlelendiriw

Termometr shkalası, ádette, tik jaylasqan bolsa da, onıń nolden joqarı bólimi koordinata nurına uqsaydı.

Termometrdi gorizontal jaǵdayda qoysaq, ondaǵı oń sanlar 0 den oń tárepte, teris sanlar bolsa 0 den shep tárepte jaylasqan boladı.

Bunda O noqattan *ońdaǵı* baǵıttı *oń* baǵıt, O noqattan *sheptegi* baǵıttı *teris* baǵıt, dep qabıl etemiz. *Gorizontal* tuwrı sızıqta *oń* baǵıttı *shepten ońǵa, vertikal* tuwrı sızıqta bolsa *tómennen joqarıǵa* qarap kórsetiw qabıl etilgen. *Oń* baǵıt, ádette, *strelka* (*kósher ushı*) járdeminde kórsetiledi. Oǵan qarama-qarsı baǵıt *teris* baǵıt delinedi.

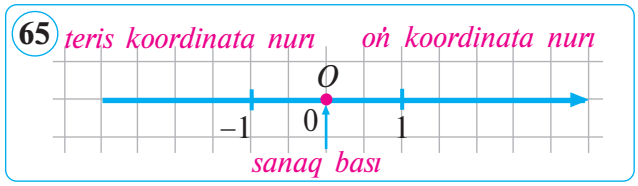

Sanaq bası — *O* noqatı koordinata kósherin eki nurǵa ajıratadı. Nolden oń tárepke baǵıtlanǵan nur *oń koordinata nurı (oń yarım kósher)* dep ataladı. Nolden shep tárepke baǵıtlanǵan nur *teris koordinata nurı (teris yarım kósher)* dep ataladı (65-súwret).

«Nol» latınsha **«nullus» — «hesh nárse»** degen mánini bildiredi.

Soń *birlik kesindisini* tańlaymız. *O* noqattan baslap koordinata tuwrı sızıǵında *hár eki* baǵıt boyınsha *birlik kesindini* qoyamız: sanaq basınan ońdaǵı bóliniw noqatlarına 1, 2, 3, ... *oń* (*natural*) sanlardı, sheptegi bóliniw noqatlarına –1, –2, – 3, ... *teris* sanlardı qoyamız.

Tuwrı sızıq onda tańlanǵan *sanaq bası, baǵıt* hám *birlik kesindi* menen birgelikte *koordinata tuwrı* sızıǵı dep ataladı.

O noqatına nol sanı sáykes kelgeni ushın *O* noqatın koordinatası nolge teń noqat deymiz hám *O* (0) túrinde jazamız.

66-

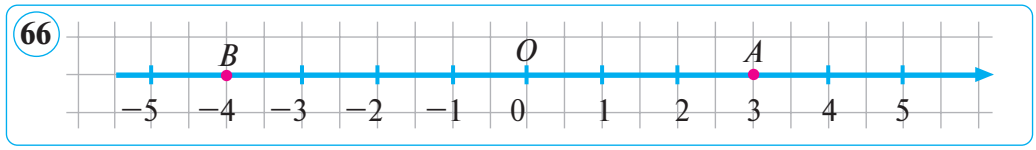

súwrette *A* noqatına 3 sanı, *B* noqatına – 4 sanı sáykes keledi, yaǵnıy 3 sanı *A* noqatınıń, – 4 sanı *B* noqatınıń koordinatası boladı. Bunı qısqasha *A*(3), *B*(– 4) túrinde jazamız.

Koordinata tuwrı sızıǵında noqattıń koordinatası dep usı noqatqa sáykes keliwshi sanǵa aytıladı.

Noqattıń koordinatası sol noqattıń koordinata basınan neshe birlik aralıqta jaylasqanın bildiredi.

1-másele. Koordinata tuwrı sızıǵında 5 sanına sáykes keletuǵın noqattı belgileń.

Bul máseleni koordinata tuwrı sızıǵında koordinatası 5 ke teń bolǵan noqattı tabıń, dep te aytıw múmkin.

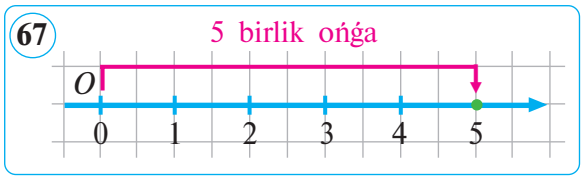

Sheshiliwi. Berilgen 5 sanı oń bolǵanı ushın sanaq bası *O* noqatınan baslap birlik kesindini ońǵa 5 márte qoyıp shıǵamız (67-súwret). Bunda birlik kesindiniń oń ushına sáykes kelgen noqat izlenip atırǵan noqat boladı.

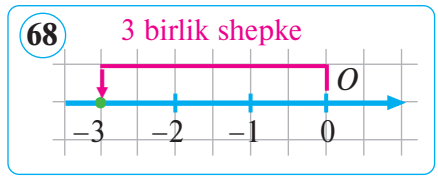

2-másele. Koordinata tuwrı sızıǵında koordinatası – 3 ke teń bolǵan noqattı tabıń.

Sheshiliwi. Berilgen san – 3 teris bolǵanı ushın, sanaq bası *O* noqatınan baslap birlik kesindini shepke 3 márte qoyıp shıǵamız (68- súwret). Bunda birlik kesindiniń shep ushına sáy-kes kelgen noqat izlenip atırǵan noqat boladı.

700. 1) Koordinata tuwrı sızıǵı degende neni túsinesiz?
2) Koordinata tuwrı sızıǵı gorizontal, vertikal bolsa, oń sanlar qay jerde jaylasadı? Teris sanlar-she? Sızılmadan kórsetiń.
3) Noqattıń koordinatası degen ne? Mısallar menen túsindiriń.

701.

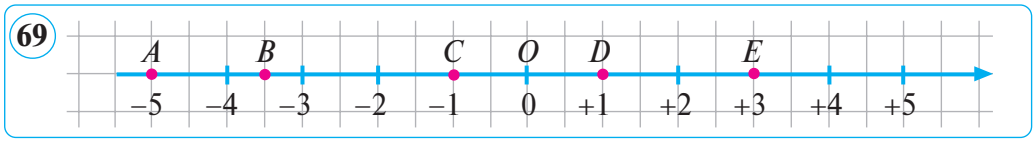

69- súwrette kórsetilgen *A, B, C, D* hám *E* noqatlarınıń koordinataların jazıń.

702. Koordinata tuwrı sızıǵında *A*(– 4) noqatın belgileń. *A* noqatınan:

1) ońda 3 birlik aralıqta jatıwshı *B* noqatın;

2) shepte 2 birlik aralıqta jatıwshı *C* noqatın belgileń. *B* hám *C* noqatlarınıń koordinatası nege teń? Olardı jazıń.

703. Koordinata tuwrı sızıǵında 3; – 2; – 5; 1 hám – 6 sanlarına sáykes keliwshi noqatların *A, B, C, D* hám *E* háripler menen belgileń.

704. *A*(7) noqatı: 1) + 2 birlik; 2) – 7 birlik; 3) 0 birlik; 4) 3,5 birlik; 5) – 2 birlik aralıqqa kóshirilgen bolsa, payda bolǵan noqatlardıń koordinataların tabıń.

705. San kósherinde: 1) –2 hám 2; 2) 3 hám – 3; 3) – 4 hám 4; 4) 1 hám – 1 sanlarına sáykes bolǵan noqatlardı belgileń. Hárbir sanlar juplıǵına sáykes noqatlar esap basına salıstırǵanda qalay jaylasqan?

706. Koordinata tuwrı sızığında koordinatası tómendegi sanlı ańlatpanıń mánislerine teń noqatlardı belgileń:

1) $6\frac{3}{4} - 3,75$;
2) $2\frac{4}{7} \cdot 2\frac{1}{3}$;
3) $0 \cdot 1\frac{2}{7}$;
4) $-\left(5\frac{1}{4} : \frac{3}{4}\right)$;
5) $-\left(7\frac{1}{3} \cdot \frac{3}{22}\right)$;
6) $-(9 : 1,8)$;
7) $6\frac{2}{3} : \frac{5}{6}$;
8) $2,2 : 1,1$.

707. *O* noqatınan: 1) 2 sm 5 mm sheptegi *A* noqatın; 2) 3 sm ońdaǵı *B* noqatın; 3) 4 sm sheptegi *C* noqatın; 4) 5 sm 5 mm ońdaǵı *D* noqatın belgileń hám olardıń koordinataların jazıń.

708. Koordinata tuwrı sızığında: 1) 3 sanınan ońda; 2) – 5 sanınan ońda; 3) – 2 sanınan shepte; 4) 0 den shepte jaylasqan 3 noqattı belgileń hám olardıń koordinatasın jazıń.

709.

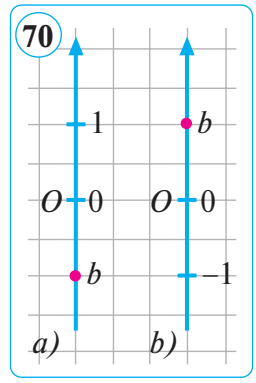

Koordinata tuwrı sızığında súwretlengen (70-súwret) *b* sanı oń ba yaki teris pe?

710.

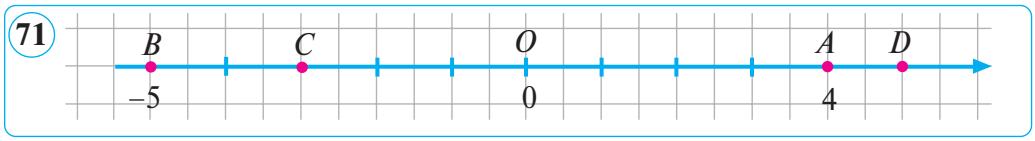

A noqatı sanaq bası *O* noqatınan 4 sm ońda, *B* noqatı bolsa 5 sm shepte jaylasadı. *C* hám *D* noqatları *O* noqatına salıstırǵanda qay jerde jaylasqan (71- súwret):

711.

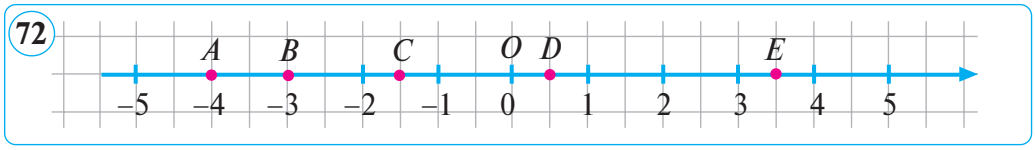

72-súwrette kórsetilgen *A*, *B*, *C*, *D* hám *E* noqatlarınıń koordinataların jazıń.

712. Koordinata tuwrı sızığında – 3 sanınan teń uzaqlasqan eki noqattı belgileń, olardıń koordinataların jazıń. Jáne 3 jup sonday sanlardı jazıń.

713. Koordinata tuwrı sızığında *A*(2),... noqatların belgileń. Maǵlıwmatlardı kesteden alıń:

Noqat	*A*	*B*	*C*	*D*	*E*	*F*	*P*	*Q*
Koordinatası	2	–3	4	–2	1	3	– 5	5

714. $1 \cdot 2 \cdot 3 \cdot 4 \cdot \ldots \cdot 85 \cdot 86$ kóbeymesi neshe nol menen tamamlanadı?

715. Teńlemeni sheshiń: $8\frac{2}{15} - \left(x + 3\frac{5}{14}\right) : 5\frac{5}{8} = 7\frac{1}{3}$.

716. San kósherinde a sanı súwretlengen (73-súwret). Ol san oń ba yamasa teris pe?

73

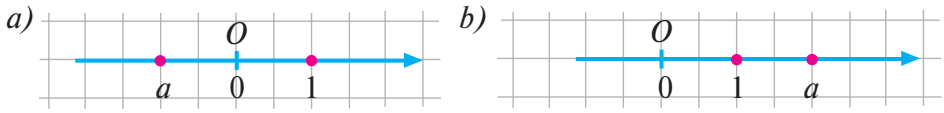

717. $A(1)$ noqatı: 1) $+1$ birlik; 2) $+2$ birlik; 3) -2 birlik; 4) -1 birlik; 5) -3 aralıqqa orın awıstırǵanda bolsa, payda bolǵan noqatlardıń koordinataların tabıń.

718. San kósherinde: 1) 2 sanınan ońda; 2) -1 sanınan ońda; 3) $-3{,}5$ sanınan shepte; 4) 0,5 sanınan shepte jaylasqan 3 noqattı belgileń hám olardıń koordinatasın jazıń.

719. 74-súwrette súwretlengen K, L, M, N, E hám F noqatlarınıń koordinataların jazıń.

74

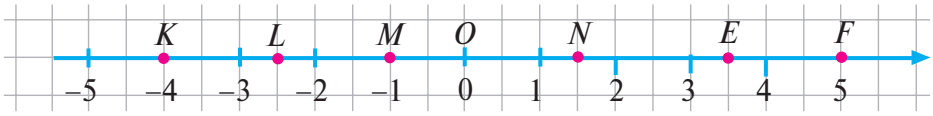

720. Koordinata kósherinde $K(1{,}5)$, ... noqatların belgileń. Maǵlıwmatlardı kesteden alıń:

Noqat	K	L	M	N	E	F	P	Q
Koordinatası	1,5	–1	2	–2	3	–4	4	–3

721.

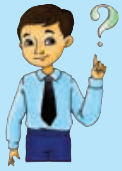

Muz 0°C da eriydi. Suw $+100$°C da, spirt $+78$°C da, suyıq azot -196°C da, suyıq vodorod -260°C da, sınap $+39$°C da qaynaydı. Kislorod -219°C da muzlaydı. 20°C ǵa 1 ketekti sáykes qoyıń hám maǵlıwmatlardı vertikal (tik) kósherde begileń.

Bul máselelerdi sheshe alasız ba?

Bir metr kvadrattaǵı kvadrat millimetrlerdiń hámmesin bir-birine tıǵız etip jaylastırıwdan dúzilgen lenta qanday uzınlıqqa iye boladı?

86–88 Qarama-qarsı sanlar. Sannıń moduli

1.

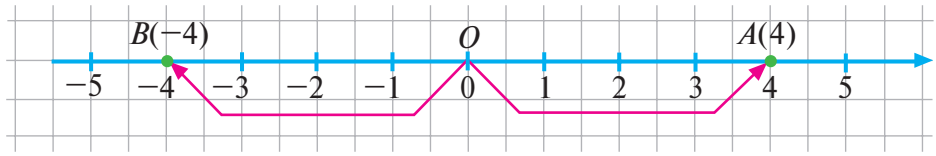

Qarama-qarsı sanlar. Koordinata kósherinde sanaq basınan birdey uzaqlıqta jaylasqan eki noqattı alayıq (75-súwret). *A* noqatınıń koordinatası 4, *B* noqatınıń koordinatası – 4 bolsın: *A*(4), *B*(– 4). *A* noqatı sanaq basınan 4 birlik ońda, *B* noqatı bolsa sanaq basınan 4 birlik shepte jaylasqan.

4 hám – 4 sanları bir-birinen tek belgisi menen ózgeshelenedi.

75

Bir-birinen tek belgisi menen ózgeshelenetuǵın sanlar *qarama-qarsı sanlar* dep ataladı.

Demek, *A* hám *B* noqatlarına sáykes keliwshi 4 hám – 4 sanları qarama-qarsı sanlar. Sonday-aq, –3 hám 3; 2 hám – 2; – 1 hám 1 hám t. b. sanlar qarama-qarsı sanlar boladı.

Qarama-qarsı sanlar koordinata tuwrı sızıǵında sanaq basınan teńdey uzaqlıqta jaylasqan boladı.

Hárqanday sannıń aldına minus «–» belgisi qoyılsa, usı sanǵa qarama-qarsı san payda boladı.

Mısalı, 2 ge qarama-qarsı san – 2 hám kerisinshe, – 2 ge qarama-qarsı san bolsa 2; – 7 ge qarama-qarsı san – (– 7) = 7 hám kerisinshe, 7 ge qarama-qarsı san – 7 boladı.

Ulıwma, *k* sanına qarama-qarsı san – *k*., yaǵnıy

$$-(-k) = k$$

formulası orınlı.

Joqarıdaǵı pikirlerden, *qarama-qarsı sanlardıń* usı *qásiyetleri* kelip shıǵadı.

1-qásiyet. Koordinata kósherinde hárqanday sanǵa qarama-qarsı tek ǵana bir san tuwrı keledi.

2-qásiyet. Ońsanǵa qarama-qarsı san teris san, teris sanǵa qarama-qarsı san bolsa ońsan boladı.

3-qásiyet. 0 sanı ózine-ózi qarama-qarsı san boladı:

$$0 = -0 = +0.$$

2. Sannıń moduli.

Sannıń moduli dep, koordinata tuwrı sızığında *sanaq basınan* usı *sanǵa sáykes* keliwshi *noqatqa shekemgi* bolǵan *aralıqqa* aytıladı.

76-

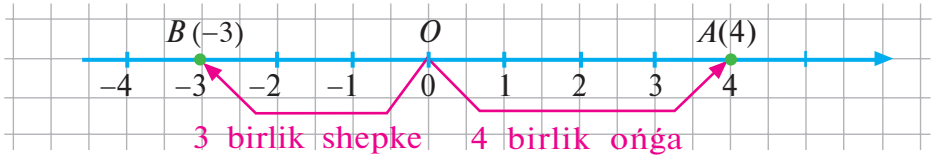

súwrette A noqatınıń koordinatası 4 ke teń, bul noqat sanaq basınan 4 birlik ońda jaylasqan. OA kesindisiniń uzınlığı, yaǵnıy sanaq bası O noqatınan 4 sanına sáykes keliwshi A noqatına shekemgi bolǵan aralıq ta 4 ke teń: $OA = 4$. Demek, anıqlama boyınsha 4 sanınıń moduli 4 ke teń.

Usı súwrettegi B noqatınıń koordinatası -3 ke teń, ol sanaq basınan 3 birlik shepte jaylasqan. OB kesindisiniń uzınlığı, yaǵnıy sanaq bası O noqatınan -3 sanına sáykes keliwshi B noqatına shekemgi bolǵan aralıqta 3 ke teń: $OB = 3$. Demek, anıqlama boyınsha -3 sanınıń moduli 3 ke teń.

76

Sannıń *moduli* sannıń *absolyut mánisi* dep te ataladı. a sanınıń moduli $|a|$ túrinde belgilenedi hám «a nıń moduli« dep oqıladı. Sannıń moduli teris emes, yaǵnıy $|a| \geq 0$.

$|5|$ — bul 5 koordinatalı noqattan O noqatına shekemgi aralıq;

$|0|$ — bul 0 koordinatalı noqattan O noqatına shekemgi aralıq;

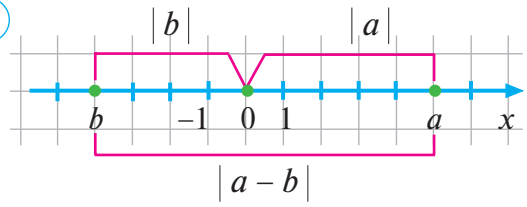

$|-4|$ bul -4 koordinatalı noqattan O noqatına shekem bolǵan aralıq. Ulıwma, $|a-b|$ san koordinata tuwrı sızığında $A(a)$ noqatınan $B(b)$ noqatına shekem bolǵan aralıqtı bildiredi (77-súwret).

Mısalı, $|5-(-4)| = |5+4| = |9| = 9$ — bul 5 hám -4 noqatlar ortasındaǵı aralıq.

77

Oń sannıń moduli usı sannıń ózine teń:

$$|a| = a, \text{ bunda } a > 0.$$

Mısalı: $|5| = 5$; $|7| = 7$; $|100| = 100$; $|0{,}1| = 0{,}1$; $\left|\frac{3}{4}\right| = \frac{3}{4}$.

Teris sannıń moduli oǵan qarama-qarsı bolǵan oń sanǵa teń:

$$|a| = -a, \text{ bunda } a < 0.$$

Mısalı, $|-8| = -(-8) = 8$; $|-15| = -(-15) = 15$ yaki qısqasha:

$$|-10| = 10; \quad |-7| = 7.$$

Qarama-qarsı sanlardıń modulleri óz ara teń boladı:

$$|a| = |-a|.$$

Mısalı, $|-6| = |+6| = 6$; $|-1| = |+1| = 1$.

0 sanınıń moduli 0 ge teń: $|0| = 0$.

1-mısal. $|x| = 4$ teńlemesin sheshiń.

Sheshiliwi. San moduliniń geometriyalıq mánisinen paydalanamız. $x = 4$ hám $x = -4$ noqatları ushın sanaq basınan olarǵa shekemgi bolǵan aralıqlar teń.

Juwabı: 4 hám –4.

2-mısal. $|x - 2| = 0$ teńlemesin sheshiń.

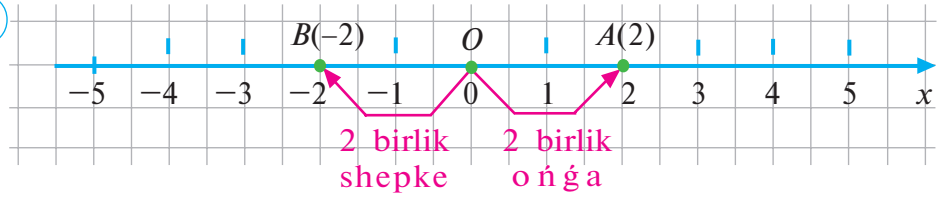

Sheshiliwi. San moduliniń geometriyalıq mánisine tiykarlanıp, 2 sanına shekemgi aralığı 0 ge teń bolǵan noqatlardı tabamız (78-súwret). Bunıń ushın teńlemeni tómendegishe jazıp alamız:

$$|x - 2| = 0 \Leftrightarrow x - 2 = 0 \Leftrightarrow x = 2.$$

Juwabı: $x = 2$.

78

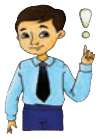

Sannıń moduli *— onı sıpatlawshı áhmiyetli túsinik esaplanadı. Geometriyalıq kózqarastan, kesindiniń uzınlığı onıń aqırları arasındaǵı aralıq ta delinedi.*

722. 1) Qanday sanlar qarama-qarsı sanlar delinedi? Qarama-qarsı sanlar koordinata tuwrı sızığında qalay jaylasqan boladı?

2) Koordinata tuwrı sızığında berilgen sanǵa qarama-qarsı neshe san bar?

3) Nol sanına qarama-qarsı san neshege teń?

4) Sannıń moduli dep nege aytıladı?

5) Oń sannıń moduli qanday san boladı? Teris sannıń moduli-she? 0 sanınıń moduli neshege teń?

6) Sannıń moduli teris san bolıwı múmkin be?

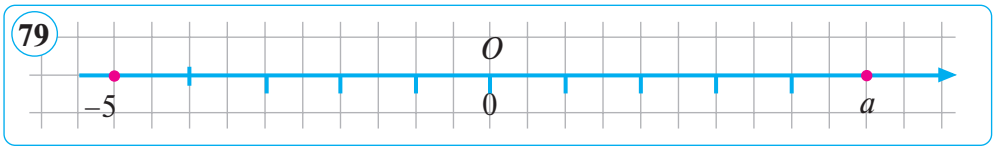

723. 79-súwrette -5 hám a sanları qarama-qarsı sanlar. a neshege teń? Bunnan paydalanıp, usı san kósherinde 0; 2; -2; 3; -3 noqatların belgileń. Súwretti dápterińizge sızıp alıń.

724. Kesteni toltırıń:

Berilgen san	Qarama-qarsı san	Berilgen san	Qarama-qarsı san
-4	$-(-4)=4$	-5	
$+16$	$-(+16)=-16$	-25	
$+1\,991$		$-2\,018$	

725. (*Awızeki.*) 1) 7 hám -7; 2) $+5$ hám 5; 3) -8 hám 8; 4) 6 hám -6 qarama-qarsı sanlar ma?

726. Ańlatpanıń mánisine: a) qarama-qarsı; b) keri sandı tabıń:

1) $1{,}5 \cdot 4{,}8 + 1{,}5 \cdot 5{,}2$;

2) $5{,}2 \cdot 9{,}8 - 3{,}8 \cdot 5{,}2$;

3) $3{,}2 \cdot 3{,}5 + 3{,}5 \cdot 6{,}8$;

4) $16{,}4 \cdot 15{,}3 - 16{,}4 \cdot 5{,}3$.

727. Koordinata tuwrı sızığında: 1) -3; 2) -7; 3) 6; 4) -4 sanları hám oǵan qarama-qarsı sanlardı belgileń.

Kórsetpe. 2 ketekti birlik kesindi dep alıń.

728. Koordinata tuwrı sızığınan paydalanıp, qos teńsizliktiń pútin sheshimlerin tabıń:

1) $12{,}8 < x < 19{,}1$; | 2) $-3{,}2 < x < 4{,}7$; | 3) $-9 < x < -2$.

729. 1) San kósherinde -12 hám 12 sanları arasında neshe pú-tin san jaylasqan?
2) San kósherinde $-a$ hám a pútin sanları arasında neshe pútin san jaylasqan? (a — natural san)

730. Teńlik durıs bolıwı ushın qawsırmanıń ishine qanday sandı jazıw kerek:
1) $-(\ldots)=-76$; 2) $-(\ldots)=24$; 3) $-(\ldots)=-9$?

731. x tıń teńlik orınlı bolatuǵın mánisin tabıń:
1) $-x=-3$; 2) $-x=5$; 3) $-x=-(+7)$; 4) $-(-x)=2$.

732. Tómendegi pikirlerden qaysı biri durıs ekenligin anıqlań:
1) Heshbir san óziniń qarama-qarsısına teń emes.
2) Eger $a=-b$ bolsa, onda $b=-a$ boladı.
3) Eger $a=-b$ hám $b=c$ bolsa, onda $a=c$ boladı.

733. Tómendegi sanlardıń modullerin tabıń hám juwabın teńlik kórinisinde jazıń hám de payda bolǵan nátiyjeni oqıń:
1) -6; 44; -150; 75; -78; 2) -52; 39; -45; -13; 21.

734. Koordinata tuwrı sızıǵında sanaq bas O noqatınan: $A(6)$; $B(-7)$; $C(-2)$; $D(-4)$; $E(-3)$ noqatına shekemgi aralıqtı tabıń.

735. Eger: $a=-3$; 10; -73; 55; -6 bolsa, $-a$ hám $|a|$ nı tabıń.

736. Esaplań:
1) $|-15|+|-20|-|-3|\cdot|-5|$; 2) $|-32|+|-32|:|-8|-|-4|$.

737. Modulleri teń, biraq ózleri teń bolmaǵan 4 san jazıń.

738. $4|a|-|b|+|a|$ ańlatpasınıń mánisin tabıń, bunda:
1) $a=-24$ hám $b=-14$; 3) $a=-7$ hám $b=-20$;
2) $a=-32$ hám $b=-45$; 4) $a=-5$ hám $b=-15$.

Teńlemeni sheshiń (**739 — 740**):

739. 1) $|x-8|=0$; 2) $|-x|=9$; 3) $|x|-4=0$; 4) $|-x|=-16$.

740. 1) $-x=3$; 2) $-x=-3$; 3) $-18=-x$; 4) $-18=x$.

741.

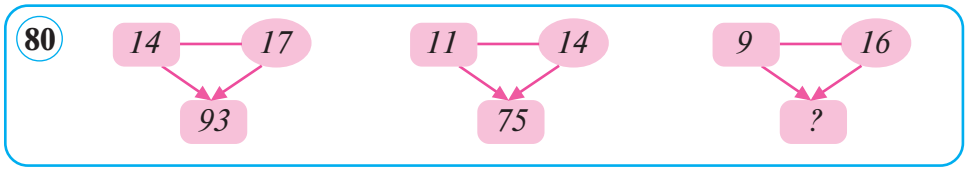

Sanlardıń jaylasıw nızamlılıǵın anıqlap, túsirilip qaldırılǵan sandı tabıń (80-súwret).

742. Pútin sannıń moduli hárdayım natural san bola ma? Tek ǵana bir san ushın bul tastıyıqlaw orınlı emes. Bul qaysı san? Ne ushın qalǵan pútin sanlar ushın bul tasıyıqlaw orınlı ekenin túsindiriń.

743.

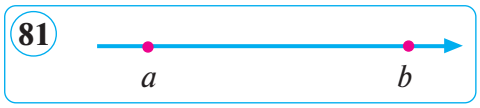

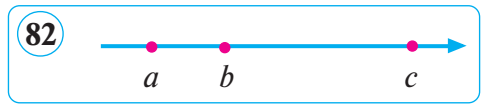

San kósherinde (81-súwret) a hám b sanlarına sáykes noqatlar belgilengen.

1) Berilgen sanlardan qaysı biri úlken ekenin aytıw múmkin be?

2) Qaysı sannıń moduli úlken ekenin aytıw múmkin be?

744. San kósherinde a hám c — qarama-qarsı sanlar (82-súw-ret). Berilgen a, b hám c sanlarınan qaysı biri eń úlken modulge, qaysı biri eń kishi modulge iye ekenin aytıw múmkin be? Juwabıńızdı dálilleń.

745.

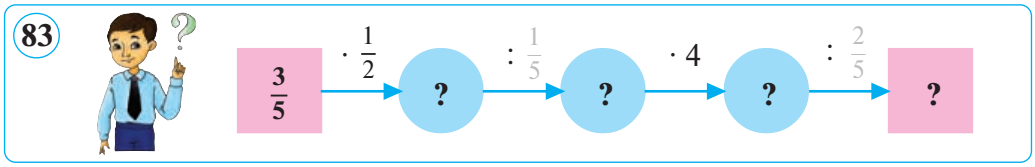

a nıń qanday mánisinde: 1) $|a| = a$; 2) $|a| = -a$ teńlik orınlı boladı?

746. Bos orınlarǵa sáykes sanlardı qoyıń (83-súwret):

747. Úlkeni: 1) 8 ge; 2) –5 ke; 3) 0 ge; 4) 3 ke teń bolǵan tórt izbe-iz kelgen pútin sandı jazıń.

748. Esaplań: $\left(2\frac{1}{2} - 1\frac{3}{8}\right) \cdot \left(3\frac{1}{2} - \frac{3}{6}\right) \cdot 1\frac{1}{3}$.

A) 4; B) 8; D) $4\frac{1}{2}$; E) 3.

749.

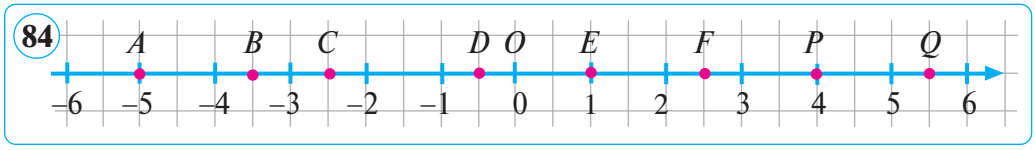

A, B, C, D, E, F, P hám Q noqatlarınıń koordinataların jazıń (84-súwret):

750. Teńliklerdiń qaysı biri durıs:

1) $-(-7) = 7$; 3) $+9 = -(+9)$; 5) $-8 = -(+8)$;
2) $-(+9) = -9$; 4) $-(+11) = -11$; 6) $-(-32) = 32$?

751. – 18; 15; – 21; 25; – 33; – 3; 9; – 13 sanlarınıń modullerin ósip barıw tártibinde jazıń.

752. Kesteni toltırıń:

a	– 4		– 7		– 6		28		67	
$-a$		0,8		– 24		– 13		– 180		19

753. Sanlardıń modullerin tabıń, juwabın teńlik kórinisinde jazıń:

1) – 52; 43; – 35; – 100; – 65; 2) – 9; 7; – 4; – 5; – 6.

754. Esaplań:

1) $|-6|+|19|$; 2) $|19|-|-81|$; 3) $|-7|+|-8|$.

755. Teńlemeni sheshiń:

1) $|x|=0$; 2) $|x-3|=0$; 3) $|x+2|=0$; 4) $|-x|=-1$.

89 – 90 Sanlardı salıstırıw. Muǵdarlardıń ózgeriwi

1. Sanlardı salıstırıw. Teris sanlardıń bir-biri menen, teris sanlardıń oń sanlar menen, noldiń teris sanlar menen qalay salıstırılıwın úyrenemiz.

Eki sannan koordinata tuwrı sızıǵında ońda jaylasqanı úlken, shepte jaylasqanı kishi boladı.

Eki pútin sannan pútin sanlar qatarında ońda jaylasqanı úlken, shepte jaylasqanı kishi boladı.

Mısalı, $2>1$, $1>0$, $0>-1$, $-1>-2$, $-3>-6$ boladı, sebebi

... – 6, – 5, – 4, – 3, – 2, – 1, 0, 1, 2, 3, ...

pútin sanlar qatarında 2 sanı 1 den, 1 sanı 0 sanınan, 0 sanı – 1 sanınan, – 1 sanı – 2 sanınan, – 3 sanı – 6 sanınan ońda turadı (84-súwretke qarań).

k sanı n nan úlken bolsa, bul $k>n$ yamasa $n<k$ sıyaqlı jazılıwın bilesiz.

Pútin sanlardı salıstırıwdıń joqarıda keltirilgen qaǵıydasınan sonday juwmaqlarǵa kelemiz:

1) qálegen oń san: a) 0 den; b) qálegen teris sannan úlken;

2) qálegen teris san 0 den kishi yaki 0 sanı qálegen teris sannan úlken.

San kósherinde eki teris sannan moduli úlkeni shepte jaylasadı. Mısalı, $|-13| < |-15|$ bolǵanı ushın $-13 > -15$.

a sanınıń oń ekenligi $a > 0$ sıyaqlı, teris ekenligi $a < 0$ sıyaqlı, teris emesligi (teris bolmaǵan, 0 den úlken yaki 0 ge teńligi) $a \geq 0$ sıyaqlı, oń emesligi (oń bolmaǵan, 0 den kishi yaki 0 ge teńligi) $a \leq 0$ sıyaqlı jazıladı.

2. Shamalardıń ózgeriwi. Shamalar ózgeriw qásiyetine iye: hawa temperaturası; insan denesiniń temperaturası; adam massası, boyı; mashinanıń tezligi; dárya suwınıń qáddi; ónimdarlıq; jıllıq jawın muǵdarı hám t.b. Azanda hawa temperaturası 10°C, túste 18°C, keshke qarap 5°C bolǵan bolsın. Kúnniń birinshi yarımında temperatura 8°C ǵa **arttı,** ekinshi yarımında bolsa 13°C ǵa **kemeydi**. Temperaturanıń artıwın oń san menen, kemeyiwin bolsa teris san menen ańlatamız. Demek, kúnniń birinshi yarımında temperatura azanǵıdagıǵa qaraǵanda +8°C ózgergen; kúnniń ekinshi yarımında –13°C ǵa ózgergen.

Koordinata kósheri boylap noqat ońǵa yaki shepke jıljıwı múmkin. Noqattıń **ońǵa** jıljıwı **oń san** menen, **shepke** jıljıwı bolsa **teris san** menen belgilenedi.

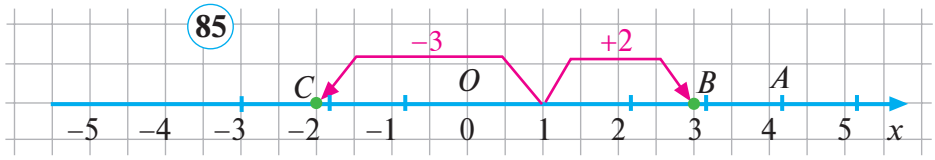

Mısal. $A(1)$ noqatı ońǵa 2 birlik jıljıtılsa, onıń koordinatası $1 + 2 = 3$ boladı, $A(1)$ noqatı koordinata kósherinde $B(3)$ noqatqa ótedi. Eger $A(1)$ noqatı 3 birlik shepke jıljısa, onıń koordinatası -2 boladı, yaǵnıy $A(1)$ noqatı endi $C(-2)$ noqatına ótedi (85-súwret).

Hárqanday muǵdardıń artıwın oń san menen, kemeyiwin bolsa teris san menen ańlatıw múmkin.

756. 1) Pútin sanlar qalay salıstırıladı?
2) Teris sanlar qalay salıstırıladı?
3) Qanday sanlar 0 den úlken? Qanday sanlar 0 den kishi?
4) Muǵdarlardıń ózgeriwine mısallar keltiriń.
5) Tábiyatta, shańaraqta bolatuǵın hám de mektebińiz turmısı menen baylanıslı qanday shamalar ózgerip turadı?

757. (*Awızeki.*) Eger: 1) a sanı 3 ten úlken bolsa, álbette a oń; 2) b sanı 3 ten kishi bolsa, álbette b teris; 3) c sanı -1 den úlken bolsa, álbette c oń; 4) d sanı -4 ten kishi bolsa, álbette d teris san bolıwı shárt pe? Juwabıńızdı dálilleń.

758. Tómendegi sanlardı: a) ósip barıw; b) kemeyip barıw tártibinde jaylastırıń:

1) $-8;\ 6;\ -9;\ 0;\ 7;\ -11;$ 2) $-3;\ 8;\ 0;\ -2;\ 1{,}2;\ 5.$

759. 1) 3 ten kishi hám 6 dan úlken; 2) 0 den de hám -4 ten de kishi bolǵan pútin san bar ma?

760. 1) -1 den kishi hám bir waqıtta 0 den úlken sanlar bar ma?

2) 0 den kishi hám bir waqıtta 0 den úlken sanlar bar ma? Sızılmadan paydalanıp túsindiriń.

761. Usı sanlar izbe-iz kelgen qaysı pútin sanlar arasında jaylasqan? Juwaptı qos teńsizlik kórinisinde jazıń:

1) 0; 2) -32; 3) 1 991; 4) -20; 5) 20; 6) $-2\,017$.

762. Sanlardı salıstırıń hám olar arasına teńsizlik belgisin qoyıń:

1) -1 hám 0; | 2) -6 hám 1; |3) -3 hám -5; |4) 500 hám -500.

763. Koordinata tuwrı sızıǵında eki noqattan qaysı biri shepte jaylasqan:

1) $A(-4)$ hám $B(0)$; 2) $C(22)$ hám $D(11)$;
3) $E(-6)$ hám $F(-1)$?

764. Ańlatpalardıń mánislerin salıstırıń:

1) $|-43|+|-4|$ hám $|43|-|-4|$;

2) $|-54|+|15|$ hám $|-54|-|-15|$.

765. San kósherinen paydalanıp, qos teńsizliktiń pútin sheshimlerin tabıń:

1) $-1 \le x \le 2$; 2) $-8 < x \le 5$; 3) $-4 \le x < 3$.

766. Qos teńsizlik orınlı bolıwı ushın kóp noqattıń ornına sáykes sandı qoyıń:

1) $-1 < \ldots < 2$; 2) $-4 < \ldots < -1$; 3) $-5 < \ldots < 1$.

767. Juldızshanıń ornına teńsizlik durıs bolatuǵın cifrdı jazıń:

1) $-302 < -3 * 2$; 2) $-4\,7 * 8 > -4{,}718$; 3) $-3 * 6 < -356$.

768. Juldızshanıń ornına cifrdı qoymastan, sanlar arasına sáykes teńsizlik belgisin qoyıń:

1) $-4\,4 ** \ldots -47 **$; 2) $-*42 \ldots -**1*$; 3) $-*** \ldots 0$.

769. Koordinata kósherinde $A(3)$ noqatın belgileń. Eger A noqat: 1) -5 ke; 2) $+4$ ke; 3) -6 ǵa; 4) $+2{,}5$ ke jılıstırılsa, ol ótetuǵın noqattı belgileń hám onıń koordinatasın jazıń. Birlik kesindi 2 ketek.

770. Eń kishi: 1) eki tańbalı; 2) úsh tańbalı; 3) tórt tańbalı; 4) bes tańbalı pútin sandı jazıń.

771. Avtomobil s km aralıqtı ótiw ushın sarplaytuǵın l litr benzin muǵdarı kestede berilgen:

l (litr)	1	2	4	5,5	6	10	12	15	18
s (km)	10	20	40	55	60	100	120	150	180

l hám s muǵdarları arasında qanday baylanıs bar? $s : l$ qatnastı tabıń.

772. Tárepiniń uzınlıǵı a sm bolǵan kvadrattıń maydanı $S = a^2$ ekenin bilesiz. a muǵdarı ózgerse, oǵan baylanıslı túrde S muǵdarı da ózgeredi. Kesteni toltırıń:

a (sm)	1	2	2,5	3	3,5	4	5	7	10
$S = a^2$ (sm^2)	1	4							

a hám S muǵdarları tuwrı (keri) proporcional muǵdarlar ma?

773. Gáptiń mánisin túsindiriń:

1) dáryada suwdıń qáddi: $+8$ sm; $+10$ sm; -5 sm; -12 sm ge ózgerdi;
2) dáramat: $+50\,000$ swm; 0 swm; $-3\,600$ swm boldı;
3) buyım: 20 000 swm; $-12\,000$ swm «payda» menen satıldı.

774. Esaplań: 1) $|-10| \cdot |-3| + |-4| \cdot |-5|$; 2) $|-7| \cdot |-5| - |-9| \cdot |-3|$.

775. $K(2)$ noqatı qaysı baǵıtta hám neshe birlik jıljıtılsa:

1) $L(-1)$; 2) $M(5)$; 3) $O(0)$;
4) $N(-2)$ noqatqa ótedi?

776.

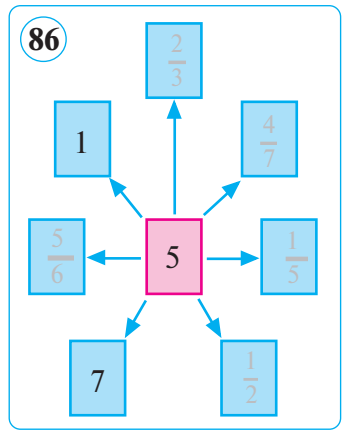

Oraydaǵı tuwrımúyeshlik ishindegi sandı qalǵan tuwrımúyeshliktegi sanlarǵa bóliń (86-súwret).

777. Teńsizliklerden qaysı biri durıs:

A) $0 < -12$; D) $-7 < -13$;
B) $-29 < -30$; E) $-20 < 6$?

778. Sanlardı: a) ósip; b) kemeyip barıw tártibinde jaylastırıń:
1) -4; 10; -5; 3; -7; -10; 2) -6; 6; 0; -11; $1{,}9$; -1; 18.

779. Usı sanlar izbe-iz kelgen qaysı pútin sanlar arasında jaylasqan:
1) 18; 2) $-9{,}5$; 3) $-20{,}5$; 4) $-2\,018$; 5) 0,1?

780. San kósherinde eki noqattan qaysı biri shepte jaylasqan?
1) $A(-3)$ hám $B(-1)$; 2) $E(-1)$ hám $F(1)$; 3) $C(1)$ hám $D(-2)$?

781. Sanlardı salıstırıń hám olar arasına teńsizlik belgisin qoyıń:
1) -4 hám -1; 2) 0 hám -2; 3) -4 hám -6; 4) -2 hám 1.

782. Ańlatpalardıń mánislerin salıstırıń:
1) $|-20|+|-1|$ hám $|20|-|-1|$; 2) $|-5|+|-2|$ hám $|-5|-|-2|$.

783. San kósherinen paydalanıp, qos teńsizliktiń pútin sheshimlerin tabıń:
1) $-7 \le x \le 1$; 2) $-2 < x \le 11$; 3) $-10 \le x < 0$.

784. Koordinata kósherinde $A(-2)$ noqatın belgileń. Eger A noqat: 1) $+2$ ge; 2) -3 ke; 3) $+4$ ke jıljısa, ol ótetuǵın noqattı belgileń hám onıń koordinatasın jazıń.

785. $L(-1)$ noqatı qaysı baǵıtta hám neshe birlik jıljıtılsa:
1) $N(1)$; 2) $M(-5)$; 3) $O(0)$; 4) $F(-2)$ noqatqa ótedi?

786. Keshe azanda hawa temperaturası $-3°C$ edi. Eger 1 sutka dawamında hawa temperaturası: 1) $-7°C$ ǵa; 2) $5°C$ ǵa; 3) $1°C$ ǵa; 4) $0°C$ ǵa ózgergen bolsa, búgin hawa temperaturası neshe gradus bolǵan?

787. -5; -14; -1; $-2{,}1$; 1; -43; $-0{,}7$; $-0{,}09$; $-1{,}4$; $-0{,}001$ sanları ishinen eń kishi hám eń úlkenin anıqlań.

788. $-14 < x \le 1$ teńsizligin qanaatlandırıwshı pútin sanlardı kemeyip barıw tártibinde jazıń.

Bilip qoyǵan paydalı!

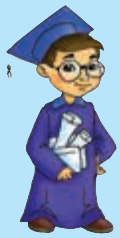

Qosıw (+), alıw (–), kóbeytiw (×) ámelleri belgilerin nemis matematigi U. Outred 1631-jılı, kóbeytiw (·) hám bóliw (:) belgileri bolsa belgi nemis alımı G. Leybnis, sáykes túrde, 1698- hám 1684-jılları kirgizgen. x sanınıń moduli ($|x|$) belgisin nemis matematigi K. Weyeshtrass 1841-jılı kirgizgen.

Inglis tilin úyrenemiz!

oń san — positive number
teris san — negative number
qarama-qarsı sanlar — opposite numbers
pútin san — integer
koordinata — coordinate
sannıń moduli — modulus of number

TEST 6 Ózińizdi sınap kóriń!

1. Ańlatpaǵa qarama-qarsı sandı tabıń:

$(28-3,5):1,4+7,2\cdot 2\frac{1}{12}$.

A) –32,5; B) 17,5; D) –15; E) bar emes.

2. Koordinata kósherinde $-3\frac{1}{7}$ hám 1 sanları arasındaǵı pútin sanlardı tabıń:

A) –3, –2, –1; D) –4, –3, –2;
B) –3, –2, –1, 0; E) 0; 1.

3. Koordinata kósherinde $-\frac{2}{3}$ sanı qaysı pútin sanlar arasında jaylasqan?

A) 0 hám 1; B) – 0,9 hám 0; D) – 1 hám 0; E) – 2 hám –1.

4. Berilgen – 2,3 sanınıń moduli nege teń?

A) – 2,3; B) 2,3; D) –13; E) 13.

5. Ańlatpanıń mánisin tabıń: $|-81|+|-19|-50$.

A) 40; B) 150; D) – 150; E) 50.

6. – 1; – 4 hám 1 sanlarınan qaysı biri koordinata tuwrı sızıǵında basqalarǵa salıstırmalı oń tárepinde jaylasqan?

A) 4; B) –1: D) – 4; E) 1.

7. Ańlatpanıń mánisin tabıń: $|-2,8|+|-1,4|+|-3,6|$.

A) 5; B) – 5; D) 1,4; E) 50.

8. $|x|=3$ teńligi orınlı bolatuǵın x tıń barlıq mánislerin tabıń:

A) 3 hám – 3; B) – 3; D) 3; E) bunday mánisler joq.

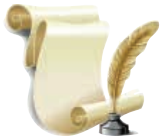

Tariyxıy maǵlıwmatlar

Teris sanlardan insanlar júdá áyyemgi zamanlardan-aq óz iskerliklerinde paydalanǵan. Teris sanlardı «qarız», oń sanlardı bolsa «mal-múlik» mánisinde qollanǵan. Qıtaylı alım **Jan Sann**nıń eramızdan úsh ásir aldın jazǵan shıǵarmalarınan birinde «Qarız ústine jáne qarız qosılsa, nátiyjede qarız payda boladı» delinedi. Teris hám oń sanlardı bir-birinen ajıratıw ushın olardı túrli reńlerdegi sıyalar menen jazǵan. Teris sanlar ústine ámeller áyyemgi grek alımı **Diofant**, hind alımı **Braxmagupta** (598 — 660) shıǵarmalarında ushıraydı. Biziń elimizde «oń san» hám «teris san» atamaları Mırza Ulıǵbektiń shákirti, onıń ilimiy mektebiniń iri wákili, ullı alım **Ali Qusshı** (1402 — 1474) tárepinen **«Kitob-ul-Muhammadiya»** shıǵarmasında keltirilgen. Alouiddin Ali ibn Muhammed Qusshı Ulıǵbek medresesinde Mırza Ulıǵbek ilimiy mektebiniń jetekshi alımları Qazızada Rumiy hám Ǵiyosiddin Jamshid al Koshiy qollarında bilim alǵan. Ali Mırza jazadı: **«Sonı biliw kerek, hárbir san oń yamasa teris bolıwı múmkin».**

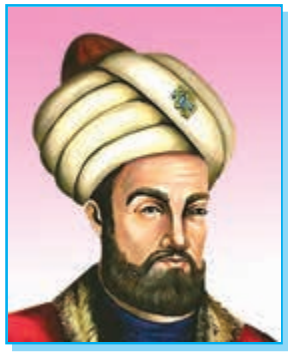

Ali Qushchı
(1403–1474)

Ali Qusshı sanlardı kóbeytiwdi táriyiplep, tómendegi teńliklerdiń orınlı bolıwın kórsetken:

$$(+a)\cdot(-b)=-ab;\quad (-a)\cdot(+b)=-ab;\quad (-a)\cdot(-b)=+ab.$$

Qıtay matematikleri oń sandı «jen» (haqıyqıy), teris sandı bolsa «fu» (jalǵan) dep túsindirgen. Hind matematikleri bolsa oń sandı «mal», teris sandı «qarız» dep esaplaǵan. Orta Aziyalı matematiklerden **Abulvafo** (940 — 998) miynetlerinen birinde teris sannan paydalanǵan. Batıs Evropada «oń» hám «teris» sanlar XV ásir aqırlarında pizalı **Leonardo** shıǵarması arqalı belgili bolǵan. Leonardo da teris sandı «qarız» (debitum) dep túsindirgen.

Teris sanlardı san kósherinde nolden shep tárepte súwretlew gollandiyalı matematik **A. Jirar** (1595 — 1632) hám ataqlı francuz alımı **R. Dekart** (1596 — 1650) shıǵarmalarında bayan etilgen.

VI bap. Oń hám teris sanlardı qosıw hám alıw

93–94 Koordinata tuwrı sızığı járdeminde sanlardı qosıw hám alıw

Hawa temperaturası azanda 18°C bolǵan bolsın. Túske barıp, temperatura 7°C ǵa **ózgerdi**, yaǵnıy temperatura dáslepkisine qaraǵanda arttı hám 18°C + 7°C = 25°C boldı. Bul temperatura dáslepkisi hám ózgergeniniń qosındısına teń. Keshke barıp hawa temperaturası – 10°C ǵa páseydi, yaǵnıy temperatura tústegige qaraǵanda kemeydi hám 15°C nı kórsetti. Bul temperaturanı da dáslepkisi hám ózgergeniniń qosındısına teń dep jaza alamız:

$$25°C + (-10°C) = 15°C.$$

Ulıwma, k sanına n sanın qosıw k sanın n birlikke **ózgertiw** degeni.

Hárqanday san oǵan oń san qosılsa artadı, teris san qosılsa kemeyedi.

1-

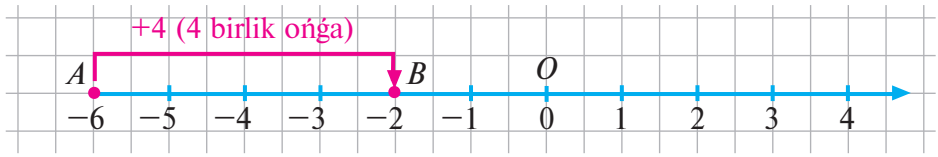

mısal. – 6 hám 4 sanlarınıń qosındısın tabıń.

Sheshiliwi. Koordinata kósherinde $A(-6)$ noqatın belgileymiz hám onı 4 birlik ońǵa jılıtamız. Sonda $A(-6)$ noqatı $B(-2)$ noqatına ótedi (87- súwret).

Demek, $(-6) + 4 = -2$.

87

2-

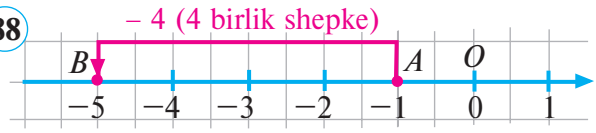

mısal. – 1 hám – 4 sanlarınıń qosındısın tabıń.

Sheshiliwi. Koordinata kósherinde $A(-1)$ noqatın belgileymiz hám onı shep tárepke 4 birlik jılıtamız. Sonda $A(-1)$ noqatı $B(-5)$ noqatına ótedi (88-súwret).

Demek, $(-1) + (-4) = -5$.

88

3-

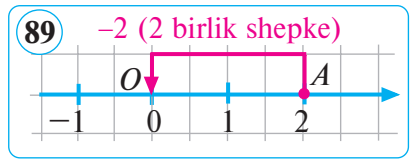

mısal. 2 hám – 2 sanlarınıń qosındısın tabıń.

Sheshiliwi. Koordinata kósherinde $A(2)$ noqatın belgileymiz hám onı shep tárepke 2 birlik jıljıtamız. Sonda $A(2)$ noqatı esap (koordinata) basına, yaǵnıy $O(0)$ noqatqa ótedi (89-súwret). Demek, $2+(-2)=0$.

Qarama-qarsı sanlar qosındısı nolge teń: $\boldsymbol{n + (-n) = 0}$.

4-mısal. – 4 hám 0 sanlarınıń qosındısın tabıń.

Sheshiliwi. Koordinata kósherinde $A(-4)$ noqattı belgileymiz hám onı 0 sanına ózgertemiz, 0 birlikke jıljıtamız, yaǵnıy – 4 sanın ózgertpeymiz, onı óz ornında, ózgerissiz qaldıramız.

Demek, $(-4)+0=-4$.

Sanǵa noldi qosıw sandı ózgertpeydi: $\boldsymbol{k+0=k}$.

789. 1) k sanına n sanın qosıw degende neni túsinesiz?
2) k sanına oń n sanın qosqanda k qalay ózgeredi?
3) k sanına teris n sanın qosqanda k qalay ózgeredi?
4) k sanına 0 di qosqanda k ózgere me yaki ózgermey me?
5) Qarama-qarsı sanlardıń qosındısı nege teń?

Koordinata tuwrı sızığı járdeminde sanlardıń qosındısın ta-bıń (**790–791**):

790. 1) – 1 hám 3; 2) 3 hám – 5; 3) – 3 hám 7; 4) 1 hám – 6.

791. 1) 5 hám 0; 2) 0 hám – 3; 3) 4 hám – 4; 4) – 2 hám 2.

792. Aǵlatpanıń mánisin tabıń:

1) $((-8)+8)+3{,}2$;
2) $(-4{,}5)+((-7)+7)$;
3) $0+(4{,}5+(-4{,}5))$;
4) $\left(\left(-2\frac{1}{3}\right)+2\frac{1}{3}\right)+0$.

793.

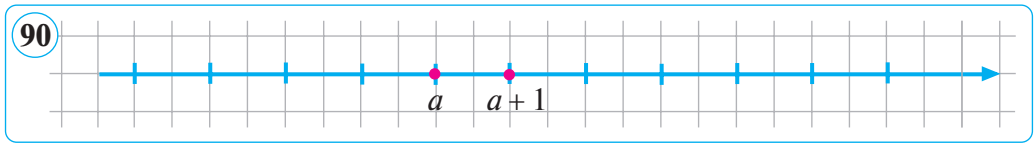

Koordinata tuwrı sızığında a hám $a+1$ sanları belgilengen (90-súwret).

Usı kósherde: 1) $a+3$; 2) $a+(-2)$; 3) $a+(-1)$; 4) $a+(-2{,}5)$; 5) $a+\left(-\frac{1}{2}\right)$; 6) $a+1\frac{1}{2}$ noqatların belgileń.

794. Hawa temperaturası – 5°C edi. Eger temperatura: 1) 5°C ǵa; 2) – 2°C ǵa; 3) 6°C ǵa; 4) – 7°C ǵa; 5) 0°C ǵa ózgerse, hawa temperaturası neshe gradus boladı? Sanlardı qosıwdı koordinata kósheri járdeminde orınlań.

795.

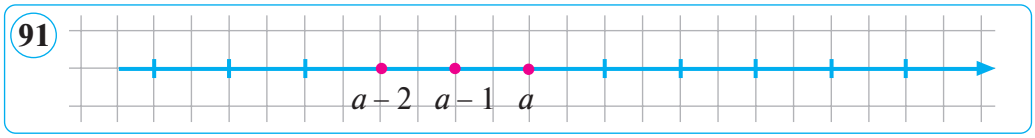

Koordinata kósherinde a hám $a-2$ sanları berilgen (91-súwret).

Usı kósherde: 1) $a+2$; 2) $a+(-3)$; 3) $a+(-1{,}5)$; 4) $a+\left(-\frac{2}{3}\right)$; 5) $(a-2)+2{,}5$; 6) $(a-2)+(-1{,}5)$ noqatların belgileń.

796. a) Vertikal kósherinde $A(-4)$ noqatın belgileń. Usı: 1) $(-4)+2$; 2) $(-4)+5$; 3) $(-4)+(-1)$; 4) $(-4)+4$ qosındılarına sáykes keliwshi noqatlardı belgileń. Soń vertikal kósherde noqattıń jıljıw qaǵıydasın ańlatıń.

b) Joqarıdaǵıǵa uqsas tapsırmanı oylap tabıń. Onı dostıńızǵa orınlawǵa beriń hám orınlaǵanın tekserip kóriń.

797. Koordinata kósherinde A noqatqa $a+5$, B noqatqa bolsa $a+(-5)$ sanı sáykes keledi. AB kesindisiniń ortasına qaysı san sáykes keledi?

798. Qaysı sanlar:

1) 0 sanınan 3 birlikke;
2) – 1 sanınan 7 birlikke;
3) – 5 sanınan 5 birlikke;
4) – 2 sanınan 2 birlikke

uzaqlasqan? Olardı koordinata kósherinde kórsetiń.

799. Koordinata kósherinde C noqatına $a+7$, al D noqatına bolsa $a+(-1)$ san sáykes keledi. CD kesindisiniń ortasına qaysı san sáykes keledi?

800.

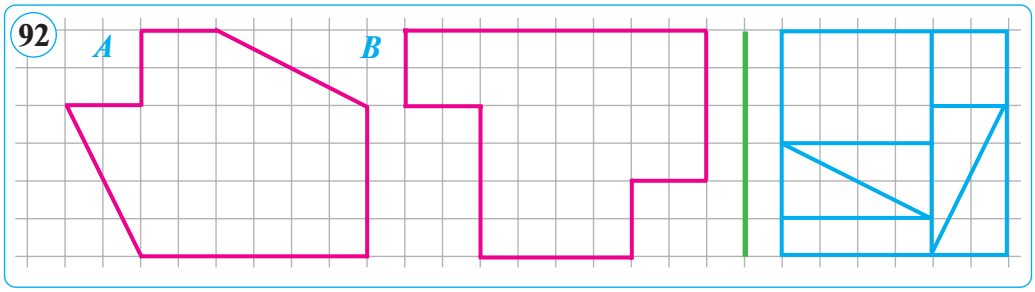

Dápterińizge 92-súwrettegi A hám B figuralardı sızıp alıń. Olardı tórt keteksheden dúzilgen 5 figuraǵa sonday etip ajıratıń, olar oń táreptegi figuralardı bersin.

801. 1) $-a$; 2) $-(-a)$ san: a) oń; b) teris; d) nol bola ala ma?

802. a — oń san, b — teris san bolsın. Tómendegi teńsizliklerden qaysı biri durıs, qaysı biri nadurıs? Qaysı sorawǵa juwap beriw múmkin emes? Ne ushın?

1) $a<0$; 3) $b<0$; 5) $-a<b$; 7) $a<b$; 9) $a<-b$;

2) $-a<0$; 4) $-b<0$; 6) $-a>b$; 8) $a>b$; 10) $-b<a$.

Kórsetpe: a hám b nıń ornına sáykes sanlardı tańlań.

803. Qanday jaǵdayda $-0{,}01$; $0{,}001$ hám $-0{,}101$ sanları ósip barıw tártibinde jaylastırılǵan?

A) $-0{,}01$; $-0{,}101$; $0{,}001$; D) $-0{,}101$; $-0{,}01$; $0{,}001$;

B) $0{,}001$; $-0{,}101$; $-0{,}01$; E) $0{,}001$; $-0{,}01$; $-0{,}101$.

804. Tiyindiniń mánisin qısqa jol menen tabıń:

1) $(2\cdot3\cdot3\cdot7):(2\cdot7)$; 2) $(2\cdot5\cdot5\cdot7\cdot13):(5\cdot5\cdot13)$.

Koordinata kósheri járdeminde sanlar qosındısın tabıń (**805—806**):

805. 1) -2 hám 4; | 2) 4 hám -5; | 3) -2 hám -4; | 4) $-1\frac{1}{3}$ hám $\frac{1}{3}$.

806. 1) 0 hám 3; | 2) -2 hám 2; | 3) 0 hám -7; | 4) $-\frac{2}{3}$ hám $\frac{2}{3}$.

807. Bándirgide avtobustan 8 adam tústi hám oǵan 5 adam mindi. Avtobustaǵı jolawshılar sanı qanshaǵa ózgerdi?

808. Aǵlatpanıń mánisin tabıń:

1) $((-4)+4)+5{,}8$; 2) $(-3{,}7)+((-6)+6)$.

809. 1) $-28{,}5$ hám $28{,}5$; 2) -100 hám 100; 3) -99 hám 199 sanları arasında neshe pútin san bar?

810. Qanday shártlerde tómendegi teńlikler orınlı boladı:

1) $-a+b=-a$; 2) $-a+(-b)=-b$; 3) $a-b=a$?

811. 1) -5 hám 5; 2) $-\frac{2}{7}$ hám $\frac{2}{7}$; 3) $-4{,}8$ hám $4{,}8$ sanları qaysı sannan teńdey uzaqlıqta jaylasqan?

812. Qaysı sanlar:

1) 0 sanınan 1 birlikke; 3) -2 sanınan 5 birlikke;

2) 1 sanınan 1 birlikke; 4) -3 sanınan 3 birlikke

uzaqlasqan? Olardı koordinata kósherinde kórsetiń.

95–97 Teris belgili sanlardı qosıw

1-mısal. Qosındını tabıń: $(-3)+(-5)$.

Sheshiliwi. $-3 < 0$, $|-5|=5$ ekenligi belgili.

$$\ldots, -9, \underbrace{-8, -7, -6, -5, -4}_{\text{5 san shepke}}, -3, -2, -1, \quad 0, \quad 1, \quad 2, \ldots$$

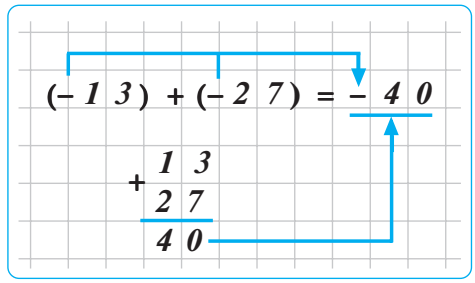

Pútin sanlar qatarında -4 sanınan baslap **shep** tárepke qarap 5 sandı sanaymız. Sonda sanaw (-8) ge kelip toqtaydı, demek,

$$(-3)+(-5)=-8.$$

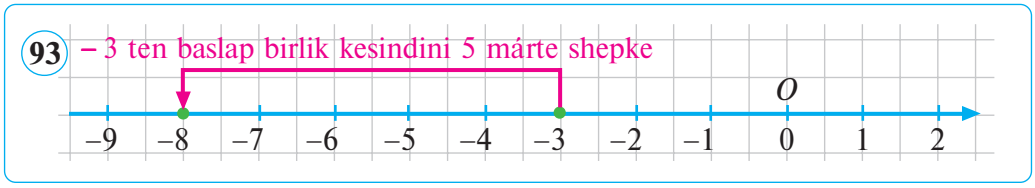

Bul procesti san kósherinde de kórsetiw múmkin (93-súwret). San kósherinde (-3) sanına sáykes keliwshi noqattı belgileymiz. Birlik kesindini usı noqattan baslap **shep** tárepke — kósher bağıtına qarama-qarsı tárepke 5 márte qoyamız, sonda -8 sanına kelemiz.

2-mısal. Hawa temperaturası $-7°C$ edi, ol $-3°C$ ǵa ózgerdi, yaǵnıy temperatura páseygen, bolsın. Bul jaǵdayda temperatura $(-7)+(-3)$ gradusqa teń boladı. Koordinata kósheri járdeminde sanlardı qosıw ushın $A(-7)$ noqattı 3 birlik shepke jıljıtıw kerek. Sonda $B(-10)$ noqatqa kelemiz. Demek, $(-7)+(-3)=-10$. Sonıń menen birge, $7+3=10$ hám $|-7|=7$, $|-3|=3$ ekenligine itibar beriń.

Bul mısallardan sonday juwmaqqa keliw múmkin:

Teris belgige iye eki sandı qosıw ushın:

1-qádem: olardıń modullerin qosıw;

2-qádem: payda bolǵan sannıń aldına minus «–» belgisin qoyıw kerek.

813. 1) Teris sanlardı qosıw qaǵıydasın aytıń.
2) Teris sanlardı qosıw nátiyjesinde nol payda bolıwı múmkin be?
3) Teris sanlardı qosıwdı pútin sanlar qatarında hám koordinata kósherinde túsindiriń.

814. – 3 sanı – 8 ge ózgerdi. Payda bolǵan san esap basınan qaysı tárepte boladı? Esap basınan payda bolǵan sanǵa shekemgi aralıq neshege teń? – 3 hám – 8 sanlarınıń qosındısı she?

815. Qıs kúnleriniń birinde túnniń birinshi yarımında temperatura – 8°C ǵa ózgerdi, ekinshi yarımında bolsa – 6°C ǵa ózgerdi. Sol túnde temperatura neshe gradusqa ózgergen?

Qosıwdı orınlań (**816–818**):

816. 1) $-12+(-8)$; 2) $-21+(-11)$; 3) $-17+(-13)$.

817. 1) $-1{,}7+(-1{,}3)$; 2) $-2{,}8+(-3{,}2)$; 3) $-8{,}4+(-1{,}6)$.

818. 1) $-\frac{7}{8}+\left(-\frac{1}{8}\right)$; 2) $-1\frac{4}{9}+\left(-2\frac{2}{3}\right)$; 3) $-1\frac{2}{3}+\left(-2\frac{1}{3}\right)$.

819. Durıs teńsizlik payda bolıwı ushın (*) ornına « > » yamasa « < » belgilerinen qaysısın qoyıw kerek:
1) $-12+(-15) * -29$; 2) $-18+(-17) * -34$?

820. Eger: 1) $a=-2{,}5$ hám $b=-3{,}5$; 2) $a=0{,}53$ hám $b=-3{,}53$; 3) $a=7{,}7$ hám $b=2{,}3$ bolsa, $-a+(-b)$ aǵlatpasınıń mánisin tabıń.

821. Kóp noqat ornına sonday san tańlań, nátiyjede durıs teńlik payda bolsın:
1) $-5+\ldots=-20$; 3) $-5+\ldots=20$;
2) $-5+\ldots=-3$; 4) $-5+\ldots=3$.

822. Salıstırıń hám teńsizlik yaki teńlik belgisin qoyıń:
1) $(-14)+(-9)$ hám $-(14+9)$;
2) $(-180)+(-19)$ hám $-(180+20)$;
3) $-((-3{,}5)+7)$ hám $3{,}5+7$;
4) $-\left(\left(-1\frac{4}{13}\right)-8\right)$ hám $4\frac{1}{3}-8$.

Aǵlatpanıń mánisin tabıń (**823–825**):

823. 1) $\left(-2\frac{3}{7}+\left(-7\frac{4}{7}\right)\right)+\left(-1\frac{4}{9}+\left(-3\frac{5}{9}\right)\right)$;
2) $\left(-11\frac{1}{8}+\left(-3\frac{1}{4}\right)\right)+\left(-10\frac{7}{11}+\left(-4\frac{4}{11}\right)\right)$;
3) $\left(-5\frac{1}{3}+\left(-\frac{2}{3}\right)\right)+\left(-1\frac{3}{5}\right)$;
4) $\left(-2\frac{1}{3}+\left(-\frac{1}{6}\right)\right)+\left(-1\frac{1}{2}\right)$.

824. 1) $(-8+(-12))+(-1+(-9))$; 2) $(-38+(-11))+(-2+(-29))$.

825. 1) $(-2{,}375 + (-3{,}625)) + (-0{,}8 + (-3{,}2))$;
2) $(-0{,}324 + (-0{,}48)) + (-0{,}3 + (-0{,}623))$;
3) $-6{,}31 + (-1{,}19)$;
4) $-2{,}62 + (-5{,}38)$.

826. Tórt figuranıń úsh kvadratta jaylasıwındaǵı nızamlılıqtı anıqlań (94-súwret). Bul nızamlılıqtıń dawamı sıpatında tórtinshi kvadrattaǵı bos keteklerge figuralardı sáykes túrde jaylastırıń.

94

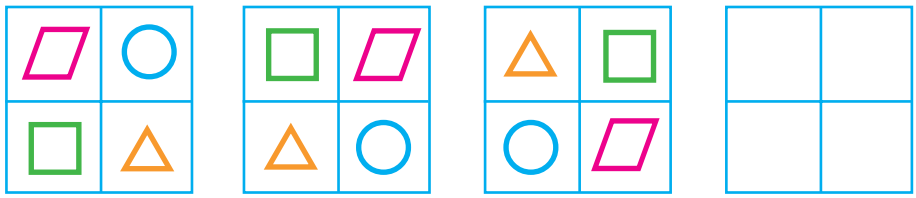

827. Madina hám Marat birdey cifrlardan dúzilgen qanday da bir altı tańbalı sannıń barlıq ápiwayı bóliwshileriniń qosındısın esapladı. Qosındı Madinada 70, Maratta bolsa 80 shıqtı. Olardıń qaysı biri qáte esaplaǵanın taba alasız ba? Juwmaq shıǵarıń.

95

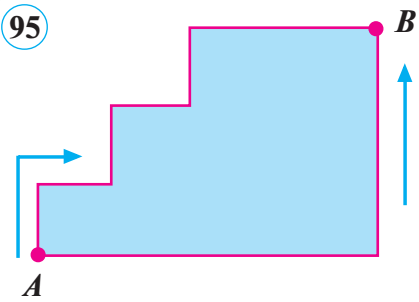

828. *A* dan *B* ǵa shekemgi qaysı jol qısqa (95-súwret)?

829. Teńliklerden qaysı biri nadurıs?

A) $-(-5) = 5$; B) $+(-5) = -5$; D) $-(+5) = -5$; E) $+(-5) = 5$.

830. Durıs teńsizlikti kórsetiń:

A) $-5 > 2$; B) $-20 < -40$; D) $-48 < -36$; E) $-12 > -13$.

Qosıwdı orınlań (**831–833**):

831. 1) $-54 + (-16)$; 2) $-9 + (-31)$; 3) $-55 + (-45)$.

832. 1) $-4{,}5 + (-3{,}5)$; 2) $-1{,}5 + (-7{,}3)$; 3) $-2{,}76 + (-1{,}24)$.

833. 1) $-1\frac{3}{7} + \left(-3\frac{4}{7}\right)$; 2) $-7\frac{1}{6} + \left(-2\frac{5}{6}\right)$; 3) $-4\frac{3}{14} + \left(-1\frac{2}{7}\right)$.

Ańlatpanıń mánisin tabıń (**834–835**):

834. 1) $(-92 + (-8)) + (-2 + (-8))$; 2) $(-73 + (-17)) + (-3 + (-97))$.

835. 1) $\left(-1\frac{5}{11} + \left(-6\frac{6}{11}\right)\right) + \left(-\frac{3}{7} + \left(-1\frac{4}{7}\right)\right)$;
2) $\left(-5\frac{9}{17} + \left(-4\frac{8}{17}\right)\right) + \left(-\frac{4}{15} + \left(-4\frac{14}{15}\right)\right)$;
3) $\left(-1\frac{2}{7} + \left(-3\frac{5}{7}\right)\right) + \left(-8\frac{5}{9}\right)$;
4) $\left(-3\frac{2}{3}\right) + \left(-1\frac{4}{9} + \left(-6\frac{5}{9}\right)\right)$.

98 — 100 Hár qıylı belgige iye sanlardı qosıw

Oń hám teris sanlardı qosıw natural hám bólshek sanlardağı sıyaqlı orın almastırıw hám gruppalaw nızamlarına boysınadı.

Qálegen *a, b* hám *c* oń yaki teris sanları ushın

$$\boldsymbol{a+b=b+a} \quad \text{(orın almastırıw nızamı);}$$

$$\boldsymbol{(a+b)+c=a+(b+c)} \quad \text{(gruppalaw nızamı)}$$

teńlikleri orınlı boladı.

Birneshe qosılıwshılardıń qosındısın tabıwda qosıwdıń bul nızamlılıqları járdeminde ámellerdi qolaylı tártipte orınlap, esaplawlardı ańsatlastırıw múmkin.

Hár qıylı belgige iye birneshe sandı qosıw ushın oń hám teris sanlar hám de qarama-qarsı sanlar óz aldına qosıladı. Soń payda bolǵan nátiyjeler qosıladı.

1-mısal. $-7+(-18)=-25$, sonday-aq, $-18+(-7)=-25$.

Demek, $-7+(-18)=-18+(-7)$.

2-mısal. $(13+(-17))+(-16)=-4+(-16)=-20$, sonday-aq, $13+((-17)+(-16))=13+(-33)=-20$.

3-mısal. $3{,}5+(-2{,}6)+4{,}6+(-5{,}9)=(3{,}5+4{,}6)+$ $+((-2{,}6)+(-5{,}9))=8{,}1+(-8{,}5)=-0{,}4$.

Bul jerde dáslep óz aldına oń sanlardı esaplap aldıq.

4-mısal. $\underline{3{,}5}+5{,}4+(\underline{\underline{-4{,}2}})+(\underline{-3{,}5})\underline{\underline{+4{,}2}}=(\underbrace{3{,}5+(-3{,}5)}_{0})+$

$$+5{,}4+(\underbrace{(-4{,}2)+4{,}2}_{0})=5{,}4.$$

Bul jerde qarama-qarsı sanlardıń qosındısı nolge teń bolǵanı ushın olardı óz aldına gruppaladıq. Bunday jaǵdaylarda sáykes qarama-qarsı sanlar astına birdey sızıqlar sızıp, kelesi esaplaw procesinde jazılmasa da boladı — bunıń menen jazıwlar ıqshamlasadı.

5-

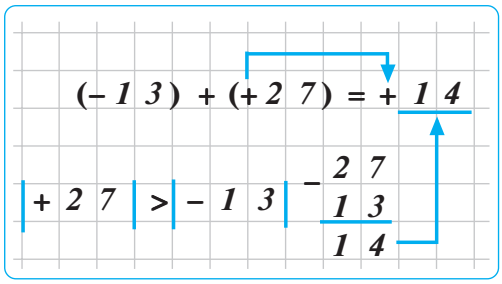

mısal. Qosındını tabıń: $(-4)+(+6)$.

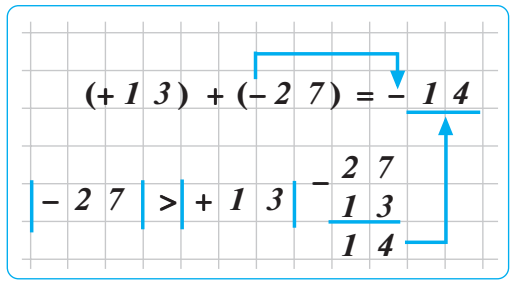

Sheshiliwi. $+6>0$, $|+6|=6$ hám $|-4|=4$ ekenligi belgili.

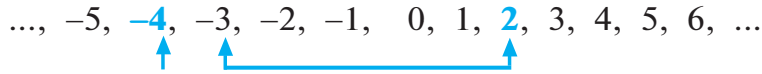

Pútin sanlar qatarında (-3) sanınan baslap **oń** tárepke qarap 6 sandı sanaymız. Sonda sanaw $(+2)$ sanına kelip toqtaydı, demek, $(-4)+(+6)=+2=2$.

Juwabı: 2.

6 san ońǵa

Bul mısalda oń qosılıwshınıń moduli úlken edi, sonıń ushın da qosındı — nátiyje oń san boladı.

(– 4) + (+ 6) qosındısın koordinata kósherinen tabıwdı ózlerińizge qoyıp beremiz.

Bunda birlik kesindi kósher baǵıtında koordinatası (– 4) bolǵan noqattan baslap 6 márte qoyıladı.

6-

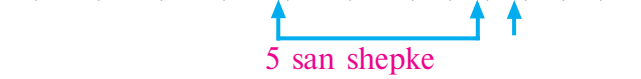

mısal. Qosındını tabıń: (+ 2) + (– 5).

Sheshiliwi. $-5<0$ hám $|-5|=5$ bolǵanı ushın pútin sanlar qatarında 1 sanınan baslap **shep** tárepke qarap 5 sandı sanaymız. Sonda sanaw (– 3) sanına kelip toqtaydı, demek, (+ 2) + + (–5) = – 3.

Juwabı: – 3.

5 san shepke

2-mısalda teris qosılıwshınıń moduli úlken edi, sonıń ushın da qosındı — nátiyje teris san boladı.

1- hám 2-mısallardan mınaday juwmaqqa kelemiz.

Hár qıylı belgige iye hám modulleri teń bolmaǵan eki sandı qosıw ushın:

1-qádem: úlken modulden kishisin alıń;

2-qádem: ayırmanıń aldına moduli úlken qosılıwshınıń belgisin qoyıw kerek.

1- hám 2-mısallarda kórgenimizdey, dáslep qosındınıń belgisi anıqlanadı hám jazıladı, soń moduller ayırması tabıladı.

7-misal. Qosındını tabıń: $(+5)+(-5)$.

Sheshiliwi. $-5 < 0$ hám $|-5| = 5$ bolǵanı ushın

$$\ldots, -5, -4, -3, -2, -1, \underbrace{\mathbf{0}, 1, 2, 3, 4, \mathbf{5}}_{\text{5 san shepke}}, 7, \ldots$$

Pútin sanlar qatarında 4 sanınan baslap **shep** tárepke qarap 5 sandı sanaymız. Sonda sanaw 0 sanına kelip toqtaydı, demek, $(+5)+(-5)=0$. Juwabı: 0.

Ulıwma, **qálegen *n* sanı ushın**

$$n+0=n; \qquad -n+0=-n.$$

836. 1) Qosıwdıń orın almastırıw hám gruppalaw nızamları qalay ańlatıladı? Olardıń háripler arqalı ańlatpasın jazıń.
2) Qosıw nızamı járdeminde esaplawdı qalay ańsatlastırıw múmkin?
3) Túrli belgili pútin sanlardı qosıw qaǵıydaların aytıń.
4) Qarama-qarsı sanlar qosındısı neshege teń?
5) San hám noldiń qosındısı neshege teń?

837. (*Awızeki.*) Qosıw nızamınan paydalanıp esaplań:
1) $-6+23+(-23)$; | 2) $-24+(-16+(-39))$; | 3) $15+25+(-10)$.

Qolaylı usıl menen esaplań (**838–839**):

838. 1) $-12+(-13)+(-17)$;
2) $19+(-29)+(-36)$;
3) $-4{,}8+(-5{,}2)+(-10)$;
4) $-6{,}2+(-1{,}8)+(-8)$.

839. 1) $-9{,}2+5{,}4+(-3{,}6)$;
2) $-0{,}4+(-8{,}01)+(-6{,}6)$;
3) $-5{,}3+(-2{,}2)+(-4{,}7)+(-3{,}8)$;
4) $8{,}1+(-4{,}3)+(-8{,}1)+(-1{,}9)$.

840. Eger: 1) $a=-34$, $b=17$, $c=-16$; 2) $a=2{,}3$, $b=-1{,}9$, $c=-3{,}4$; 3) $a=-11{,}8$, $b=-20$, $c=-7{,}2$ bolsa, $a+b+c$ ańlatpasınıń san mánisin tabıń.

841. Qosındını esaplań:
1) $-1+2+(-3)+4+(-5)+6+(-7)+8+(-9)+10$;
2) $1+(-2)+3+(-4)+5+(-6)+7+(-8)+9+(-10)$;
3) $-1+(-2)+(-3)+(-4)+(-5)+(-6)+(-7)+(-8)+(-9)$.

842. Bir qıylı qosılıwshılardıń qosındısın esaplań:
1) $-3+(-3)+(-3)+(-3)+(-3)+(-3)+(-3)+(-3)+$
$+(-3)+(-3)$;
2) $-7+(-7)+(-7)+(-7)+(-7)+(-7)+(-7)+(-7)+(-7)$;
3) $\underbrace{-50+(-50)+\ldots+(-50)+(-50)}_{\text{20 qosılıwshı}}$.

843. Teńlik durıs bolıwı ushın neshe qosılıwshını qosıw kerek:
1) $-2+(-2)+\ldots+(-2)=-20$; 3) $-8+(-8)+\ldots+(-8)=-64$;
2) $-5+(-5)+\ldots+(-5)=-45$; 4) $-9+(-9)+\ldots+(-9)=-81$.

844.

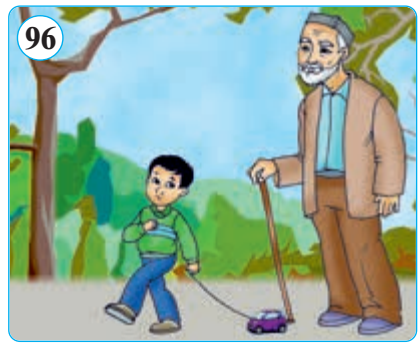

Atanıń bir adımınıń uzınlıǵı 60 sm ge teń. Aqlıǵınıń bir adımı atasınıń adımınıń $\frac{2}{3}$ bólegine teń. Tuwrımúyeshlik formasındaǵı baǵdıń enin ata 150 adım menen, uzınlıǵın aqlıǵı 175 adım menen basıp ótedi. Baǵdıń perimetri hám maydanın tabıń (96-súwret).

Qosıwdı orınlań (**845–847**):

845. 1) $(+3)+(-3)$; 3) $(-4)+(-6)$; 5) $(+18)+(-17)$;
2) $(-10)+(+10)$; 4) $(-9)+(+9)$; 6) $(+1)+(-6)$.

846. 1) $(-8{,}5)+(+1{,}5)$; 3) $(+4{,}8)+(-5{,}2)$; 5) $(-9{,}2)+(+1{,}8)$;
2) $(-7{,}5)+(+2{,}5)$; 4) $(+7{,}3)+(-1{,}3)$; 6) $(-9{,}5)+(+5{,}5)$.

847. 1) $\left(-2\frac{11}{13}\right)+\left(+1\frac{11}{13}\right)$; 2) $\left(+3\frac{1}{9}\right)+\left(-\frac{5}{18}\right)$; 3) $\left(+\frac{7}{12}\right)+\left(-5\frac{13}{24}\right)$.

848. Kesteni toltırıń:

Sanlı ańlatpa	Oń qosılıwshılardıń qosındısı	Teris qosılıwshılardıń qosındısı	Sanlı ańlatpanıń mánisi
$20+(-13)+(-7)+10$	30	-20	10
$25+(-18)+3+(-15)$			
$(-40)+48+(-15)+12$			
$(-17)+(-20)+10+14$			
$(-175)+75+(-100)+50$			

849. Sandı, múmkin bolsa: 1) eki teris; 2) oń hám teris sannıń qosındısı kórinisinde jazıń: -2; -8; -100; $-9{,}5$; $4\frac{2}{9}$.

Úlgi: 1) $-28=(-8)+(-20)=(-21)+(-7)=\ldots$.
2) $-2=(-3)+(+1)=(+43)+(-45)=\ldots$.

850. Mısallar menen túsindiriń. Qashan eki sannıń qosındısı:
1) a) barlıq waqıt oń; b) barlıq waqıt teris boladı?
2) a) oń da; b) teris te bolıwı múmkin?

851. Kesteni toltırıń:

Sanlı ańlatpa	Oń qosılıwshılardıń qosındısı	Teris qosılıwshılardıń qosındısı	Sanlı ańlatpanıń mánisi
$2,8 + (-7,5) + (-3,8) + 1,2$	4	$-11,3$	$-7,3$
$(-9,2) + (-7,8) + 18,4 + 2,6$			
$\left(-3\frac{6}{11}\right) + 4\frac{9}{11} + \left(-2\frac{5}{11}\right) + 2\frac{7}{11}$			
$2\frac{3}{7} + \left(-4\frac{3}{14}\right) + \left(-1\frac{15}{28}\right) + 4\frac{4}{7}$			

852. Qosındını tabıń:

1) $(-7) + (-8) + (+7) + (+7)$;
2) $(-1) + (+2) + (+1) + (-2)$;
3) $(-8) + (-6) + (-4) + (+28)$;
4) $(+19) - (-20) - (-39) + (-5)$.

853. Qosındını tabıń:

1) $-6,5 + (-7,3) + 7,3 + 3$;
2) $5,5 + (-14) + 11,5 + (-6)$;
3) $-3\frac{6}{7} + \left(-1\frac{1}{7}\right) + 5 + (-7)$;
4) $4,8 + (-5,8) + 5,2 + (-4,2)$;
5) $12 + (-7,5) + (-2,3) + (-3,2)$;
6) $8\frac{9}{11} + \left(-7\frac{2}{11}\right) + \left(-9\frac{9}{11}\right) + 1\frac{2}{11}$.

854. Sanlardıń pútin bólegin tabıń:

$-3\frac{1}{7}$; $-2\frac{3}{4}$; $-0,5$; $-\frac{2}{3}$; $-1,1$.

Úlgi. $(-3,14)$ sanınıń pútin bólegin tabıń.
Sheshiliwi. Sannıń pútin bólegi — usı sannan úlken bolmaǵan eń úlken pútin san. $(-3,14)$ ten úlken bolmaǵan eń úlken pútin san (-4) ke teń. Juwabı: -4.

855. Qawsırmalar hám arifmetikalıq ámellerden paydalanıp, 37 ni 5 dana 3 tiń járdeminde ańlatıwdıń basqa usılların tabıń. Qosılıwshılardıń orınları almasqan jaǵday basqa usılǵa kirmeydi.
Úlgi: 37 sanı 5 dana 3 járdeminde jazılǵan:

$$37 = 33 + 3 + \frac{3}{3}.$$

856. Bes 5 cifrı hám de arifmetikalıq ámeller hám qawsırmalardan paydalanıp, – 555, – 55, – 5, 0, 5, 55, 555 sanların payda etiń.

5, 5, 5, 5, 5

857. Juldızshanıń ornına >, <, = belgilerinen sáykesin qoyıń:

1) $-10 + 10 * 0$;
2) $-90 + 99 * 8$;
3) $51 + (-54) * 0$;
4) $27 + (-69) * -10$;
5) $7 + (-8) + (-7) * 0$;
6) $12 + (-10) + (-1) * 0$.

858. Kesteni toltırıń:

p	2,8	– 1,5	– 3,14	– 4,91	8,93	$-7\frac{2}{3}$	$18\frac{3}{7}$	$7\frac{11}{23}$
q	– 3,8	0	2,71	14,91	–11,83	$9\frac{5}{6}$	$-19\frac{2}{7}$	$-9\frac{10}{23}$
$p + q$	– 1	– 1,5						

859. Ańlatpanıń san mánislerin salıstırıń:

1) $(-11) + (-9)$ hám $-(11 + 9)$;
2) $(-7) + (-5)$ hám $-(7 + 5)$;
3) $-((-17) + 3)$ hám $17 - 7$;
4) $-((-32) + 12)$ hám $32 - 12$.

860. Úlgiden paydalanıp esaplań:

1) $-202 + (-198)$;
2) $-338 + (-62)$;
3) $-38 + (-162)$;
4) $-75 + (-125)$;
5) $-279 + (-586)$;
6) $-729 + (-731)$.

Úlgi: $-875 + (-936) = -(875 + 936) = -1\,811$.

861.

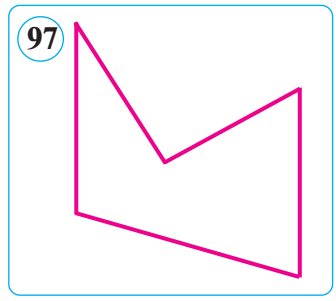

Besmúyeshlikke sızǵıshtı sonday etip qoyıń, ol besmúyeshlikti:

1) eki úshmúyeshlikke;
2) úsh úshmúyeshlikke;
3) úshmúyeshlik hám tórtmúyeshlikke;
4) eki úshmúyeshlik hám tórtmúyeshlikke;
5) eki tórtmúyeshlikke ajıratsın (97-súwret).

862. – 39, – 13, – 18, – 41 sanlarınan eń úlkenin kórsetiń.

A) – 39; B) – 13; D) – 18; E) – 41.

Qolaylı usıl menen esaplań (**863–864**):

863. 1) $-2{,}1 + (-0{,}4) + (-7{,}9) + (-4{,}6)$;
2) $-8{,}3 + (-4{,}5) + (-1{,}7) + (-5{,}5)$;
3) $-37 + (-22) + (-13)$;
4) $42 + (-45) + (-12)$.

864. 1) $1 + (-2) + 3 + (-4) + 5 + (-6) + 7 + (-8)$;
2) $-3 + 5 + (-7) + 9 + (-11) + 12 + (-18) + 26$.

Qosındını tabıń (**865–867**):

865. 1) $23 + (-21)$; 3) $(-23) + 19$; 5) $(-75) + 70$;
2) $(-21) + 40$; 4) $4 + (-54)$; 6) $78 + (-70)$.

866. 1) $4{,}7 + (-5{,}7)$; 3) $18{,}7 + (-21{,}5)$; 5) $-9{,}8 + 7{,}2$;
2) $-8{,}3 + 17{,}3$; 4) $-7{,}9 + 11{,}2$; 6) $1{,}8 + (-4{,}5)$.

867. 1) $3\frac{1}{6} + \left(-4\frac{1}{8}\right)$; 3) $-6\frac{3}{7} + 2\frac{4}{7}$; 5) $-3\frac{5}{7} + 6\frac{9}{14}$;
2) $-6\frac{2}{3} + 3\frac{1}{3}$; 4) $4\frac{5}{9} + \left(-6\frac{1}{9}\right)$; 6) $1\frac{8}{11} + \left(-7\frac{8}{11}\right)$.

868. Berilgen ($*$) ornına $>$, $<$, $=$ belgilerinen sáykesin qoyıń:
1) $-160 + 60 * -100$; 4) $-70 + 70 * 0$;
2) $-80 + (-60) * 0$; 5) $-9{,}1 + 12 * 3$;
3) $3{,}8 + (-10{,}8) * -7$; 6) $2\frac{4}{9} + \left(-2\frac{5}{9}\right) * 0$.

869. Qolaylı usıl menen esaplań:
1) $-56 + 23 + (-23)$; 4) $81 + (-31 + 50)$;
2) $-75 + 30 + (-15)$; 5) $46 + (-20) + 24$;
3) $52 + (-22 + 71)$; 6) $69 + (-29) + 10$.

870. Kesteni toltırıń:

a	-23	18	-71	-83	50	15	-18	-19	10	0
b	-7	-22	0	100	-30	-65	16	10	-11	-12
c	28	13	-29	-17	-27	-40	-8	-1	-10	16
$a + b + c$										

871. 1) Hawa temperaturası azanda +4°C bolıp, kún dawamında 6°C ǵa páseydi. Keshke qaray hawa temperaturası neshe gradus bolǵan?

2) Hawa temperaturası azanda –5°C bolıp, túske qaray +8°C ǵa kóterildi. Túste temperatura neshe gradus bolǵan?

3) Hawa temperaturası kúndizi –7°C edi. Túni menen 8°C ǵa páseygen bolsa, hawa temperaturası neshe gradus bolǵan?

101–102 Sanlardı alıw

Eki sannıń ayırması dep sonday sanǵa aytıladı, onı alınıwshıǵa qosqanda azayıwshı payda boladı.

k hám n sanlarınıń ayırması $k-n$ sonday san, onı n ge qossaq, k payda boladı:

$$(k-n)+n = k.$$

Mısalı, $12-(-4)=16$, sebebi $16+(-4)=12$, sonıń menen birge $12+(+4)=16$.

Bul mısaldan sonday juwmaqqa kelemiz:

bir sannan ekinshi sandı alıw ushın azayıwshıǵa alınıwshıǵa qarama-qarsı bolǵan sandı qosıw kerek, yaǵnıy:

$$k-n=k+(-n).$$

Haqıyqattan da, $(k+(-n))+n = k+((-n)+n) = k+0 = k$.

Bizge belgili, *hárqanday sanǵa qarama-qarsı san* bar. Bunnan tómendegi juwmaqqa kelemiz.

Sanlardı alıw ámeli hámme waqıtta da orınlanadı.

Qálegen eki san ushın olardıń ayırması bolatuǵın sandı tabıw, kerisinshe, sandı eki sannıń ayırması kórinisinde ańlatıw múmkin.

Tiykarınan, kishi sannan úlken sandı alıw múmkin. Mısalı:

1) $25-37=25+(-37)=-12$;
2) $2{,}01-5{,}01=2{,}01+(-5{,}01)=-3$;
3) $-5=10-15 = 1{,}9-6{,}9=\ldots$, sebebi
$10+(-15)=1{,}9+(-6{,}9)= \ldots =-5$.

Tómendegi formulalardıń durıslığın mısallar menen tekseriw ózińizge usınıladı.

Eger azayıwshı $(k=0)$ nolge teń bolsa, ayırma alınıwshıǵa teń boladı:

$$0-n=-n.$$

Eger alınıwshı $(n=0)$ nolge teń bolsa, ayırma azayıwshıǵa teń boladı:

$$k-0=k.$$

San kósherinde alıw ámelin qalay súwretlew múmkin ekenligin mısallar menen kóremiz.

1-

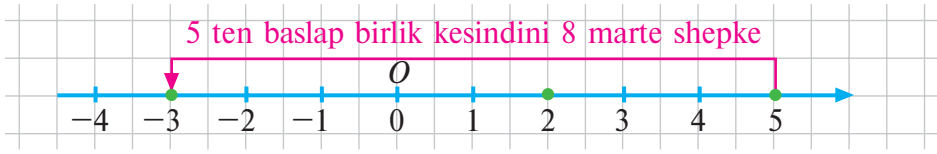

mısal. Ayırmanı tabıń: $5-8$. Bul ayırma $5+(-8)$ ge teń.

Sheshiliwi. Koordinata kósherinde 5 sanına sáykes keliwshi noqattı belgileymiz. Usı noqattan baslap birlik kesindini shep tárepke, yaǵnıy kósher bağıtına qarama-qarsı tárepke 8 márte qoyamız, sonda (-3) sanına kelemiz (98-súwret). Demek, $5-8=5+(-8)=-3$.

Juwabı: -3.

98

2-

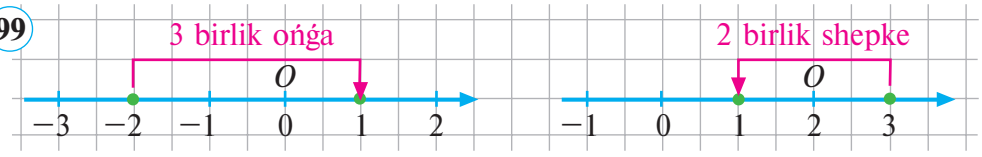

mısal. $-2-(-3)$ ayırmasın tabıń.

Sheshiliwi. $-(-3)=3$ ekenligi belgili. Onda,

$$-2-(-3)=-2+3=1 \quad \text{(99-súwret).}$$

Juwabı: 1.

99

$-2-(-3)=-2+3=1$ yaki $-2-(-3)=-2+3=3-2=1$

3-

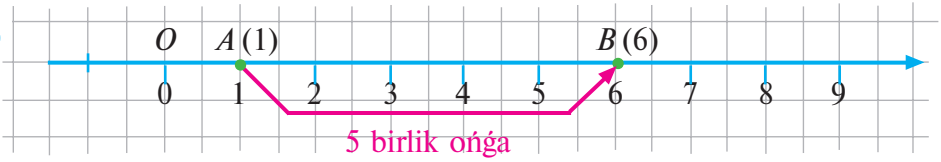

mısal. Koordinatası 1 bolǵan $A(1)$ hám koordinatası 6 bolǵan $B(6)$ noqatı arasındaǵı aralıqtı tabıń.

Sheshiliwi: Koordinata kósherinde alınǵan eki noqat arasındaǵı aralıq ushları usı noqatlarda bolǵan kesindiniń uzınlığı ekenligi belgili. Demek, mısalda AB kesindisiniń uzınlığın tabıw soralmaqta.

Koordinata kósherinde $A(1)$ noqatınan baslap birlik kesindini kósher bağıtında n márte qoysaq, $B(6)$ noqatına kelemiz. Onda $1+n=6$, bunnan $n=6-1$, $n=5$.

Solay etip, $A(1)$ noqatınan baslap birlik kesindi kósher bağıtında 5 márte qoyılsa, $B(6)$ noqatına keledi, yaǵnıy $AB=5$ (100- súwret).

100

Biziń mısalda AB kesindisiniń aqırı (oń ushı) B noqatı bolıp, onıń koordinatası 6 ǵa, bası (shep ushı) A noqatı bolıp, onıń koordinatası 1 ge teń. Demek, $AB = 6 - 1 = 6$.

Juwabı: 5.

Bul mısaldan sonday juwmaq kelip shıǵadı:

Koordinata kósherindegi kesindiniń uzınlığı onıń oń ushı koordinatası menen shep ushı koordinatasınıń ayırmasına teń.

4-

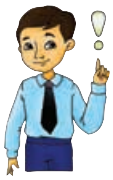

mısal. 1) $A(-1)$ hám $B(4)$; 2) $C(-3)$ hám $D(0)$; 3) $M(-8)$ hám $N(-2)$ noqatları arasındaǵı aralıqtı tabıń.

Sheshiliwi. 1) $AB = 4 - (-1) = 4 + 1 = 5$. Juwabı: 5.

2) $CD = 0 - (-3) = 0 + 3 = 3$. Juwabı: 3.

3) $MN = -2 - (-8) = -2 + 8 = 6$. Juwabı: 6.

Eger azayıwshı alınıwshıdan úlken bolsa, ol jaǵdayda ayırma oń boladı.
Eger azayıwshı alınıwshıdan kishi bolsa, ol jaǵdayda ayırma teris boladı.
Eger azayıwshı hám alınıwshı teń bolsa, ol jaǵdayda ayırma nolge teń boladı: $\boldsymbol{n - n = 0}$.

872. 1) Eki sannıń ayırması dep nege aytıladı?
2) Sanlar qanday qaǵıyda boyınsha alınadı?
3) Koordinata kósherindegi kesindiniń uzınlığı qalay tabıladı?

873. Alıwdı qosıw («+») menen almastırıń hám esaplań:
1) $-84 - 16$; 2) $-16 - 14$; 3) $-36 - (-30)$; 4) $-80 - (-80)$.
Úlgi: $-17 - 8 = (-17) + (-8) = -(17 + 8) = -25$.

874. Alıwdı qosıw («+») menen almastırıń hám esaplań:
1) $30 - (-5)$; 2) $-7 - (-6)$; 3) $90 - (-10)$; 4) $-83 - (-23)$.
Esletpe: $-(-a) = a$ ekenliginen paydalanıń.

875. Esaplań:
1) $-13 - (-7) + (-7)$; 3) $72 - (-12) - 104$;
2) $-3 + (-8) - (-13)$; 4) $-15 - (-14) + (-24)$.

876. Kesteni toltırıń:

k	15	–20	8	12	0	1	–31	–17	–12	37	–40
n	20	–10	–3	15	–1	–2	0	–17	24	–3	–50
$k - n$	–5		11								

877. Berilgen ($*$)nıń ornına sáykes sanlardı qoyıń:

1) $15 - * = 0$;
2) $16 - * = -1$;
3) $-5 - * = 0$;
4) $* - (-3) = 4$.

878. Ámellerdi orınlań:

1) $-9 + (-28) - (-27)$;
2) $20 - (-9) - 9$;
3) $-16 - (-30) + (-30)$;
4) $-12 - 8 + (-10)$.

Alıwdı orınlań (**879—880**):

879. 1) $-3{,}8 - 2{,}2$; 2) $-4{,}9 - (-4{,}8)$; 3) $-0{,}45 - 0$; 4) $0 - (-4{,}1)$; 5) $-9{,}31 - (-9{,}31)$; 6) $-8{,}3 - (-9{,}3)$.

880. 1) $-\frac{8}{15} - \left(-\frac{7}{15}\right)$; 2) $-\frac{2}{9} - \left(-\frac{4}{9}\right)$; 3) $\frac{7}{13} - \left(-\frac{5}{26}\right)$; 4) $0 - \left(-1\frac{2}{3}\right)$; 5) $-\frac{8}{17} - \left(-\frac{9}{17}\right)$; 6) $-\left(-\frac{7}{9}\right) - 1\frac{5}{9}$.

881. Ayırmanı alınıwshıǵa qarama-qarsı bolǵan sandı qosıw menen almastırıń hám esaplań:

1) $28 - (-1)$;
2) $30 - (-5)$;
3) $(-63) - (-42)$;
4) $(-19) - (-11)$;
5) $(-35) - (-85)$;
6) $(-34) - (-34)$.

Úlgi: $(-25) - (-35) = (-25) + (+35) = 10$.

882. Úlgiden paydalanıp esaplań:

1) $-374 - (-352)$;
2) $-474 - (-364)$;
3) $-958 - (-838)$;
4) $-381 - (-470)$;
5) $-120 - (-280)$;
6) $-480 - (-370)$.

Úlgi: $-874 - (-461) = -874 + 461 = -(874 - 461) = -413$.

883. Koordinata kósherinde koordinataları berilgen eki noqat arasındaǵı aralıqtı tabıń:

1) $A(-2)$, $B(2)$; $C(0)$, $D(4)$; $E(3)$, $F(5)$; $M(-3)$, $O(0)$;
2) $K(-4)$, $L(-1)$; $P(-1)$, $Q(1)$; $M(-5)$, $N(-2)$; $S(-5)$, $T(-1)$.

Sáykes sızılmalardı sızıń.

884. Sannıń bólshek bólegi usı san menen onıń pútin bólegi ayırmasına teń. $(-3{,}14)$ sanınıń bólshek bólegin tabıń.

Sheshiliwi: $-3{,}14 - (-4) = -3{,}14 + 4 = 0{,}86$.

Juwabı: 0,86.

Sannıń bólshek bólegin tabıń: $-2\frac{5}{9}$; $-3\frac{3}{4}$; $-0{,}8$; $-\frac{5}{7}$; $-2{,}1$.

885. Qosındını qawsırmasız jazıń hám esaplań:

1) $(-45) + (-55)$;
2) $(-54) + (-16)$;
3) $51 + (-11)$;
4) $72 + (-22)$;
5) $(-35) + (-45 + 10)$;
6) $-35 + (-25 + 75)$.

Úlgi: $(-16) + (-24) = -16 - 24 = -40$.

886. Esaplań:

1) $-8+9-10+11-12+13-14+15-16+17-18+19;$
2) $1-2+3-4+5-6+\ \ldots\ +\ 99-100.$

887. – 5 hám 7 sanları arasında neshe pútin san jaylasqan?

A) 13; B) 12; D) 11; E) 10.

888. Teńlemeni sheshiń:

1) $x+10=3;$ 3) $-1-x=-10;$ 5) $-5+x=-30;$
2) $-1-x=-1;$ 4) $x+17=0;$ 6) $x-23=-43.$

Úlgi: $4{,}8-x=-1{,}8;$ $x=4{,}8-(-1{,}8);$ $x=4{,}8+1{,}8;$ $x=6{,}6.$

889. Sanlardı: 1) eki teris; 2) oń hám teris sannıń qosındısı kórinisinde súwretleń:

– 16; – 7; – 2 017; – 5; 0; 13.

890. – 3,5; 3,5; – 4; 3 sanlarınan qaysıları:

1) $-5+x=-8{,}5;$ 2) $3-x=7$ teńlemeniń koreni boladı?

891.

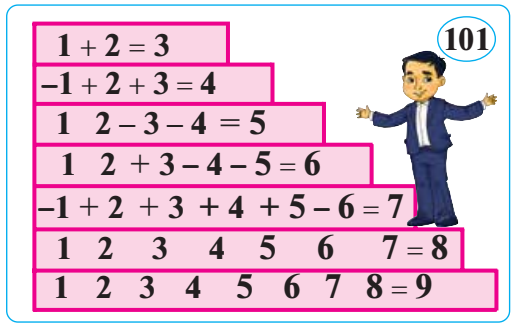

1) 101-súwrettegi sanlı piramidada «+» hám «–» belgilerin sonday etip qoyıń, teńlik durıs bolsın. Bunda ayırım qońsılas cifrlardı bir san dep qaraw múmkin.

2) 8 8 8 8 8 8 8 8 jazıwdağı ayırım cifrlardıń arasına qosıw belgisin sonday etip qoyıń, nátiyjede mánisi 1 000 ǵa teń bolǵan eki ańlatpa payda bolsın.

892. Alıwdı orınlań:

1) 89 – 99; | 2) 713 – 843; | 3) 108 – 228; | 4) 2 015 – 2 017.

893. Alıwdı qosıw menen almastırıń hám esaplań:

1) –17 – 43; 2) – 69 – 41; 3) –150 – 50; 4) –160 – 40.

894. Kesteni toltırıń:

k	3	– 15	– 20	– 5	25	38	52	– 45	– 47	80	– 70
n	7	– 8	10	15	29	48	68	15	– 33	95	– 80
$k-n$	– 4										

895. Teńlemeni sheshiń:

1) $30-x=42;$ 3) $62-x=-1;$ 5) $-x-3{,}4=6{,}6;$
2) $-8+x=-7;$ 4) $-4{,}8+x=-5;$ 6) $-10-x=-11.$

896. Esaplań:

1) $-27-(-10)+(-10)$;
2) $-6+(-15)-(-16)$;
3) $85-(-15)-105$;
4) $-24-(-14)+(-40)$.

897.

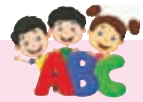

Noqatlar arasındaǵı aralıqtı tabıń:

1) $A(-5)$ hám $B(-1)$;
2) $C(-4{,}5)$ hám $D(-1{,}5)$;
3) $K(-3)$ hám $L(2)$;
4) $E(-3)$ hám $F(-2)$.

Inglis tilin úyrenemiz!

teris belgi — minus sign
oń belgi — plus sign
temperatura — temperature
oń — right
shep — left
kesindi — segment

TEST 7 Ózińizdi sınap kóriń!

1. Qosındını tabıń: $(-51+40)+(-78+47)$.
A) 42; B) -42; D) -11; E) -31.

2. Qosındını tabıń: $(200+(-206))+(46+(-51))$.
A) -9; B) -11; D) -20; E) 20.

3. Qosındını tabıń: $89+(-(-61))+(-170)$.
A) 70; B) -90; D) -111; E) -20.

4. Qosındını tabıń: $(3{,}8-5{,}4)+(-6{,}3+4{,}3)$.
A) $-3{,}6$; B) 3,6; D) $-0{,}4$; E) $-1{,}4$.

5. Qosındını tabıń: $3\frac{1}{7}+\left(-\left(-4\frac{3}{14}\right)\right)+\left(-10\frac{5}{14}\right)$.
A) $3\frac{5}{14}$; B) $17\frac{5}{14}$; D) -3; E) 3.

6. Ámellerdi orınlań: $(-13+11)-(-4+7)$.
A) -5; B) -2; D) -3; E) 3.

7. Ámellerdi orınlań: $-29-(88-98)$.
A) 19; B) -19; D) -10; E) -39.

8. Ámellerdi orınlań: $-108-(-41-53)$.
A) -47; B) -35; D) -14; E) 14.

9. Ámellerdi orınlań: $(-3{,}14+2{,}71)-(-4{,}7+1{,}8)$.
A) $-2{,}47$; B) 2,47; D) 3,33; E) -0,14.

10. Ámellerdi orınlań: $-8{,}9-(7{,}8-10{,}8)$.
A) $-8{,}6$; B) $-11{,}9$; D) $-5{,}9$; E) 11,9.

VII bap. Oń hám teris sanlardı kóbeytiw hám bóliw

105–106 Sanlardı kóbeytiw

Kóbeytiwdegi belgiler qağıydası		
Kóbeytiwshiler		Kóbeyme
+	+	+
–	–	+
+	–	–
–	+	–

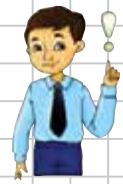

$$-45 \cdot (-38) = 1710$$

$$\begin{array}{r} 45 \\ \times\ 38 \\ \hline 360 \\ +\ 135 \\ \hline 1710 \end{array}$$

1-qağıyda. Birdey belgige iye eki sandı kóbeytiw ushın olardıń modulleri kóbeytiledi hám kóbeymeniń aldına «+» belgisi qoyıladı.

Mısalı, $2{,}7 \cdot 1{,}3 = 3{,}51$; $(-8)\cdot(-6) = |-8|\cdot|-6| = 8\cdot 6 = 48$.

2-qağıyda. Hár qıylı belgige iye eki sandı kóbeytiw ushın olardıń modulleri kóbeytiledi hám kóbeyme aldına «–» belgisi qoyıladı.

Mısalı: $12\cdot(-3) = -|12|\cdot|-3| = -12\cdot 3 = -36$.

$-15\cdot 2{,}5 = -|-15|\cdot|2{,}5| = -15\cdot 2{,}5 = -37{,}5$.

Tómendegi *tastıyıqlawlar* orınlı:

1. *Eger kóbeytiwshilerden biri* **0** *ge teń bolsa, ol jağdayda kóbeyme* 0 *ge teń boladı:*

$$n\cdot 0 = 0; \qquad 0\cdot n = 0.$$

Mısalı, $(+5)\cdot 0 = 0$; $0\cdot(+5) = 0$; $(-3)\cdot 0 = 0$; $0\cdot(-3) = 0$.

2. *Eger kóbeytiwshilerden biri* **(–1)** *ge teń bolsa, ol jağdayda kóbeyme ekinshi kóbeytiwshiniń qarama-qarsısına teń boladı.*

Demek, sandı **(–1)** ge kóbeytiw onıń belgisin ǵana ózgertedi:

$$n\cdot(-1) = -n; \qquad (-1)\cdot n = -n.$$

Mısalı, $(-1)\cdot 8 = -8$; $(-6)\cdot(-1) = 6$.

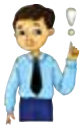

Eger ***teris*** *belgige iye kóbeytiwshiler sanı* ***jup (taq)*** *bolsa, ol jağdayda kóbeymeniń belgisi* ***oń (teris)*** *boladı.*

Qálegen sannıń 1-dárejesi usı sannıń ózine teń:
$n^1 = n$.

$0^1 = 0$; $1^1 = 1$;
$(-2)^1 = -2$; $3^1 = 3$;
$(-2{,}5)^1 = -2{,}5$;
$-2\,017^1 = -2\,017$.

898. 1) a) Birdey belgige iye; b) hár qıylı belgige iye sanlardıń kóbeymesi qalay tabıladı? Mısallar menen túsindiriń.
2) Birneshe sanlar kóbeymesiniń belgisi qalay anıqlanadı?

899. Kesteni toltırıń:

k	15	–4	–5	–4	18	27	–15	19	–13	–1	1
n	8	–3	8	12	–6	–3	–12	–8	7	–1	–1
$k \cdot n$	120	12									

900. Kóbeymeni tabıń:
1) $-8 \cdot 11 \cdot (-25)$;
2) $15 \cdot 12 \cdot (-6)$;
3) $-3 \cdot (-12) \cdot 7$;
4) $-48 \cdot 11 \cdot 4$;
5) $-57 \cdot (-3) \cdot (-2)$;
6) $-11 \cdot (-12) \cdot (-5)$.

901. Kesteni toltırıń:

k	–8	10	3	1	–7	10	–5	12	–9	25
m	3	–2	5	–10	2	5	–4	11	–5	–10
n	5	4	–1	–8	–3	–2	–8	–4	–10	–8
$k \cdot m \cdot n$	–120									

902. Kesteni toltırıń:

k	– 4	3	–3	3	–8	8	–8	8	–4	10
n – 10	10	10	–10	–12	–12	12	12	–5	–7	0
$k \cdot n$	–80									

903. Úsh sannıń kóbeymesi oń. Úsh sandı da oń dep aytıw durıs pa? Qanday jaǵday bolıwı múmkin? Mısallar keltiriń.

904. Ańlatpanıń san mánisin tabıń:
1) $-7 \cdot 8 - (-10) \cdot (-2)$;
2) $3 \cdot (-9) - 4 \cdot (-5)$;
3) $-7 \cdot (-5) - (-16) \cdot (-3)$;
4) $-15 \cdot 4 - 20 \cdot 9 \cdot (-1)$.

905. Úsh sannıń kóbeymesi teris. Úsh sandı da teris dep aytıw múmkin be? Qanday jaǵdaylar bolıwı múmkin? Mısallar keltiriń.

906. $a = -10$, $b = 7$, $c = -15$ ekeni belgili. Kóbeymeni tabıń:
1) $a \cdot b \cdot c$; 2) $-a \cdot (-b) \cdot c$; 3) $-(a \cdot b \cdot c)$; 4) $a \cdot b \cdot (-c)$.

907. Kóbeymeniń qaysı biri: a) oń; b) teris; d) nol ekenligin anıqlań:
1) $-1 \cdot (-2) \cdot \ldots \cdot (-99) \cdot (-100)$;
2) $-2 \cdot (-4) \cdot (-6) \cdot \ldots \cdot (-100)$;
3) $(-20) \cdot (-1) \cdot 0 \cdot 20 \cdot 100$;
4) $-1 \cdot (-3) \cdot \ldots \cdot (-99)$.

908. Teńsizlikti qanaatlandırıwshı pútin sanlar kóbeymesin tabıń:
1) $-5 \le n \le 0$; 2) $-100 \le n \le 100$; 3) $-5 \le n \le -1$.

909. 1) Ketekshelerge –1, 2, –3, 4, –5, 6, –7, 8, –9 sanların sonday etip jaylastırıń, olardıń qatarlar, baǵanalar hám diagonalları boyınsha kóbeymesi teris san bolsın (102-*a,* súwret).
2) –1, –2, –3, –4, –5, –6, –7, –8, –9 sanları berilgen. Olardıń birneshesi ketekshelerge jaylastırılǵan (102-*b,* súwret). Qalǵanların bos ketekshelerge sonday etip jaylastırıń, olardıń qálegen qatarlar, baǵanalar hám diagonalları boyınsha qosındısı –15 bolsın.
3) –2, –2, –2, –3, –3, –3 sanların bos ketekshelerge sonday etip jaylastırıń, olardıń barlıq qatarları hám baǵanaları boyınsha qosındısı –6 bolsın (102-*d,* súwret).

102

a)

–4		
	–5	
	–1	

b)

	–1	
–1		
		–1

d)

910. 25, –39, –52 hám 9 sanların kemeyip barıw tártibinde jaylastırıń:
A) –52, –39, 9, 25;
B) –39, –52, 9, 25;
D) 25, 9, –39, –52;
E) 25, 9, –52, –39.

911. Kóbeymeni tabıń:
1) $(-8) \cdot (-5)$;
2) $(-11) \cdot (-12)$;
3) $7 \cdot (-28)$;
4) $10 \cdot (-81)$.

Esaplań (**912–913**):

912. 1) $4 \cdot 7 \cdot (-2)$;
2) $-1 \cdot (-2) \cdot 8$;
3) $(-7) \cdot (-10) \cdot (-5)$;
4) $(-3) \cdot (-1) \cdot (-4)$;
5) $(-8) \cdot 11 \cdot (-25)$;
6) $(-48) \cdot 11 \cdot 4$.

913. 1) $(-28)\cdot(-5)-7\cdot 8$; 3) $-15\cdot(-22)-(-3)\cdot(-24)$;
2) $(-29)\cdot 3-(-10)\cdot 12$; 4) $-31\cdot(-11)-(-14)\cdot(-12)$.

914. Kóbeytiwdi orınlamastan, kóbeymeniń qaysı biri:
a) oń; b) teris; d) nol ekenligin anıqlań:
1) $15\cdot 14\cdot\ldots\cdot 2\cdot 1\cdot(-1)\cdot(-2)\cdot\ldots\cdot(-14)\cdot(-15)$;
2) $-25\cdot(-24)\cdot\ldots\cdot(-2)\cdot(-1)\cdot 0\cdot 1\cdot 2\cdot\ldots\cdot 24\cdot 25$;
3) $-2\cdot 3\cdot(-4)\cdot 5\cdot(-6)\cdot 7\cdot(-8)\cdot 9\cdot(-10)\cdot 11\cdot(-12)$.

915. Kesteni toltırıń:

k	28	–31	–40	14	–45	–52	–35	48	–75	–2	–6
n	–5	4	9	–10	–8	–5	–8	–11	4	2	–6
$k\cdot n$	–140	–124									

916. Tórt sannıń kóbeymesi: a) oń san; b) teris san bolsa, kóbeytiwshilerdiń belgisi haqqında ne aytıw múmkin? Mısallar keltiriń.

107–109 Sanlardı bóliw

1. Birdey belgige iye sanlardı bóliw. Bóliwde berilgen kóbeyme hám kóbeytiwshilerden biri boyınsha ekinshi kóbeytiwshi tabıladı.

a nı b ǵa bóliw — bul sonday x tı tabıw degeni, onda $bx=a$ boladı.

Mısalı, $28:4=7$, sebebi $7\cdot 4=28$; $-28:(-4)=7$, sebebi $7\cdot(-4)=-28$; $-28:4=-7$, sebebi $-7\cdot 4=-28$; $28:(-4)=-7$, sebebi $-7\cdot(-4)=28$.

Joqarıdağı pikirlerden bóliwdiń tómendegi qağıydaları kelip shıǵadı.

Bóliwdegi belgiler qağıydası		
Bóliniwshi	**Bóliwshi**	**Tiyindi**
+	+	+
–	–	+
+	–	–
–	+	–

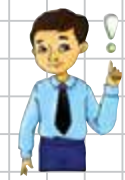

$$736:(-23)=-32$$

$$\begin{array}{r|l} -736 & 23 \\ \underline{69} & \overline{32} \\ -46 & \\ \underline{46} & \\ 0 & \end{array}$$

1-qaǵıyda. Birdey belgige iye sanlardı bóliw ushın olardıń modulleri bólinedi hám tiyindiniń aldına «+» (plyus) belgisi qoyıladı.

Mısalı, $2{,}99 : 1{,}3 = 2{,}3$; $(-8) : (-4) = |-8| : |-4| = 8 : 4 = 2$.

2. Hár qıylı belgige iye pútin sanlardı bóliw.

2-qaǵıyda. Hár qıylı belgige iye sanlardı bóliw ushın olardıń modulleri bólinedi hám tiyindiniń aldına «–» (minus) belgisi qoyıladı.

Mısalı, $1{,}92 : (-1{,}2) = -|1{,}92| : |-1{,}2| = -1{,}92 : 1{,}2 = -1{,}6$.

Ulıwma alǵanda, tómendegi *tastıyıqlawlar* orınlı:

1. Noldi nolden ózgeshe qálegen n sanına bóliwdiń nátiyjesi **0** ge teń:

$$0 : n = 0.$$

$\cancel{n : 0}$

$\cancel{0 : 0}$

Mısalı, $0 : (-8) = 0$; $0 : 7 = 0$.

Nolge bóliw múmkin emes!

Mısalı, $(-6) : 0$ hám $3:0$ sıyaqlı jazıwlar mánige iye emes!

2. Bóliwshi **(–1)** ge teń bolsa, ol jaǵdayda tiyindi bóliniwshiniń qarama-qarsısına teń boladı:

$$n : (-1) = -n.$$

917. 1) a) Birdey belgige iye; b) hár qıylı belgige iye sanlardı bóliw qaǵıydasın bilesiz be? Mısallar menen túsindiriń.

?

2) 0 di nolden ózgeshe qálegen sanǵa bóliw múmkin be?

3) Qálegen sandı nolge bóliw múmkin be?

918. Bóliwdi orınlań. Nátiyjeniń durıslığın bóliw hám kóbeytiw menen tekseriń:

1) $84 : (-4)$; | 2) $-75 : 3$; | 3) $-48 : (-6)$; | 4) $-36 : (-4)$.

919. Esaplań:

1) $(15 - 48) : 11$; | 3) $72 : (-22 - 14)$; | 5) $-75 : (17 - 42)$;

2) $-75 : (17 - 42)$; | 4) $0 : (-25 + 19)$; | 6) $-99 : (-28 + 61)$.

920. Belgisiz san x tı tabıń:

1) $25x = -100$; 3) $-x : 3 = -5$; 5) $5x + 70 = -40 : 8$;

2) $-2x = -14$; 4) $3x = -51$; 6) $-0{,}6x = -1{,}2$.

921. Esaplań:

1) $(-8+10-7):(-5)$;
2) $(-37+15-24):2$;
3) $(-90-40-20):15$;
4) $(-96-48-72):12$.

922. Ańlatpanıń san mánisin tabıń:

1) $(-48)\cdot(-9):(-8)\cdot(-3)$;
2) $(-42)\cdot(-14):(-7)\cdot 4$;
3) $(-49)\cdot 8:(-7)\cdot 4$;
4) $(-125)\cdot 15:(-25)\cdot(-3)$.

923. Kesteni toltırıń:

k	–1	1	–1	15	20	–28	–32	– 45	– 72	18	–24
n	1	–1	–1	–3	–4	–7	8	–15	4	–2	6
$k+n$	0										
$k-n$	–2										
$k\cdot n$	–1										
$k:n$	–1										

924. $864:48=18$ ekenliginen paydalanıp, tómendegi ańlatpanıń san mánisin tabıń:

1) $-864:18$; | 2) $-48\cdot 18$; | 3) $864:(-48)$; | 4) $864:(-18)$.

925. Tómendegi sanlardı eki pútin sannıń tiyindisi (qatnası) túrinde súwretleń:

1; 5; –10; –3; –7; –15; 18; 40; 0; –12; 5; –40.

Úlgi: 1) $8=\frac{-16}{-2}=\frac{16}{2}=\ldots$; 2) $-6=\frac{-18}{3}=\frac{18}{-3}=\frac{-12}{2}=\ldots$.

926. Ámellerdi orınlań:

1) $(-85):(-17)+(-42)\cdot(-3)-(-96):24$;
2) $(-70):(-2)-(-84):4+63:(-9)$.

927. Teńsizlikti qanaatlandırıwshı sanlardıń eń kishisin eń úlkenine bóliń:

1) $-2,5\le x\le -0,5$; 2) $-6\le x\le -2,4$; 3) $-4\frac{2}{9}\le x\le -2\frac{1}{9}$.

928. Teńlemeni sheshiń:

1) $(4-x):(-1)=(-11):11$;
2) $3\frac{1}{7}:(-x)=-6\frac{2}{7}:(-1)$;
3) $(2-x):(-2,5)=(-0,8):2$;
4) $(4,8+x):(-1,2)=(-16):8$.

929. Esaplań:

1) $((1-3)+(5-7)+(9-11)+\ldots+(97-99)):(-5)$;
2) $((2-4)+(6-8)+(10-12)+\ldots+(98-100)):(-10)$.

930. Kesteni toltırıń:

k	6	18	–12	–15	9	21	27	–45	48	–3
n	–4	–16	–8	–20	14	36	30	22	–24	–2
$k : (-3) + n : (-2)$	0	2								

931. Esaplań:

1) $(-9{,}8 + 5{,}6 - 8{,}4) : (-1{,}4)$; 2) $(-3{,}6 + 2{,}7 - 7{,}2) \cdot 1{,}8$.

932. Qosındısı hám kóbeymesi 20 ǵa teń bolǵan 10 natural sandı tabıń.

933.

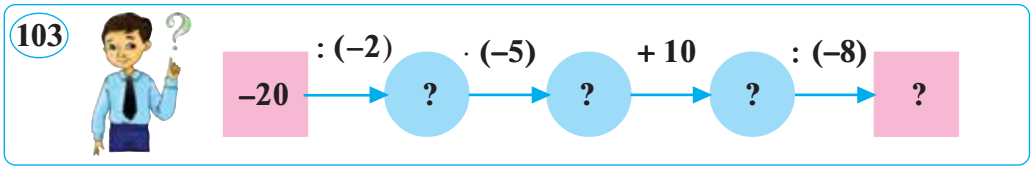

Soraw belgisiniń ornına sáykes sanlardı qoyıń (103-súwret).

934. Bóliwdi orınlań:

1) $-100 : 25$; 2) $-56 : (-8)$; 3) $99 : (-3)$; 4) $-78 : (-6)$.

935. Esaplań:

1) $-54 : (-3) - 52$; 2) $(89 - 69) : 2$; 3) $-48 : (12 - 6)$.

936. $420 : 28 = 15$ ekenliginen paydalanıp, tómendegini esaplań:

1) $-420 : (-15)$; 3) $-420 : (-28)$; 5) $(-15) \cdot (-28)$;
2) $-420 : 15$; 4) $-420 : 28$; 6) $(-15) \cdot 28$.

937. Kesteni toltırıń:

:	–144	–720	–2160	–1080	648	792	2376	–1188
–3	48							
–6	24							
18	–8							
36	–4							

938. Teńlemeni sheshiń:

1) $3 \cdot (-x) + 51 = 6 - 12$; 2) $-3x - 21 = 81 - 84$.

939. Esaplań:

1) $-2{,}7 : (-0{,}3) - 11$; 3) $2{,}7 : (-3) + 1{,}1$;

2) $\left(5\frac{3}{11} - 7\frac{3}{11}\right) : (-2)$; 4) $\left(-8\frac{7}{13} + 2\frac{4}{13}\right) : (-3)$.

110–112 Racional sanlar haqqında túsinik. Racional sanlar ústinde orınlanatuǵın ámellerdiń qásiyetleri

1. Racional sanlar haqqında túsinik.

$\frac{k}{n}$ bólshek túrinde jazılıwı múmkin bolǵan sanlar **racional sanlar** dep ataladı, bunda k — pútin san, n — natural san.

Qálegen k pútin sanı racional, sebebi k nı $k = \frac{k}{1}$ dep jazıw múmkin.

Mısalı, $-5 = \frac{-5}{1}$; $10 = \frac{10}{1}$; $0 = \frac{0}{1}$.

Oń hám teris ápiwayı bólshekler, aralas sanlar hám onlıq bólshekler de racional sanlar boladı.

Mısal. 1) $-\frac{2}{7}$; 2) $-2\frac{2}{3}$; 3) $-0,3$; 4) $3\frac{1}{7}$; 5) $2,743$; 6) $-7\frac{1}{3}$ sanları *racional* san ba?

1) $-\frac{2}{7} = \frac{-2}{7}$; 3) $-0,3 = \frac{-3}{10}$; 5) $2,743 = 2\frac{743}{1000} = \frac{2743}{1000}$;

2) $-2\frac{2}{3} = \frac{-8}{3}$; 4) $3\frac{1}{7} = \frac{22}{7}$; 6) $-7\frac{1}{3} = -\frac{22}{3} = \frac{-22}{3}$.

Berilgen sanlardıń hárbiri $\frac{k}{n}$ túrinde jazıldı, bunda k — pútin san, n — natural san.

Demek, bul sanlardıń barlığı racional sanlar boladı.

$\frac{k}{n}$ racional sanı bólshek san bolǵanı ushın, ol bólshek sanlardıń barlıq qásiyetlerine boysınadı.

Racional sanlardıń qosındısı, ayırması, kóbeymesi hám tiyindisi de (eger bóliwshi nolden ózgeshe bolsa) racional san boladı.

Mısallar. 1) $-\frac{4}{9} + \frac{6}{7} = \frac{{}^{7}\!/-4}{9} + \frac{{}^{9}\!/6}{7} = \frac{-28+54}{63} = \frac{26}{63}$;

2) $\frac{{}^{2}\!/9}{11} - \frac{{}^{1}\!/19}{22} = \frac{18-19}{22} = \frac{-1}{22} = -\frac{1}{22}$;

3) $\frac{2}{-3}\cdot\left(-\frac{9}{4}\right)=\frac{2}{-3}\cdot\left(\frac{-9}{4}\right)=\frac{{}^{1}\cancel{2}\cdot\cancel{9}^{3}}{{}_{1}\cancel{3}\cdot\cancel{4}_{2}}=\frac{1\cdot 3}{1\cdot 2}=\frac{3}{2}=1\frac{1}{2};;$

4) $4\frac{1}{6}:\left(-2\frac{1}{12}\right)=\frac{25}{6}:\left(-\frac{25}{12}\right)=-\left(\frac{25}{6}:\frac{25}{12}\right)=-\left(\frac{{}^{1}\cancel{25}}{\cancel{6}_{1}}\cdot\frac{\cancel{12}^{2}}{\cancel{25}_{1}}\right)=-\frac{2}{1}=-2.$

2. Racional sanlar ústinde orınlanatuǵın ámellerdiń qásiyetleri.

a, b hám c — qálegen natural sanlar bolsın.

Tómendegi qásiyetler orınlı:

1-qásiyet. Racional sanlardı qosıw orın almastırıw hám gruppalaw qásiyetlerine iye, yaǵnıy

$$a+b=b+a; \qquad a+(b+c)=(a+b)+c.$$

2-qásiyet. Noldi qosıw sandı ózgertpeydi:

$$a+0=a.$$

3-qásiyet. Qarama-qarsı sanlardıń qosındısı nolge teń:

$$a+(-a)=0.$$

4-qásiyet. Racional sanlardı kóbeytiw orın almastırıw hám gruppalaw qásiyetlerine iye, yaǵnıy

$$a\cdot b=b\cdot a; \qquad a\cdot(b\cdot c)=(a\cdot b)\cdot c.$$

5-qásiyet. 1 ge kóbeytiw racional sandı ózgertpeydi:

$$a\cdot 1=1\cdot a=a.$$

6-qásiyet. Racional san menen noldiń kóbeymesi 0 ge teń:

$$a\cdot 0 = 0\cdot a = 0.$$

7-qásiyet. Óz ara keri racional sanlar kóbeymesi 1 ge teń:

$$a\cdot\frac{1}{a}=1, \text{ bunda } a\neq 0.$$

8-qásiyet. Racional sanlardı kóbeytiw qosıwǵa salıstırmalı bólistiriw qásiyetine iye, yaǵnıy qálegen a, b, c racional sanları ushın

$$(a+b)\cdot c = a\cdot c + b\cdot c$$

teńligi orınlı.

9-qásiyet. Kóbeyme kóbeytiwshilerden hesh bolmaǵanda birewi nolge teń bolǵanda ǵana nolge teń: eger $a\cdot b=0$ bolsa, onda $a=0$ yaki $b=0$ ($a=0$ hám $b=0$ bolıwı múmkin).

940. 1) Qanday sanlar racional sanlar delinedi?

?

2) Racional sanlardıń qosındısı, ayırması, kóbeymesi hám tiyindisi qanday san boladı? Mısallar keltiriń.

3) Racional sanlardı qosıw, kóbeytiw qásiyetlerin aytıń hám mısallar menen túsindirin.

4) Eki racional sannıń kóbeymesi qashan nolge teń boladı?

5) Kóbeytiwdiń qosıwǵa qarata bólistiriw qásiyetin jazıń.

941. Sanlardı $\frac{k}{n}$ kórinisinde jazıń, bunda k — pútin san, n — natural san: 5; 1; 0; –1; –2,19; 3,21; $-\frac{2}{7}$; $\frac{1}{-3}$; $2\frac{4}{9}$.

942. Ámellerdi orınlań hám nátiyjeni $\frac{k}{n}$ kórinisinde jazıń (k — pútin san, n — natural san):

1) $-\frac{5}{7}+\frac{8}{21}$;

2) $-\frac{1}{2}-\frac{1}{3}-\frac{1}{6}$;

3) $\frac{3}{9}\cdot\left(-\frac{3}{4}\right)$;

4) $2\frac{9}{13}+\left(-3\frac{4}{13}\right)$

5) $\frac{2}{3}-\frac{1}{5}+\frac{4}{15}$;

6) $-2\frac{2}{3}\cdot\left(-1\frac{1}{8}\right)$;

7) $-\frac{1}{2}-\frac{1}{3}-\frac{1}{6}$;

8) $-\frac{2}{9}-\left(-\frac{1}{3}\right)$;

9) $\frac{2}{3}:\left(-\frac{5}{9}\right)$.

943. Esaplań:

1) $\frac{1}{2}\cdot\frac{2}{3}\cdot\frac{3}{4}-\frac{2}{3}\cdot\frac{3}{4}\cdot\frac{4}{5}-\frac{3}{4}\cdot\frac{4}{5}\cdot\frac{5}{6}$;

2) $(2{,}6:(-13)+1{,}2):(-0{,}1)$;

3) $\frac{7}{8}:\left(-2\frac{1}{4}\right):\frac{5}{6}:\left(-2\frac{1}{2}\right):\left(-\frac{6}{25}\right)$;

4) $\left(-4\frac{3}{7}\right)\cdot 1\frac{4}{31}+\left(-6\frac{2}{3}\right):3\frac{1}{3}$.

944. Kvadrattıń keteklerdegi barlıq sanlar qosındısı –10 ǵa teń. Bos ketekke qaysı sandı qoyıw kerek (104-súwret)?

104

$-2\frac{1}{7}$	$-5\frac{4}{7}$
$-\frac{3}{7}$	

$-1\frac{4}{5}$	$-5\frac{3}{5}$
	$-2\frac{4}{7}$

$-\frac{5}{9}$	
$-2\frac{7}{9}$	$-1\frac{2}{9}$

	$-6\frac{8}{11}$
$-\frac{2}{11}$	$-2\frac{5}{11}$

945. 1) $a=-27{,}3$, $b=-12{,}5$; 2) $a=-54{,}8$, $b=65{,}9$ mánislerinde $a+b=b+a$ teńliginiń durıslıǵın tekseriń.

946. Qolaylı usıl menen esaplań:

1) $4{,}4 + (-2{,}3) + 2{,}5 + (-1{,}7)$;

2) $\frac{4}{13} + \frac{3}{13} + \frac{5}{13} - \frac{4}{13} - \frac{8}{13}$;

3) $0{,}4 + (-4{,}1) + (-3{,}4) + (-5{,}9)$;

4) $-3\frac{2}{3} + \left(-2\frac{5}{6}\right) + 3\frac{3}{4} + \left(-3\frac{3}{8}\right)$.

947. Kóbeymeni tabıń. Nátiyjeniń durıslıǵın orın almastırıw qásiyeti járdeminde tekseriń:

1) $-15 \cdot (-4)$; 2) $-25 \cdot (-9)$; 3) $-94 \cdot 2$; 4) $-100 \cdot 6$.

948. Gruppalaw nızamınan paydalanıp esaplań:

1) $-25 \cdot 28 \cdot (-4)$;

2) $-3\frac{1}{7} \cdot 1\frac{3}{11} \cdot \frac{1}{4}$;

3) $18 \cdot (-25) \cdot 5 \cdot (-4)$;

4) $-\frac{7}{8} \cdot 6\frac{3}{7} \cdot \left(-\frac{8}{7}\right)$;

5) $-75 \cdot (-9) \cdot 4$;

6) $-\frac{7}{11} \cdot (-8) \cdot \left(-1\frac{4}{7}\right)$.

949. Ulıwma kóbeytiwshini qawsırmadan sırtqa shıǵarıp esaplań:

1) $7{,}6 \cdot 6{,}9 - 7{,}6 \cdot (-3{,}1)$;

2) $-\frac{3}{7} \cdot \frac{5}{8} + \left(-\frac{4}{7}\right) \cdot \frac{5}{8}$;

3) $6{,}2 \cdot 8{,}4 - 8{,}4 \cdot (-3{,}8)$;

4) $4 \quad -\frac{5}{9} \cdot \frac{3}{4} - \frac{1}{4} \cdot \left(-\frac{5}{9}\right)$.

950. Kóbeytiwdiń qosıwǵa qarata bólistiriw qásiyeti $(a+b) \cdot c = a \cdot c + b \cdot c$ nı sózler menen aytıń.

1) $a = 0{,}3$, $b = -0{,}2$, $c = -1{,}2$; 2) $a = -\frac{4}{11}$, $b = -\frac{5}{11}$, $c = -1\frac{2}{9}$ bolǵanda qásiyettiń durıslıǵın tekserip kóriń.

951. Keste boyınsha ońǵa háreketlengende sanlar qosıladı, al tómenge háreketlengende bolsa sanlar alınadı. Joqarıdaǵı shep múyeshten aqırǵı qatardıń oń múyeshine alıp barıwshı sonday joldı tabıń, nátiyjede kesteniń tómengi oń ushında sheńberge jazılǵan juwap shıqsın (105-súwret).

105

$3\frac{8}{9}$	$2\frac{7}{9}$	$5\frac{2}{9}$
$\frac{4}{9}$	$5\frac{3}{9}$	$1\frac{4}{9}$
$2\frac{5}{9}$	$6\frac{1}{9}$	$\frac{2}{9}$

a) 10

$5\frac{1}{6}$	$8\frac{2}{6}$	$2\frac{1}{6}$
$4\frac{2}{6}$	$7\frac{5}{6}$	$3\frac{2}{6}$
$\frac{5}{6}$	$2\frac{4}{6}$	$4\frac{1}{6}$

b) $7\frac{5}{6}$

$4\frac{6}{7}$	$1\frac{3}{7}$	$5\frac{4}{7}$
$2\frac{1}{7}$	$\frac{5}{7}$	$3\frac{6}{7}$
$1\frac{5}{7}$	$3\frac{2}{7}$	$6\frac{1}{7}$

d) $8\frac{3}{7}$

952. Qosındını esaplań: $1+2-3-4+5+6-7-8+...+301$.

953. San kósherinde -4 ten 2,3 birlik aralıqta jaylasqan sanlardı tabıń.

A) $-6,3$; B) $-6,3$ hám $-1,7$; D) $-6,3$ hám $1,7$; E) $-1,7$.

954. Sanlardı $\frac{k}{n}$ kórinisinde jazıń, bunda k — pútin san, n — natural san: 7; -11; 2,81; $-2,43$; $-1,01$; 21; $-\frac{2}{3}$; $\frac{3}{-4}$; $3\frac{5}{9}$.

955. Ámellerdi orınlań hám nátiyjeni $\frac{k}{n}$ kórinisinde jazıń:

1) $-8+(-2)$; 3) $-1,8+(-2)$; 5) $-\frac{5}{42}+\frac{10}{21}$;

2) $-2\frac{2}{5}\cdot\left(-3\frac{1}{8}\right)$; 4) $0,4\cdot\left(-1\frac{4}{5}\right)$; 6) $-4,8:1\frac{1}{15}$.

Qolaylı usıl menen esaplań (**956–958**):

956. 1) $7\frac{13}{28}-\left(3\frac{9}{28}-5\frac{3}{13}\right)$; 3) $\left(5\frac{9}{10}-7\frac{4}{5}\right)-(-2,8)$;

2) $\left(6\frac{2}{7}-2\frac{1}{2}\right)-\left(-3\frac{5}{7}\right)$; 4) $16\frac{9}{10}-\left(3\frac{11}{24}-1\frac{1}{10}\right)$.

957. 1) $-\frac{1}{8}\cdot\left(8\cdot\left(-\frac{3}{11}\right)\right)$; 3) $-\frac{5}{9}\cdot\frac{4}{7}\cdot\left(-\frac{9}{5}\right)$; 5) $2\frac{1}{8}\cdot\left(-\frac{3}{17}\right)\cdot 16$;

2) $\frac{4}{5}\cdot 3\frac{1}{3}\cdot\left(-7\frac{1}{2}\right)$; 4) $\frac{4}{7}\cdot\left(-\frac{5}{6}\right)\cdot 21$; 6) $-8\frac{2}{3}\cdot 1\frac{2}{3}\cdot\frac{3}{5}$.

958. 1) $-15\cdot 37+14\cdot 37-19\cdot 37+17\cdot 37$;
2) $26\cdot 45-45\cdot 27+31\cdot 45-30\cdot 45$;
3) $-48\cdot 54:48+54\cdot 48:(-54)$;
4) $72\cdot 38:(-72)-38\cdot 72:(-38)$.

Ámellerdi orınlań (**959–961**):

959. 1) $\left(\frac{3}{5}-\frac{4}{5}-\frac{1}{3}\right):1\frac{1}{3}\cdot 5+0,9:1,8$; 2) $\left(0,25-4\frac{3}{4}\right):0,4-1\frac{2}{3}:\frac{5}{18}$.

960. 1) $(4,059-10,881):0,9-0,2$;
2) $(0,3\cdot 15,8-3,8\cdot 2,3):0,2-24$.

961. 1) $(-8,6\cdot 0,8-4,3)\cdot(-20)-4,5$;
2) $-5,08\cdot 12,5-5,6\cdot(-3,5)+15,8$.

113 Ápiwayı jaǵdaylarda natural sanlar dárejeleri, mánisleri racional san bolǵan kvadrat korenlerin esaplaw. Periodlıq bólshek haqqında túsinik

1. Sannıń dárejesin esaplaw.

Natural sannıń dárejesi túsinigi menen 5-klasta tanısqansız. Endi natural sanlarda bolǵanı sıyaqlı teris sannıń dárejesi túsinigin de kirgiziw múmkin.

Ájayıp!!!

$(-12)^2 + 33^2 = 1\,233$

$(-4)^2 = (-2)^4$

$(-1)^{2\,017} = -1$

$(-1)^{2\,018} = 1$

$2^5 \cdot 9^2 = 2\,592$

$0^{2017} = 0$

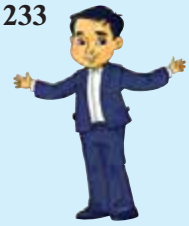

1-mısal. $(-2)^3 = (-2) \cdot (-2) \cdot (-2)$ kóbeymesin esaplań.

Sheshiliwi. $-2 = (-1) \cdot 2$;

$(-2) \cdot (-2) \cdot (-2) = (-1) \cdot 2 \cdot (-1) \cdot 2 \cdot (-1)\, 2 = (-1) \cdot (-1) \cdot (-1) \cdot 2^3 = -8.$

Demek, $(-2)^3 = -8 = -2^3$.

Ulıwma alǵanda, hárbiri n ge teń bolǵan k (k — natural san) kóbeytiwshiniń kóbeymesi n sanınıń ***k*-dárejesi** delinedi hám n^k sıyaqlı belgilenedi:

$$n^k = \underbrace{n \cdot n \cdot \ldots \cdot n}_{k \text{ da } n}.$$

2-mısal. $(-2)^4 = (-2) \cdot (-2) \cdot (-2) \cdot (-2)$ kóbeymesin esaplań.

Sheshiliwi. $(-2)^4 = \underbrace{(-2) \cdot (-2)}_{4} \cdot \underbrace{(-2) \cdot (-2)}_{4} = 4 \cdot 4 = 16 = 2^4.$

Bul eki mısaldan tómendegi ulıwma juwmaqqa kelemiz.

Teris sannıń jup dárejesi oń san, taq dárejesi teris san boladı:

$$(-n)^{2k} = n^{2k}, \quad (-n)^{2k+1} = -n^{2k+1},$$

bunda n hám k — natural sanlar.

2. Mánisleri racional san bolǵan kvadrat kórenlerdi esaplaw.

Dáslep tómendegi eki máseleni kórip shıǵamız.

1-másele. Kvadrattıń perimetri 60 sm ge teń. Usı kvadrattıń maydanın tabıń.

Sheshiliwi. Kvadrattıń tárepi $60 : 4 = 15$ (sm) ge teń. Sonıń ushın onıń maydanı $S = 15^2 = 225$ (sm^2) ke teń.

Juwabı: $S = 225$ sm^2.

2-másele. Tárepi a ǵa teń bolǵan kvadrattıń maydanı 100 sm² qa teń. Usı kvadrattıń tárepin tabıń.

Sheshiliwi. $S = a^2 = 100$ sm². Kvadrattıń tárepiniń uzınlıǵı — oń san. Kvadratı 100 ge teń bolǵan oń san bolsa 10 ǵa teń.

Juwabı: $a = 10$ sm.

Bul máselede oń sannıń kvadratı belgili bolǵanda, usı sannıń ózin tabıwımızǵa tuwrı keledi, yaǵnıy $S > 0$ sandı bilgen halda, $a > 0$ sandı tabamız, onda $S = a^2$ boladı. Tabılǵan a oń sanı tómendegishe belgilenedi: $a = \sqrt{S}$ hám «a sanı S den shıǵarılǵan *arifmetikalıq kvadrat korenge teń*» dep oqıladı. Arifmetikalıq kvadrat korenin tabıw ámeli **kvadrat korennen shıǵarıw** dep ataladı hám ol kvadratqa kóteriw ámeline keri ámel esaplanadı.

$\sqrt{\ }$ — *arifmetikalıq kvadrat koren belgisi* bolıp tabıladı.

Demek, $S = 100$ sm² bolǵan kvadrattıń tárepi

$$a = \sqrt{S} = \sqrt{100} = 10 \quad \text{(sm)}.$$

Arifmetikalıq kvadrat korendi tabıwdı *kvadrattıń maydanı boyınsha tárepin* tabıw, dep *geometriyalıq talqılaw* múmkin.

3-mısal. 1) $\sqrt{1{,}21} = 1{,}1$, sebebi $1{,}1^2 = 1{,}21$;

2) $\sqrt{\frac{25}{36}} = \frac{\sqrt{25}}{\sqrt{36}} = \frac{5}{6}$, sebebi $\left(\frac{5}{6}\right)^2 = \frac{25}{36}$;

3) $\sqrt{1\frac{9}{16}} = \sqrt{\frac{25}{16}} = \frac{\sqrt{25}}{\sqrt{16}} = \frac{5}{4} = 1\frac{1}{4}$, sebebi $\left(\frac{5}{4}\right)^2 = \frac{5^2}{4^2} = \frac{25}{16} = 1\frac{9}{16}$.

3. Periodlı bólshek haqqında túsinik.

Qálegen racional sandı «múyeshli bóliw» arqalı shekli yaki sheksiz periodlı onlıq bólshek kórinisinde ańlatıw múmkin.

4-mısal. 1) $\frac{29}{20}$; 2) $\frac{2}{3}$ ni onlıq bólshekke aylandırıń.

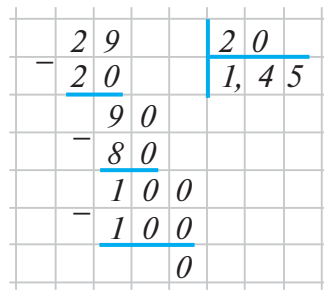

Sheshiliwi. 1) Eger qısqarmaytuǵın ápiwayı bólshektiń bólimin ápiwayı kóbeytiwshilerge ajıratqanda tek 2 hám 5 ápiwayı sanları qatnassa, bunday bólshekti shekli onlıq bólshek kórinisinde jazıw múmkin. $\frac{29}{20}$ bólshektiń bólimi 10 nıń dárejesi kórinisinde ańlatıladı, sebebi $\frac{29}{20} = \frac{29 \cdot 5}{20 \cdot 5} = \frac{145}{100} = 1{,}45$.

Demek, berilgen bólshekti «múyesh usılı»nda bólgende shekli onlıq bólshek payda boladı: $\frac{29}{20} = 1,45.$

2)

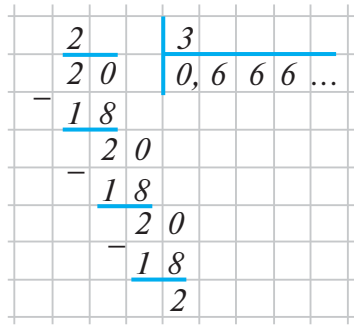

$\frac{2}{3}$ bólshektiń bólimi 3 ti bir natural sanǵa kóbeytip, 10 nıń dárejesin payda etip bolmaydı. «Múyesh usılı»nda bólgende birdey qaldıq (2) tiyindide birdey cifr (6) payda bola beredi.

Demek, ápiwayı bólshekti onlıq bólshekke aylandırıwda bóliw procesi toqtamaydı, yaǵnıy sheksiz dawam etedi. Bóliwde 0,666... sanın payda ettik, yaǵnıy $\frac{2}{3} = 0,666...$. Kóp noqatlar bóliwdiń tawsılmaytuǵının, 6 cifrınıń sheksiz kóp márte *periodlı* túrde tákirarlanıwın ańlatadı.

0,666... sanın sheksiz periodlı onlıq bólshek yaki qısqasha *periodlı bólshek* delinedi, onı **0,(6)** sıyaqlı jazıw qabıl etilgen.

Oqılıwı: «nol pútin periodta altı» yaki «nol pútin altı periodta».

Útirden keyingi bir yaki *birneshe* cifrı úzliksiz izbe-iz tákirarlanatuǵın sheksiz onlıq bólshek **haqıyqıy periodlı onlıq bólshek** dep ataladı. *Tákirarlanatuǵın cifrlar* toplamı **bólshektiń periodı** dep ataladı hám qawsırmaǵa alıp jazıladı.

Máselen, 0,777... = **0**,(**7**); 2,171717... = **2**,(**17**);
5,841841841... = **5**,(**841**) sanları periodlıq onlıq bólshek.

Bul bólsheklerden birinshisiniń periodı 7, ekinshisiniki 17, úshinshisiniki bolsa 841 esaplanadı.

Qálegen sheksiz periodlı onlıq bólshekti ápiwayı bólshekke aylandırıw múmkin.

Haqıyqıy periodlı onlıq bólshekti ápiwayı bólshekke aylandırıw ushın onıń periodındaǵı sandı ápiwayı bólshektiń alımı dep, periodında neshe cifr bolsa, sonsha 9 dan ibarat sandı ápiwayı bólshektiń bólimi dep alıw jetkilikli.

Mısalı, $6(124) = 6\frac{124}{999}$.

962. 1) Sannıń dárejesi degen ne? Mısallar menen túsindiriń.
2) Arifmetiklıq kvadrat koren degende neni túsinesiz?
3) Qanday onlıq bólshekler haqıyqıy periodlı onlıq bólshek delinedi? Period degen ne?
4) Haqıyqıy periodlı onlıq bólshek ápiwayı bólshekke qalay aylandırıladı?

963. Dárejeniń belgisin anıqlań hám esaplań:
1) $(-1)^{10}$; | 2) $(-1)^{7}$; | 3) $(-3)^{8}$; | 4) $(-2)^{7}$; | 5) $(-1)^{2017}$.

964. Esaplań: 1) $3 \cdot (-2)^4 + 5 \cdot (-3)^3$; | 2) $(-1)^5 \cdot (-2)^3 - (-4)^3 \cdot 2$.

965. Esaplań: 1) $(-1)^{13} - (-1)^{15} + (-1)^{17}$; | 2) $(-2)^3 - (-3)^3 + (-3)^2$.

966. $x = -5;\ -9{,}3;\ -0{,}8;\ -8;\ -1\frac{1}{3};\ -2\frac{2}{7}$ bolsa, x^2 mánisin tabıń.

967. $y = -4;\ -2;\ 0{,}1;\ -1{,}1;\ 0{,}7;\ -1\frac{1}{7};\ 1\frac{1}{7}$ bolsa, y^3 mánisin tabıń.

968. Maydanı tómendegishe bolǵan kvadratlardıń tárepin tabıń:
1) 36 sm²; 3) 121 sm²; 4) 196 sm²; 5) 0,16 dm²; 6) 1,96 sm².

969. Periodlı onlıq bólshek kórinisinde ańlatıń: $\frac{5}{9};\ \frac{7}{9};\ \frac{8}{9}$.

970. Tómendegi periodlı onlıq bólshekti qısqa kóriniste jazıń:
1) 5,222...; 2) 1,373737...; 3) 3,108108108... .

971. Sheksiz onlıq bólshek kórinisinde jazıń: 1,(3); 0,(28); 0,(001).

972. Esaplań, nátiyjeni periodlı bólshek kórinisinde jazıń:
1) $\frac{2}{3} + 1\frac{5}{9} + \left(-\frac{8}{9}\right)$; 2) $2\frac{7}{9} + \left(-1\frac{2}{3}\right) + \frac{5}{9}$; 3) $3\frac{2}{3} + \left(-1\frac{1}{9}\right) + \frac{7}{9}$.

973. Esaplań: 1) $(-8)^2 + (9)^2 - (-4)^3$; 2) $(-13)^2 - (-14)^2$.

974. Esaplań: 1) $(-1)^6 - (-1)^8 - (-1)^4$; 2) $(-1)^2 + (-1)^5 + (-1)^4$.

975. Maydanı: 1) 3,24 sm²; 2) 0,81 dm²; 3) 144 mm²; 4) 400 m² qa teń bolǵan kvadrattıń perimetrin tabıń.

976. Periodlı onlıq bólshek kórinisinde ańlatıń: $\frac{1}{9};\ \frac{4}{9};\ \frac{1}{3}$.

977. Periodlı onlıq bólshekti qısqa kóriniste jazıń:
1) 0,333...; 2) 2,565656...; 3) 1,020202... .

978. Sheksiz onlıq bólshek kórinisinde jazıń:
1,(07); 0,(12); 0,(23); 0,(17).

979. Esaplań, nátiyjeni periodlı onlıq bólshek kórinisinde jazıń:
1) $2\frac{4}{9} + \left(-1\frac{2}{3}\right)$; 2) $4\frac{5}{9} + \left(-3\frac{1}{3}\right)$; 3) $5\frac{1}{3} + \left(-1\frac{8}{9}\right)$.

Inglis tilin úyrenemiz!

racional sanlar — rational numbers
sannıń dárejesi — power of a number
kvadrat koren — square root
periodlı bólshek — repeating decimal

TEST 8 Ózińizdi sınap kóriń!

1. Kóbeytiwdi orınlań: $(-25) \cdot 3 \cdot 4$.

A) 75; B) 100; D) –100; E) –300.

2. Kóbeytiwdi orınlań: $125 \cdot (-5) \cdot 8$.

A) –5000; B) 5000; D) –625; E) 1000.

3. Ámellerdi orınlań: $(-8) \cdot 5 + (-3) \cdot 6 - (-28)$.

A) 30; B) –30; D) –584; E) 86.

4. Ámellerdi orınlań: $(-15) \cdot 4 + (-48) : (-3) - 150 : (-6)$.

A) – 44; B) 44; D) 69; E) –19.

5. Bóliwdi orınlań: $(-128) : (-4) : (-8) : 2$.

A) – 4; B) –128; D) 2; E) –2.

6. Esaplań: $(-3)^3 : (-3)^2 + (-2)^3 : (-1)^4 - (-1)^8 : (-1)^7$.

A) 10; B) – 10; D) – 11; E) 12.

7. Esaplań: $-72 \cdot 18 + 36 \cdot 16 + 36 \cdot (-4)$.

A) – 720; B) 864; D) – 864; E) –144.

8. Esaplań: $(54 \cdot (-25) + 44 \cdot 25) : 50$.

A) 150; B) –3; D) 5; E) –5.

9. Ámellerdi orınlań: $(-69 + 44) : (-5)$.

A) –3; B) –5; D) 5; E) 3.

10. Ámellerdi orınlań: $(-12) \cdot 5 + (-54) : 3 - (-84 : (-14)$.

A) –84; B) –78; D) 90; E) –24.

11. Esaplań: $(28 \cdot (-12) - 28 \cdot (-2) : 14$.

A) – 40; B) 280; D) –280; E) –20.

12. Esaplań: $72{,}09 : (-9) + (-3{,}2) \cdot 5$.

A) – 240; B) – 2,401; D) 0,6; E) – 0,6.

116–117 Qawsırmalardı ashıw qaǵıydası. Koefficient

1. Qawsırmalardı ashıw qaǵıydası. Kóbeytiwdiń qosıwǵa salıstırmalı bólistiriw nızamınıń oń sanlar ushın qollanılıwı menen tanıssız. Bul nızam qosılıwshılar sanına baylanıslı emes hám olar arasında teris san bolǵan jaǵdayda da orınlı boladı.

Kóbinese esaplawlardı orınlaw procesinde *qawsırmalardı ashıwǵa* yaki ulıwma kóbeytiwshini *qawsırmadan sırtqa shıǵarıwǵa* tuwrı keledi. Bunda tómendegi qaǵıydalarǵa ámel etiw talap etiledi.

1-qaǵıyda. Eger qawsırmanıń aldında «+» belgisi turǵan bolsa, ol jaǵdayda qawsırmalardı ashıwda qawsırma ishindegi qosılıwshılardıń belgilerin ózgertpey, qawsırma hám «+» belgisin taslap jiberiw múmkin:

$$a+(b-c)=a+b-c.$$

1-mısal. $+(-10+8-12)=-10+8-12=-14.$

2-qaǵıyda. Eger qawsırma ishindegi birinshi qosılıwshınıń belgisi jazılmaǵan bolsa, aldında «+» belgisi bar dep oylaymız:

$$a+(b+c)=a+b+c.$$

2-mısal. $-2{,}8+(2{,}8-7{,}63)=-2{,}8+2{,}8-7{,}63=-7{,}63.$

3-qaǵıyda. Eger qawsırmanıń aldında «–» belgisi turǵan bolsa, ol jaǵdayda qawsırma ishindegi qosılıwshılardıń belgisin qarama-qarsısına almastırıp, qawsırmanı ashıw kerek:

$$a-(b-c)=a-b+c; \qquad a-(-b+c)=a+b-c.$$

3-mısal. $-(-7+8-14)=7-8+14=13.$

4-qaǵıyda. Eger qosındını qawsırmalarǵa alıp, qawsırmanıń aldına «+» belgisi qoyılsa, ol jaǵdayda qawsırmaǵa alınǵan qosılıwshılardıń belgileri ózgerissiz qaldırıladı.

4-mısal. $-13+8-2=+(-13+8-2)=+(-7)=-7.$

5-qaǵıyda. Eger qosındını qawsırmalarǵa alıp, qawsırmanıń aldına «–» belgisi qoyılsa, ol jaǵdayda qawsırmaǵa alınǵan qosılıwshılardıń belgileri qarama-qarsısına ózgertiledi.

5-mısal. $11-18+16-23=-(-11+18-16+23)=-(-14)=14.$

2. Koefficient túsinigi.

Eger aǵlatpa san hám birneshe háriplerdiń kóbeymesinen ibarat bolsa, háriptiń aldında turǵan kóbeytiwshi **koefficient** dep ataladı.

6-mısal. $5 \cdot a \cdot \left(-\frac{4}{15}\right) \cdot b \cdot 7$ aǵlatpasın ápiwayılastırıń.

Sheshiliwi. *Aǵlatpanı ápiwayılastırıw* degende kórsetilgen ámellerdi orınlap, onı berilgenine qaraǵanda ıqshamıraq, qısqaraq yaki ápiwayıraq kóriniste jazıw túsiniledi.

Aǵlatpanı ıqshamıraq jazıwda kóbeytiwdiń bizge belgili qásiyetleri járdem beredi, yaǵnıy barlıq sanlı kóbeytiwshilerdi háripler aldına jazıwımız múmkin. Nátiyjede, tómendegilerge iye bolamız:

$$5 \cdot a \cdot \left(-\frac{4}{15}\right) \cdot b \cdot 7 = \left(5 \cdot \left(-\frac{4}{15}\right) \cdot 7\right) \cdot (a \cdot b) = -\frac{28}{3} \cdot a \cdot b.$$

Nátiyje berilgen aǵlatpaǵa salıstırǵanda ápiwayı kóriniske iye boldı.

Demek, $-\frac{28}{3} \cdot a \cdot b$ aǵlatpasında $-\frac{28}{3}$ sanı koefficient boladı.

Ádette, koefficient háripli kóbeytiwshiniń aldına jazıladı. Háripli kóbeytiwshi aldındaǵı $+1$ hám -1 koefficientler, sonday-aq, kóbeymede koefficient penen hárip hám de háripler arasına kóbeytiw ámeli belgisi (yaǵnıy «·» belgisi) jazılmaydı: a^2b, $-ab^3$.

Solay etip, *berilgen aǵlatpanı ápiwayılastırıw ushın san hám háripli kóbeytiwshiler óz aldına gruppalanıp, olardıń kóbeymesi tabıladı. Tabılǵan san kóbeytiwshi háripler aldına jazıladı.*

980. 1) «Qawsırmalardı ashıw» degende neni túsinesiz? Qawsırma aldında «+» yamasa «–» belgisi bolsa, qawsırmalar qalay ashıladı?

2) Qosındını qawsırmalarǵa alıp, qawsırma aldına «+» yamasa «–» belgisi qoyılsa, qawsırma ishindegi qosılıwshılardıń belgisi ózgere me?

3) Koefficient degenimiz ne? Mısallar menen túsindiriń.

4) Háripler arasına kóbeytiw belgisi («·») qoyıla ma?

5) Aǵlatpanı ápiwayılastırıw degende neni túsinesiz?

981.

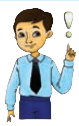

Dáslep qawsırmalardı ashıń, soń esaplań:

1) $-(83+51)+51$; | 2) $+(-23-510)+23$; | 3) $-(-31+40)+40$.

Ádette, qawsırma aldındaǵı «+» belgisi jazılmaydı, biraq qawsırmalardı ashqanda ol esapqa alınadı.

982. Qawsırmalardı ashıń:

1) $-2(a-3b+6)$;
2) $(a-5b)\cdot(-4)$;
3) $(3a-2b-5)\cdot 4$;
4) $-(-7x-y+1)$;
5) $5(3-2c+d)$;
6) $-0{,}5(4+2a-b)$.

983. Dáslep qawsırmalardı ashıń, soń esaplań:

1) $+(65+35-101)$;
2) $-(65+53-38)$;
3) $-(8\cdot 9+3\cdot 7-68)$;
4) $-(8\cdot 12-4\cdot 9-56)$.

984. Qawsırmanıń aldına: a) «+» belgisin; b) «–» belgisin qoyıp, birinshi eki qosılıwshını qawsırmaǵa alıp esaplań:

1) $65+94-45-23$;
2) $-97+83-42+120$;
3) $617+313-514-722$;
4) $-397+248-324+201$.

Úlgi: $-17+23-33+50=-(17-23)-33+50=23$.

985. Qawsırmalardı ashıń hám esaplań:

1) $(219+511)-(-89+219)$;
2) $(625+139)-(325+139)$;
3) $(218-425)-(18-435)$;
4) $-(29+109)-(378-78)$.

986. «?» belgileriniń ornına sáykes sanlardı jazıń (106- súwret):

106

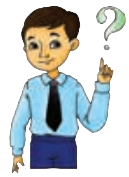

1) $10 \xrightarrow{\cdot ?} -50 \xrightarrow{-?} 20 \xrightarrow{+?} -20 \xrightarrow{:?} 5$

2) $? \xrightarrow{:(-3)} 7 \xrightarrow{\cdot(-5)} ? \xrightarrow{-(-10)} ? \xrightarrow{+(-20)} ?$

987. Qawsırmalardı ashıń hám aǵlatpanıń mánisin esaplań:

1) $(20-(-6))-(15-(-12))$;
2) $-29-(18-74)-(74-19)$;
3) $-(-65)-(-55-39)-(-34)$;
4) $-48-(-22)-(-34-(-3))$.

988. Qawsırmalardı ashıń hám aǵlatpanıń mánisin tabıń:

1) $(4{,}71-8{,}9)+(8{,}9-4{,}71)$;
2) $\left(6\frac{13}{18}-4{,}2\right)-\left(2\frac{7}{18}-1{,}2\right)$;
3) $(5{,}9+3{,}1)-(5{,}9-3{,}1)$;
4) $-8\frac{11}{13}-\left(\frac{2}{3}-\frac{11}{13}\right)$.

989. Qolaylı usıl menen esaplań:

1) $18\cdot 52-18\cdot 37-18\cdot 13$;
2) $42\cdot 31-38\cdot 42+21\cdot 16$;
3) $21\cdot 74+21\cdot 11-85\cdot 10$;
4) $-128\cdot 39+78\cdot 32+64\cdot 59$.

990. Teńlemeni sheshiń:

1) $8{,}5-(6{,}5-x)=3{,}8$;
2) $-2{,}3x+(2{,}8+9{,}3x)=9{,}8$;
3) $-(9{,}8-x)-10{,}5=-20{,}8$;
4) $-6{,}7x+(-3{,}5-3{,}3x)=6{,}5$.

991. Qolaylı usıl menen esaplań:

1) $25\cdot 69-25\cdot 37-25\cdot 12$;
2) $24\cdot 13-83\cdot 24+12\cdot 40$;
3) $12\cdot 47+12\cdot 13-30\cdot 14$;
4) $64\cdot 42-64\cdot 12-15\cdot 28$.

992.

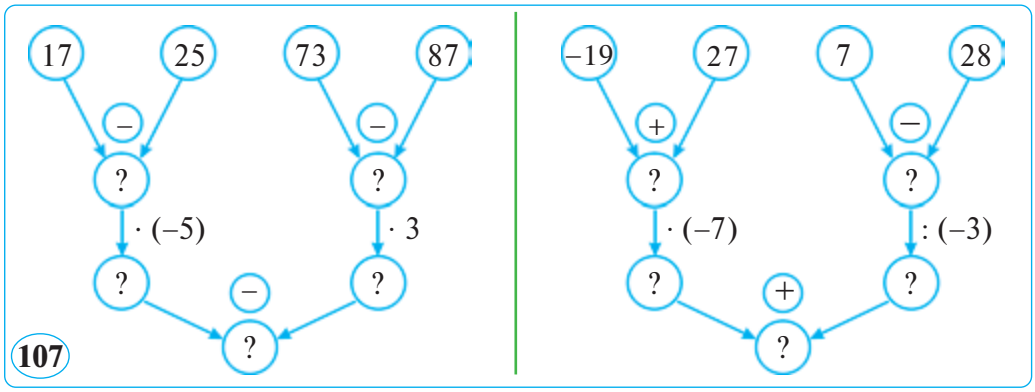

Dóńgeleklerdiń ishine sáykes sanlardı jazıń (107-súwret): Esaplawlarǵa sáykes keletuǵın sanlı ańlatpa dúziń.

993. (*Awızeki*). Tómendegi ańlatpalardıń koefficientin aytıń:

1) $-2{,}1a$; 3) $-9c$; 5) $-4\frac{1}{3}x$;

2) $5{,}5b$; 4) $-1{,}8d$; 6) $\frac{5}{8}q$.

994. Ańlatpanı ápiwayılastırıń hám onıń koefficientin tabıń:

1) $1{,}3x - 4{,}2x + 5{,}3x$; 3) $-9 \cdot (-b) + 4 \cdot (-c)$;

2) $-8 \cdot (-x) - 3 \cdot (-y)$; 4) $-x \cdot (-3{,}2) + y \cdot (-7)$.

995. Ańlatpanıń san mánisin tabıń:

a) $-0{,}4\,a$, bunda: 1) $a = -0{,}08$; 2) $-1{,}5$; 3) -4; 4) $0{,}05$;

b) $1{,}2\,b$, bunda: 1) $b = 1\frac{7}{12}$; 2) $-1\frac{1}{6}$; 3) $-1\frac{1}{3}$; 4) $-0{,}04$.

996. Poezddıń tezligi 60 km/saat. Onıń t saatta ótken aralığın tabıń. Ol $t = \frac{2}{3}$; 1,4; 3; 3,5; $6\frac{1}{6}$; 7,2 saatta qansha jol basıp ótedi?

997. Ańlatpanı ápiwayılastırıń hám koefficientiniń astın sızıń:

1) $0{,}8a \cdot 1{,}5$; 3) $-4{,}5 \cdot (-1{,}2x)$; 5) $-2y \cdot (-3{,}54)$;

2) $\frac{2}{3}a \cdot \left(-1\frac{2}{7}b\right) \cdot \left(-1\frac{3}{4}\right)$; 4) $-a \cdot (-b) \cdot (-c)$; 6) $\frac{14}{15}x \cdot \frac{3}{28}y$.

998.

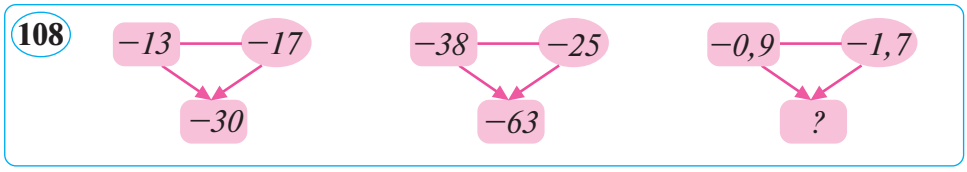

Sanlardıń jaylasıwındaǵı nızamlılıqtı anıqlap, túsirilip qaldırılǵan sandı (?) tabıń (108-súwret).

Dáslep qawsırmalardı ashıp, soń esaplań (**999–1002**):

999. 1) $+(84-208+25)$; 4) $-(59-69)-29$;
2) $+(86-98)+42$; 5) $-(284-49-244)$;
3) $-(45-69-21)$; 6) $+(-38-410)+38$.

1000. 1) $(119+141)-(-59+119)$; 3) $(228-215)-(28-315)$;
2) $(325+219)-(125+119)$; 4) $-(82+98)-(186-86)$.

1001. 1) $-95-(33-75)$; 3) $350+(47-340)$;
2) $-9{,}7+(-1{,}8+9{,}7)$; 4) $9{,}75-(8{,}05-1{,}3)$.

1002. 1) $4{,}95+(3{,}275-4{,}95)$; 2) $\left(3\frac{5}{7}+1\frac{2}{9}\right)-\left(2\frac{1}{7}+\frac{4}{9}\right)$.

1003. Ańlatpanı ápiwayılastırıń, koefficientin ajıratıp kórsetiń:
1) $-0{,}1a\cdot(-10b)$; 3) $-0{,}7c\cdot 0{,}4d$; 5) $-1{,}6xy\cdot(-0{,}5)$;
2) $1{,}2a\cdot(-b)\cdot 0{,}5c$; 4) $5cd\cdot(-0{,}2)$; 6) $0{,}18a\cdot(-10b)$.

1004. Ańlatpanıń san mánisin tabıń:

1) $-2{,}8a$, bunda $a=-1{,}5;\ 2{,}65;\ -5{,}5;\ -1\frac{1}{14}$;

2) $5{,}1b$, bunda $b=-10;\ -0{,}01;\ 1\frac{8}{17};\ -2\frac{2}{3}$.

118–119 Bir belgisizli pútin koefficientli sızıqlı teńlemelerdi sheshiw

1. Uqsas aǵzalar hám olardı jıynaw.

Mısal. $8a-6a-4a$ ańlatpasın ápiwayılastırıń.

Sheshiliwi. Bul ańlatpanı qosındı túrinde jazıp alıw múmkin:

$$8a-6a-4a=8a+(-6a)+(-4a),$$

demek, onıń aǵzaların qosılıwshılar desek boladı.

Bul mısaldaǵı $8a$, $-6a$, $-4a$ qosılıwshıları bir qıylı háripli kóbeytiwshige iye, olar bir-birinen tek koefficienti menen ǵana parıqlanadı. Bunday qosılıwshılar **uqsas aǵzalar** dep ataladı.

Bólistiriw nızamına muwapıq, ulıwma kóbeytiwshi a nı qawsırmadan sırtqa shıǵarıw múmkin:

$$8a-6a-4a=(8-6-4)a=-2a.$$

Juwabı: $-2a$.

Solay etip, berilgen $8a-6a-4a$ ańlatpası oǵan teń bolǵan ápiwayı kórinistegi ańlatpa menen almastırıldı.

Ańlatpanı oǵan teń bolǵan ápiwayı kórinistegi ańlatpa menen almastırıw ushın:

1-qádem. Uqsas aǵzalardıń koefficientleri qosıladı.

2-qádem. Nátiyje ulıwma háripli kóbeytiwshige kóbeytiledi.

Ańlatpanı bunday ápiwayılastırıw **uqsas aǵzalardı jıynaw** dep ataladı.

Kóbeytiwdiń $(a+b)\cdot c = ac+bc$ bólistiriw qásiyeti qálegen a, b hám c sanları ushın orınlı ekenin bilesiz.

$(a+b)\cdot c$ ańlatpasın $ac+bc$ yaki $c\cdot(a+b)$ ańlatpasın $ca+cb$ ańlatpası menen almastırıw da **qawsırmalardı ashıw** delinedi.

$ac+bc$ ańlatpasın $(a+b)\cdot c$ yaki $c\cdot(a+b)$ ańlatpası menen almastırıw ulıwma kóbeytiwshi c nı **qawsırmadan sırtqa shıǵarıw** dep ataladı.

2. Bir belgisizli pútin koefficientli sızıqlı teńlemelerdi sheshiw. Teńleme, teńlemeni sheshiw, teńlemeniń koreni túsinikleri menen Siz, áziz oqıwshı, 5-klastan tanıssız. Teńlemeni sheshiwge tiyisli mısallardı kórip shıǵamız.

Biz 6-klasta tek *sızıqlı teńlemelerdi*, yaǵnıy *belgisizdiń birinshi dárejesi qatnasqan* teńlemeler sheshiwdi úyrenemiz. Bunday teńlemeler belgili bir túrlendiriwlerden keyin $ax=b$ (bunda a hám b — qálegen sanlar, x bolsa belgisiz san) kórinisine keledi.

Teńleme dúziwge tiyisli bir máseleni kórip shıǵamız.

Másele. Úshmúyeshliktiń bir tárepi ekinshi tárepten 3 sm qısqa, úshinshi tárepten bolsa 2 sm uzın. Úshmúyeshliktiń perimetri 52 sm bolsa, onıń táreplerinıń uzınlıqların tabıń.

Sheshiliwi. Úshmúyeshliktiń bir tárepi x sm bolsın. Onda onıń ekinshi tárepi $(x+3)$ sm, úshinshi tárepi bolsa $(x-2)$ sm boladı. Másele shártine muwapıq:

$$x+(x+3)+(x-2)=52.$$

Bul ańlatpanı jıynap, $3x+1=52$ teńlemege kelemiz, bunda x — belgisiz san, yaǵnıy úshmúyeshliktiń birinshi tárepiniń uzınlıǵı.

Teńlemedegi $3x$, 1, 52 ańlatpaları **teńlemeniń aǵzaları** dep ataladı. Belgisiz x qatnaspaǵan aǵzalar 1 hám 52 — teńlemeniń **saltan aǵzaları** dep ataladı.

Bul teńleme bılay jazıladı:

1) $3x+1=52$ teńliginiń hár eki tárepine (-1) sanın qosamız:

$3x+1+(-1)=52+(-1)$, bunnan $3x=52-1$, sebebi $1+(-1)=0$. $3x=52-1$ teńligi $3x+1=52$ teńlemeniń shep tárepindegi $+1$

qosılıwshı qarama-qarsı belgi menen (–1 bolıp) teńlemeniń oń tárepine ótkenin bildiredi. Nátiyjede, $3x = 51$ teńlemesi payda boladı.

2) $3x = 51$ teńlemesiniń hár eki bólimin 3 ke bólemiz:

$$3x : 3 = 51 : 3, \text{ bunnan } x = 17 \text{ (sm)}.$$

Onda úshmúyeshliktiń tárepleri 17 sm, 20 sm, 15 sm boladı.

Tekseriw: $17 + 3 = 20$, $17 - 2 = 15$, $17 + 20 + 15 = 52$.

Juwabı: 17 sm, 20 sm, 15 sm.

Másele shártine sáykes keliwshi teńlemeni sheshiw procesinen sonday juwmaqqa kelemiz:

1-qásiyet. Teńlemedegi qálegen aǵzanı onıń belgisin qarama-qarsısına ózgertip, teńlemeniń bir tárepinen ekinshi tárepine ótkeriw múmkin.

2-qásiyet. Teńlemeniń barlıq aǵzaların nolge teń bolmaǵan bir sanǵa kóbeytiw yamasa bóliw múmkin.

Bul qásiyetler **teńlemeniń tiykarǵı qásiyeti** bolıp esaplanadı. Olardı qollanıw teńlemeniń korenin ózgertpeydi.

1-mısal. $5(-2x + 3) = 10 - 4x$ teńlemesin sheshiń.

Sheshiliwi. Bul teńlemeni *sheshiw basqıshları* tómendegishe:

1) qawsırmalardı ashamız: $-10x + 15 = 10 - 4x$;

2) belgisiz x sanı qatnasqan aǵzalardı teńliktiń shep tárepine, saltan aǵzaların teńliktiń oń tárepine 1-qásiyetke muwapıq ótkeremiz: $-10x + 4x = 10 - 15$;

3) uqsas aǵzalardı jıynaymız: $-6x = -5$;

4) 2-qásiyeti boyınsha bul teńlemeniń hár eki tárepindegi aǵzanı (-6) ǵa bólemiz:

$-6x : (-6) = -5 : (-6)$, bunnan $x = \frac{5}{6}$. Tekseriw:

1) $5 \cdot \left(-\cancel{2}^{1} \cdot \frac{5}{\cancel{6}_{3}} + 3\right) = -\frac{25}{3} + \cancel{15}^{3} = \frac{-25+45}{3} = \frac{20}{3}$ (shep tárepi);

2) $10 - \cancel{4}^{2} \cdot \frac{5}{\cancel{6}_{3}} = \cancel{10}^{3} - \frac{10}{3} = \frac{30-10}{3} = \frac{20}{3}$ (oń tárepi).

Demek, teńleme durıs sheshilgen. Juwabı: $\frac{5}{6}$.

2-mısal. Teńlemeni sheshiń: $3x + 2 = 4(x + 1) - x$.

Sheshiliwi. Qawsırmalardı ashamız hám uqsas aǵzalardı jıynaymız. Belgisiz x qatnasqan ózgeriwshi aǵzalardı teńlemeniń shep tárepine, saltan aǵzaların bolsa oń tárepine ótkeremiz hám tabamız:

$$3x + 2 = 4x + 4 - x; \quad 3x + 2 = 3x + 4; \quad 3x - 3x = 4 - 2; \quad 0 \cdot x = 2.$$

Noldi qálegen sanǵa kóbeytkende nol payda boladı. Sonıń ushın teńlik x tıń heshbir mánisinde orınlanbaydı. Bunday jaǵdayda berilgen teńleme *sheshimge iye emes*, yaǵnıy *koreni joq* dep ataladı.

Juwabı: teńlemeniń koreni joq (sheshimge iye emes).

3-mısal. Teńlemeni sheshiń: $3x + 2 = 5(x + 1) - 2x - 3$.

Sheshiliwi. Qawsırmalardı ashamız; belgisiz qatnasqan aǵzalardı teńliktiń shep tárepine, saltan aǵzalardı teńliktiń oń tárepine 1-qásiyetke muwapıq ótkeremiz hám uqsas aǵzalardı jıynaymız. Nátiyjede, tómendegini payda etemiz:

$$3x + 2 = 5x + 5 - 2x - 3;\ 3x + 2 = 3x + 2,\ 3x - 3x = 2 - 2,\ 0 \cdot x = 0.$$

Noldi qálegen sanǵa kóbeytkende nol payda boladı. Demek, teńlik x tıń barlıq mánislerinde orınlanadı. Bul x tıń qálegen mánisi berilgen teńlemeniń koreni ekenin, yaǵnıy teńleme *sheksiz kóp sheshimge iye* ekenin bildiredi.

Juwabı: teńleme sheksiz kóp sheshimge iye.

$0 \cdot x = 2$ hám $0 \cdot x = 0$ teńlemelerde x tıń aldındaǵı koefficient 0 bolıwı múmkin emesligin esletip ótemiz.

Quramalı (sızıqlı bolmaǵan) teńlemeni kórip shıǵamız.

4-mısal. Teńlemeni sheshiń: $(2x + 1)(5x - 3)(x + 3) = 0$.

Sheshiliwi. Úsh kóbeytiwshiniń kóbeymesi nolge teń, ol jaǵdayda kóbeytiwshilerden keminde birewi nolge teń boladı. Teńleme úsh sızıqlı teńlemege ajıraladı:

1) $2x + 1 = 0$, bunnan $2x = -1$, yaǵnıy $x = -1 : 2$, $x = -0{,}5$;

2) $5x - 3 = 0$, bunnan $5x = 3$, yaǵnıy $x = 3 : 5$; $x = 0{,}6$;

3) $x + 3 = 0$, bunnan $x = -3$.

Solay etip, berilgen teńleme úsh sheshimge iye.

Juwabı: $-0{,}5$; $0{,}6$; -3.

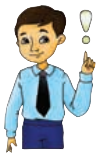

Teńleme matematikanıń áhmiyetli túsiniklerinen biri bolıp, onnan ámeliy hám ilimiy máselelerdi sheshiwde paydalanıladı. Teńlemeni sheshiw degende, teńlemeniń barlıq korenlerin tabıw yaki heshqanday korenge iye emesligin kórsetiw túsiniledi.

1005. 1) Uqsas aǵzalar dep nege aytıladı?

2) Uqsas aǵzalardı jıynaw neni ańlatadı?

3) Teńlemeni sheshiw degende neni túsinesiz?

4) $2(x - 3) = 6 - x$ teńlemesin túsindirip sheshiń. Sheshiw basqıshların aytıń.

1006. Qawsırmalardı ashıń hám uqsas aǵzalardı jıynań:

1) $-(-7a+5)-4{,}5a+2{,}8$;
2) $(2{,}4x-1)\cdot(-0{,}5)-0{,}5x$;
3) $(3b-2)\cdot(-5)+4$;
4) $-8(c-3)+9c$.

1007. Uqsas aǵzalardı jıynań:

1) $-8a-5a+7a+2a$;
2) $1{,}3n-4{,}3n-5{,}7n-2{,}9n$;
3) $21b-10b+9b-12b$;
4) $2\frac{1}{7}y+1\frac{4}{7}y-4\frac{5}{7}y-3\frac{5}{7}y$.

1008. Ańlatpanı ápiwayılastırıń, soń onıń san mánisin tabıń:

1) $7x-4y+5x-6y+9y$, bunda $x=1\frac{1}{12}$, $y=-1{,}8$;
2) $-8{,}7y+15-2{,}3y-7{,}5$, bunda $x=2\frac{3}{11}$; $1\frac{3}{22}$.

1009. Kóbeytiwdiń bólistiriw nızamın qollanıp, ańlatpanıń mánisin tabıń:

1) $17\cdot 679+17\cdot 321$;
2) $2\frac{1}{7}\cdot 3\frac{5}{9}+6\frac{6}{7}\cdot 3\frac{5}{9}$;
3) $9{,}76\cdot 3{,}41+6{,}59\cdot 9{,}76$;
4) $4\frac{7}{11}\cdot 3\frac{8}{13}-4\frac{7}{11}\cdot 2\frac{8}{13}$.

Teńlemeni sheshiń (**1010—1013**):

1010. 1) $5(x-1)+7=3(x+1)+1$;
2) $2(x+1)+3=3(x-1)+6$;
3) $3(3x+5)-4(3x-5)=0$;
4) $7(5-x)+2=5(6-x)+1$.

1011. 1) $4(x-3)-3(x+2)=-19$;
2) $2x+1+3(x-2)=14$;
3) $-5(7-x)-4(x-8)=3$;
4) $2(x-4)-5(x-6)=1$.

1012. 1) $-9\cdot(2x-7)+17\cdot(x-1)=0$;
2) $-7\cdot(2x-3)+5\cdot(3x-2)=0$;
3) $5(x+4)=9x+12$;
4) $8-5(4-3x)=18$.

1013. 1) $-8\cdot(3x-2)+5\cdot(5x-3)=0$;
2) $5x+6-(3x-4)=x-3-(2x-4)$;
3) $3x-7=2x+3$;
4) $21-9x=24-12x$.

1014. Eki izbe-iz kelgen natural sanlardıń qosındısı 821 ge teń. Usı sanlardı tabıń.

1015. Berilgen 1; 2; -1; 3; 0,5 sanlarınan qaysı biri usı teńlemeniń koreni boladı? $4(2x+3)=7(x+2)$?

1016. Tuwrımúyeshliktiń qońsılas táreplerinıń qosındısı 52 sm ge teń. Uzınlıǵı eninen 1,6 ese artıq. Usı tuwrımúyeshliktiń uzınlıǵın hám enin tabıń.

1017. Úsh shkafta barlıǵı bolıp 253 kitap bar. Birinshi shkafta ekinshisine qaraǵanda 11 ge artıq, úshinshisine qaraǵanda 6 ǵa kem kitap bar. Hárbir shkafta neshe kitaptan bar ekenligin tabıń.

1018. Dóńgeleklerge 1, 2, 3, 4, 5, 6, 7, 8, 9 cifrların sonday etip jazıń, nátiyjede durıs teńlik payda bolsın:

○○ · ○○ = ○○ · ○○○ = 5 568.

1019. Eki izbe-iz kelgen taq sanlardıń qosındısı 452 ge teń. Usı sanlardı tabıń.

1020. Úshmúyeshliktiń perimetri 80 sm. Onıń bir tárepi ekinshisinen 4 sm uzın, úshinshisinen 3 sm qısqa. Usı úshmúyeshliktiń tárepleriniń uzınlıqların tabıń.

1021. Tuwrımúyeshliktiń perimetri 56 sm ge teń. Uzınlıǵı eninen 1,8 ese uzın. Usı tuwrımúyeshliktiń tárepleriniń uzınlıqların hám maydanın tabıń.

Uqsas aǵzalardı jıynań (**1022–1023**):

1022. 1) $5a + 3a - 7a - 2a$; 3) $2{,}8x + 3{,}5x - 1{,}8x - 2{,}5x$;
2) $-4b + 5b - 6b + 3b$; 4) $19a - 12b - 7a + 24b$.

1023. 1) $19a - 12b - 7a + 24b$; 3) $7{,}5x - 9{,}4y - 3{,}5x + 4{,}4y$;
2) $3\frac{2}{11}x + 2\frac{3}{7}x - 1\frac{2}{11}x - 1\frac{3}{7}x$; 4) $\frac{6}{7}x - \frac{5}{13}y - \frac{2}{7}x - \frac{1}{13}y$.

1024. Dáslep ańlatpanı ápiwayılastırıń, soń onıń san mánisin tabıń:

$5a - 7b + 3a - 2b$, bunda $a = -1{,}75$; $b = 1\frac{1}{9}$.

Teńlemeni sheshiń (**1025–1027**):

1025. 1) $3(4 - x) + 1 = 2(3 - x) + 6$; 3) $2x - 19 = 8 - x$;
2) $(5 - 3x) - (7 - 2x) = -3 - 2x$; 4) $11 - 6x = 31 - 10x$.

1026. 1) $x + 2 = -x + 14$; 3) $45 - 2x = 3x + 5$; 5) $4x - 7 = 2x - 3$;
2) $2x - 3 = x + 1$; 4) $9x - 32 = 2 + 5x$; 6) $8x - 3 = x + 11$.

1027. 1) $4x + 3 = x - 9$; 3) $7x + 3 = 3x + 27$; 5) $42 - x = 2x + 9$;
2) $2x - 19 = 8 - x$; 4) $3x - 7 = 2x + 3$; 6) $20 + 3x = 4 - x$.

1028. Tómendegi -3; -2; 0; 1; 2 sanlarınan qaysı biri tómendegi teńlemeniń koreni boladı? Olardı ajıratıp jazıń.

1) $6x + 7 = 3x + 10$; 3) $2x + 7 = 6x - 1$; 5) $8x - 5 = 3x - 5$;
2) $5x + 7 = x - 1$; 4) $2x - 7 = 4x + 3$; 6) $5x + 3 = 6x + 1$.

1029. Qanday da bir natural san oylandı. Eger oǵan 5 qosılsa hám qosındı 3 ke bólinse, 0 shıǵadı. Qanday san oylanǵan?

1030. Eki sannıń ayırması 7 ge teń. Olardıń biri ekinshisinen 7 ese úlken. Usı sanlardı tabıń.

120–121 Ápiwayı jaǵdaylarda bir belgisizli bólshek koefficientli sızıqlı teńlemelerdi sheshiw

Bir belgisizge iye bolǵan bólshek koefficientli teńlemelerdi sheshiw pútin koefficientli teńlemelerdi sheshiwge uqsap ketedi.

Teńlemeler járdeminde kóplegen máseleler sheshiw múmkin. Bunıń ushın:

1) tabılıwı kerek bolǵan belgisizdi bir hárip penen belgilew;
2) másele shártinen paydalanıp, onıń mazmunın sáwlelendiretuǵın teńleme dúziw;
3) dúzilgen teńlemeni sheshiw;
4) máselede qoyılǵan sorawǵa juwap beriw;
5) juwaptıń máseleniń mazmunına sáykesligin tekseriw.

Demek, máseleni sheshiw oǵan sáykes teńlemeni dúziw hám onı sheshiwge alıp kelinedi. Biz bunday jaǵdayda másele shártleri «matematikalıq til»ge ótkerildi, máseleniń matematikalıq modeli dúzildi, dep aytamız.

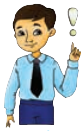

Máseleniń matematikalıq modeli máselede bayan etilgen mashqalalı jaǵdaydı matematika tiline kóshiriw, bulardı formula, teńleme hám teńsizlikler arqalı ańlatıw.

1-másele. Tuwrımúyeshliktiń perimetri 58 sm. Uzınlıǵı eninen 5 sm uzın. Onıń táreplerinin uzınlıǵın tabıń.

Sheshiliwi. Tuwrımúyeshliktiń enin x penen belgileymiz. Ol jaǵdayda onıń uzınlıǵı $x+5$ boladı. Tuwrımúyeshliktiń qońsılas táreplerinin qosındısı $58:2=29$ (sm) ge teń. Demek, másele shártine muwapıq, $x+(x+5)=29$. Mine, usı teńleme másele mazmunına sáykes teńleme boladı. Onı sheshiw ańsat:

$$2x+5=29;\quad 2x=29-5;\quad 2x=24;\quad x=12 \text{ (sm)}.$$

Ol jaǵdayda $x+5=12+5=17$ (sm).

Juwabı: tuwrımúyeshliktiń tárepleri 17 sm hám 12 sm.

Máseleler sheshiwdiń jáne bir usılı bar, onı «máselede aytılǵan ámeller tártibin hám ámellerdiń ózin de kerisine, qarama-qarsısına ózgertiw» usılı dep aytıw múmkin.

2-másele. Men bir san oyladım. Eger onı 2 ge kóbeytip, payda bolǵan kóbeymeni 8 ge bólip, tiyindige 20 nı qosıp, qosındıdan 15 ti alsam, 10 payda boladı. Men oylaǵan sandı tabıń.

Sheshiliwi. 1-usıl. Sanlar menen orınlanatuǵın ámellerdi sızılmada súwretleymiz. Ámellerdi keri tártipte qarama-qarsısına almastıramız (109-súwret).

109

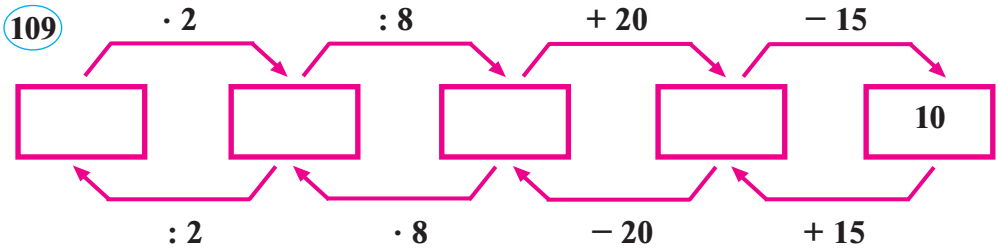

1) $10 + 15 = 25$; 2) $25 - 20 = 5$; 3) $5 \cdot 8 = 40$; 4) $40 : 2 = 20$.

Juwabı: 20.

2-usıl. Máseleniń shártin matematikalıq tilde jazıw.

Qaraqalpaq tilinde	Matematika tilinde
Oylanǵan san	x
Ol 2 ge kóbeytiledi	$2x$
Kóbeymeniń nátiyjesi 8 ge bólindi	$2x : 8$
Payda bolǵan tiyindige 20 qosıldı	$2x : 8 + 20$
Payda bolǵan qosındıdan 15 alındı hám ayırmada 10 payda boldı	$2x : 8 + 20 - 15 = 10$

Payda bolǵan teńlemeni sheshiw ózińizge usınıs etiledi.

Juwabı: men oylaǵan san 20 ǵa teń.

3-másele. Eger qanday da bir úsh tańbalı sannıń dáslep shep tárepine, soń oń tárepine 7 cifrı jazılsa, payda bolǵan tórt tańbalı sanlardan birinshisi ekinshisinen 3555 ge artıq boladı. Usı sandı tabıń.

Sheshiliwi. Úsh tańbalı san x bolsın. Eger úsh tańbalı sannıń shep tárepine 7 cifrı jazılsa, ol tórt tańbalı san boladı hám onı $7000 + x$ kórinisinde; onıń oń tárepine 7 cifrı jazılsa da tórt tańbalı san payda boladı, onı $10x + 7$ kórinisinde ańlatıw múmkin. Nátiyjede, tómendegi teńlemege iye bolamız:

$$7\,000 + x = 10x + 7 + 3\,555.$$

Bul teńlemeni sheship, tabamız:

$$7\,000 + x = 10x + 3\,562, \text{ bunnan } 7\,000 - 3\,562 = 10x - x,$$

$$3\,438 = 9x, \quad x = 3\,438 : 9, \quad x = 382.$$

Tekseriw: 7 382 hám 3 827 — sáykes túrde berilgen úsh tańbalı sannıń shep hám oń táreplerine 7 cifrın jazıwdan payda bolǵan sanlar. $7\,382 - 3\,827 = 3\,555$ — másele shártin qanaatlandıradı.

Juwabı: 382 — oylanǵan úsh tańbalı san.

Teńlemeni sheshiń (**1031–1033**):

1031. 1) $0{,}25x + 0{,}4x = 7 - 0{,}35x$; 2) $4(2{,}5 - x) - 4{,}5 = 12{,}5$; 3) $0{,}3x - 0{,}8x + 5 = x - 4$; 4) $2{,}5x + 9{,}5 = 3 - x$.

1032. 1) $2{,}5(4 - 2x) - 5(1 - 3x) = 5$; 2) $\frac{2}{3}(3x - 1) - \frac{1}{9}\left(9x - 2\frac{1}{4}\right) = \frac{1}{4}$; 3) $-(x - 5) - 1{,}2(5 - 4x) = 2{,}8$; 4) $-1\frac{1}{3}(x - 3) - \frac{2}{3}(x + 1{,}5) = 5$.

1033. 1) $0{,}9 \cdot (-4x) \cdot (-0{,}5) = -6{,}3$; 2) $-0{,}24 \cdot (-0{,}5y) \cdot (-10) = -1{,}2$; 3) $-2{,}4 : 2{,}3 = x : 6{,}9$; 4) $y : (-3{,}5) = 4 : 1{,}4$.

1034. Teńlemeni sheshiń:

1) $\frac{5x-7}{x+4} = 3$; 2) $\frac{x+1}{x+2} = \frac{1}{2}$; 3) $\frac{2x+3}{5-x} = \frac{3}{5}$; 4) $\frac{-3x+4}{4x-1} = \frac{7}{-5}$.

Úlgi: $\frac{x+7}{4-x} = \frac{2}{9}$ teńlemesin sheshiń.

Sheshiliwi. Bul teńlemeni proporciya, yaǵnıy eki qatnastıń teńligi dep qaraw múmkin: $(x+7) : (4-x) = 2 : 9$. Proporciyanıń tiykarǵı qásiyetine muwapıq: $9(x+7) = 2(4-x)$, bunnan, qawsırmalardı ashıp $9x + 63 = 8 - 2x$ teńlemege kelemiz. Onı sheshemiz:

$$9x + 2x = 8 - 63; \quad 11x = -55; \quad x = -55 : 11; \quad x = -5.$$

Tekseriw: $\frac{-5+7}{4-(-5)} = \frac{2}{4+5} = \frac{2}{9}$ (teńlemeniń shep tárepi), demek, $\frac{2}{9} = \frac{2}{9}$. Juwabı: $x = -5$.

Máselelerdi túrli usıllar menen (túsindirip, teńleme dúzip, sorawlar berip) sheshiń (**1035–1036**):

1035. Ayzada bir san oyladı. Onı 5 ke kóbeytip, 4 ke bóldi. Nátiyjeden 10 dı aldı. Payda bolǵan sannıń 30% in 3 ke bólgen edi, 8 payda boldı. Ayzadanıń oylaǵan sanın tabıń.

1036. Úsh shkafta barlıǵı bolıp 328 kitap bar. Birinshi shkafta ekinshisine qaraǵanda 17 ge kem, biraq úshinshisine qaraǵanda 10 ǵa kóp kitap bar. Hárbir shkafta neshe kitaptan bar?

Máseleni hám teńleme dúzip, hám keri usıldan paydalanıp sheshiń (**1037–1039**):

1037. Eger belgisiz natural sandı 3 ke kóbeytpesten 5 alınsa hám ayırma 8 ge bólinse, soń shıqqan tiyindige 23 qosılsa hám de qosındı 2 ge kóbeytilse, 56 payda boladı. Belgisiz sandı tabıń.

1038. Men bir san oyladım. Eger onnan 42 ni alıp, ayırmanı 12 ge kóbeytsem, 1 080 payda boldı. Men oylaǵan sandı tabıń.

1039. Úshmúyeshliktiń perimetri 62 sm. Onıń bir tárepi ekinshisinen 5 sm uzın, úshinshisinen 4 sm qısqa. Usı úshmúyeshliktiń tárepleriniń uzınlıqların tabıń.

1040. (*Al-Xorezmiy máselesi.*) Sannan onıń úshten biri hám tórtten biri alınsa, 8 qaladı. Sannıń ózin tabıń.

1041. 1) $2{,}5x - 8 = 12 - 2{,}5x$;
2) $16{,}4x - 4{,}8 = 6{,}4x + 5{,}2$;
3) $3{,}7x - 1{,}8 = 5{,}2 - 3{,}3x$;
4) $-8{,}4 - 7{,}5x = 12{,}5x + 11{,}6$.

1042. Eger belgisiz natural sandı 3 ke bóliwden shıqqan tiyindige 5 qosılsa, soń qosındı 4 ke kóbeytilse, payda bolǵan kóbeymeden 29 alınsa hám ayırma 5 ke bólinse, 3 payda boladı. Belgisiz sandı tabıń.

1043. Belgisiz san 8 ge bólinip, tiyindige 450 qosılǵanda qosındıda 500 shıqtı. Belgisiz sandı tabıń.

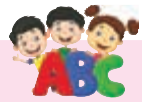

1044. Qanday da bir natural san oylandı. Ol san 4 ke bólinse hám tiyindige 6 qosılsa, 24 payda boladı. Qanday san oylanǵan?

Inglis tilin úyrenemiz!

teńleme — equation
teńleme koreni — root of equation
uqsas aǵzalar — similar terms
sızıqlı teńleme — linear equation

TEST 9 Ózińizdi sınap kóriń!

1. Teńlemeni sheshiń: $3(x+1) = 5(x+1) + 4$.

A) 2; B) -3; D) 1; E) -1.

2. Teńlemeni sheshiń: $-2x + 3 = 3x + 8$.

A) 1; B) -1; D) 0; E) 2.

3. Eki sannıń qosındısı 140 qa teń. Birinshi sannıń 8% i ekinshi sannıń 6% ine teń. Usı sanlardı tabıń.

A) 60; 80; B) 75; 65; D) 50; 90; E) 70; 70.

4. Eki sannıń qosındısı 140 qa, olardıń ayırması bolsa 60 qa teń. Usı sanlardı tabıń.

A) 70; 70; B) 110; 30; D) 100; 40; E) 80; 60.

5. Úsh izbe-iz kelgen pútin sanlardıń qosındısı -3 ke teń. Usı sanlardı tabıń.

A) -3, 0, 3; B) -2, -1, 0; D) -1, 1, 2; E) 10, -1, 2.

Tariyxıy maǵlıwmatlar

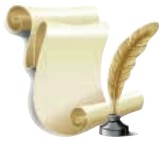

$ax + b = 0$ túrindegi teńleme **sızıqlı teńleme** dep ataladı. Sızıqlı teńlemeler hám Siz sońınan úyrenetuǵın kvadrat teńlemeler, olardıń sheshiliw usılları jerlesimiz, ullı matematik alım **Muhammed ibn Musa al-Xorezmiydiń «Al-jabr val-muqobala hisobi haqida qisqacha kitob»** miynetinde aytılǵan. Bul miyneti menen Al-Xorezmiy algebra pánine tiykar salǵan. Bul miyneti latın tiline, Evropa tillerine awdarma islengen hám birneshe ret basıp shıǵarılǵan, onnan ásirler dawamında Shıǵıs, Batıs universitetlerinde sabaqlıq retinde paydalanılǵan. «Algebra» atamasınıń ózi usı miynetiniń atamasındaǵı «al-jabr» sóziniń latın tiline awdarmasında «algebra» sıyaqlı jazılıwınan kelip shıqqan.

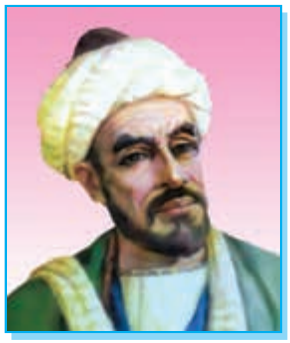

Muhammad ibn Muso al-Xorazmiy
(780–850)

XIV ásirden baslap pútkil dúnyada Al-Xorezmiy tiykar salǵan pán **algebra** dep atala baslanǵan.

Al-Xorezmiy ámeliyat máselelerin sheshiwde matematikanıń ayrıqsha áhmiyetliligi haqqında tómendegilerdi jazadı:

«... men arifmetikanıń ápiwayı hám quramalı máselelerin óz ishine alıwshı «Al-jabr val-muqobala hisobi haqida qisqacha kitob»ın usındım, sebebi miyras bólistiriwde, wásiyatnama dúziwde, tovar bólistiriwde hám ádillik islerinde, sawdada hám hárqıylı kelisimlerde, sonday-aq, jer ólshewde, salmalar ótkeriwde, injenerlikte hám basqa soǵan uqsas túrli islerde adamlar ushın bul zárúr».

Al-jabr «***tolıqtırıw, tiklew***» degen mániske iye. «Al-jabr» teńlemede alınıp atırǵan («minus» belgili) aǵza bolsa, onı teńlemeniń bir tárepinen ekinshi tárepine oń belgisi menen ótkeriw múmkinligin bildiredi.

Val-muqobala — «***tuwrıǵa qoyıw***» degeni. Onıń járdeminde uqsas aǵzalar jıynaladı, teńlemeniń eki tárepindegi teń aǵzalar taslap jiberiledi.

IX bap. Maǵlıwmatlar

124–125 Kesteler

Keste maǵlıwmatlardı beriwdiń eń qolaylı hám keń tarqalǵan túrlerinen biri esaplanadı. Ádette, keste qatarlar hám baǵanalardan quralǵan bolıp, olar kesisetuǵın ketekke tiyisli maǵlıwmat jazıladı.

Mısalı, tómendegi kestede báhár máwsiminde mektep háwlisinde 6-klass oqıwshıları tárepinen egilgen miyweli terekler sanı haqqında maǵlıwmatlar berilgen.

Tártip nomeri	Ay / Klass	Mart	Aprel	May	Jámi
1	6- «A»	5	3	—	8
2	6- «B»	4	4	2	10
Miywe terekleri sanı		9	7	2	18

Basqa mısallar sıpatında klass jurnalı, oqıwshı kúndeligi, mektep basshılarınıń puqaralardı qabıl etiw waqtı kestesi hám sanlardı kóbeytiw kestesin keltiriw múmkin.

1045. 1) Kesteler haqqında nelerdi bilesiz?
2) Sabaqlıq, gazeta hám jurnallarda qanday kestelerdi kórgensiz?
3) Kompyuterde-she? Bul kesteler qanday maǵlıwmatlardı ańlatadı?

1046. Tashkent qalasınıń Arqa vokzalınan hár kúni júretuǵın poezdlarǵa tiyisli maǵlıwmatlar kestede berilgen:

Reys	Mánzil	Tashkent qalasınan ketiw waqtı	Mánzilge jetip barıw waqtı	Aralıq, km
092F	ANDIJAN	06.40	12.40	423
760Z	QARSHI	07.00	10.20	500
760Z	SAMARQAND	07.00	09.08	343
762F	BUXARA	08.00	11.47	562

Tómendegi sorawlarǵa juwap beriń:

1) Poezdlardan qaysı biri mánzilge jetip barıw ushın eń kóp waqıt sarplaydı? Qaysı biri az waqıt sarplaydı?

2) Jolawshı Samarqandqa jetip keliwi ushın qansha waqıt sarplaydı?

3) Ne ushın Samarqand hám Qarshı qalalarına barıwshı poezdlardıń reysi (cifrı) birdey?

1047. Kestede rayondaǵı talantlı oqıwshılardıń itibarına ılayıq jumısları haqqında maǵlıwmatlar berilgen:

T.n.	Jumıs túri	Sentyabr	Oktyabr	Noyabr	Dekabr	Jámi
1	Qosıq	22	30	15	28	95
2	Gúrriń	14	17	20	19	70
3	Gazeta maqalası	25	32	21	18	96
4	Ilimiy joybar	9	7	12	16	44
5	Texnikalıq model	15	11	23	14	63
	Jámi	**85**	**97**	**91**	**95**	**368**

Sorawlarǵa juwap beriń:

1) Noyabr ayında neshe ilimiy joybar jaratılǵan?
2) 4 ay ishinde neshe gúrriń jazılǵan?
3) Sentyabr ayında jámi bolıp neshe jumıs islengen?
4) Dekabr ayında qanday jumıslar eń kóp islengen? 4 ayda-she?
5) Qaysı ayda eń kóp jumıs islengen? Eń azı-ne?
6) Boyalǵan san qaysı sanlardıń qosındısı boladı?

1048. Klaslar arasında futbol jarısınıń kestesin úyrenip shıǵıń.

T.n.	Klass	1	2	3	Jeńis	Teń-lik	Jeńi-liw	Och-ko	Top-lar	Orın
1	6- «A»		3 : 3	1 : 2	–	1	1	1	4 : 5	3
2	6- «B»	3 : 3		5 : 5	–	2	–	2	8 : 8	2
3	6- «D»	2 : 1	5 : 5		1	1	–	4	7 : 6	1

Sorawlarǵa juwap beriń:
1) Qaysı komanda eń kóp jeńiske erisken?
2) Qaysı komanda eń az jeńiske erisken?
3) Qaysı komanda eń kóp teń nátiyje kórsetken?
4) Qaysı komanda eń az teń nátiyje kórsetken?
5) Qaysı komanda eń kóp gol urǵan?
6) Qaysı komanda eń az gol urǵan?

1049. Ámeliy tapsırma. Kúndeligińizden paydalanıp, aqırǵı tórt háptenıń hárbirinde qansha hám qanday bahalar alǵanıńızdı úyrenip shıǵıń. Nátiyjelerdi tómendegi keste kórinisinde ańlatıń:

Bahalar	1- hápte	2- hápte	3- hápte	4- hápte	Jámi
5					
4					
3					
2					
Jámi					

Sorawlarǵa juwap beriń:
1) Qaysı háptede eń kóp baha alǵansız?
2) Qaysı háptede eń az baha alǵansız?
3) Qaysı háptede eń kóp «5» bahasın alǵansız? Eń azıne?
4) Tórt hápte ishinde qaysı bahadan kóbirek alǵansız?
5) Aqırǵı tórt hápte ishinde qaysı bahanı kemirek alǵansız?

1050. Ámeliy tapsırma. Klaslaslarıńızdıń qaysı ayda tuwılǵanın anıqlań. Nátiyjelerdi keste kórinisinde ańlatıń.

1051. Klaslar arasında futbol jarısınıń kestesin úyrenip shıǵıń.

T.n.	Klass	1	2	3	4	5	Ochko	Toplar	Orın
1	6- «A»		2 : 3	1 : 2	0 : 0	2 : 1	4	5 : 6	4
2	6- «B»	3 : 2		5 : 0	0 : 1	4 : 2	9	12 : 5	1
3	6- «D»	2 : 1	0 : 5		1 : 1	2 : 0	7	5 : 7	2
4	6- «E»	0 : 0	1 : 0	1 : 1		2 : 2	6	4 : 3	3
5	6- «F»	1 : 2	2 : 4	0 : 2	2 : 2		1	5 : 10	5

Sorawlarǵa juwap beriń:

1) Qaysı komanda eń kóp jeńiske erisken?
2) Qaysı komanda eń az jeńiske erisken?
3) Qaysı komanda eń kóp teń nátiyje kórsetken?
4) Qaysı komanda eń kóp gol urǵan?

1052. Shańaraq aǵzalarıńızdıń qaysı ayda tuwılǵanlıǵın anıqlań. Nátiyjelerdi keste kórinisinde ańlatıń.

126–127 Diagrammalar

Túrli shamalardı ólshew nátiyjesinde payda etilgen sanlar, alınǵan maǵlıwmatlar, olardan dúzilgen kesteni anıq súwretlew, olardan ámeliyat ushın juwmaqlar shıǵarıwda **diagrammalar**dan paydalanıladı.

Diagrammalar úsh túrli bolıwı múmkin: **dóńgelek, sızıqlı hám baǵanalı**. Dóńgelek diagramma menen 5-klasta tanısqansız.

Másele. 6-klasta matematika páni boyınsha ótkerilgen jazba qadaǵalaw jumısınıń nátiyjeleri tómendegi keste kórinisinde berilgen:

Bahalar	«5»	«4»	«3»	«2»
Oqıwshılar sanı	6	11	17	2

Máseledegi maǵlıwmatlardı *baǵanalı diagrammalar* kórinisinde ańlatıń.

110

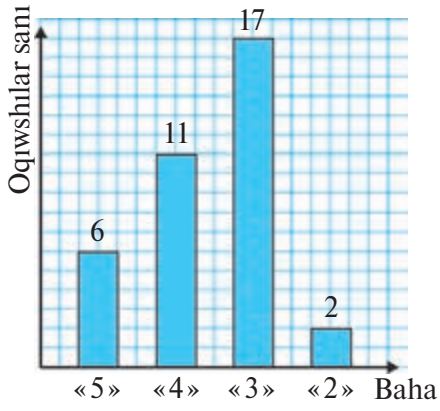

111

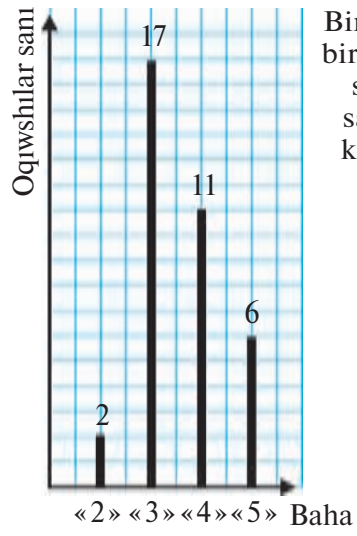

Bir ketek bir oqıwshıǵa sáykes keledi.

Sheshiliwi. Ultanları óz ara teń, biyiklikleri bolsa berilgen 6; 11; 17; 2 sanlarına sáykes tuwrımúyeshlikler sızamız (110-súwret). Payda bolǵan sızılma baǵanalı diagrammanı quraydı.

Baǵanalı diagrammadan tısqarı jáne sızıqlı diagramma da bar. Endi máseledegi maǵlıwmatlardı *sızıqlı diagrammada* ańlatamız.

«5», «4», «3», «2» baha alǵan oqıwshılardıń sanın uzınlıǵı 6; 11; 17; 2 ge teń kesindiler kórinisinde súwretleymiz (111-súwret). Payda bolǵan kesindiler sızıqlı diagrammanı payda etedi.

1053. 1) Qanday diagrammalardı bilesiz?
2) Baǵanalı diagramma degen ne?
3) Sızıqlı diagramma degen ne? Mısal menen túsindiriń.

Máselelerge sáykes baǵanalı, sızıqlı diagrammalar sızıń (**1054–1058**):

1054. Jer atmosferasınıń quramında azot 78% ti, kislorod 21% ti, argon hám basqa gazlar bolsa 1% ti quraydı.

1055. Aviaciyada qollanılatuǵın duralyuminiydiń quramında alyuminiy 95% ti, mıs 4% ti, marganec 0,5% ti hám magniy 0,5% ti quraydı.

1056. Tiske qoyılatuǵın metall quramında altın 58 % ti, gúmis 14 % ti, mıs bolsa 28 % ti quraydı.

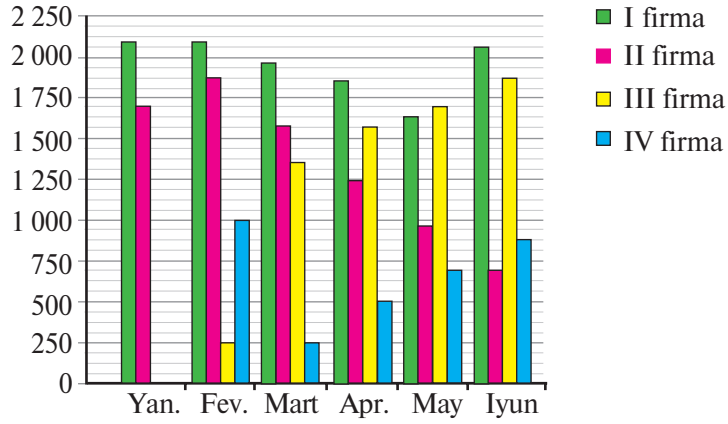

Diagrammadan paydalanıp, sorawlarǵa juwap beriń:

1057. 112-súwrettegi diagrammada tórt firmanıń yanvar-iyun aylarında qansha ónim satılǵanlıǵı haqqında maǵlıwmatlar berilgen. Yanvar ayında tek birinshi hám ekinshi firmanıń ónimleri satılǵanlıǵı, qalǵan firmalardıń ónimleri bolsa fevral ayınan baslap satılǵanlıǵı kórinip tur.

112

1) Aprelde IV firmanıń ónimleri qanday kólemde satılǵan?
2) Qaysı aylarda III firma sawda kólemi boyınsha II firmadan ótti?
3) Iyun ayında I firmanıń sawda kólemi qanday bolǵanın bahalań.
4) 6 ay juwmaǵı boyınsha qaysı firma kóp sawda islegen?

1058. Sport dógereginde 72 oqıwshı qatnasadı. Olardan: 15 i shaxmat dógeregine; 20 sı gúreske; 10 ı bokske; 8 i stol tennisine hám qalǵanları futbolǵa qatnasadı. Oqıwshılardıń sport túrleri boyınsha dógereklerge qatnasıwına baylanıslı baǵanalı diagramma dúziń.

Máselelerge sáykes baǵanalı, sızıqlı diagrammalar jasań (**1059–1062**).

1059. Matematikaǵa qánigelestirilgen mekteptiń 6-klasında matematikadan ótkerilgen test nátiyjeleri kestede berilgen:

Ball	71–80	81–90	91–100
Oqıwshılar sanı	4	16	10

1060. Kestede oqıwshınıń bir kúnlik iskerligi súwretlengen.

Iskerlik túri	Mektep	Dem alıw	Sabaq tayarlaw	Awqat-lanıw	Basqa iskerlikler	Uyqılaw
Sarplana-tuǵın jámi waqıt (saat)	7	1	3	1	4	8

1061. Tómendegi kestede okeanlardıń qáddi berilgen.

Okeanlar	Tınısh	Atlantika	Hind	Arqa Muz
Maydanı (million kv km lerde)	179,7	93,4	74,9	13,1

Masshtabtı «10 mln kv. km — 1 sm» dep alıw múmkin.

1062. 6-klasta ana tilinen ótkerilgen diktantta jol qoyılǵan qáteler sanı kestede berilgen. Bul jaǵdaydı sáwlelendiriwshi baǵanalı diagramma dúziń.

Qáteler sanı	0	1	2–4	5–6	6 dan kóp
Oqıwshılar sanı	3	5	15	6	1

128–129 Maǵlıwmatlar analizi

Kúndelikli turmısımızdaǵı ayırım shamalar, máselen, dánli eginler ónimdarlıǵı, miynet ónimdarlıǵı, paydalanılatuǵın buyımlar hám taǵı basqalar sanlı qatarlar járdeminde beriledi. Olarǵa islew beriw **statistikalıq shamalar** yaki **statistikalıq xarakteristikalar** túsinigine tiykarlanǵan.

Statistikalıq xarakteristikalardıń eń ápiwayı túrleri: **orta arifmetikalıq mánis, ózgeriw keńligi, zat** hám **mediana**.

1- mısal. Shaxmat oyını jarısında 6-klastıń 8 oqıwshısı sáykes túrde, 13; 13; 12; 13; 10; 13; 12; 10 ochko topladı. Olar alǵan ochkolardıń orta arifmetigin tabayıq:

$$\frac{13+13+12+13+10+13+12+10}{8}=12.$$

Demek, shaxmat oyını jarısında 6-klass oqıwshıları alǵan ochkolarınıń orta arifmetigi 12 ochko esaplanadı.

Endi sanlardıń orta arifmetigin sanlardıń **absolyut jiyilikler** kestesinen paydalanıp tabayıq.

Berilgen sanlar qatarında qanday da bir sannıń neshe márte tákirar ushırasıwın kórsetiwshi san sol sannıń **absolyut jiyiligi** dep ataladı.

Máselen, joqarıda berilgen sanlardı absolyut jiyilikler boyınsha keste kórinisinde jazayıq.

Ochkolar sanı	Ochkolardıń absolyut jiyiligi
13	4
12	2
10	2

Kestege tiykarlanıp, $\frac{13\cdot 4+12\cdot 2+10\cdot 2}{4+2+2}=12$, demek, sanlardıń orta arifmetigi 12 ochkoǵa teń eken.

Kesteden kórinip turıptı, ochkolar san mánisleriniń eń úlkeni 13, eń kishisi 10. Basqasha aytqanda, ochkolar san mánisleriniń **ózgeriw keńligi** $13-10=3$ eken.

Ózgeriw keńligi dep, berilgen sanlar qatarındaǵı eń úlken san menen eń kishi sannıń ayırmasına aytıladı.

Texnikada, turmısta shamalardıń ózgeriw keńligin biliwińiz kerek.

2-

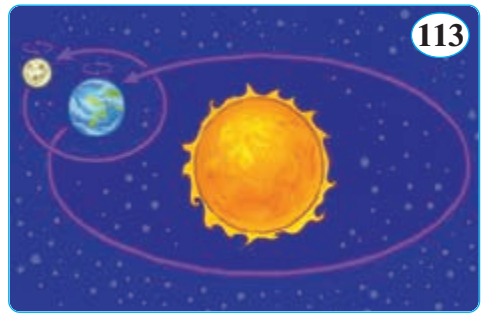

mısal. Aydıń Quyashqa qaraǵan tárepinde temperatura 130°C, qarama-qarsı tárepinde bolsa – 170°C ǵa teń. Ózgeriw keńligin tabıń (113-súwret).

Aydaǵı temperaturanıń ózgeriw keńligin tabayıq:

130°C – (– 170°C) = 300°C, demek, ózgeriw keńligi 300°C boladı.

Aydı tekseriw ushın Ayǵa jiberiletuǵın jasalma apparatlar temperaturanıń sonday ózgeriw keńligin biliw menen birge, onıń eń úlken san mánisi hám eń kishi san mánisin biliw de maqsetke muwapıq boladı. Statistikalıq xarakteristikalardan eń kóp paydalanılǵan túri **moda** esaplanadı.

Berilgen sanlar qatarındaǵı absolyut jiyiligi eń úlken bolǵan san sanlar qatarınıń **modası** delinedi.

3-mısal. Oqıwshılardıń matematika sabaǵınan alǵan bahaları: 5, 5, 5, 4, 3, 4, 5, 4, 5, 5. Oqıwshılardıń matematikadan alǵan bahalarınıń absolyut jiyiliklerin tómendegi keste túrinde jazamız.

Baha	Absolyut jiyiligi
«5»	6
«4»	3
«3»	1

Demek, oqıwshılardıń matematikadan sherek dawamında alǵan bahalarınıń modası: 5.

Statistikalıq xarakteristikalardıń jáne bir túri — **mediana**.

Berilgen sanlardıń sanı taq bolsa, ol jaǵdayda olardıń **medianası** sol sanlardı tártip penen jaylastırǵandaǵı eń ortada turǵan san.

Berilgen sanlar sanı jup bolsa, ol jaǵdayda olardıń medianası sol sanlardı ósiw tártibinde jaylastırǵanda ortada turǵan eki sannıń orta arifmetigine teń boladı.

4-mısal. Mart ayınıń birinshi háptesindegi hawanıń ortasha sutkalıq temperaturası hápte kúnleri boyınsha sáykes túrde 3°C; 4°C; 5°C; 8°C; 6°C; 4°C; 7°C boldı.

Háptelik temperaturanıń medianasın tabıw ushın sanlardı ósiw tártibinde izbe-iz jaylastıramız: 3; 4; 4; 5; 6; 7; 8.

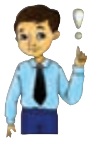

Berilgen sanlardıń sanı taq — 7, ol jaǵdayda tek bir san bar. Ol 5 sanı. Bul 5 sanı — berilgen sanlar qatarınıń *medianası*. Dáslepki úsh san (3, 4, 4) medananıń san mánisinen kishi, keyingi úsh san (6, 7, 8) bolsa onnan úlken.

Moda *(latınsha modus) — norma, usıl, qaǵıyda. Moda orta mánis sıpatında sanlı bolmaǵan maǵlıwmatlar ushın kóbirek qollanıladı.*

1063. 1) Qanday statistikalıq xarakteristikalardı bilesiz?
2) Sanlardıń ózgeriw keńligi degen ne? Moda-she?
3) Berilgen sanlardıń medianası qalay tabıladı?

1064. Sanlardıń berilgen absolyut jiyiligi kestesine tiykarlanıp, orta arifmetigi hám modasın tabıń.

Sanlar	Absolyut jiyiligi
14,35	4
11,9	3
7,9	2

1065. Sanlar qatarınıń orta arifmetigi hám ózgeriw keńligin tabıń: 5,9; 6,1; 4,85; 5,3; 4,9; 5,35.

1066. Sanlar qatarınıń modasın tabıń:
3,5; 2,6; 3,5; 1,3; 2,6; 3,5; 1,2.

1067. Sanlardıń ózgeriw keńligin esaplań, modasın tabıń:
32,3; 27,1; 45; 27,1; 43,6; 32,3.

1068. Yanvar ayınıń bir sutkasında hawanıń temperaturası azanda 2°C, túste 6°C, tústen keyin 4°C, keshqurın 3°C, túnde 0°C boldı.
1) Hawanıń sutkalıq ortasha temperaturası neshe gradus bolǵan?
2) Sutka dawamında hawanıń ózgeriw keńligi qanday?
3) Usı sutkadaǵı hawa temperaturasınıń modası bar ma?

1069. Futbol komandası ıshqıpazlarınıń sanı 1-oyında 18 000, 2-oyında 15 200, 3-oyında 16 900 hám 4-oyında 17500 boldı. Futbol komandası ıshqıpazları sanınıń ózgeriw keńligin tabıń.

1070. Sherek dawamında matematikadan alǵan bahańızdı jazıp, orta arifmetigi, ózgeriw keńligi hám medianasın tabıń.

130–131 Kombinatorika elementleri

Kombinatorika — matematikanıń keń qollanılatuǵın bólimlerinen biri. Turmısımızda, texnika hám óndiriste ushırasatuǵın máselelerdi sheshiw usılları kóp bolıwı múmkin. Bul usıllardıń sanı neshew? Olardı qalay esaplaw múmkin? Kombinatorika sonday sorawlarǵa juwap beredi.

Másele. 1-sebette 20, 2-sebette 30 alma bar, 1-sebetten 1 dana almanı neshe túrli usıl menen alıw múmkin? 20 usıl menen ekenligi belgili. Soǵan uqsas, 2-sebetten 1 dana almanı 30 túrli usıl menen alıw múmkin. Ol jaǵdayda, 1- yamasa 2-sebetten 1 dana almanı alıwdıń jámi usılları sanı $20 + 30 = 50$ boladı.

Qaralǵan másele kombinatorikanıń *qosıw nızamın* ańlatadı.

1071. 1) Kombinatorika qanday sorawlarǵa juwap beredi?
2) Kombinatorikanıń qosıw nızamın bir mısal menen túsindiriń.

1072. 1, 2, 3, 4, 5 sanlarınan ulıwma neshe: 1) 2 tańbalı san; 2) 3 tańbalı sanlar dúziwge boladı? Cifrlar tákirarlanbawı hám tákirarlanıwı múmkin bolǵan jaǵdaylardı qarań.

1073. Bir bala jazıp atırǵan qosıǵınıń 1-qatarındaǵı «Ayrıqsha bahaǵa oqısań jaqsı-da!» delingen. Bala 1-qatardaǵı sózlerdiń orınların almastırıp keyingi qatarlardı payda etpekshi. Bul «qosıq»ta neshe qatar boladı? Qáne, usı «qosıq»tı jazıp kóriń!

1074. Tawdaǵı kólge 4 jol alıp baradı. Kólge neshe túrli usıl menen barıw hám keliw múmkin? Eger keliwde basqa joldan júrilse-ne?

1075. Nadira, Mehriban, Azamat hám Atabek ózlerindegi jasıl, kók, qızıl hám sarı sharlardı bir-birine bermekshi. Bunı neshe túrli usıl menen orınlawǵa boladı?

1076. 1) 2; 2) 3; 3) 4; 4) 5; 5) 6 tuwrı sızıq eń kóbi menen neshe noqatta kesilisiwi múmkin? Sáykes súwretti sızıń.

1077. Heshqaysı úshewi ulıwma noqatqa iye bolmaǵan hám óz ara kesilisetuǵın: 1) 3; 2) 4 tuwrı sızıq tegislikti neshe bólekke bóledi?

1078. 1) 2; 2) 3 sheńber eń kóbi menen neshe kesilisiw noqatına iye bolıwı múmkin?

1079. Stolda alma, almurt, shabdal, júzim bar. 2 túrdegi miyweni neshe túrli usıl menen alıw múmkin?

1080. 1) 2; 2) 3 sheńberdiń hárbiri qalǵan sheńberlerdiń hárbiri menen óz ara kesilisip, tegislikti neshe bólekke ajıratadı?

1081. 4 oqıwshıdan ekewin «Bilimler bellesiwi»nde qatnasıw ushın tańlap almaqshı. Bunı neshe túrli usıl menen orınlaw múmkin?

1082. Tegislikte *a* hám *b* tuwrıları óz ara kesilispeydi. *a* tuwrı sızıǵında 2, *b* tuwrı sızıqta 3 noqat belgilengen. Belgilengen noqatlar bir-biri menen tutastırıldı. Bunda neshe úshmúyeshlik payda boladı?

1083. Tuwrı sızıqta: 1) 2; 2) 3; 3) 5; 4) 10 noqat belgilendi. Hárbir jaǵdayda neshe kesindi payda boladı?

1084. Qálegen radiuslı sheńber sızıń hám onda: 1) 3; 2) 4; 3) 6 noqattı belgileń. Belgilengen noqatlar bir-biri menen tutastırılǵan. Hárbir jaǵdayda neshe kesindi payda boladı?

1085. 1) Neshe eki tańbalı san 5 ke bólinedi?
2) Neshe úsh tańbalı san 5 ke bólinedi?

132–133 Ápiwayı kombinatorika (kóbeytiw) nızamlarına baylanıslı ámeliy máseleler sheshiw

Másele. Kegeyli rayonı orayınan Nókiske shekem eki usıl menen — avtobus hám jeńil mashina menen keliw múmkin. Nókisten Tashkentke shekem bolsa tórt túrli usıl — samolyot, poezd, avtobus hám jeńil mashina menen keliw múmkin. Kegeyliden Nókis arqalı Tashkentke neshe túrli jol menen keliwge boladı?

Sheshiliwi. Dáslep Kegeyliden Nókiske alıp keliwshi jollardan birin tańlaymız. Bunıń 2 imkaniyatı bar. Nókiske kelgennen keyin, Tashkentke alıp baratuǵın jollardan birin tańlaymız. Bunıń bolsa 4 imkaniyatı bar. Demek, Kegeyliden Nókis arqalı Tashkentke keliwdiń jámi imkaniyatları sanı $2 \cdot 4 = 8$ eken.

Bul másele kombinatorikanıń **kóbeytiw nızamın** ańlatadı.

1086. 1) Kombinatorikanıń kóbeytiw nızamın mısal menen túsindiriń.
2) Kombinatorikanıń kóbeytiw nızamı qanday sorawlarǵa juwap beredi, dep oylaysız?

1087. Samandar úyinen mektepke shekem avtobus, metro yaki jeńil mashina menen barıwı múmkin. Ol mektepten shıǵıp kempir apasınıń úyine barmaqshı. Mektepten Samandardıń kempir apasınıń úyine shekem avtobus hám jeńil mashina menen barıwǵa boladı. Samandar aldın mektepke, soń ol jerden kempir apasınıń úyine neshe túrli jol menen barıwı múmkin?

1088. 3, 6, 7, 9 cifrlarınan olardı tákirarlamastan múmkin bolǵan barlıq tórt tańbalı sanlardı dúziń. Bul sanlardıń ishinde neshewi: 1) 4 ke bólinedi; 2) 6 cifrı menen baslanadı; 3) 7 cifrı menen tamam boladı?

1089. Nazirada Alisher Nawayınıń 5 shıǵarması bar. Nazira olardı kitap tekshesine taqlap alıp qoymaqshı. Bunıń neshe túrli usılı bar?

1090. Tegislikte heshqaysı úshewi bir tuwrıda jatpaytuǵın: 1) 3; 2) 4; 3) 5 noqatlarınıń hárbirin hár qaysısı menen tutastırıwshı neshe tuwrı sızıq bar? Sáykes súwret sızıń.

1091. Telefon stanciyası abonentleriniń úy telefon nomerleri 7 tańbalı sanlardan ibarat hám 224 sanınan baslanadı. Usı stanciya neshe abonentke xızmet kórsetiwi múmkin?

1092. Tuwrı sızıqta: 1) 4; 2) 5; 3) 6 túrli noqatlar alındı. Tóbeleri berilgen noqatlardan ibarat neshe túrli kesindiler payda boladı?

1093. Dilbar jasaytuǵın úydiń esigi kod penen ashıladı. Kod túrli cifrlardan dúzilgen 3 tańbalı sannan ibarat. Dinara kodtı umıtıp qaldı, biraq bul sannıń 9 ǵa bóliniwin hám ortadaǵı cifrı 6 ekenin biledi. Ol kóbi menen neshe urınıwdan soń esikti ashıwı múmkin? Eger hárbir urınıwǵa 30 sekund ketse, ol qansha waqıttan keyin esikti ashadı?

1094. 2 bos orın bar. 3 adamnan 2 adamdı usı jerge neshe túrli usıl menen otırǵızıw múmkin?

1095. Matematika bólmesindegi súwretlerde kórsetilgen úshmúyeshlik hám tórtmúyeshliklerdiń sanı 15. Olardıń tárepleri sanı 53. Súwretlerde neshe úshmúyeshlik hám neshe tórtmúyeshlik sızılǵan?

1096. Kóshedegi úyler 1 den 50 ge shekem nomerlengen. Usı úyler nomerlerinde 4 cifrı neshe márte qatnasqan?

1097. 3 túrli xattı 3 túrli konvertke neshe túrli usıl menen jaylastırıw múmkin?

X bap. Geometriyalıq material

134–135 Úshmúyeshlik, onıń perimetri hám túrleri

1.

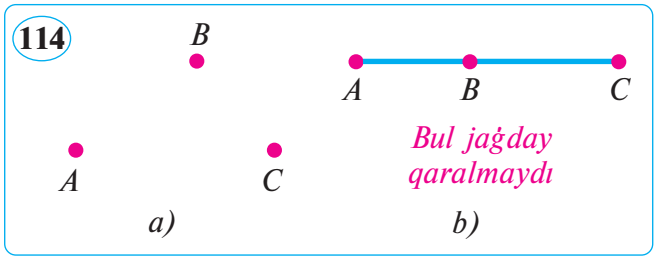

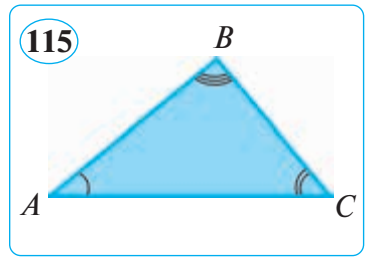

Úshmúyeshlik. Úshmúyeshlik, onıń perimetri túsinigi menen tómengi klaslardan tanıssız. Tegislikte *A*, *B*, *C* noqatların belgileymiz (114-*a*, súwret). *A*, *B*, *C* noqatların *AB*, *AC*, *BC* kesindileri járdeminde tutastıramız. *A*, *B*, *C* noqatlar bir tuwrıda jatqan jagday qaralmaydı (114-*b*, súwret).

Tegisliktiń *AB*, *BC*, *AC* kesindileri menen shegaralanǵan bólegi *ABC* **úshmúyeshligi** dep ataladı hám △ *ABC* túrinde belgilenedi.

A, *B* hám *C* noqatları úshmúyeshliktiń tóbeleri; *AB*, *BC*, *AC* kesindileri úshmúyeshliktiń tárepleri dep ataladı (115-súwret).

Úshmúyeshliktiń qálegen bir tárepi qalǵan eki tárepiniń qosındısınan kishi. ⇨

$$AB < AC + BC$$
$$AC < AB + BC$$
$$BC < AB + AC$$

2. Úshmúyeshliktiń túrleri. Úshmúyeshlikte úsh múyesh bar. Olardıń gradus ólshemleriniń qosındısı 180° qa teń (115-súwret):

$$\angle A + \angle B + \angle C = 180°.$$

Múyeshleri boyınsha, úshmúyeshlikler: **súyir múyeshli, tuwrı múyeshli** *(tuwrı múyeshti payda etiwshi tárepleri* ***katetler****, tuwrı múyesh qarsısındaǵı tárepi bolsa* ***gipotenuza*** *dep ataladı)*, **doǵal múyeshli** bolıwı múmkin (1-kestege qarań).

Tárepleri boyınsha, úshmúyeshlikler: **teń tárepli (durıs), teń qaptallı** hám **hár qıylı tárepli** bolıwı múmkin (2-kestege qarań).

△*ABC* teń tárepli, yaǵnıy *AB* = *BC* bolsa, ádette, *AC* tárepi úshmúyeshliktiń **ultanı** dep ataladı.

3. Úshmúyeshliktiń perimetri. Úshmúyeshliktiń úsh tárepiniń uzınlıqlarınıń qosındısı onıń perimetri dep atalatuǵının esletip ótemiz. 115-súwrettegi $\triangle ABC$ nıń perimetri tómendegige teń:

$$P = AB + BC + AC.$$

1- keste

Úshmúyeshliktiń múyeshleri	**Úshmúyeshliktiń ataması**	**Kórinisi (súwreti)**
Barlıq múyeshleri súyir	Súyir múyeshli úshmúyeshlik	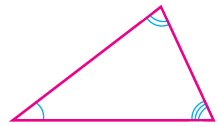
Múyeshlerinen biri tuwrı	Tuwrı múyeshli úshmúyeshlik	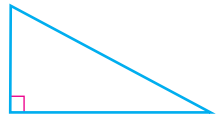
Múyeshlerinen biri doǵal	Doǵal múyeshli úshmúyeshlik	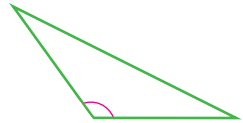

2- keste

Úshmúyeshliktiń tárepleri	**Úshmúyeshliktiń ataması**	**Kórinisi (súwreti)**
Úsh tárepi óz ara teń: $AB = BC = AC$	Teń tárepli (durıs)	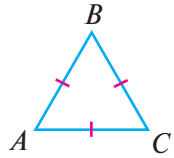
Eki tárepi óz ara teń: $AB = BC$	Teń qaptallı	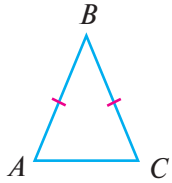
Úsh tárepiniń uzınlıqları hár qıylı: $AB \neq BC$; $AB \neq AC$; $BC \neq AC$.	Hár qıylı tárepli	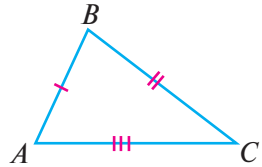

1098. 1) Úshmúyeshlik dep nege aytıladı? Súwrette túsindiriń.

?

2) Úshmúyeshliktiń perimetri dep nege aytıladı?

3) Úshmúyeshliktiń tárepleri arasında qanday baylanıs bar?

4) a) múyeshleri boyınsha; b) tárepleri boyınsha úshmúyeshlikler qanday túrlerge bólinedi? Sáykes súwretler sızıń.

5) Eki múyeshi: 1) doǵal; 2) tuwrı bolǵan úshmúyeshlik bar ma? Ne ushın? Juwabıńızdı tiykarlań.

1099. Úshmúyeshliktiń: 1) úsh múyeshi óz ara teń; 2) bir múyeshi 120° qa, qalǵan eki múyeshi bolsa óz ara teń. Usı múyeshlerdi tabıń. Bul úshmúyeshlik qanday úshmúyeshlik boladı?

1100. Uzınlıqları tómendegishe bolǵan kesindilerden úshmúyeshlikler jasaw múmkin be? Sebebin túsindiriń.

1) 1,3 dm; 2,7 dm; 45 sm;
2) 0,8 dm; 10 sm; 0,2 dm;
3) 20 sm; 2 dm; 200 mm;
4) 4 sm; 0,5 dm; 0,6 dm.

1101. Úshmúyeshliktiń bir múyeshi 40° qa teń. Ekinshi múyeshi bolsa onnan 2,5 ese úlken. Usı úshmúyeshliktiń úshinshi múyeshin tabıń. Bul úshmúyeshlik qanday úshmúyeshlik boladı?

1102. Kesteni toltırıń hám úshmúyeshliktiń túrin anıqlań (a, b, c — úshmúyeshliktiń tárepleriniń uzınlıǵı):

a	b	c	**Perimetri**	**Úshmúyeshliktiń túri**
6,5 sm	7,2 sm	8,7 sm		
	1,4 dm	1,6 dm	5,2 dm	
25 sm		2,5 dm	75 sm	
1,7 dm	17 sm		5,8 dm	

1103. 1) Úshmúyeshliktiń bir tárepi 6,5 sm, ekinshi tárepi a sm, úshinshi tárepi bolsa b sm. Usı úshmúyeshliktiń perimetrin tabıw ushın ańlatpa dúziń.

2) a) $a = 5{,}8$ sm; $b = 4{,}6$ sm; b) $a = 7{,}3$ sm; $b = 8{,}2$ sm bolǵanda dúzilgen ańlatpanıń san mánisin tabıń.

1104. Bir múyeshi qalǵan eki múyeshiniń qosındısına teń bolǵan úshmúyeshlik bar ma? Ol qanday úshmúyeshlik boladı?

1105. Teń tárepli úshmúyeshliktiń tárepiniń uzınlıǵı 5,8 sm ge teń. Onıń perimetrin tabıń.

1106. Úshmúyeshliktiń bir tárepi 8,9 sm ge teń. Onnan: ekinshi tárepi 1,8 sm qısqa, úshinshi tárepi bolsa 3,6 sm uzın. Usı úshmúyeshliktiń perimetrin tabıń.

1107. Abdulla uzınlıqları 3,4 sm, 0,9 sm hám 4,5 sm bolǵan kesindilerden úshmúyeshlik jasamaqshı. Ol úshmúyeshlik jasay ala ma? Ne ushın?

1108. Teń qaptallı úshmúyeshliktiń uzınlıǵı 21,3 sm ge, qaptal tárepi bolsa 26,2 sm ge teń. Onıń perimetrin tabıń.

1109. Úshmúyeshliktiń bir múyeshi 72° qa teń. Ekinshi múyeshi bolsa onnan 2 ese kishi. Usı úshmúyeshliktiń múyeshlerin tabıń. Bul úshmúyeshlik qanday úshmúyeshlik boladı?

1110. Teń qaptallı úshmúyeshliktiń tóbesindegi múyeshi 52° qa teń. Ultanındaǵı múyeshlerin tabıń.

1111. Kesteni toltırıń hám úshmúyeshliktiń túrin anıqlań (*a*, *b*, *c* — úshmúyeshliktiń tárepleriniń uzınlıǵı):

a	***b***	***c***	**Perimetri**	**Úshmúyeshliktiń túri**
1,8 dm	16 sm	20 sm		
			28,8 dm	teń tárepli
36 sm		3,6 dm	1,08 m	
4,5 dm	0,45 m		17,3 dm	

1112. 1) Teń tárepli úshmúyeshliktiń perimetri 75,9 sm ge teń. Onıń tárepleriniń uzınlıǵın tabıń.
2) Teń tárepli úshmúyeshliktiń tárepiniń uzınlıǵı 23,8 sm ge teń. Onıń perimetrin tabıń.

1113. Teń qaptallı úshmúyeshliktiń ultanı 74,7 sm ge teń. Qaptal tárepi ultanınan $1\frac{2}{7}$ ese kishi. Usı úshmúyeshliktiń perimetrin tabıń.

1114. Úshmúyeshliktiń bir múyeshi ekinshisinen 10° qa kem, ekinshi múyeshi bolsa úshinshisinen 10° qa artıq. Usı úshmúyeshliktiń múyeshlerin tabıń. Bul qanday úshmúyeshlik boladı?

136–138 Úshmúyeshliktiń maydanı

Siz 5-klasta tuwrımúyeshliktiń maydanın esaplaw formulası menen tanısıp, tuwrımúyeshliklerdiń maydanların esaplaǵansız.

Endi úshmúyeshliktiń maydanın qanday esaplawdı úyrenemiz. *ABCD* tuwrımúyeshlik alıp (116-súwret), onıń *AC* diagonalın ótkeremiz. Bunda tuwrımúyeshlik 2 óz ara teń *ABC* hám *ACD* tuwrı múyeshli úshmúyeshlikke ajıraladı. Olardı qıyıp alıp, ústpe-úst qoyıw menen úshmúyeshliktiń teńligine isenim payda etemiz (117- súwret).

116

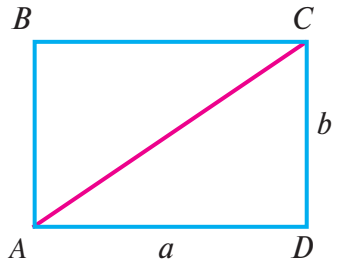

117

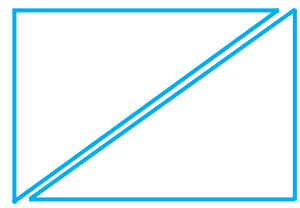

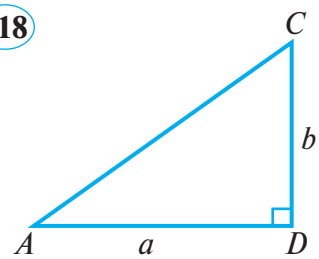

Tárepleri — uzınlıǵı (ultanı) *a* hám eni (biyikligi) *b* bolǵan tuwrımúyeshliktiń maydanı $S = ab$ formulası boyınsha esaplanıwın bilesiz. Tuwrımúyeshlik óz ara teń eki tuwrı múyeshli úshmúyeshlikke ajıralǵanı ushın bir tuwrı múyeshli úshmúyeshliktiń maydanı tuwrımúyeshliktiń maydanınan eki ese kishi hám demek, ol $S = \frac{1}{2}ab$ ǵa teń boladı (118-súwret).

118

> Tuwrımúyeshli úshmúyeshliktiń maydanı katetleri uzınlıqları kóbeymesiniń yarımına teń.

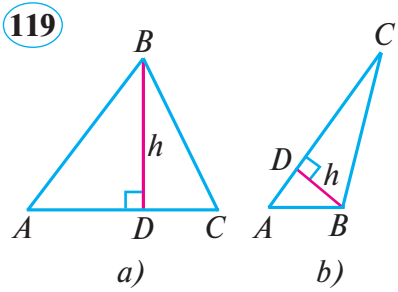

Qálegen úshmúyeshlikti bárqulla eki tuwrımúyeshli úshmúyeshlikke bóliw múmkin (119-súwret).

119

Ol jaǵdayda berilgen úshmúyeshliktiń maydanı tómendegi formula boyınsha esaplanadı: $S = \frac{1}{2}AC \cdot BD.$

Bul formulanıń durıs ekenligin tekseriw ózińizge usınıladı.

Ádette, BD — úshmúyeshliktiń *biyikligi* (h) hám biyiklik ótkerilgen AC tárepi bolsa úshmúyeshliktiń *ultanı* (a) dep ataladı.

Qálegen úshmúyeshliktiń maydanı onıń ultanı hám biyikligi kóbeymesiniń yarımına teń: $S = \frac{1}{2}ah$.

1115. 1) Katet degen ne? Gipotenuza degen ne?
2) Tuwrımúyeshli úshmúyeshliktiń maydanı qalay esaplanadı?
3) Qálegen úshmúyeshliktiń maydanı qalay esaplanadı?

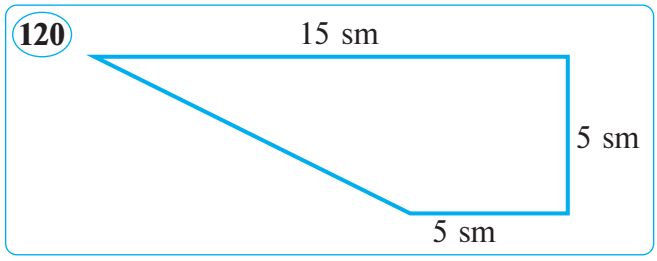

1116. 1) 120-súwrette kórsetilgen ólshemler boyınsha tuwrımúyeshliktiń maydanın esaplań.
2)

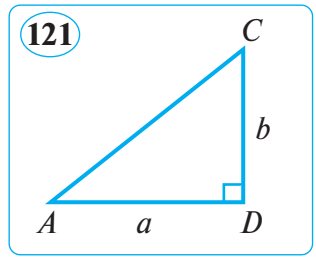

121-súwrette kórsetilgen tuwrı múyeshli úshmúyeshliktiń katetlerin ólsheń hám maydanın esaplań.

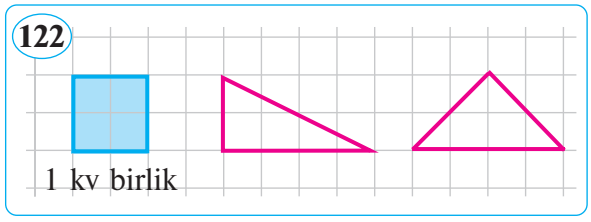

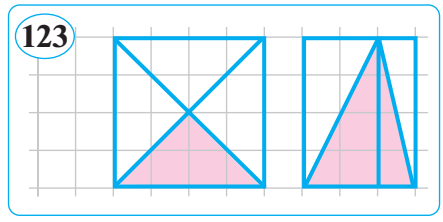

1117. 122-súwrette kórsetilgen hárbir figuranıń maydanı 1 kv birlikke teń ekenligin dálilleń.

1118. Boyalǵan úshmúyeshliktiń maydanın tabıń (123-súwret).

1119. Úshmúyeshliktiń perimetri 41,5 sm ge teń. Onıń bir tárepi ekinshisinen 3,8 sm uzın, úshinshisinen bolsa 2,4 sm qısqa. Usı úshmúyeshliklerdiń táreplerin tabıń.

1120. Ultanı 5,2 sm, biyikligi 4,5 sm bolǵan úshmúyeshlik sızıń. Onıń maydanın esaplań. Endi berilgen shamalardı eki ese arttırıń, ultanı 10,4 sm hám biyikligi 9 sm bolǵan úshmúyeshliktiń de maydanın tabıń. Maydanlar qatnasın

tabıń. Onı ultanlar, biyiklikler qatnası menen salıstırıń. Juwmaq shıǵarıń.

1121. 124-*a* súwrette keltirilgen firguralardıń maydanları 1 kv. birlikke teń. Ne ushın sonday ekenligin túsindiriń? Sizge bunda 124-*b* súwret járdem beredi.

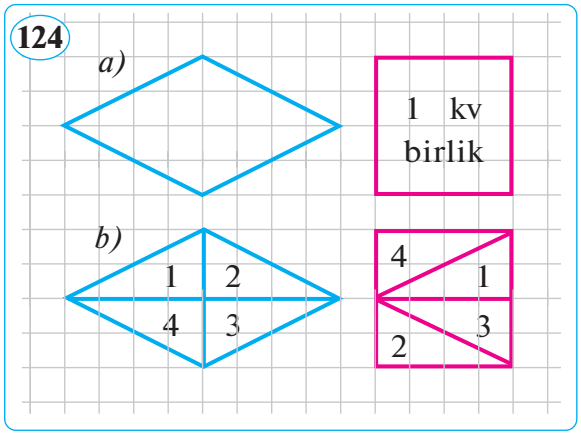

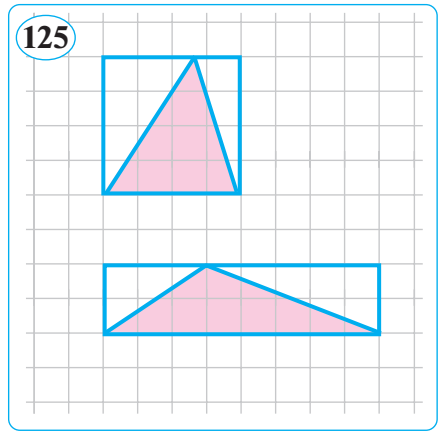

1122. 125-súwrette tuwrımúyeshlikler teń (maydanları teń). Boyalǵan úshmúyeshliklerdiń maydanları da birdey me?

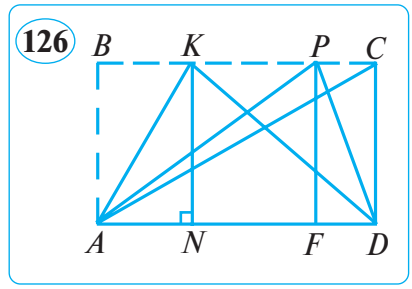

1123. 126-súwrette kórsetilgen *AKD*, *APD* hám *ACD* úshmúyeshlikleriniń maydanları ne ushın teń ekenin túsindiriń. Juwmaq shıǵarıń.

1124. Úshmúyeshliktiń bir múyeshiniń gradus ólshemi ekinshi múyeshinen 2 ese úlken, úshinshi múyeshdiki bolsa birinshi múyeshinikinen 1,5 ese úlken. Usı úshmúyeshliktiń múyeshlerin tabıń.

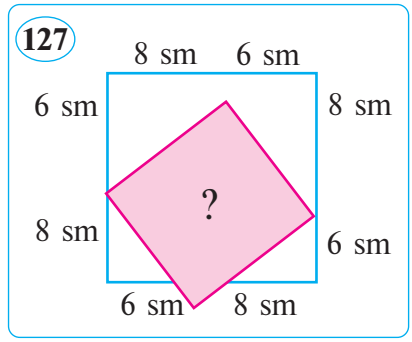

1125. Kvadrattan tórt teńdey tuwrı múyeshli úshmúyeshlik kesip alındı. Kvadrattıń qalǵan bóleginiń maydanın tabıń. Bul tórtmúyeshlik qanday figura boladı (127-súwret)?

1126. Tuwrı múyeshli úshmúyeshliktiń katetleri: 1) 14 sm hám 6 sm; 2) 11,8 sm hám 10 sm; 3) 1,5 dm hám 12 sm; 4) 3,6 sm hám 5 sm bolsa, onıń maydanın tabıń.

1127. Ultanı 5,2 sm, biyikligi 4,5 sm bolǵan úshmúyeshlik sızıń. Onıń maydanın esaplań. Endi berilgen shamalardı eki ese arttırıń: nátiyjede ultanı 10,4 sm hám biyikligi 9 sm bolǵan úshmúyeshlik payda boladı. Onıń da maydanın esaplań. Maydanlar qatnasın tabıń. Onı ultanlar hám biyiklikler menen salıstırıń. Juwmaq shıǵarıń.

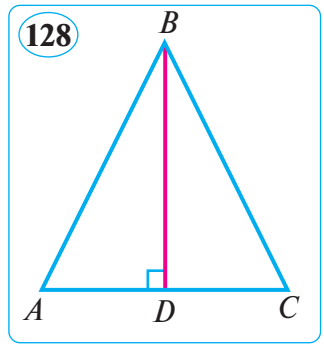

1128. 128-súwrette kórsetilgen teń qaptallı úshmúyeshliktiń maydanın esaplań hám maydanı usı úshmúyeshliktiń maydanına teń bolǵan tuwrımúyeshlikti jasawdı kórsetiń. Bunda $AC = 6$ sm, $BD = 8$ sm.

1129. Úshmúyeshliktiń táreplerinin uzınlıqları 3, 4, 5 sanlarına proporcional, perimetri bolsa 96 sm ge teń. Úshmúyeshlik táreplerinin uzınlıǵın tabıń.

1130. Teń qaptallı úshmúyeshliktiń ultanı 2,4 dm ge teń. Onıń qaptal tárepi ultanınıń $\frac{2}{3}$ bólegine teń. Usı úshmúyeshliktiń perimetrin tabıń.

1131. Teńlemeni sheshiń:

1) $2x + 5{,}3 = 4x - 5{,}5$; 2) $4{,}7x - 1{,}8 = 3{,}2 + 2{,}2x$.

1132. Tuwrımúyeshli úshmúyeshliktiń katetleri (tuwrı múyeshti payda etetuǵın tárepler): 1) 14 sm hám 6 sm; 2) 11,8 sm hám 10 sm; 3) 1,5 dm hám 12 sm bolsa, maydanın tabıń.

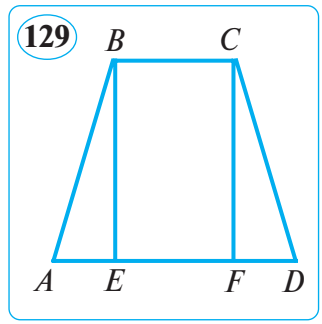

1133. 129-súwrette kórsetilgen tórtmúyeshliktiń maydanın kerekli táreplerinin uzınlıqların ólshep tabıń.

1134. Úshmúyeshliktiń ultanı 24 sm ge teń, biyikligi ultanınan 1,2 ese kishi. Usı úshmúyeshliktiń maydanın tabıń.

1135. Úshmúyeshliktiń biyikligi 18 sm, ultanı bolsa biyikliginen 1,6 ese úlken. Usı úshmúyeshliktiń maydanın tabıń.

1136. Teńlemeni sheshiń:

1) $4x - 1{,}6 = 6x - 7{,}6$; 2) $4{,}7x - 1{,}8 = 3{,}2 + 2{,}2x$.

1137. Úshmúyeshliktiń bir múyeshi ekinshi múyeshinen 15° artıq, úshinshisinen bolsa 9° kem. Usı úshmúyeshliktiń múyeshlerin tabıń.

145–146 Ketekshelі qaǵazda maydanlardı esaplaw

Siz 5-klasta figuranıń maydanı túsinigi menen tanısıp, tuwrımúyeshlik hám kvadrattıń maydanın esaplawdı úyrengensiz.

Ápiwayı jaǵdaylarda firguranıń maydanı tómendegi qaǵıyda boyınsha tabıladı.

Figuranıń maydanın ólshew — figura neshe birlik kvadrattan dúzilgenin anıqlawdan ibarat.

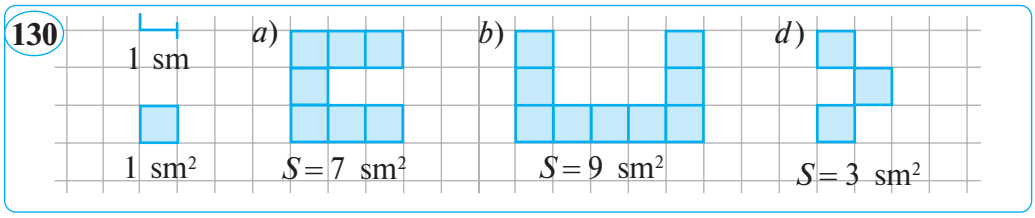

Mısalı, 130-súwrettegi figuralardı birlik kvadratlarǵa bólip, usı figuralardı dúzgen birlik kvadratlar sanın esaplaymız.

Ketekshelі qaǵazda berilgen kópmúyeshliktiń maydanın esaplaw ushın **«Pik formulası»** dep atalatuǵın formulanı keltiremiz. Hárbir ketek tárepiniń uzınlıǵı 1 sm bolsın. Ketekli qaǵazdaǵı tuwrı sızıqlar kesilisiw noqatların — birlik kvadrat ushların **túyin noqatlar** dep ataymız. Ol jaǵdayda kópmúyeshliktiń maydanı tómendegi formula boyınsha esaplanadı:

$$S = \frac{M}{2} + N - 1.$$

Bul formulada M — kópmúyeshliktiń shegarasında jatqan túyin noqatlar sanı, N — kópmúyeshliktiń ishinde jatqan túyin noqatlar sanı.

1-másele. Tuwrımúyeshliktiń ultanı 5 sm, biyikligi 4 sm ge teń. Usı tuwrımúyeshliktiń maydanın tabıń.

Sheshiliwi. 1-usıl. Tuwrımúyeshliktiń maydanın esaplaw formulası $S = a \cdot b$ boyınsha:

$$S = 5 \cdot 4 = 20 \text{ (sm}^2\text{)}.$$

2-

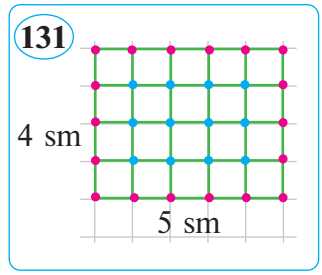

usıl. Usı juwaptıń Pik formulası járdeminde qalay tabılıwın kórip shıǵamız. Túyin noqatlardı belgilep alamız (131-súwret).

1) Tuwrımúyeshliktiń ishinde jatqan túyin noqatlardı (kók reńde belgilengen) sanaymız: **olar** $4 \cdot 3 = 12$, yaǵnıy $N = 12$.

2) Tuwrımúyeshlik táreplerinde jatqan túyin noqatların (qızıl reń menen belgilengen) sanaymız: olar $2 \cdot (3+6) = 18$, yaǵnıy $M = 18$. Pik formulasın qollanamız:

$$S = \frac{18}{2} + 12 - 1 = 9 + 11 = 20 \quad (\text{sm}^2).$$

Bul mánıs san jaǵınan aldın esaplanǵan maydanǵa teń.

Maydandı esaplawdıń bul usılı qızıqlı hám qolaylı esaplanadı. Eń áhmiyetlisi, keteksheli qaǵazda túrli kóriniste sızılǵan tórtmúyeshlik hám kópmúyeshliklerdiń maydanın esaplawdı ápiwayılastıradı.

2-másele. Tuwrı múyeshli úshmúyeshliktiń katetleri 6 sm hám 8 sm. Onıń maydanın tabıń. Sáykes súwretti sızıń.

Sheshiliwi. 1-usıl. $S = \frac{1}{2}ah$ formulasına muwapıq,

$$S = \frac{1}{2} \cdot 8 \cdot 6 = 24 \quad (\text{sm}^2).$$

2-usıl. Birlik kvadratlardıń úshmúyeshlik ishindegi ushların sanaymız: olar $N = 17$. Úshmúyeshlik perimetri boylap jaylasqan ushlar sanı $M = 16$. Pik formulasın qollanamız:

$$S = \frac{16}{2} + 17 - 1 = 8 + 16 = 24 \quad (\text{sm}^2).$$

Solay etip, eki usıl da bir qıylı nátiyje bermekte.

Juwabı: $S = 24$ sm².

3-

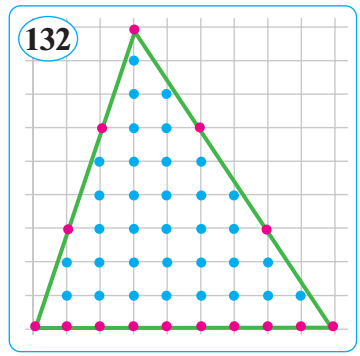

másele. 132-súwrette berilgen úshmúyeshliktiń maydanın esaplań.

Sheshiliwi. Túyin noqatlar sanın sanaymız: $M = 15$, $N = 34$.

Pik formulasın qollanamız:

$$S = \frac{15}{2} + 34 - 1 = 7{,}5 + 33 = 40{,}5 \quad (\text{sm}^2).$$

Úshmúyeshliktiń maydanın tabıw formulası $S = \frac{1}{2}ab$ boyınsha da

$$S = \frac{1}{2} \cdot 9 \cdot 9 = 40{,}5 \quad (\text{sm}^2).$$

Demek, Pik formulası tuwrı nátıyjeni bermekte.

1138. 1) Tuwrımúyeshlik hám úshmúyeshlik maydanların esaplawdıń qanday usılların bilesiz?

2) Pik formulası degende neni túsinesiz?

3) Qálegen úshmúyeshlik sızıń hám Pik formulası járdeminde onıń maydanın esaplań.

1139. AOB úshmuyeshliktiń O múyeshi tuwrı. Eger $AO = 2{,}4$ sm hám $BO = 10$ sm bolsa, úshmúyeshliktiń maydanın tabıń.

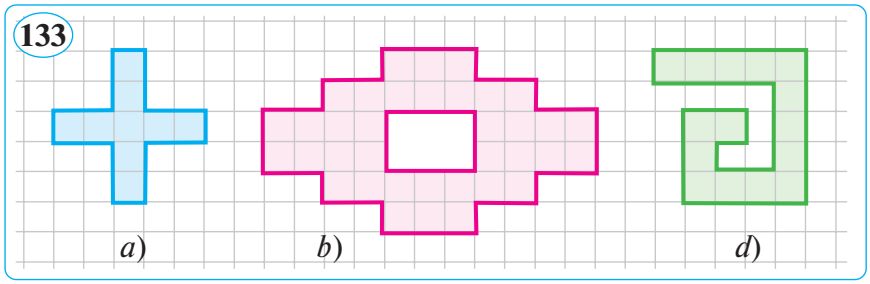

1140. 133-súwrettegi formulalardıń maydanın tabıń. (1 ketek — 1 sm^2).

1141. Túyin noqatlardı belgilep, úshmúyeshliklerdiń maydanın Pik formulası járdeminde esaplań (134-súwret).

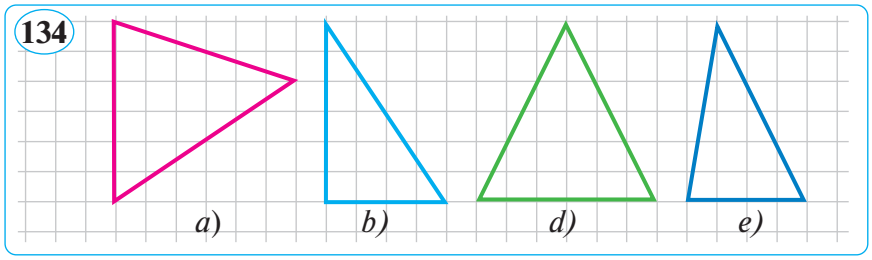

1142. Boyalǵan figuralardıń maydanın tabıń (135-súwret).

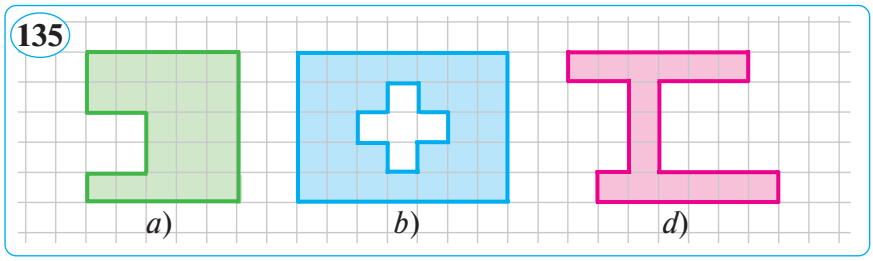

1143. Úshmúyeshliktiń bir múyeshi 60° qa teń. Ekinshi múyeshi onnan 1,5 ese úlken. Usı úshmúyeshliktiń úshinshi múyeshin tabıń hám múyeshine qaray túrin anıqlań.

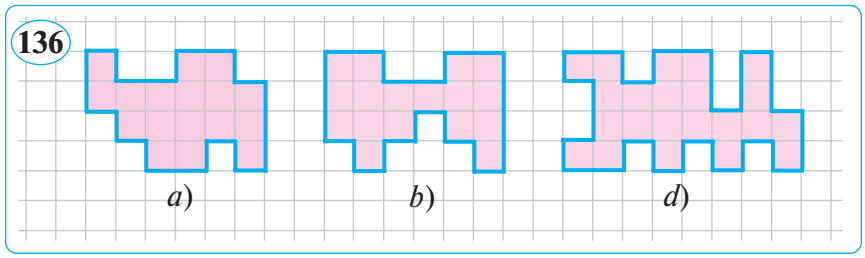

1144. 136-súwrettegi figuralardıń maydanın tabıń.

147–148 Keteksheli qaǵazda maydanlardı esaplawǵa tiyisli ápiwayı máseleler

Keteksheli qaǵazda kópmúyeshlik maydanların esaplawǵa tiyisli máseleler sheshiwdi dawam ettiremiz.

1-

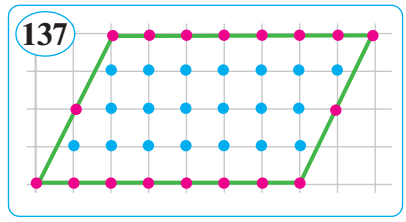

másele. 137-súwrettegi figura *parallelogramm* dep ataladı. Onıń maydanın tabıń.

Sheshiliwi. Túyin noqatlar sanın sanaymız. Súwrette $M = 18$ (qızıl reń menen belgilengen), $N = 20$ (kók reń menen belgilengen). Pik formulasın qollanamız:

$$S = \frac{18}{2} + 20 - 1 = 9 + 19 = 28 \ (\text{sm}^2).$$

Parallelogrammnıń maydanı $S = ah$ formula menen esaplanadı.

$S = ah$ formulası boyınsha $S = 7 \cdot 4 = 28$ (sm²). Bul jaǵdayda da Pik formulası durıs nátiyje berdi.

2-

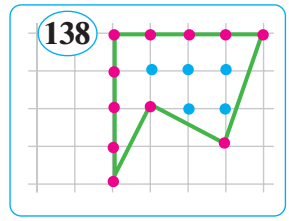

másele. 138-súwrettegi kópmúyeshliktiń maydanın esaplań.

Sheshiliwi. Túyin noqatlar sanın sanaymız. Súwrette $M = 11$ (qızıl reń menen belgilengen), $N = 5$ (kók reń menen belgilengen). Pik formulasın qollanamız:

$$S = \frac{11}{2} + 5 - 1 = 5{,}5 + 4 = 9{,}5 \ (\text{sm}^2).$$

Juwabı: $S = 9{,}5$ sm².

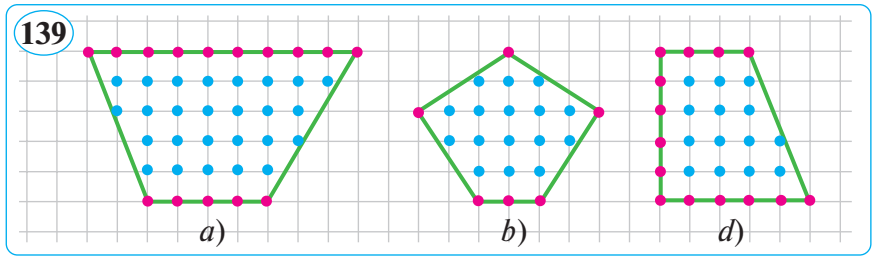

1145. Túyin noqatları belgilengen figuralardıń maydanın Pik formulası járdeminde esaplań (139-súwret).

1146. Tuwrımúyeshliktiń perimetri 26 sm ge, táreplerinen biri bolsa 9 sm ge teń. Usı tuwrımúyeshliktiń maydanına teń maydanlı kvadrattıń tárepin tabıń.

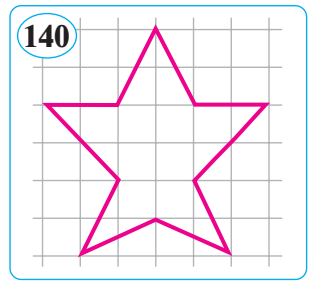

1147. Oraylıq kvadrattıń maydanı tórt ketekke, joqarıdaǵı bólektiń maydanı eki ketekke, qalǵan bóleklerinıń hárbiriniń maydanı 1 ketekke teń ekenligi anıq. Túyin noqatlardı belgilep, figuranıń maydanın Pik formulası járdeminde tabıń (140-súwret).

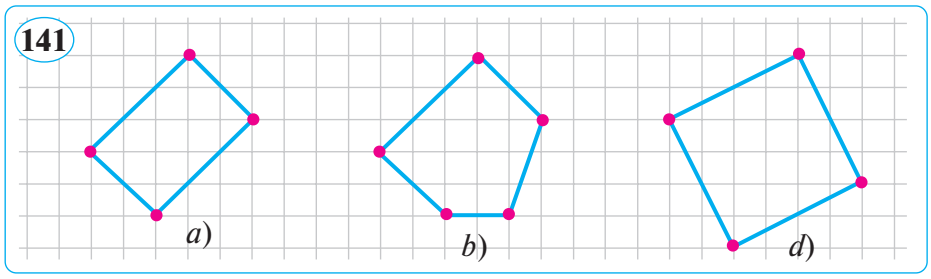

1148. Túyin noqatlardı belgilep, figuranıń maydanın Pik formulası járdeminde tabıń (141-súwret).

1149. Tuwrımúyeshliktiń bir tárepi 25 sm, ekinshi tárepi bolsa 16 sm ge teń. Usı tuwrımúyeshliktiń maydanına teń maydanlı kvadrattıń tárepin tabıń.

1150. Tuwrımúyeshliktiń maydanı 40 sm² qa, tárepleriniń qatnası 2 : 5 ke teń. Usı tuwrımúyeshliktiń perimetrin tabıń.

1151. Úshmúyeshliktiń ultanı 4,8 dm, biyikligi 2,7 dm ge teń. Usı úshmúyeshliktiń maydanın tabıń.

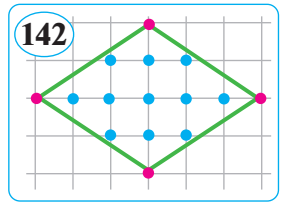

1152. Túyin noqatları belgilengen formanıń maydanın Pik formulası járdeminde esaplań (142-súwret).

1153. Úshmúyeshliktiń maydanı 20,48 sm², biyikligi 6,4 sm. Usı úshmúyeshlikiń ultanınıń uzınlıǵın tabıń.

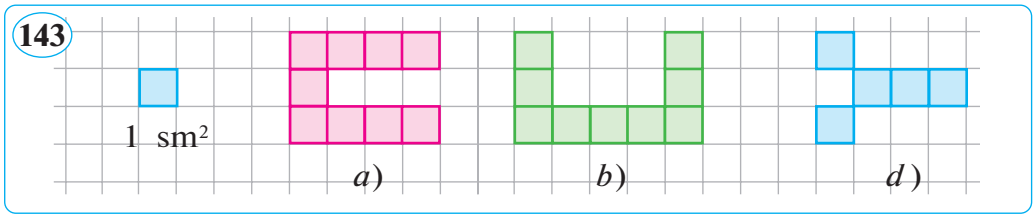

1154. 143- súwrettegi figuralardıń maydanın tabıń (1 ketektiń maydanı 1 sm² qa teń dep alıń).

150–152 Sheńberdiń uzınlıǵı hám dóńgelektiń maydanı

1. Sheńberdiń uzınlıǵı. Sheńber, dóńgelek túsinikleri menen 5-klasta tanısqansız. Ámeliy shınıǵıw sıpatında tómendegi wazıypanı orınlań: qaǵaz kartonnan radiusları hár qıylı bolǵan (máselen, 3 sm hám 5 sm) eki dóńgelek kesip alıń. Dóńgelek aylanasında qanday da bir noqattı belgileń. Sızǵıshtıń *O* noqatı, yaǵnıy esap basın usı noqatqa qoyıń hám onı *A* noqatı menen belgileń. Soń *A* noqatınan baslap dóńgelekti sızǵısh boylap oń tárepke bir márte tolıq aylandırıń. Dóńgelektegi noqattıń sızǵıshqa kelip urınǵan jerin *B* noqat dep belgilep alıń. Payda bolǵan *AB* kesindisi sheńberdiń uzınlıǵı boladı. Tap usı jumıstı ekinshi sheńber ushın da orınlań (144-súwret).

Endi sheńber uzınlıǵın onıń diametrine (diametrdiń uzınlıǵı 2 radiustıń uzınlıǵına teń ekenligin esleń!) qatnasın esaplap kóriń. Ólshewlerdi anıǵıraq orınlaǵan bolsańız, eki sheńber ushın da bul qatnaslar 3,1 hám 3,2 sanları arasında boladı.

144

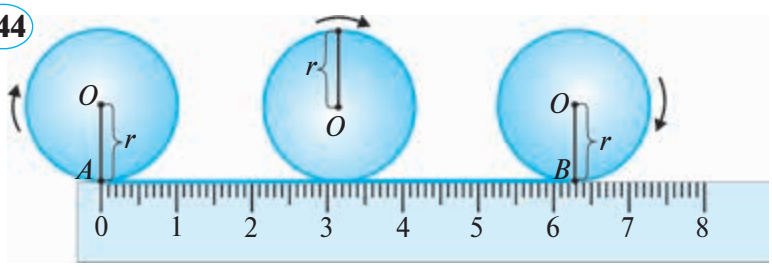

$C = 2\pi r = \pi d$

$\frac{C}{d} = \frac{C}{2r} = \pi$

Bul jaǵdayda:

$r = 1$ sm

$AB = 6{,}28$ sm.

Sheńber uzınlıǵınıń usı sheńber diametrine qatnası grekshe π («pi» dep oqıladı) háribi menen belgilenedi. Sheńber uzınlıǵın *C*, radiusın *r*, diametrin *d* háribi menen belgilesek, onda

$$d = 2r, \quad C : d = \pi, \quad \text{yaǵnıy} \quad C : (2r) = \pi$$

boladı. Bunnan $C = \pi \cdot d$ yaki $C = 2\pi r$.

Sheńberdiń uzınlıǵın tabıw ushın onıń diametrin π sanına kóbeytiw kerek.

π sanı — turaqlı san. π sanı sheńberdiń radiusına baylanıslı emes.

π sanı periodlı bolmaǵan sheksiz onlıq bólshek túrinde súwretleniwi múmkin. Mırza Ulıǵbek observatoriyasında π sanınıń útirden keyingi 17 tańbası anıq tabılǵan:

$$\pi = 3{,}14159265358979325\ldots$$

Bul nátiyjeniń dálili Ǵiyosiddin Jamshid al-Koshiydiń «Aylana haqida risola» miynetinde bayan etilgen.

Ámeliyatta, shınıǵıwlar orınlawda ápiwayılıq ushın, kóbinese, $\pi = 3{,}14$ (geyde $\pi = 3{,}1416$; $\pi = \frac{22}{7}$) dep alınadı.

1-másele. Sheńberdiń radiusı 3 sm. Onıń uzınlıǵın tabıń.

Sheshiliwi. $C = 2\pi r$ formulasına tiykarlanıp,

$$C = 2 \cdot 3{,}14 \cdot 3 = 6 \cdot 3{,}14 = 18{,}84 \text{ (sm)}.$$

Juwabı: 18,84 sm.

2-másele. Sheńber uzınlıǵı 12,56 sm. Radiusın tabıń.

Sheshiliwi. $C = 2\pi r$ formuladan,

$$r = C : (2\pi) = 12{,}56 : (2 \cdot 3{,}14) = 12{,}56 : 6{,}28 = 2 \text{ (sm)}.$$

Juwabı: 2 sm.

2. Dóńgelektiń maydanı. Dóńgelektiń maydanın S háribi menen belgileylik.

Dóńgelektiń maydanı $\boldsymbol{S = \pi r^2}$ menen esaplanadı.

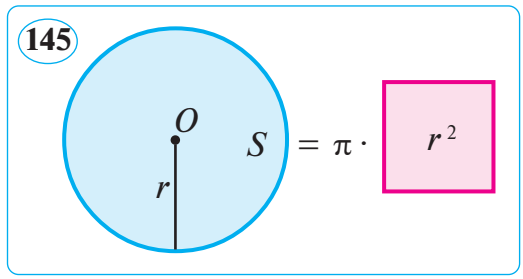

Demek, dóńgelektiń maydanı tárepi usı dóńgelek radiusına teń bolǵan kvadrattıń maydanınan π márte úlken eken (145-súwret).

3-másele. Bul dóńgelektiń radiusı 1 sm ge teń. Onıń maydanın tabıń.

Sheshiliwi. $S = \pi r^2$ formulası boyınsha, $S = \pi \cdot 1^2 = \pi$ (sm^2).

Juwabı: $S = \pi$ sm^2.

4-másele. Dóńgelektiń maydanı 12,56 sm^2 qa teń. Onıń radiusın tabıń.

Sheshiliwi. $S = \pi r^2$ formulada, $S = 12{,}56$; $\pi = 3{,}14$ desek, $12{,}56 = 3{,}14 \cdot r^2$, bunnan $r^2 = 4$. Qanday sandı óz-ózine kóbeytkende, 4 shıǵadı?

$$r \cdot r = 2 \cdot 2, \text{ demek, } r = 2 \text{ (sm)}.$$

Juwabı: $r = 2$ sm.

1155. 1) Sheńber dep nege aytamız? Dóńgelek dep ne? Olardıń bir-birinen parqı hám uqsaslıǵı nede?

2) Sheńber uzınlıǵı degende neni túsinesiz? Ol qanday formula boyınsha esaplanadı? Mısallar keltiriń.

3) Dóńgelektiń maydanın esaplaw formulasın bilesiz be?
4) Sheńberdiń uzınlıǵınıń diametrge qatnası nege teń? π háribi neni bildiredi?

1156. Radiusı: 1) 0,5 sm; 2) 5 dm; 3) 20 sm; 4) 0,4 m; 5) 40 mm bolǵan sheńberdiń uzınlıǵın tabıń.

1157. Diametrleri: 1) 4 dm; 2) 50 sm; 3) 0,01 m; 4) 100 sm; 5) 200 mm bolǵan sheńberdiń uzınlıǵın tabıń.

1158. Uzınlıǵı: 1) 31,4 sm; 2) 56,52 dm; 3) 0,628 m; 4) 2,512 m ge teń bolǵan sheńberdiń diametri neshege teń?

1159. Sheńberdiń radiusı 3 dm ge arttırıldı. Usı sheńberdiń uzınlıǵı qanshaǵa artadı?

1160. Diametri 2,4 dm ge teń bolǵan dóńgelek 144,72 m aralıqta neshe márte aylanadı?

1161. Dóńgelek 2763,2 m aralıqta 440 márte aylandı. Usı dóńgelektiń radiusı neshe metr?

1162. Radiusı: 1) 5,5 sm ge; 2) 10,8 dm ge; 3) 15,2 dm ge teń bolǵan dóńgelektiń maydanın tabıń. Nátiyjeni júzlikten birlikler tańbasına shekem dóńgelekleń.

1163. Diametri: 1) 3,6 dm; 2) 19,4 m ge teń bolǵan dóńgelektiń maydanın tabıń. Nátiyjeni birlikler tańbasına shekem dóńgelekleń.

1164. 1) Diametri 26 sm bolǵan basketbol tobı uzınlıǵı 81 sm bolǵan sımnan islengen kolcodan óte me?
2) Uzınlıǵı 85 sm bolǵan sımnan islengen kolcodan-she?

1165. Dóńgelektiń radiusı 1,2 ese artsa, onıń maydanı qanshaǵa artadı?

1166. Dóńgelektiń maydanı: 1) 36π sm^2 qa; 2) 16π dm^2 qa; 3) 81π dm^2 qa teń. Usı dóńgelektiń aylanasınıń uzınlıǵı qansha?

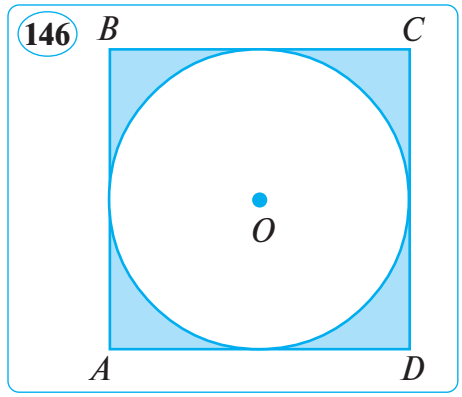

1167. Kvadrattıń tárepi 4 sm ge teń (146-súwret). Boyalǵan maydandı hám nátiyjelerin salıstırıń. Juwmaq shıǵarıń.

1168. Maydanı 50,24 sm^2 qa teń bolǵan dóńgelektiń aylanasınıń uzınlıǵı neshe decimetr? Nátiyjeni onnan birlikler tańbasına shekem dóńgelekleń.

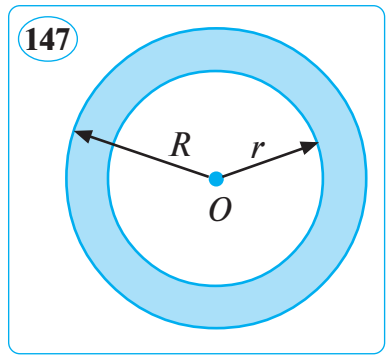

1169. Úlken dóńgelektiń (147- súwret) radiusı 1,3 dm ge, boyalǵan maydanı bolsa 1,44π dm^2 qa teń. Kishi dóńgelektiń radiusın tabıń.

1170. Dóńgelektiń diametri 68 sm ge teń. Ol 100 márte aylanǵanda qansha metrdi basıp ótedi?

1171. a) Radiusı: 1) 3,6 sm ge; 2) 24 dm ge teń bolǵan sheńberdiń uzınlıǵın tabıń. Nátiyjeni birlikler tańbasına shekem dóńgelekleń.

b) Diametri: 1) 5,8 dm ge; 2) 42 sm ge teń bolǵan sheńberdiń uzınlıǵın tabıń. Nátiyjeni birlikler tańbasına shekem dóńgelekleń.

1172. Maydanı: 1) 25π dm^2 qa; 2) 314 sm^2 qa teń bolǵan dóńgelektiń aylanasınıń uzınlıǵın tabıń.

1173. Dóńgelektiń maydanı 314 sm^2 qa teń. Dóńgelektiń diametrin tabıń.

Inglis tilin úyrenemiz!

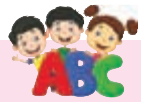

úshmúyeshlik — triangle
tórtmúyeshlik — rectangle
kvadrat — square
sheńber — circle
trapeciya — trapezoid
maydan — area

TEST 10 — Ózińizdi sınap kórin!

1. Teń tárepli úshmúyeshliktiń perimetri 28,8 sm ge teń. Onıń tárepiniń uzınlıǵın tabıń.

A) 9,6 sm; B) 9,16 sm; D) 8,6 sm; E) 9,06 sm.

2. Úshmúyeshliktiń perimetri 27,8 sm ge teń. Onıń bir tárepi ekinshisinen 3,5 sm qısqa, úshinshisinen bolsa 2,7 sm uzın. Sol úshmúyeshliktiń uzın tárepi neshe santimetr?

A) 18,8 sm; B) 11,7 sm; D) 15,3 sm; E) 12,5 sm.

3. Sheńberdiń uzınlıǵı 25,12 sm ge teń. Usı sheńber radiusın tabıń.

A) 6,28 sm; B) 3,5 sm; D) 4 sm; E) 4,6 sm.

4.

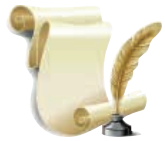

Radiusı 3 sm bolǵan sheńberdiń maydanın tabıń ($\pi \approx 3{,}14$ dep alıń).

A) 28,026 sm^2; D) 21,126 sm^2;
B) 28,36 sm^2; E) 27,26 sm^2.

Tariyxıy maǵlıwmatlar

π sanınıń ámeliyattaǵı áhmiyetin alımlar dárhal sezgen hám onı úlken anıqlıq penen esaplawǵa umtılǵan. Bunı tómendegi kesteden bilip alıw múmkin:

Alımnıń atı	Ásir	Mámlekettiń házirgi atı	π diń juwıq mánisi	Útirden keyingi neshe cifr anıq
Arximed	Eramızdan aldınǵı III	Greciya	3,14285; 3,14084	2
Vitruviy	Eramızdan aldınǵı I	Greciya	3,12500	1
Ptolemey	Eramıdıń II	Hindstan	3,14166	3
Djan-Yen	II	Qıtay	3,16214	1
Ariabxatta	V	Hindstan	3,14159	5
Si-chun	V	Qıtay	3,14160	3
Braxmagupta	VII	Hindstan	3,14234; 3,1428	2
Muhammad Musa al-Xarezmiy	VIII	Ózbekistan	3,14285; 3,14160 $\frac{22}{7}$; $\frac{62832}{20000}$	3
Abu Nasr Farabiy	IX	Ózbekistan	3,14285; 3,14084	2
Leonardo da Vinchi	XIII	Italiya	3,14183	3
Bxaskara	XII	Hindstan	3,14160	3
Ǵiyosiddin Jamshid al-Koshiy	**XV**	**Ózbekistan**	**3,14159265358979325...**	**17**
Fransua Viyet	XVI	Franciya	3,1415926535	10

π di anıqıraq esaplaw boyınsha eń jaqsı nátiyjeni birinshi bolıp Ulıǵbek observatoriyasınıń jetekshi alımlarınan biri Al-Koshiy alǵanlıǵınan hárdayım maqtanısh etemiz.

Juwmaqlawshı tákirarlaw

1. Sanlardıń bóliniw belgileri

1174. Bir san ekinshisinen 9 ǵa artıq, úshinshisinen bolsa 6 ese kem. Bul úsh sannıń qosındısın 3 ke bólgende tiyindi 20 ǵa teń boladı. Usı sanlardı aytıń.

1175. Juldızsha (∗)nıń ornına sonday cifr qoyıń, nátiyjede payda bolǵan san 3 ke bólinsin:

1) $3*8$; 2) $*10$; 3) $17*$; 4) $4*25$.

1176. 1) 1 den 600 ge shekemgi sanlar ishinen 9 ǵa bólinetuǵın sanlar neshew? 2) 3 ke bólinetuǵın sanlar ne?

1177. Juldızsha ornına sonday cifr qoyıń, nátiyjede payda bolǵan san 9 ǵa bólinsin:

1) $283+1*3$; 2) $*01+10*$; 3) $2\,013-*25$.

1178. Qos teńsizliktiń ápiwayı sheshimlerin tabıń:

1) $1 \le x \le 32$; 2) $31 \le x \le 47$; 3) $101 \le x < 114$.

1179. Juldızshanıń ornına sonday cifrlar qoyıń, $2\,408+4*2*$ qosındı; $9*4*-2017$ ayırma 9 ǵa bólinsin.

2. Bólimi hár qıylı bolǵan bólsheklerdi qosıw hám alıw

1180. Esaplań:

1) EÚUB (372, 168); 3) EÚUB (840, 720);
2) EKUE (816, 51); 4) EKUE (24, 25).

1181. Esaplań: 1) $\frac{49}{80}+\frac{15}{16}+\frac{11}{32}$; 2) $\frac{17}{24}+\frac{14}{15}+\frac{19}{45}$.

1182. Teńlemeni sheshiń:

1) $\frac{13}{5}-\left(\frac{7}{6}+x\right)=\frac{11}{15}$; 2) $\left(x-\frac{3}{4}\right)+\frac{7}{16}=\frac{9}{16}$.

1183. Kvadrattıń tárepi $5\frac{1}{4}$ dm bolıp, ol tuwrımúyeshliktiń eninen $2\frac{1}{5}$ dm uzın, uzınlıǵınan $2\frac{3}{4}$ dm qısqa. Tuwrımúyeshliktiń perimetri kvadrattıń perimetrinen qansha artıq?

1184. AB kesindisin C noqati eki bólekke ajıratadı: $CB=1\frac{1}{4}$ m, AC bolsa CB dan $2\frac{1}{5}$ m uzın. AB kesindisiniń uzınlıǵın tabıń.

1185. Qolaylı usıl menen esaplań:

1) $25\frac{18}{47}-12\frac{30}{41}+8\frac{29}{47}$; 2) $23\frac{26}{37}+7\frac{18}{19}-4\frac{26}{37}$.

1186. Oylanǵan sanǵa $15\frac{7}{12}$ qosılsa, onda, $16\frac{7}{24}$ hám $10\frac{13}{15}$ sanları qosındısına teń san payda boladı. Oylanǵan sandı tabıń.

3. Ápiwayı bólsheklerdi kóbeytiw hám bóliw

1187. Ámellerdi orınlań:

1) $4\frac{2}{7}\cdot 1\frac{13}{15}-2\frac{1}{13}\cdot 1\frac{4}{9}$; 2) $2,4\cdot 1\frac{5}{12}\cdot 1\frac{7}{17}-3\frac{1}{7}:1\frac{4}{7}$.

1188. Qolaylı usıl menen esaplań:

1) $39\frac{5}{7}\cdot 3\frac{15}{37}-2\frac{5}{7}\cdot 3\frac{15}{37}$; 2) $2\frac{5}{9}\cdot 1\frac{13}{28}+4\frac{4}{9}\cdot 1\frac{13}{28}$.

1189. Sanǵa onıń $\frac{4}{5}$ bólegi qosılsa, 90 payda boldı. Usı sandı tabıń.

1190. Motociklshi saatına 60 km tezlik penen 2 saat 45 minut júrdi. Soń saatına 50 km tezlik penen 3 saat 36 minut jol júrdi. Motociklshi barlıǵı bolıp neshe kilometr jol júrgen?

1191. Ámellerdi orınlań:

1) $3\frac{3}{11}:18+100:\frac{25}{36}-5\frac{1}{6}:1\frac{1}{30}$;

2) $12\frac{3}{5}:\frac{21}{25}-\frac{17}{20}:1,19+3\frac{1}{17}:1\frac{1}{51}$.

1192. Tuwrımúyeshliktiń maydanı $20\frac{4}{5}$ m² qa, ultanı bolsa $6\frac{1}{2}$ m ge teń. Usı tuwrımúyeshliktiń biyikligin tabıń.

4. Qatnas hám proporciya

1193. Bólshek sanlar qatnasın pútin sanlar qatnasına almastırıń:

1) $3,25:9,75$; 2) $\frac{2}{3}:\frac{5}{12}:\frac{17}{18}$; 3) $2\frac{1}{9}:8\frac{4}{9}$.

1194. Qatnastıń belgisiz aǵzasın tabıń:

1) $x:1,2=2,5$; 2) $1,8:x=1,5$; 3) $x:11\frac{3}{7}=1\frac{1}{20}$.

1195. Qatnaslardan proporciya dúziw múmkin be:

1) $1,5:7,5$ hám $1\frac{1}{7}:3\frac{3}{7}$; 2) $4:1$ hám $10:2,5$?

1196. Proporciyanıń tiykarǵı qásiyetinen paydalanıp, teńlemeni sheshiń:

1) $\frac{3x+4}{28}=\frac{22}{7}$; 2) $2\frac{1}{7}:\frac{3}{28}=3\frac{1}{3}x:1,5$; 3) $\frac{3}{2x-1}=\frac{7}{4x-1}$.

1197. Bir san ekinshisinen 102 ge úlken. Bul sanlardıń qatnası bolsa 9,3 : 0,8 ge teń. Usı sanlardı tabıń.

1198. Gúrishte 75%, arpada bolsa 60% kraxmal bar. 5 kg gúrishten shıǵatuǵın kraxmal neshe kilogramm arpadan shıǵatuǵın kraxmalǵa (massası boyınsha) teń boladı?

1199. Maydanı 20 gektar bolǵan egin maydanınıń ólshemleri 50 sm hám 40 sm li tuwrımúyeshlik formasındaǵı planın sızıw ushın masshtabtı qalay tańlaw kerek?

1200. Proporciyanıń belgisiz aǵzasın tabıń:

1) $x:8=4:2$; 3) $2\frac{2}{7}:1\frac{1}{7}=x:2\frac{1}{9}$;

2) $7,8:x=7,2:1,2$; 4) $5:4=2,5:x$.

1201. 10, 27, 15 sanları úshligine sonday tórtinshi sandı tabıń, nátiyjede bul sanlar proporciya payda etsin. Másele neshe sheshimge iye?

1202. *A* hám *B* qalaları arasındaǵı aralıq 180 km. Bul aralıqtı jeńil mashina 2 saatta, júk mashinası bolsa 3 saatta basıp ótedi. *A* dan *B* ǵa qarap júk mashinası jolǵa shıqtı. Tap usı waqıtta *B* dan *A* ǵa qarap jeńil mashina jolǵa shıqtı. Olar *A* qaladan neshe kilometr aralıqta ushırasadı?

1203. Proporciyanıń tiykarǵı qásiyetinen paydalanıp, teńlemeni sheshiń:

1) $\frac{2x+1}{6}=\frac{3x-1}{4}$; 2) $x:2,5=8\frac{4}{7}:2\frac{1}{7}$; 3) $\frac{10,5}{x-3,6}=\frac{51}{x+1,8}$.

5. Oń hám teris sanlar. Oń hám teris sanlardı qosıw hám alıw

1204. Koordinata kósherinde *A*(2) noqatı berilgen bolıp, ol kósher boylap jıljıtılǵannan keyin *B*(–3) noqatına ótti. *B* noqatı neshe birlik hám qaysı tárepke jıljıtılǵan?

1205. Esaplań:

1) $|-2,8|\cdot|-3,5|\cdot\left|-2\frac{2}{3}\right|\cdot\left|-1\frac{1}{2}\right|$; 2) $|-3,1|\cdot\left|-1\frac{9}{31}\right|-1\frac{1}{3}\cdot\left|-\frac{3}{4}\right|$.

1206. Teńlemeni sheshiń:

1) $|x| = 1$; 2) $|x| = 1{,}5$; 3) $|3 - x| = 3$.

1207. Esaplań:

1) $125 + ((-125) + 25)$;
2) $149 - (126 - (-70))$;
3) $-202 + ((-38) + 102)$;
4) $3{,}71 + ((-2{,}71) + 9)$;
5) $143 + (-176) + 166$;
6) $43{,}1 - (7{,}8 - (-23{,}1))$.

1208. San kósherinde koordinatası menen berilgen eki noqat arasındaǵı aralıqtı tabıń. Sáykes súwretler sızıń:

1) $A(-1)$, $B(3)$; 3) $C(-4)$, $D(-1)$; 5) $E(-2)$, $O(0)$;
2) $F(2{,}5)$, $G(4{,}5)$; 4) $K(-1)$, $L(2)$; 6) $P(-5)$, $Q(1)$.

1209. Teńlemeni sheshiń:

1) $10 + x = -20 + (-5)$; 3) $-16 - x = 32 - (-12)$;
2) $-12 + x = -11 - (-10)$; 4) $x + (-18) = -29 - (-19)$.

1210. Esaplań:

1) $-29 - (-21)$; 3) $-(-8 - 14) - (-18 + 32)$;
2) $-(-7{,}9) - 8{,}6$; 4) $-\left(-2\frac{1}{3} - 1\frac{2}{3}\right) - \left(3\frac{2}{7} - 1\frac{2}{7}\right)$.

1211. Juldızshanıń (∗) ornına sáykes sanlardı qoyıń:

1) $-28 + (-22) + * = -55 - 3$;
2) $* - 32 - (-38) = -29 - (-21)$;
3) $-78 - (-22) - * = -(-63) - 96$.

6. Oń hám teris sanlardı kóbeytiw hám bóliw

1212. Dárejeniń belgisin anıqlań:

1) $(-1)^1$; 3) $(-1)^2$; 5) $(-1)^{2013}$;
2) $(-1)^3$; 4) $(-1)^4$; 6) $(-1)^{2014}$.

1213. Gruppalaw nızamınan paydalanıp esaplań:

1) $2{,}5 \cdot 3 \cdot (-8)$; 4) $\left(-2\frac{5}{9}\right) \cdot 27 \cdot \frac{9}{23}$;
2) $(-25) \cdot 17 \cdot (-0{,}4)$; 5) $0{,}125 \cdot 3\frac{14}{15} \cdot (-8)$;
3) $3\frac{4}{7} \cdot (-18) \cdot \frac{7}{25}$; 6) $\left(-4\frac{1}{11}\right) \cdot (-5{,}5) \cdot 2$.

1214. Ulıwma kóbeytiwshini qawsırmadan shıǵarıń hám esaplań:

1) $-122 \cdot 83 - 61 \cdot 46 - (-6) \cdot 122$;
2) $-136 \cdot 57 - 68 \cdot 36 - 50 \cdot 68$.

1215. Teńlemeni sheshiń:

1) $(12 + x) : (-3) = (-7) : 3{,}5$;

2) $(x - 9) : (-1{,}8) = (-2{,}5) : (-0{,}5)$;

3) $\frac{-7-x}{4} = \frac{x-2}{3}$;

4) $\frac{8}{3-x} = \frac{20}{4+x}$.

1216. Ańlatpanıń mánisin tabıń:

1) $(-14{,}4) \cdot (-2) : (-3{,}6) \cdot (-1)$;
2) $(-33{,}6) : 2{,}8 \cdot (-3{,}5) : (-7)$;
3) $42{,}5 : (-5) : (-17) \cdot (-24)$;
4) $-8\frac{6}{7} : 4\frac{3}{7} \cdot (-2{,}8) : (-0{,}7)$.

1217. Teńlemeni sheshiń:

1) $(-24) \cdot x = 480$;

2) $2\frac{2}{9} \cdot x = 1\frac{1}{9}$;

3) $2{,}5x = -17{,}5$;

4) $-x : 1{,}2 = 1{,}3$;

5) $28{,}9 : (-x) = 17$;

6) $x : \left(-1\frac{1}{3}\right) = \frac{-3}{4}$.

1218. Umida bir san oyladı. Onı (-5) ke kóbeytip, juwaptı 9 ǵa bóldi. Tiyindiden 80 di alıp, nátiyjeni (-11)ge bóldi. Payda bolǵan sannıń 80% ine (-50)di qosqanda, (-46) shıqtı. Umida qanday sandı oylaǵan eken?

7. Teńlemelerdi sheshiw

1219. 1) Teńlemeniń koreni degen ne? Teńleme korenge iye bolıwı shárt pe? Mısallar keltiriń.
2) Teńlemeniń tiykarǵı qásiyetlerin aytıń hám mısallar menen túsindiriń.

1220. Belgisiz x qatnasqan aǵzalardı teńlemeniń shep tárepine, belgili (saltan) aǵzalardı bolsa oń tárepke ótkerip, ańlatpanı ápiwayılastırıń hám payda bolǵan teńlemeni sheshiń:

1) $2{,}7x - 2{,}8 = 4{,}2 - 4{,}3x$;

2) $1\frac{4}{7}x - 4{,}9 = 11{,}1 - 6\frac{3}{7}x$;

3) $-5{,}3x + 4{,}5 = 4{,}7x - 5{,}5$;

4) $0{,}25x + 4\frac{2}{3} = 1{,}75x + 2\frac{2}{3}$.

1221. 1) Izbe-iz kelgen bes taq natural sanlardıń qosındısı 9 975 ke teń. Usı sanlardı tabıń.
2) Izbe-iz kelgen bes jup natural sanlardıń qosındısı 10 080 ge teń. Usı sanlardı tabıń.

1222. Bes sannıń orta arifmetikalıq mánisi $(-3{,}2)$ teń. Sol 5 sanǵa jáne bir x sanın qosıp, arifmetikalıq ortasha mánisi esaplanǵan edi, ol: 1) 2,4 ke; 2) $8\frac{2}{3}$ ge; 3) -3 ke teń shıqtı. x tı tabıń.

1223. Sawdagerde 110 kg ónim bar edi. Eger ol 1 kg ónimdi 4 000 swmnan satsa, 120 000 swm zıyan kóredi. Sawdager barlıq tovardı satıp, 100 000 swm payda kórdi. Ol ónimniń bir kilogramın neshe swmnan satqan?

1224. Bir fermerdiń egin maydanı ekinshisinikine qaraǵanda 20% kóp. Biraq ónimdarlıq ekinshi fermerde birinshisinikine qaraǵanda 25% kóp. Qaysı fermer hám neshe procent artıq ónim jıynap aladı?

1225. Tórt sannıń qosındısı 3 888 ge teń. Bul sanlardıń qatnası 4 : 3 : 5 : 6 túrinde. Usı sanlardı tabıń.

1226. 576 m aralıqta arbanıń keyingi dóńgelegi aldınǵısına qaraǵanda 60 qa kem aylanadı. Aldınǵı dóńgelektiń aylanası 3,2 m bolsa, keyingi dóńgelektiń aylanasınıń uzınlıǵın tabıń.

1227. Teńlemeni sheshiń:

1) $(7x+3)-(5x-7)=(2x-5)-(3x-6)$;

2) $3(2x-3)+4(2-5x)=7(2-3x)-2(3x-1)$;

3) $\frac{5}{8}\cdot\left(\frac{4}{5}x-1,6\right)+0,75\cdot\left(\frac{1}{3}x+1\frac{1}{3}\right)=5-3x$;

4) $2\cdot(3,5x-4)-3\cdot(3x+1)=2\frac{1}{7}\cdot\left(\frac{7}{15}x-1,4\right)$.

1228. Eki sannıń biri ekinshisinen 11 ge artıq. Úlken sannıń 30% i kishi sannıń 40% inen 0,8 ge kóp. Usı sanlardı tabıń.

1229. Úsh shkafta 376 kitap bar. Birinshi shkafta ekinshisine qaraǵanda 12 ge kem, biraq úshinshisine qaraǵanda 17 ge kóp kitap bar. Hárbir shkafta neshe kitaptan bar?

1230. Proporciyanıń tiykarǵi qásiyetinen paydalanıp, teńlemeni sheshiń:

1) $\frac{4x-7}{x-1}=\frac{13}{4}$; 3) $\frac{x+1}{x+2}=\frac{1}{2}$; 5) $\frac{2x+3}{5-x}=\frac{3}{5}$;

2) $\frac{x+1}{x-3}=\frac{5}{4}$; 4) $\frac{x+3}{x+1}=\frac{5}{3}$; 6) $\frac{x-3}{x+1}=\frac{1}{2}$.

1231. Avtobustıń tezligi jeńil mashina tezliginen 20 km/saat kem. Belgili bir aralıqtı jeńil mashina 5 saatta, avtobus 7 saatta ótedi. Avtobus hámi jeńil mashinanıń tezligin tabıń.

1232. Sawdager ónimniń 1 kg ın 16 500 swmnan satsa, 81 400 swm zıyan kóredi. Eger 1 kg ın 19 800 swmnan satsa,

162 800 swm payda aladı. Sawdagerde neshe kg ónim bar?

1233. Izbe-iz kelgen úsh pútin sannıń qosındısı (– 387) ge teń. Usı sanlardı tabıń.

1234. Úshmúyeshliktiń perimetri 61 sm. Onıń bir tárepi ekinshisinen 3 sm qısqa, úshinshisinen bolsa 5 sm uzın. Usı úshmúyeshliktiń táreplerin tabıń.

8. Maǵlıwmatlar

1235. 3, 5, 7 hám 9 cifrlarınan olardı tákirarlamastan ilajı barınsha barlıq tórt tańbalı sanlardı dúziń. Bul sanlardıń ishinen neshewi: 1) 4 ke bólinedi; 2) 5 cifrı menen baslanadı; 3) 9 cifrı menen tamamlanadı; 4) neshe jaǵdayda taq sanlar izbe-iz jaylasadı?

1236. Muhabbat basketbol torına 30 márte ılaqtırılǵan toptan 20 ın, Aygúl bolsa 28 márte ılaqtırılǵan toptan 18 in túsirdi. Qızlardan qaysı biri mergen?

9. Geometriyalıq material

1237. Úshmúyeshliktiń bir múyeshi 30° qa teń. Ekinshi múyeshi bolsa bunnan 3 ese úlken. Usı úshmúyeshliktiń úshinshi múyeshin tabıń. Bul úshmúyeshlik qanday úshmúyeshlik boladı?

1238. Úshmúyeshliktiń táreplerinıń uzınlıqları 6, 8, 10 sanlarına proporcional, perimetri bolsa 72 sm ge teń. Úshmúyeshlik táreplerinıń uzınlıqların tabıń.

1239. Úshmúyeshliktiń perimetri 41,5 sm ge teń. Onıń bir tárepi ekinshisinen 3,8 sm uzın, úshinshisinen bolsa 2,4 sm qısqa. Usı úshmúyeshliktiń táreplerin tabıń.

1240. Úshmúyeshliktiń bir múyeshi ekinshisinen 18° artıq, úshinshisinen bolsa 6° kem. Usı úshmúyeshliktiń múyeshlerin tabıń.

1241. 1) Sheńberdiń radiusı 2,5 sm ge teń. Sheńberdiń uzınlıǵın tabıń.

2) Sheńberdiń uzınlıǵı 21,98 sm ge teń. Sheńberdiń diametrin tabıń.

1242. Dóńgelektiń radiusı 1,5 sm ge teń. Usı dóńgelektiń maydanın tabıń.

1243. Dóńgelektiń maydanı 9 ese artıwı ushın onıń radiusın neshe ese arttırıw kerek?

1244. Jer ekvatorınıń radiusı 6378 km ge teń. Jer ekvatorınıń uzınlıǵın tabıń.

JUWAPLAR

3. 240 m². **8.** 1 saatta 252 g, 1 sutkada 6 048 g, 1 ayda 181 440 g. **22.** 2 saat 24 min (2,4 saat). **28.** 64 bet, 60 bet. **41.** 1) 0, 2, 4, 6, 8 cifrları. **44.** 1. **47.** 1. **59.** 1) 2 ge: 36, 38, 40, 42, 44, 46, 48, 50, 52; 2) 5 ke: 35, 40, 45, 50; 3) 10 ǵa: 40, 50. **64.** Eń úlkeni — 3 210; eń kishisi — 1 023. **79.** 1) 111; 2) 111 111 111. **88.** 1) $x = 126$; 135; 144; 153; 162; 2) $y = 90$; 99; 3) $z = 63$; 72; 81; 90; 99; 108; 117. **128.** 1) EÚUB $(a, b) = 2 \cdot 5^2 = 50$; 3) EÚUB $(a, b) = 5 \cdot 7 = 35$. **137.** 1) EÚUB $(50, 60) = 10$; 2) EÚUB $(21, 84) = 21$; 3) EÚUB $(225, 50) = 25$. **144.** 105 kún. **149.** $2 + 5 = 7$; $5 - 2 = 3$. **169.** 1) $x = 13$; 2) $x = 18$. **174.** B). **197.** 1) 25 sm $= \frac{1}{4}$ m, 50 sm $= \frac{1}{2}$ m, 90 sm $= \frac{9}{10}$ m; 2) 60 g $= \frac{3}{50}$ kg, 200 g $= \frac{1}{5}$ kg, 750 g $= \frac{3}{4}$ kg. **201**. Qırq. **225.** $n = 3$ bolıwı múmkin: $\frac{1}{3}$; $\frac{2}{3}$. **226.** Madina tez sheshken, sebebi $\frac{9}{45} < \frac{10}{45}$. **246.** $a = \frac{2}{36}$; $\frac{3}{36}$; $\frac{4}{36}$; $\frac{5}{36}$. **248**. A) 2. **250**. 1) $x = 9$; 2) $x = 3$; 3) $x = 28$. **284.** $\frac{19}{30}$ saat yaki 38 min. **301.** 2-qapta 8,1 kg; 0,7 kg kóp bolǵan. **310.** *AB* kesindi uzın, $\frac{1}{25}$ dm ge uzın. **313.** 41 m. **316.** $6\frac{1}{8}$. **330.** *AB* kesindi *CD* kesindiden 0,15 dm ge uzın. **350.** Awa, múmkin. Máselen, $2 + 3 + 59 = 64$. **351.** E). **353.** 14,7 kg. **360.** 72,9 dm². **369.** 2 kg. **371.** 9 kg. **373.** Torǵay 1 200 m/min, qırǵıy 1 120 m/min. **375.** 20 kg. **427.** 12 km. **455.** $1\frac{2}{3}$ saatta, $3\frac{1}{3}$ saatta. **462.** 1 saatta 60 km. **469.** 450 m². **473.** 62 jasta. **482.** 240 qa. **484.** $101 - 10^2 = 1$, **487.** 49 km. **498.** 1) 12,8; 2) 4. **503.** Islamda dárwazaban bolıw imkaniyatı kóp, sebebi $\frac{36}{90} > \frac{35}{90}$. **514.** 1) Durıs; 2) nadurıs. **521.** 8 km aralıqtı 2 saatta basıp ótedi. **523.** 2) 8. **528.** 1) $1\frac{1}{5}x = 3$; 2) $x = 2{,}4$. **531.** 2) $x = 6{,}5$. **542.** Shetki aǵzası 30 ǵa teń. **550.** 7 at 8 kúnde 224 kg jem jeydi. **551.** 1) $x = 1$. **556.** 10 shımshıq 10 kúnde 1 kg dán jeydi. **558.** 100 kg. **578.** Manzura 7 ni qostı. **588.** 1) 720 g paxta bar; 2) 1 kg kapron bar. **612.** 100,8 kg qalayı; 12 kg surma; 4,8 kg mıs; 2,4 kg vismut. **614.** 5 000 m².

628. 99 sm. **631.** Tárepleri 20 sm, 48 sm, 52 sm. **635.** $(77 + 13) : 3 = 30$; $(28 + 47) : 3 = 25$; $(16 + 44) : 3 = \mathbf{20}$, yaǵnıy, orta ketekshedegi san shetki ketekshedegi sanlar qosındısınıń 3 ke bólingenine teń. **636.** 36 máyek. **657.** 150 ese kishireytilgen. **658.** 72 km/saat. **660.** 1 : 2 000 000. **662.** 32 km. **675.** 1 : 1 000 000. **684.** 1) 2 ge artadı. **687.** 1, 1, 1, 2, 5. **691.** D). **692.** 3 °C. **697.** 33 °C. **729.** 1) 23. **738.** 1) 106. **742.** 75. **803.** D). **827.** Aralıqlar teń. **844.** 320 m, 6 300 m². **907.** 3) 0; 4) oń. **927.** 1) 5. **958.** 1) – 111; 2) 0. **970.** 1) 5,(2); 2) 1,(37); 3) 3,(108). **975.** 1) 7,2 sm; 2) 3,6 dm. **989.** 1) 36. **990.** 1) $x = 1{,}8$. **998.** – 2,6. **1007.** 1) $-4a$; 3) $8b$. **1020.** 27 sm, 23 sm, 30 sm. **1072.** 1) 20, 25; 2) 60, 65. **1073.** 6 qatar. **1077.** 2) 11. **1079.** 6. **1081.** 12. **1083.** 3) 10; 4) 45. **1085.** 1) 18; 2) 180. **1087.** 6. **1089.** 120. **1091.** 10 000. **1093.** 10 urınıw; 5 min. **1097.** 6. **1100.** 1) Jasaw múmkin emes, sebebi úshmúyeshliktiń eki tárepiniń qosındısı úshinshi tárepinen kishi (4 dm < 4,5 dm). **1101.** 40°; doǵal múyeshli. **1103.** 1) $P = 6{,}5 + a + b$; 2) a) 16,9 sm. **1104.** Awa, bar; tuwrı múyeshli. **1106.** 28,5 sm. **1116.** 1) 50 sm². **1130.** 5,6 sm. **1132.** 2) 59 sm². **1135.** 259,2 sm². **1137.** 62°, 47°, 71°. **1139.** 12 sm². **1145.** a) 32,5 sm²; d) 20 sm². **1147.** 12 sm². **1168.** $r = 0{,}5$ dm. **1174.** 21, 12, 27. **1189.** 50. **1200.** 2) $x = 1{,}3$. **1202.** 72 km. **1229.** 127, 139, 110 a. **1230.** 2) $x = 19$; 3) $x = 0$. **1231.** 50 km/saat; 70 km/saat. **1232.** 74 kg. **1233.** – 130; – 126; – 128.

1000 ǵa shekem bolǵan ápiwayı sanlar kestesi

2	**3**	**5**	**7**	**11**	**13**	**17**	**19**	23	**29**	**31**	37	**41**	**43**
47	53	**59**	**61**	67	**71**	**73**	79	83	89	97	**101**	**103**	**107**
109	113	127	131	**137**	**139**	**149**	**151**	157	163	167	173	**179**	**181**
191	**193**	**197**	**199**	211	223	**227**	**229**	233	**239**	**241**	251	257	263
269	**271**	277	**281**	**283**	293	307	**311**	**313**	317	331	337	**347**	**349**
353	359	367	373	379	383	389	397	401	409	**419**	**421**	**431**	**433**
439	443	449	457	**461**	**463**	467	479	487	491	499	503	509	**521**
523	541	547	557	563	**569**	**571**	577	587	593	**599**	**601**	607	613
617	**619**	631	**641**	**643**	647	653	**659**	**661**	673	677	683	691	701
709	719	727	733	739	743	751	757	761	769	773	787	797	**809**
811	**821**	**823**	**827**	**829**	839	853	**857**	**859**	863	877	**881**	**883**	887
907	911	919	929	937	941	947	953	967	971	977	983	991	997

MAZMUNÍ

5- klasta ótilgenlerdi tákirarlaw 3

6-KLASS MATERIALLARÍ

I BAP. NATURAL SANLARDÍŃ BÓLINIWI

1—2- temalar. Sannıń bóliwshileri hám eseliligi 6
3—5- temalar. Sanlardıń 10 ǵa, 5 ke hám 2 ge bóliniw belgileri . 10
6—7- temalar. Sanlardıń 9 ǵa hám 3 ke bóliniw belgileri 13
10- tema. Ápiwayı hám quramalı sanlar 16
11—12- temalar. Natural sanlardı ápiwayı kóbeytiwshilerge jiklew .. 19
13—14- temalar. Eń úlken ulıwma bóliwshi. Óz ara ápiwayı sanlar 21
15—16- temalar. Eń kishi ulıwma eseliligi (bóliniwshi) 26
Ózińizdi sınap kóriń! (1-test) 30

II BAP. BÓLIMI HÁR QÍYLÍ BOLǴAN BÓLSHEKLERDI QOSÍW HÁM ALÍW

19—20- temalar. Bólshektiń tiykarǵı qásiyeti 31
21—23- temalar. Bólsheklerdi qısqartıw 34
Ózińizdi sınap kóriń! (2-test) 38
24—26- temalar. Bólsheklerdi ulıwma bólimge keltiriw 39
27—28- temalar. Bólimleri hár qıylı bolǵan bólsheklerdi salıstırıń 43
31—33- temalar. Bólimleri hár qıylı bólsheklerdi qosıw hám alıw 47
34—37- temalar. Aralas sanlardı qosıw hám alıw 51
Ózińizdi sınap kóriń! (3- test) 58

III BAP. ÁPIWAYÍ BÓLSHEKLERDI KÓBEYTIW HÁM BÓLIW

40—42- temalar. Ápiwayı bólsheklerdi hám aralas sanlardı kóbeytiw 59
43—45- temalar. Sannıń bólegin tabıw 65
46—48- temalar. Kóbeytiwdiń bólistiriw nızamı hám onıń qollanılıwları 68
49—50- temalar. Óz ara keri sanlar 73
51—53- temalar. Ápiwayı bólsheklerdi bóliw 78
54- tema. Bólegi (úlesi) boyınsha sannıń ózin tabıw 82
Ózińizdi sınap kóriń! (4-test) 87

IV BAP. QATNAS HÁM PROPORCIYA

57—58- temalar. Qatnas túsinigi. Proporciyalar 88
59—61- temalar. Proporciyanıń tiykarǵı qásiyeti 93
62—64- temalar. Proporciyanıń tiykarǵı qásiyetiniń qollanılıwları 98
65—66- temalar. Tuwrı hám keri proporcional shamalar 101
67—69, 72—74-temalar. Tuwrı hám keri proporcional shamalardıń izetleniwi 106
75—78- temalar. Masshtab 115
Ózińizdi sınap kóriń! (5- test) 121
Tarixıy maǵlıwmatlar 122

V BAP. OŃ HÁM TERIS SANLAR. PÚTIN SANLAR

81—83- temalar. Oń hám teris sanlar. Pútin sanlar haqqında túsinik 123
84—85- temalar. Koordinata tuwrı sızıǵı. Oń hám teris sanlardı san kósherinde sáwlelendiriw 127
86—88- temalar. Qarama-qarsı sanlar. Sannıń moduli 132
89—90- temalar. Sanlardı salıstırıw. Muǵdarlardıń ózgeriwi 138
Ózińizdi sınap kóriń! (6- test) 143
Tarixıy maǵlıwmatlar 144

VI BAP. OŃ HÁM TERIS SANLARDÍ QOSÍW HÁM ALÍW

93—94- temalar. Koordinata tuwrı sızıǵı járdeminde sanlardı qosıw hám alıw 145
95—97- temalar. Teris belgili sanlardı qosıw 149
98—100- temalar. Hár qıylı belgige iye sanlardı qosıw 152
101—102- temalar. Sanlardı alıw 159
Ózińizdi sınap kóriń! (7-test) 164

VII BAP. OŃ HÁM TERIS SANLARDÍ KÓBEYTIW HÁM BÓLIW

105—106- temalar. Sanlardı kóbeytiw 165
107—109- temalar. Sanlardı bóliw 168
110—112- temalar. Racional sanlar haqqında túsinik. Racional sanlar ústinde órınlanatuǵın ámellerdiń qásiyetleri 172
113- tema. Ápiwayı jaǵdaylarda natural sanlar dárejeleri, mánisleri racional san bolǵan kvadrat korenlerin esaplaw. Periodlıq bólshek haqqında túsinik 177
Ózińizdi sınap kóriń! (8- test) 181

VIII BAP. TEŃLEMELERDI SHESHIW

116—117- temalar. Qawsırmalardı ashıw qaǵıydası. Koefficient 182
118—119- temalar. Bir belgisizli pútin koefficientli sızıqlı teńlemelerdi sheshiw 186
120—121- temalar. Ápiwayı jaǵdaylarda bir belgisizli bólshek koefficientli sızıqlı teńlemelerdi sheshiw 192
Ózińizdi sınap kóriń! (9- test) 195
Tarixıy maǵlıwmatlar 196

IX BAP. MAǴLÍWMATLAR

124—125- temalar. Kesteler 197
126—127- temalar. Diagrammalar 200
128—129- temalar. Maǵlıwmatlar analizi 203
130—131- temalar. Kombinatorika elementleri 206
132—133- temalar. Ápiwayı kombinatorika nızamlar (kóbeytiw) ına baylanıslı ámeliy máseleler sheshiw 207

X BAP. GEOMETRIYALÍQ MATERIAL

136—138- temalar. Úshmúyeshlik, onıń perimetri hám túrleri 209
139—142- temalar. Úshmúyeshliktiń maydanı 213
145—146- temalar. Keteksheli qaǵazda maydanın esaplaw 217
147—148- temalar. Keteksheli qaǵazda maydanın esaplawǵa tiyisli ápiwayı máseleler 220
150—152- temalar. Sheńberdń uzınlığı hám dóńgelektiń maydanı .. 222
Ózińizdi sınap kóriń! (10- test) 225
Tarixıy maǵlıwmatlar 226

JUWMAQLAWSHÍ TÁKIRARLAW

1. Sanlardıń bóliniw belgileri 227
2. Bólimi hár qıylı bolǵan bólsheklerdi qosıw hám alıw 227
3. Ápiwayı bólsheklerdi kóbeytiw hám bóliw 228
4. Qatnas hám proporciya 228
5. Oń hám teris sanlar. Oń hám teris sanlardı qosıw hám bóliw 229
6. Oń hám teris sanlardı kóbeytiw hám bóliw 230
7. Teńlemelerdi sheshiw 231
8. Maǵlıwmatlar 233
9. Geometriyalıq material 233

Juwaplar 234

22.1
M-48

Mirzaxmedov M. A., Rahimqoriyev A. A., Ismailov Sh. N., Toxtaxodjayeva M. A.

Matematika 6: Ulıwma orta bilim beriw mekteplerinińn 6- klası ushın sabaqlıq, / M. A. Mirzaxmedov, A. A. Rahimqoriyev, Sh. N. Ismailov, M. A. Toxtaxodjayeva. – «O'qituvchi» BPDÚ, 2017. – 240 bet.

ISBN 978-9943-22-088-1

UOK: 51(075.3)
KBK 22.1ya72

MIRFAZIL ABDILHAQOVICH MIRZAXMEDOV,
ABDUVAHOB ABDURAHMONOVICH RAHIMQORIYEV,
SHUXRAT NORALIYEVICH ISMAILOV,
MIYASSAR ABDUVAXABOVNA TOXTAXODJAYEVA

MATEMATIKA 6

Umumiy o'rta ta'lim maktablarining 6- sinfi uchun darslik

Qaraqalpoq tilida

Qayta ishlangan va to'ldirilgan 2-nashri

«O'qituvchi» nashriyot-matbaa ijodiy uyi

Toshkent – 2017

Awdarmashı *A. Saparova*
Redaktorlar *N. G'oipov, S. Baynazarova*
Tex. redaktorlar *S. Nabiyeva, B. Turımbetov*
Operatorlar *Sh. Yo'ldosheva, A. Begdullaeva*

Baspa licenziyası AI №291 04.11.2016. Original-maketten basıwǵa ruqsat etildi 22. 08. 2017. Formatı 70×100 $^1/_{16}$. Kegli 11 shponli. Tayms garniturası. Ofset baspa usılında basıldı. Ofset qaǵazı. Kólemi 15,0 b.t., 19,5 shártli b.t., 11,82 esap b.t.
Tirajı 1 289 dana. Buyırtpa №

Original-maket «Bilim» baspasında tayarlandı. 230103. Nókis qalası, Qaraqalpaqstan kóshesi, 9.

Ózbekistan Baspasóz hám xabar agentliginiń «O'qituvchi» baspa-poligrafiyalıq dóretiwshilik úyi. Tashkent 206, Yunusabad rayonı, Yangishahar kóshesi, 1-úy.
Shartnama №48-17

Ijaraǵa berilgen sabaqlıq jaǵdayın kórsetetuǵın keste

№	Oqıwshınıń atı, familiyası	Oqıw jılı	Sabaqlıqtıń alınǵandaǵı jaǵdayı	Klass basshısınıń qolı	Sabaqlıqtıń tapsırılǵandaǵı jaǵdayı	Klass basshısınıń qolı
1						
2						
3						
4						
5						
6						

Sabaqlıq ijaraǵa berilip, oqıw jılı aqırında qaytarıp alınǵanda joqarıdaǵı keste klass basshısı tárepinen tómendegi bahalaw ólshemlerine tiykarlanıp toltırıladı:

Jańa	Sabaqlıqtıń birinshi ret paydalanıwǵa berilgendegi jaǵdayı.
Jaqsı	Muqabası pútin, sabaqlıqtıń tiykarǵı bóliminen ajıralmaǵan. Barlıq betleri bar, jırtılmaǵan, betleri almastırılmaǵan, betlerinde jazıw hám sızıqlar joq.
Qanaatlandırarlı	Muqaba jelingen, birqansha sızılıp, shetleri qayrılǵan, sabaqlıqtın tiykarǵı bóliminen alınıp qalıw jaǵdayı bar, paydalanıwshı tárepinen qanaatlanarlı qálpine keltirilgen. Alınǵan betleri qayta jelimlengen, ayırım betlerine sızılǵan.
Qanaatlanarsız	Muqabaǵa sızılǵan, jırtılǵan, tiykarǵı bólimnen ajıralǵan yamasa pútkilley joq, qanaatlanarsız qálpine keltirilgen. Betleri jırtılǵan, betleri tolıq emes, sızıp, boyap taslanǵan. Sabaqlıqtı qayta tiklew múmkin emes.